ШКОЛА БЕНУА

Следуем традициям, стремимся в будущее!

МАТЕМАТИКА

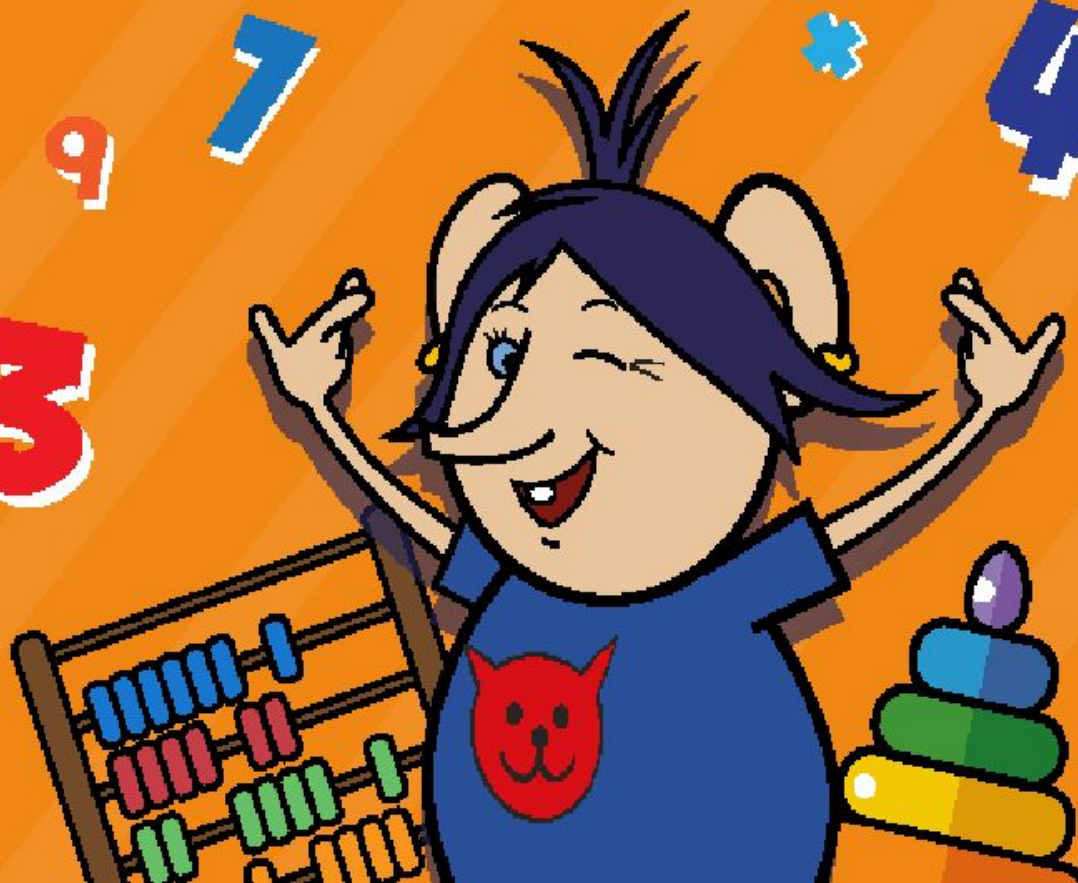

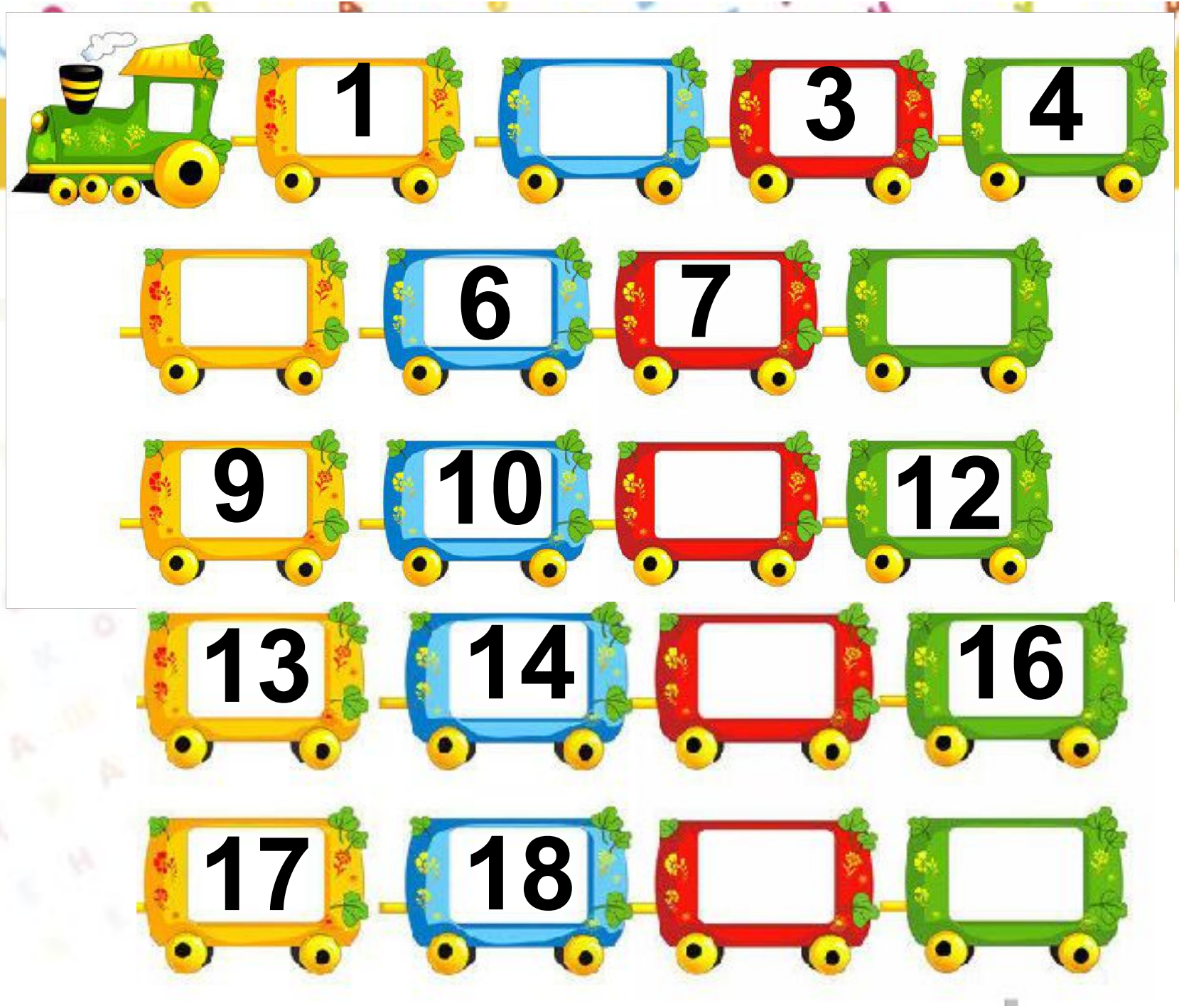
1
3
4
6
7
9
10
12
13
14
16
17
18

Найди спрятанную цифру

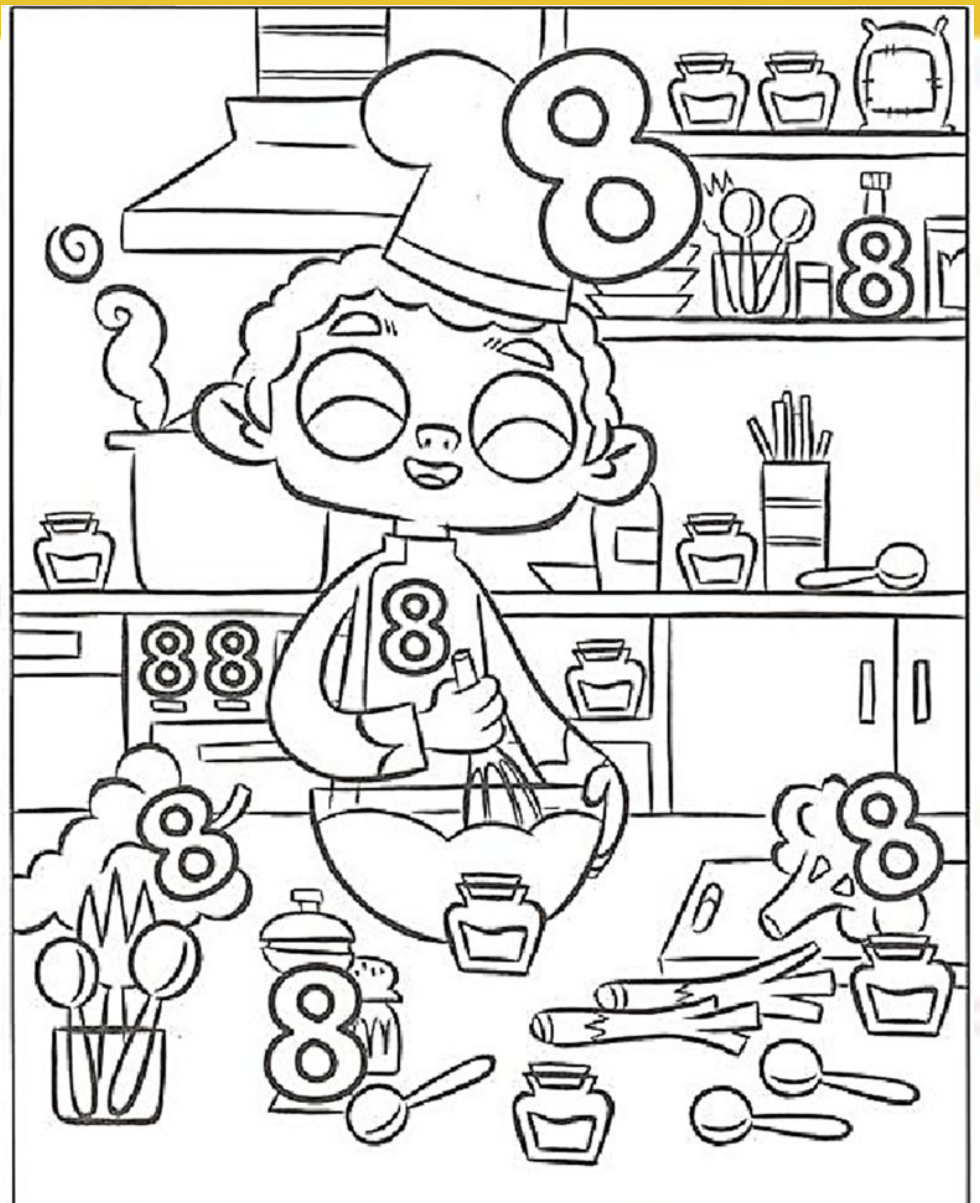

Найди спрятанную цифру

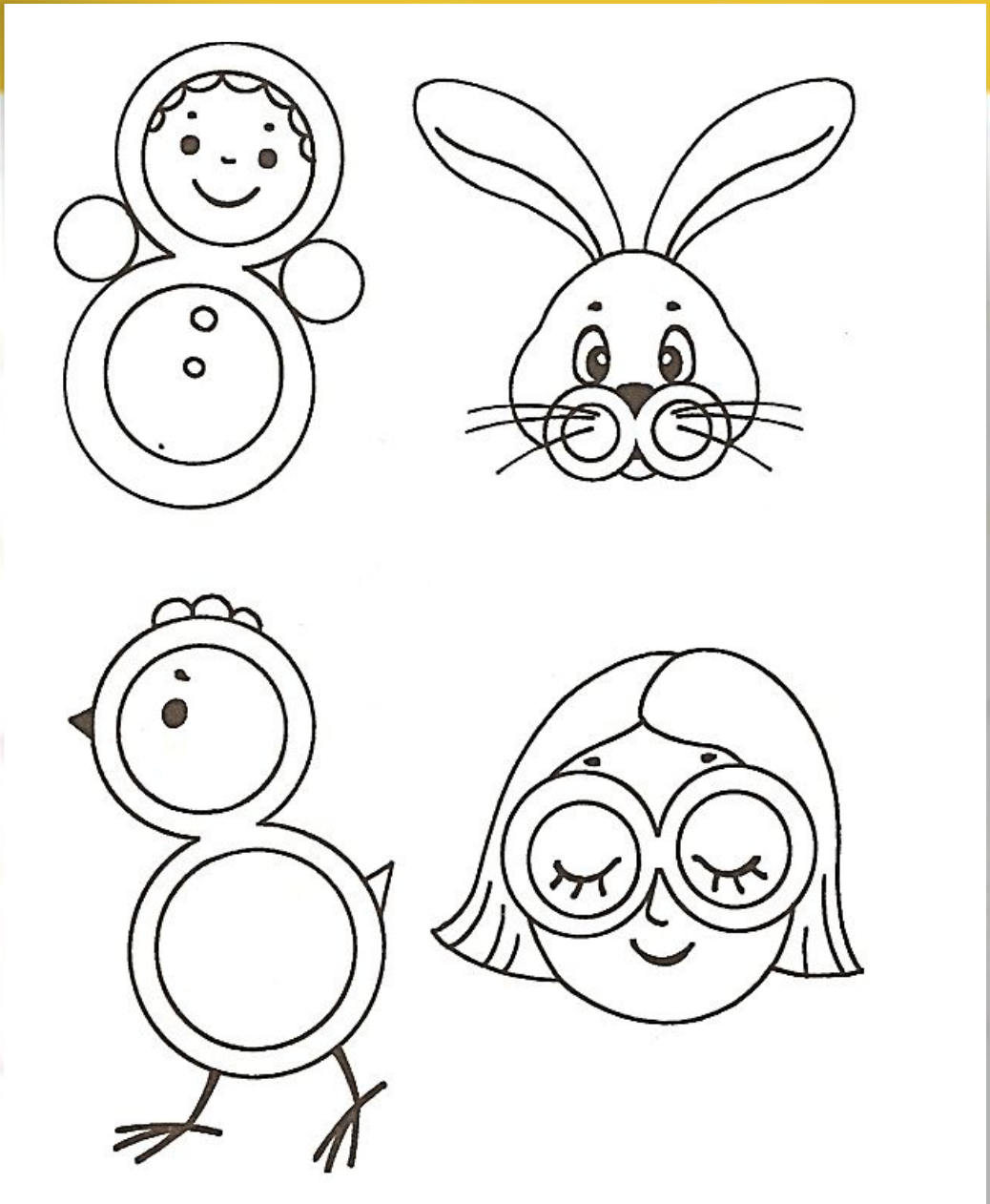

Назови цифру на экране

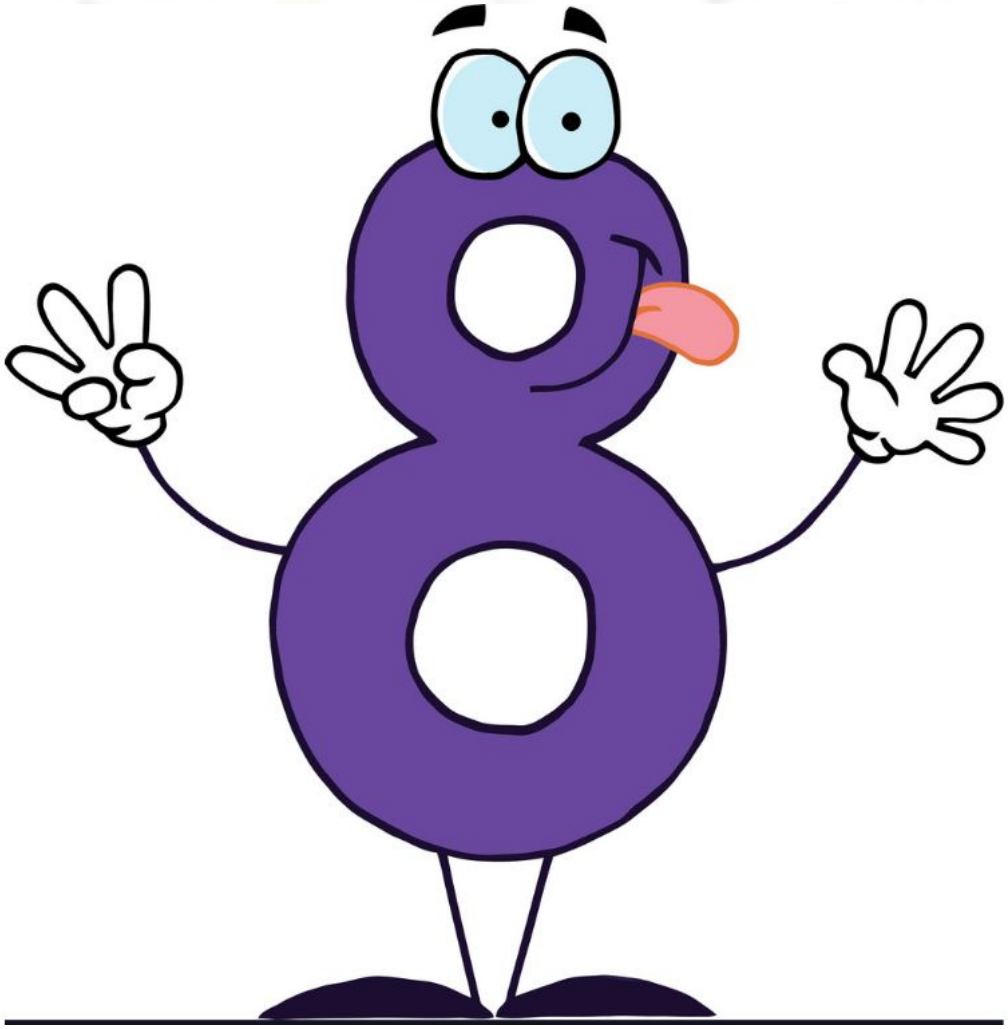

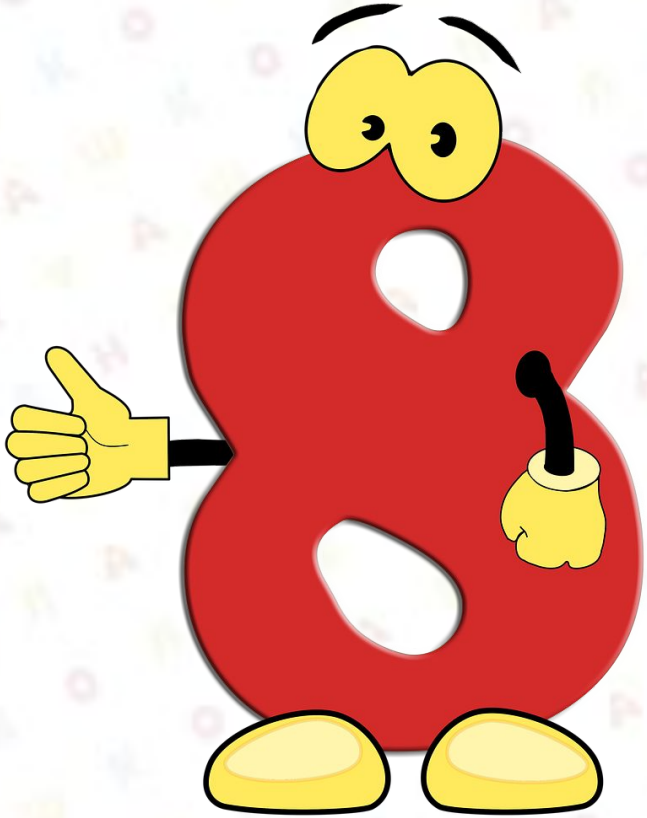

Найди и закрась все цифры 8

7 8 1 8 2

3 4 8 6 8

1 10 8 3 5

Закрась восемь квадратов

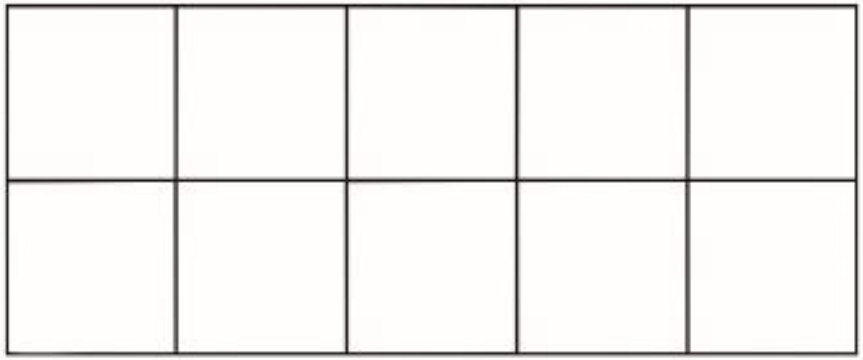

Раскрась восемь бегемотов

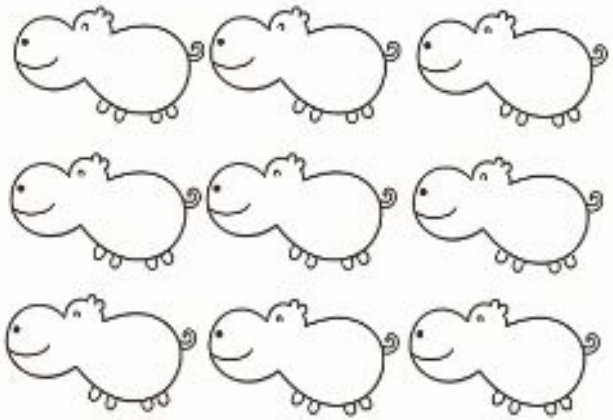

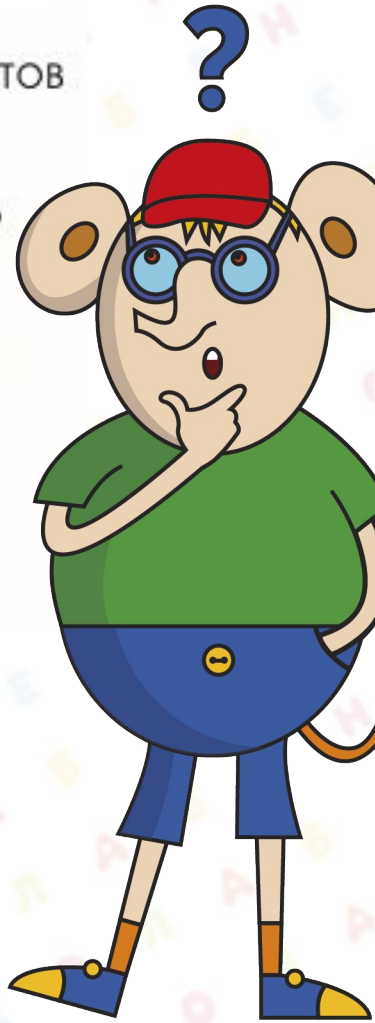

$\wedge$ $\|$

$\vee$

Накорми крокодильчика - обведи верный знак

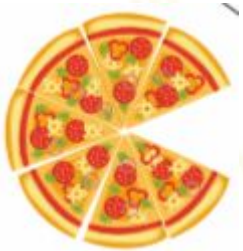

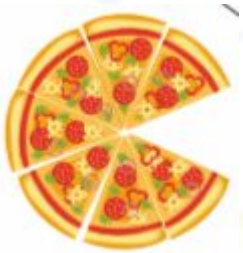

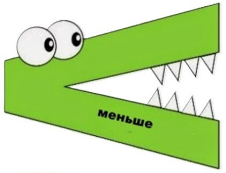

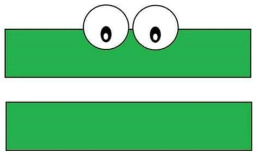

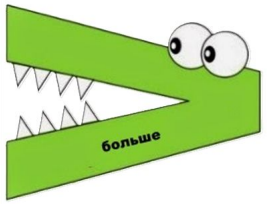

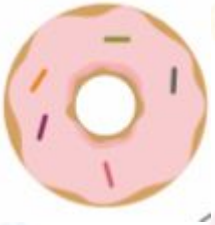

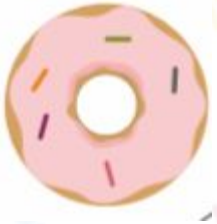

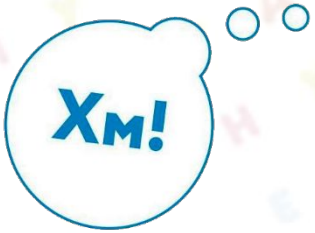

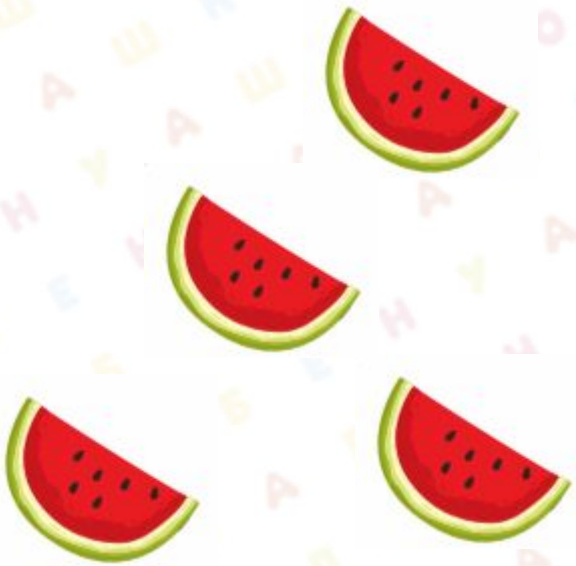

4

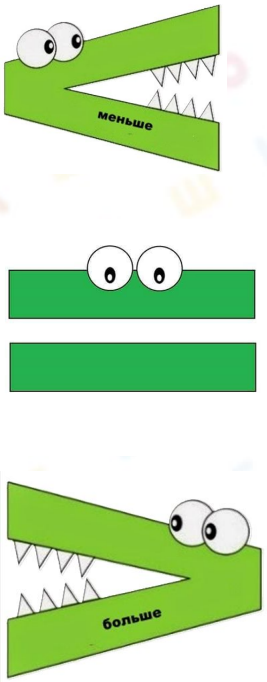

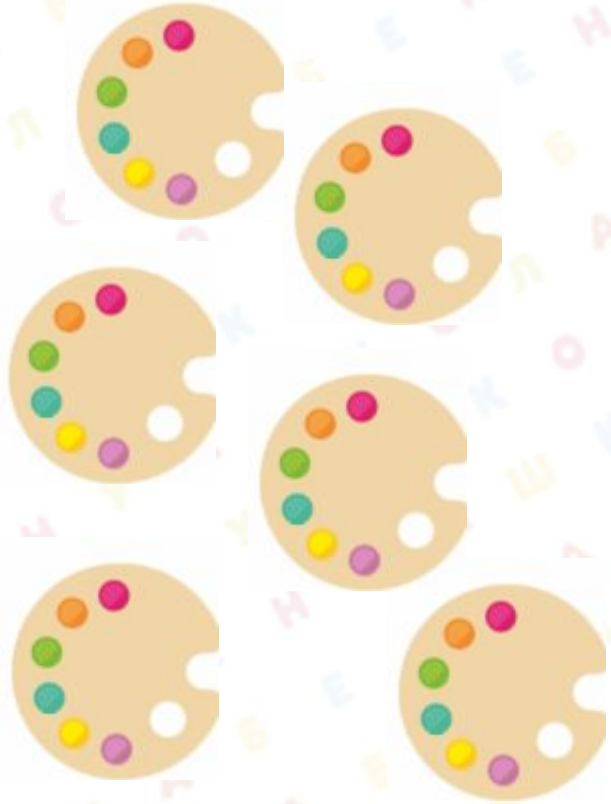

5

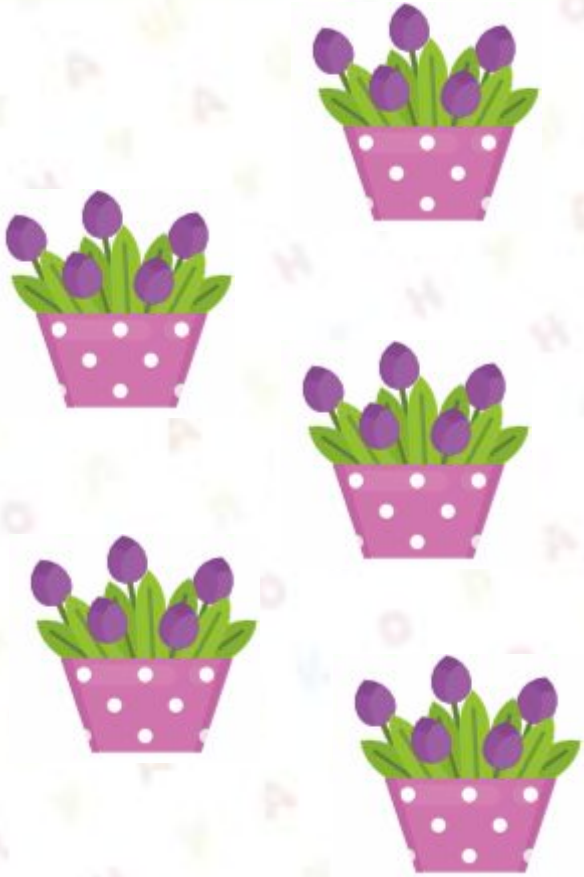

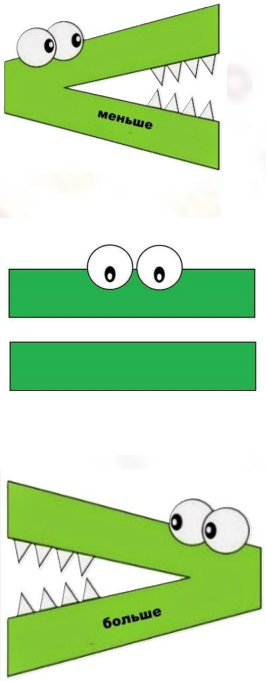
меньше
больше

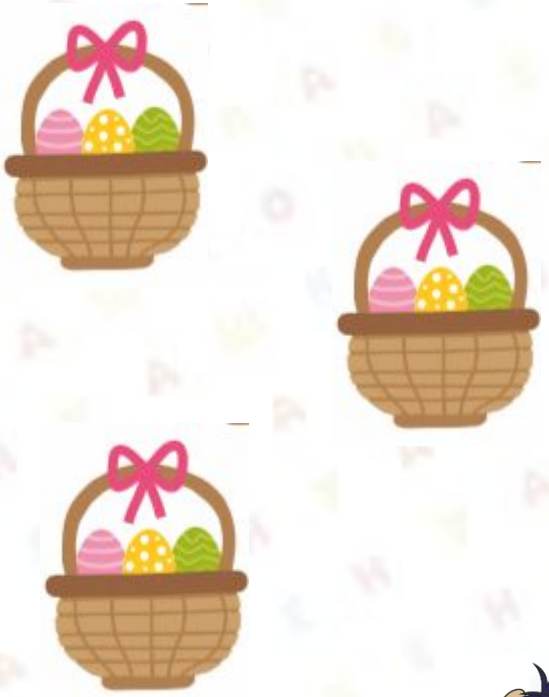

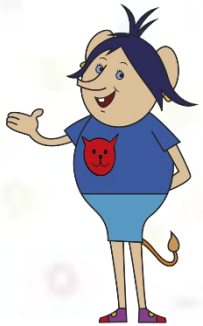

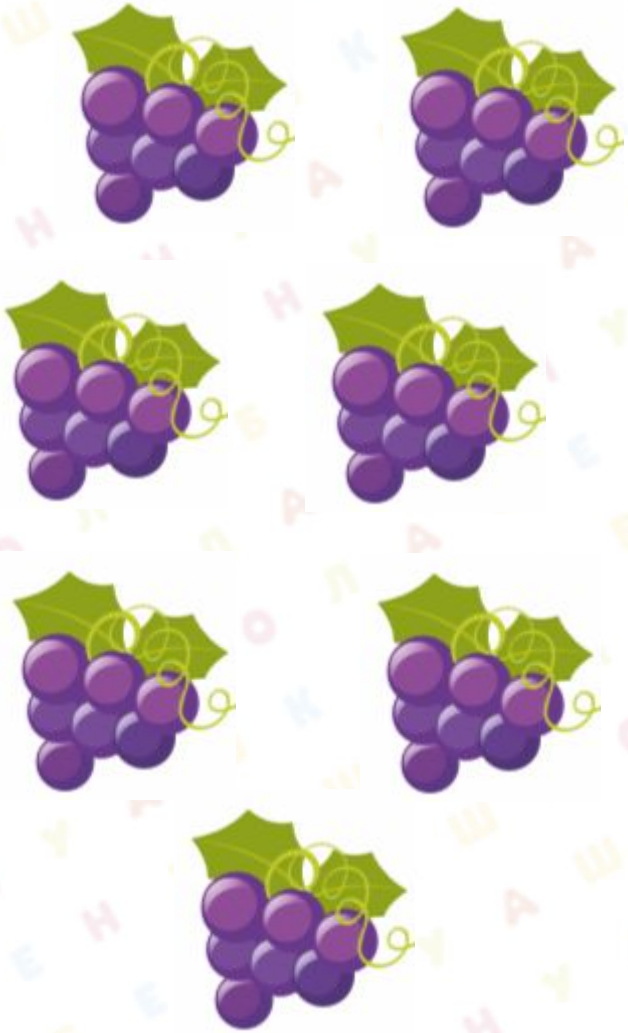

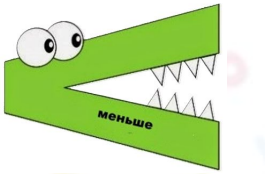
меньше

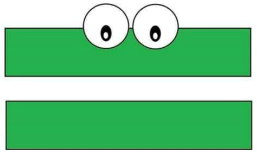

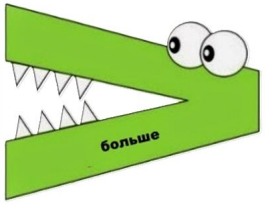
больше

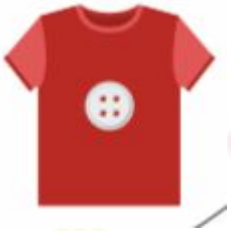

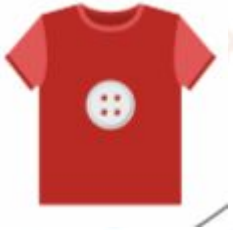

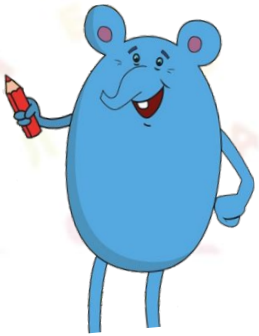

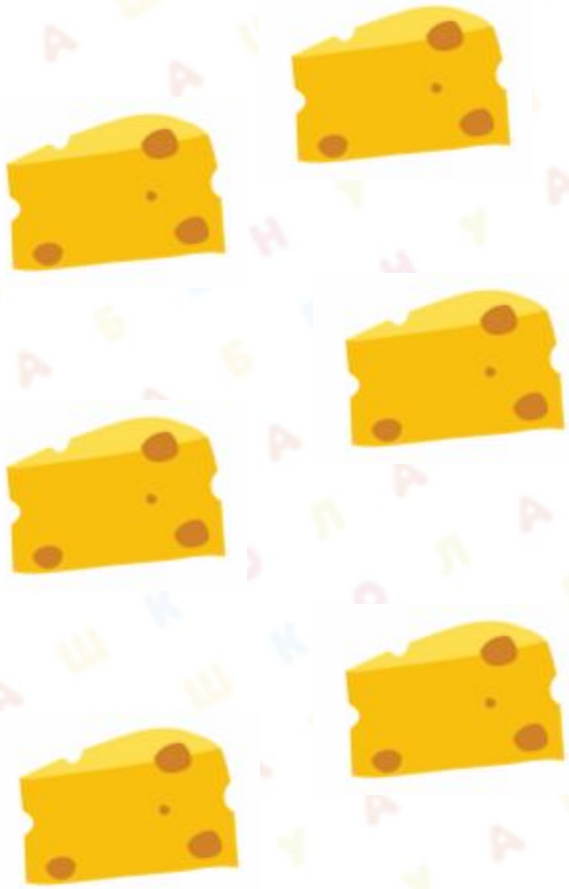

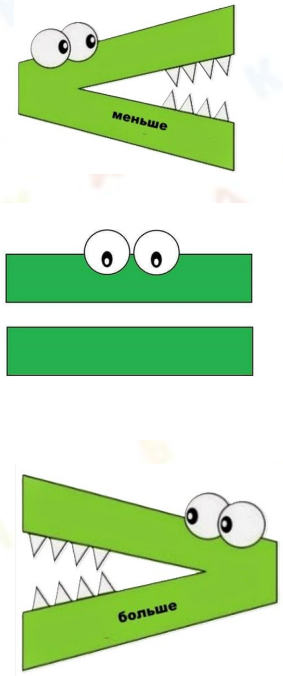
меньше
больше

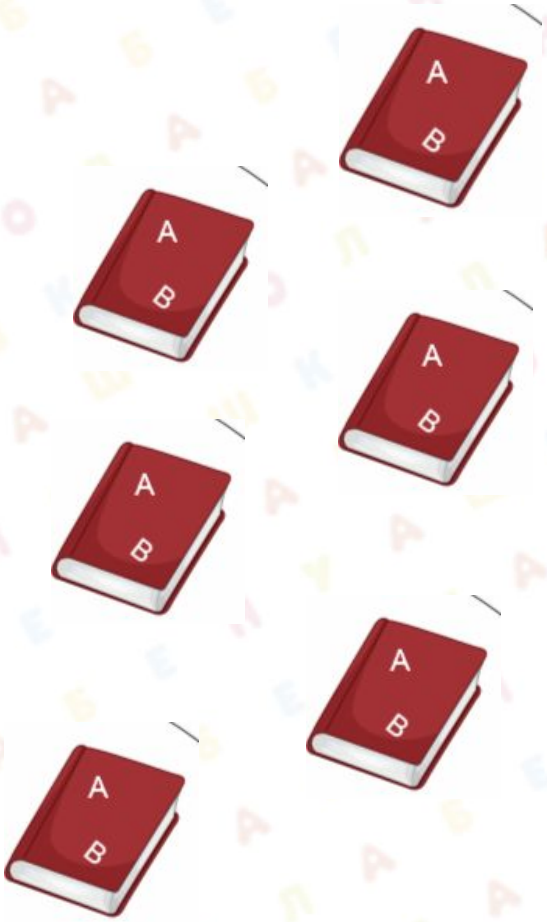
A
B

Разложи предметы

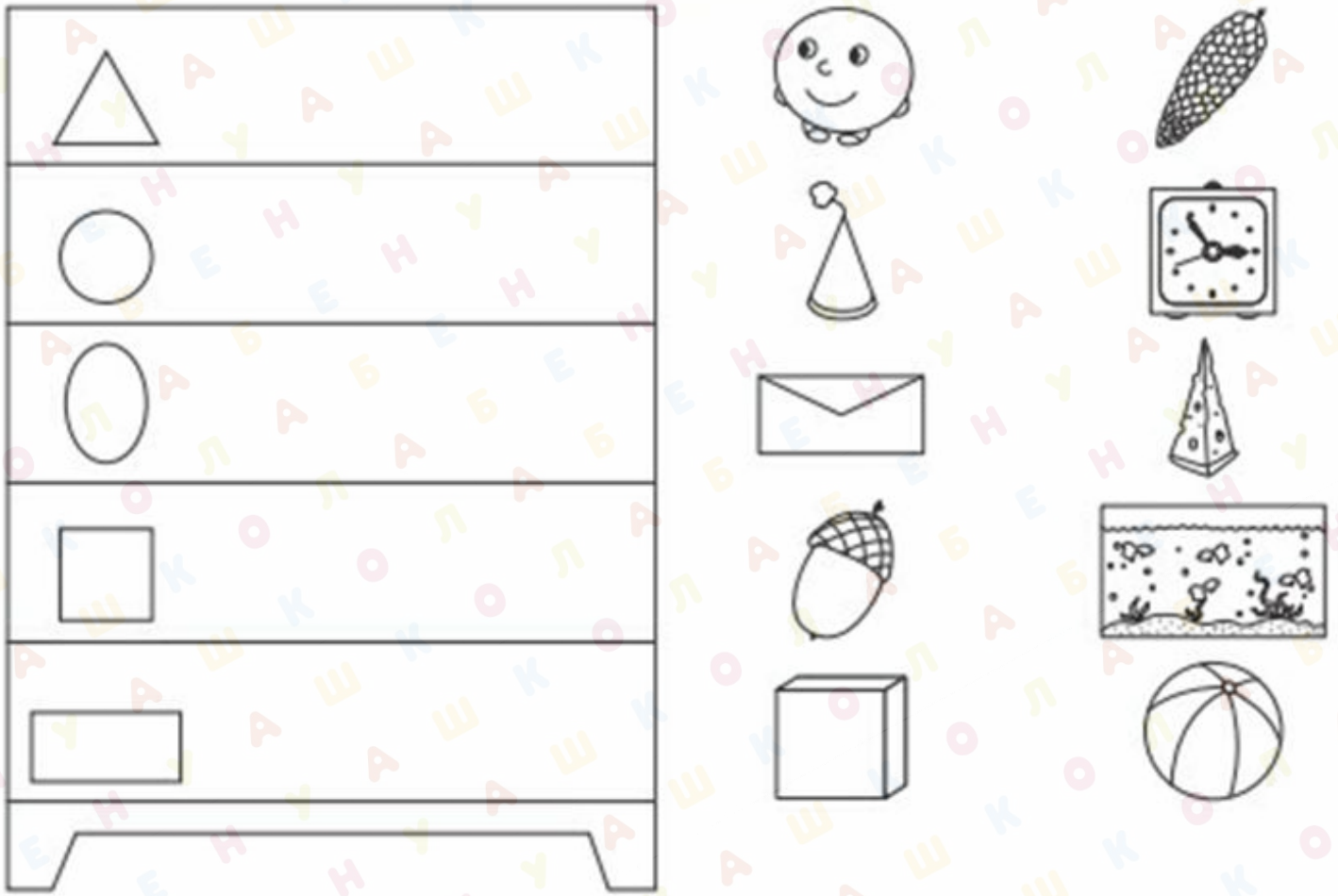

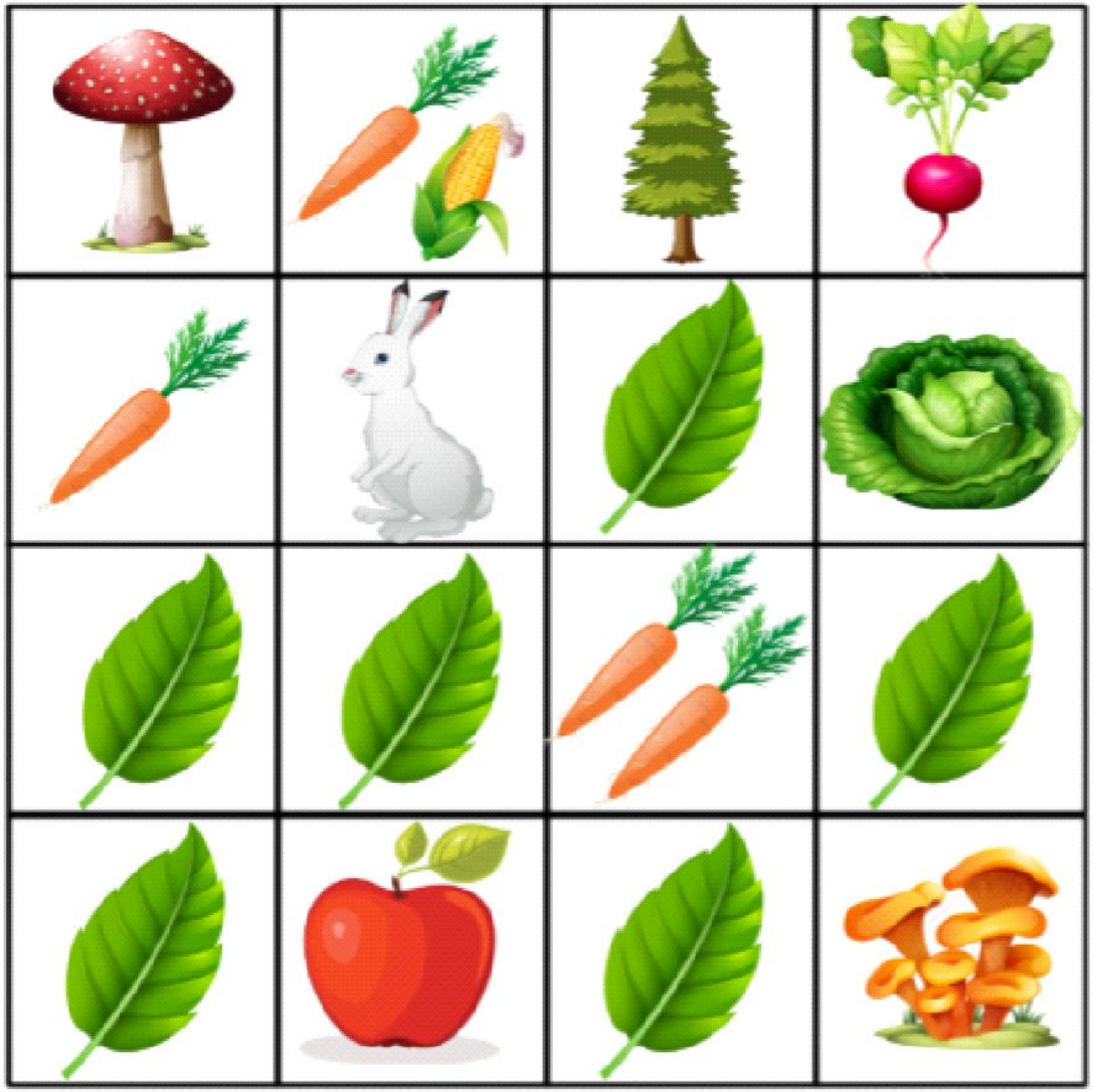

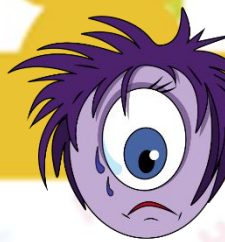

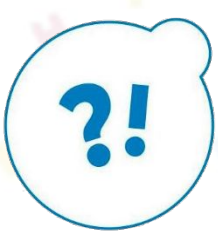

Если зайка пошел на 1 клетку влево – ск морковок он нашел?
В какую сторону нужно пойти зайке чтобы найти капусту?
На сколько клеток?
Зайка поднялся на одну клетку вверх и что он там обнаружил?
Сколько фруктов на картинке?

СПАСИБО ЗА УРОК

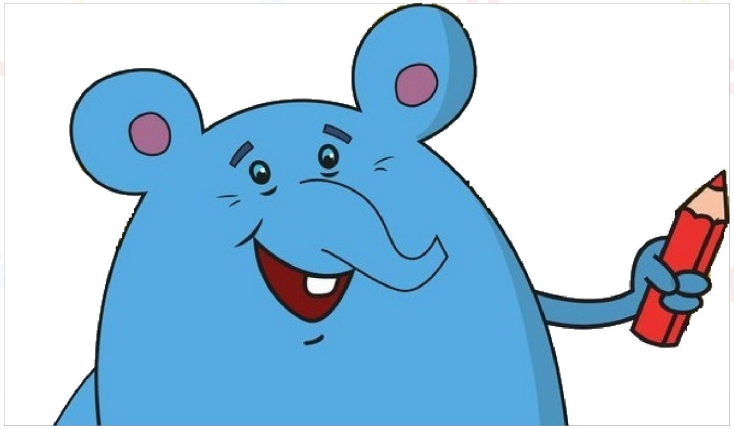