Интерактивная раскраска

Математическая игра
для детей

Играть

В вазе было 5 белых роз, а красных на 3 розы больше, сколько роз было в вазе?

12 13 15

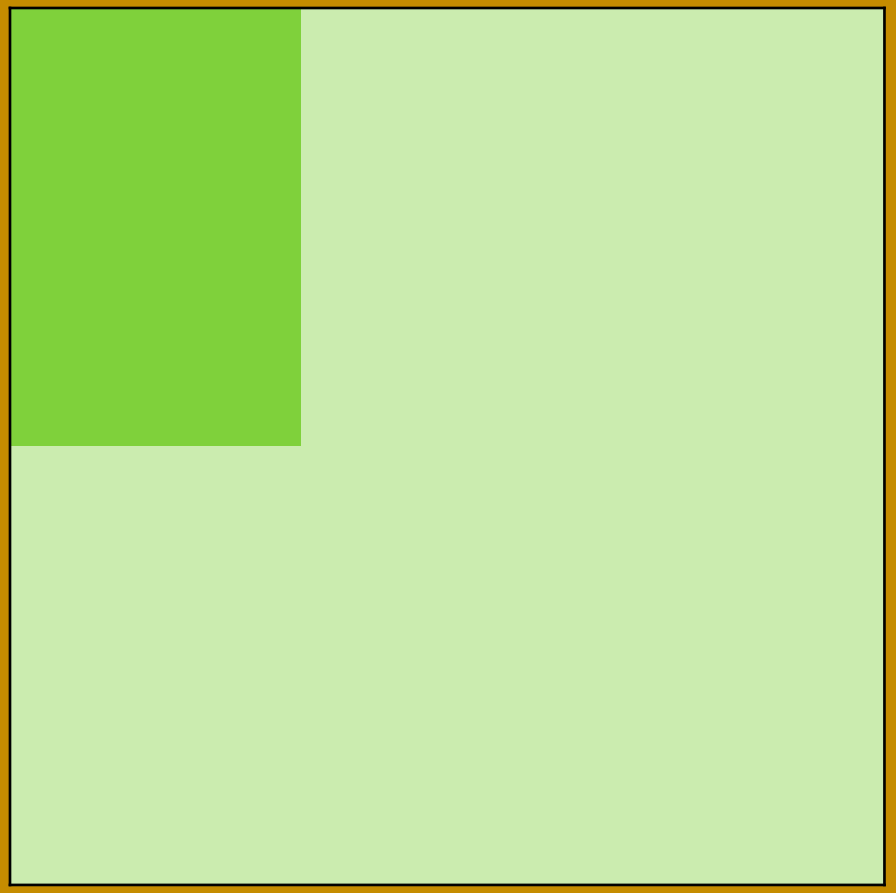

В вазе было 5 белых роз, а красных на 4 розы больше, сколько роз было в вазе?

12 13 14

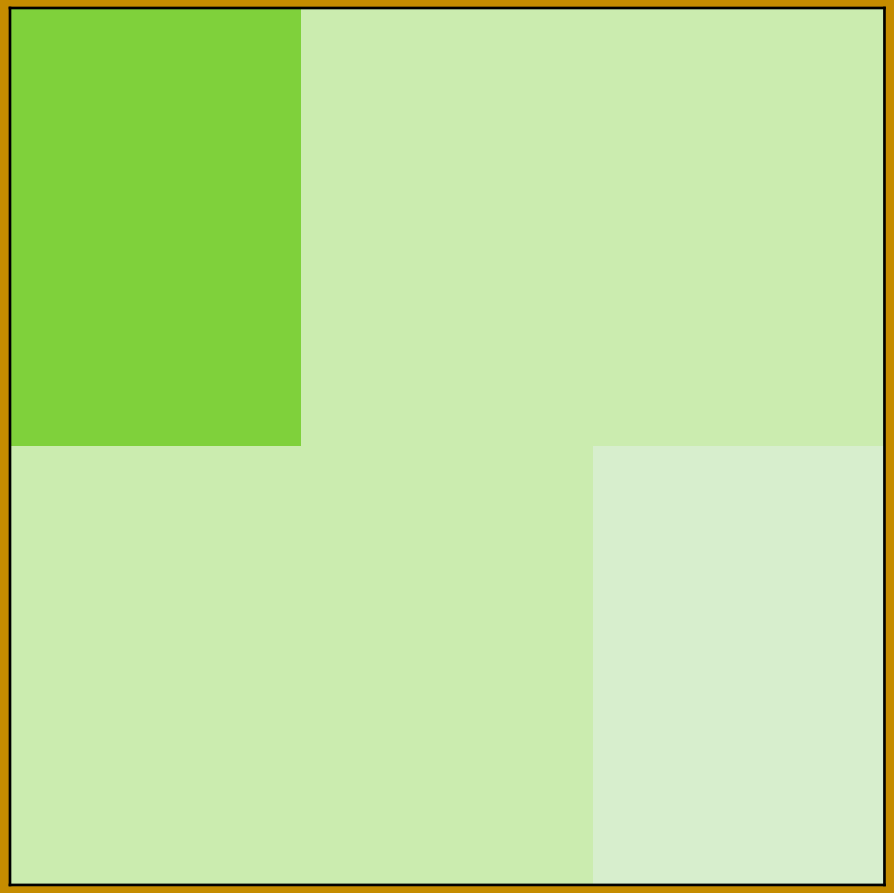

В вазе было 6 белых роз, а красных на 3 розы больше, сколько роз было в вазе?

12 13 15

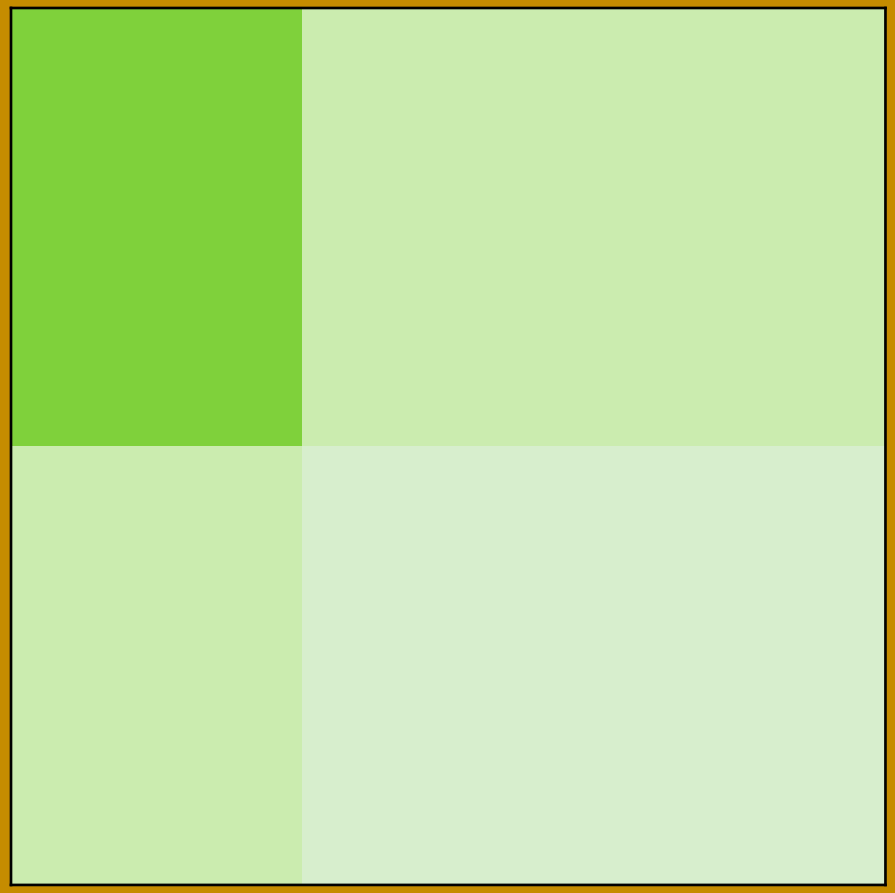

В вазе было 5 белых роз, а красных на 2 розы больше, сколько роз было в вазе?

12 13 15

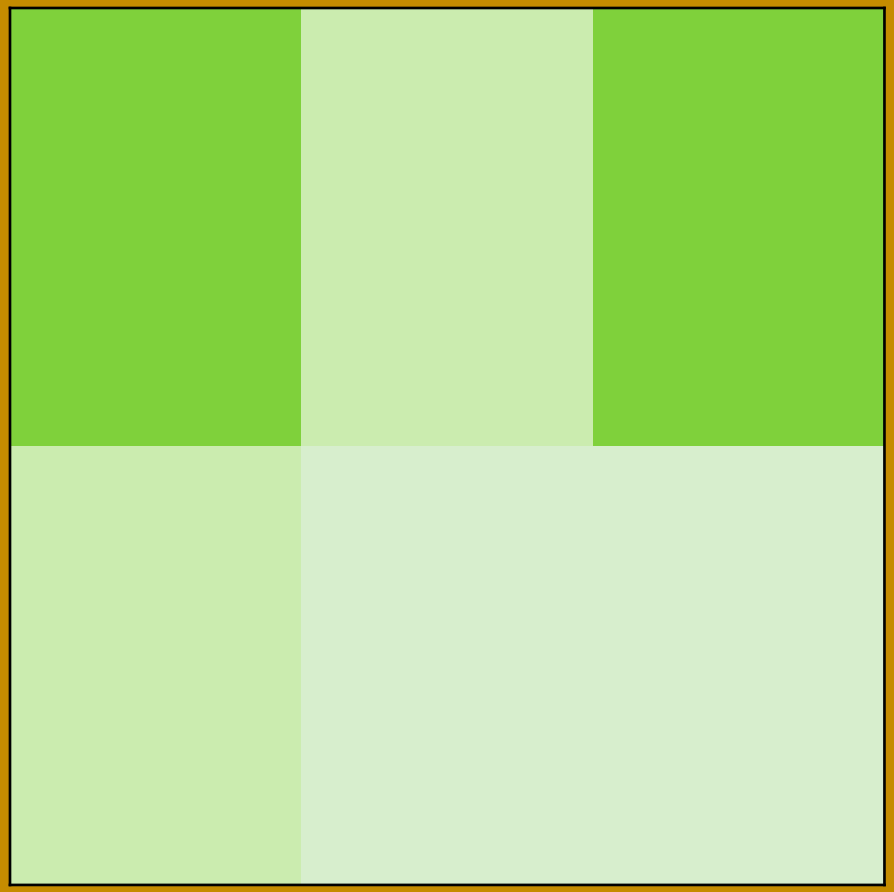

В вазе было 7 белых роз, а красных на 3 розы больше, сколько роз было в вазе?

16 17 19

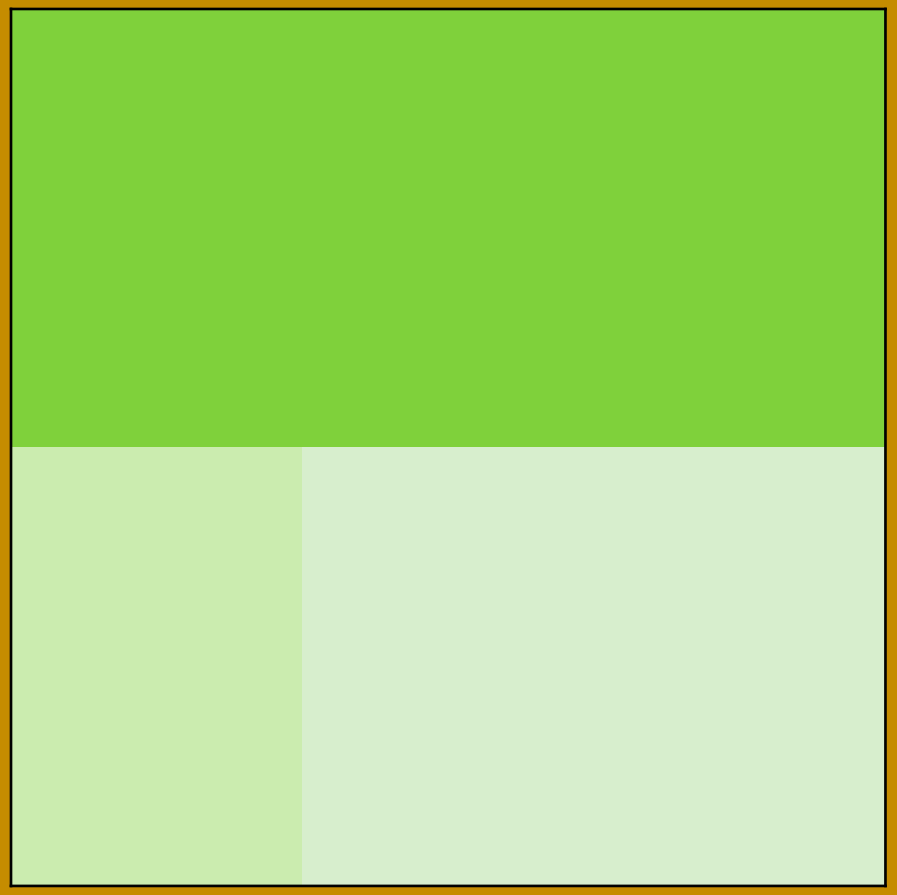

В вазе было 7 белых роз, а красных на 5 розы больше, сколько роз было в вазе?

16 17 19

Ты умничка !!!