Упражнения со счетными палочками

Выложите по образцу:

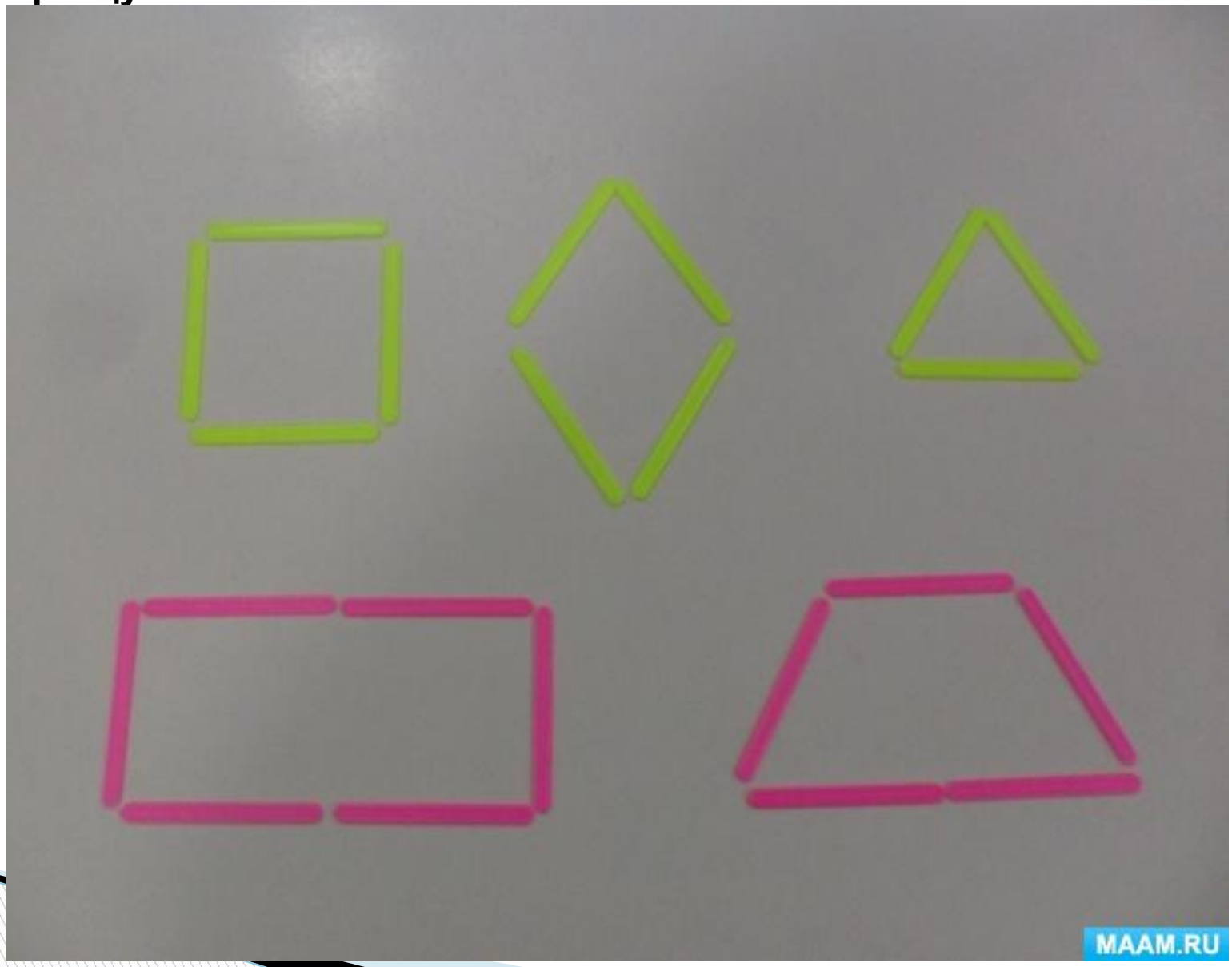

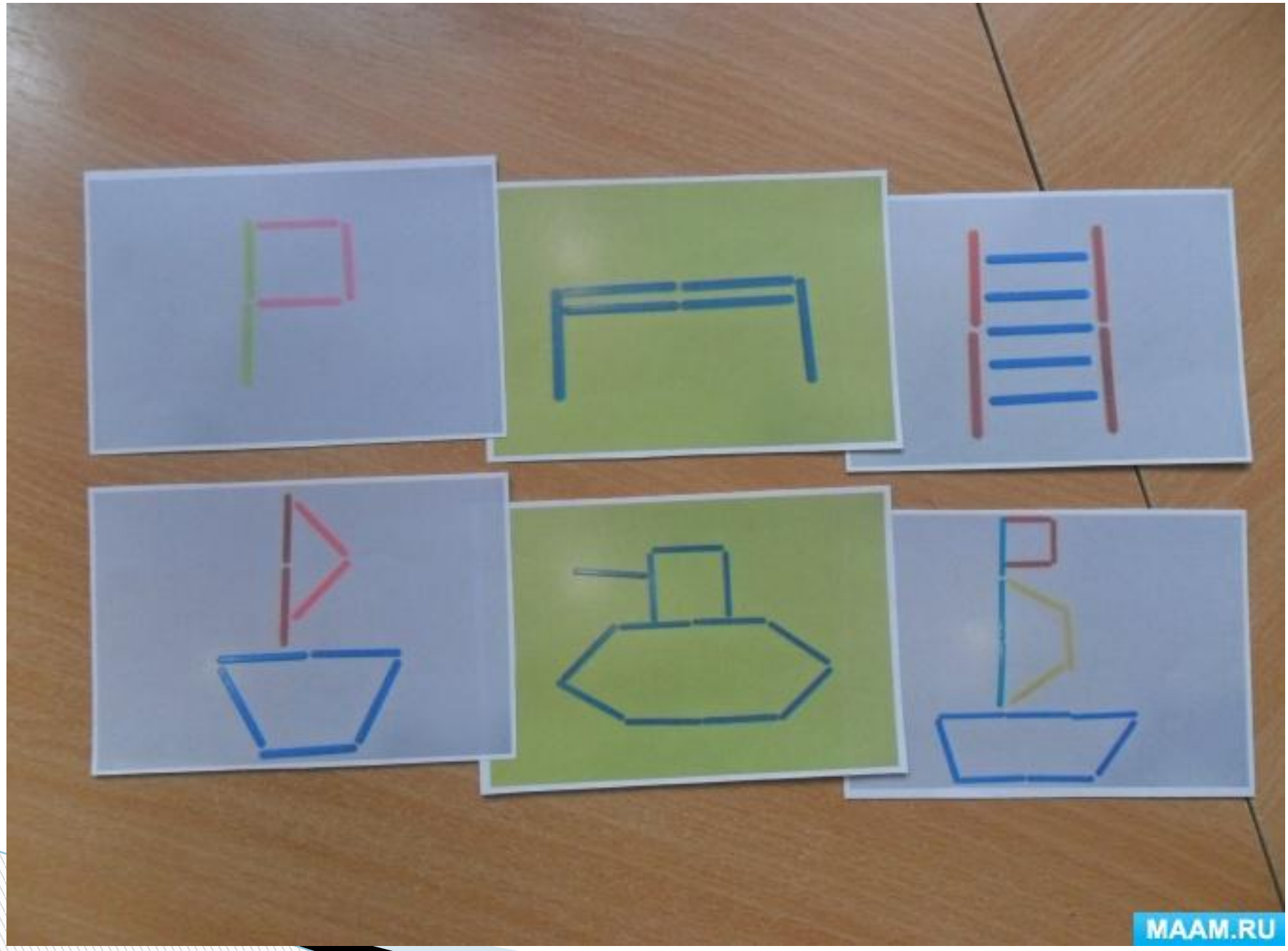
MAAM.RU

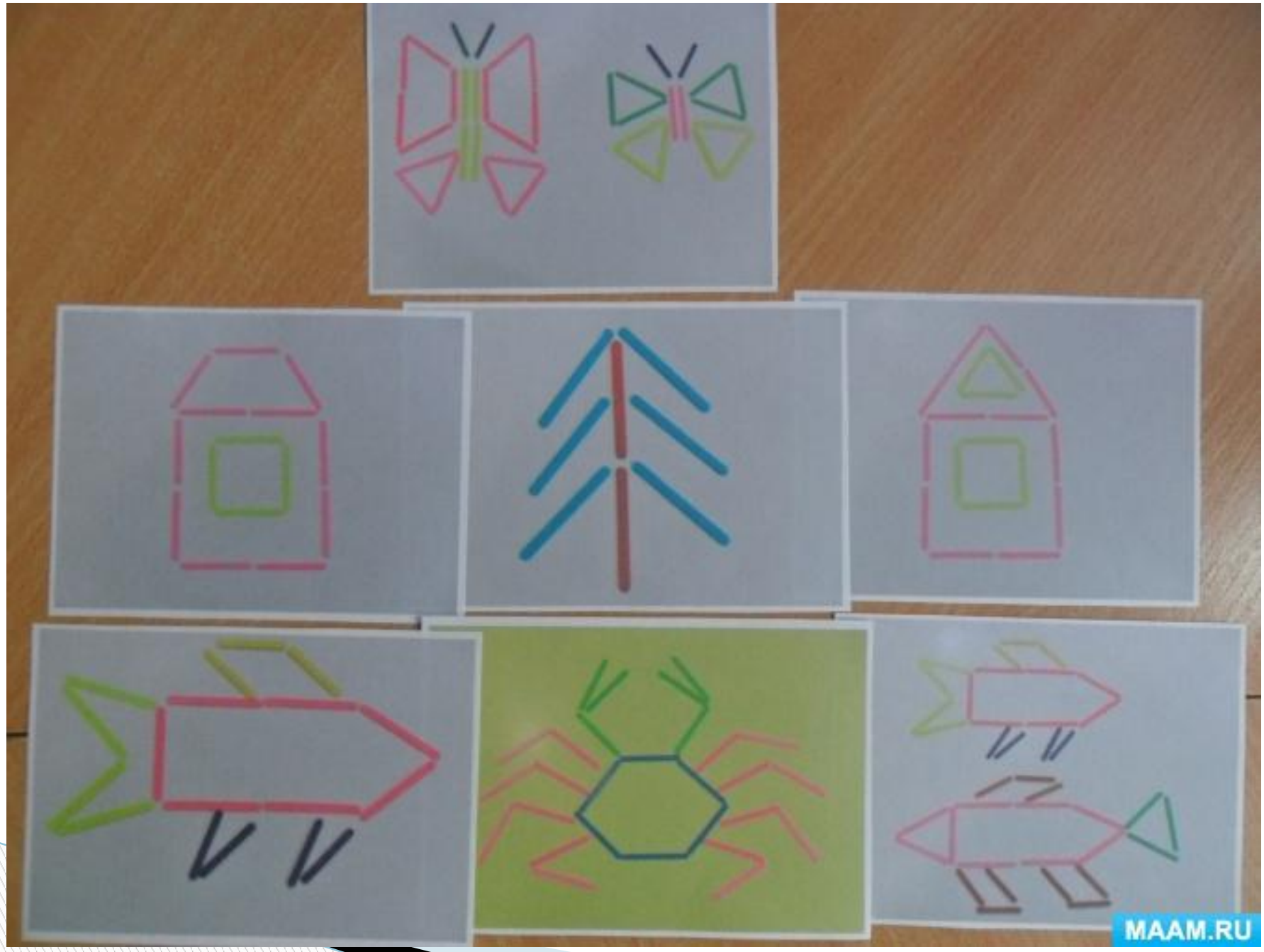
MAAM.RU

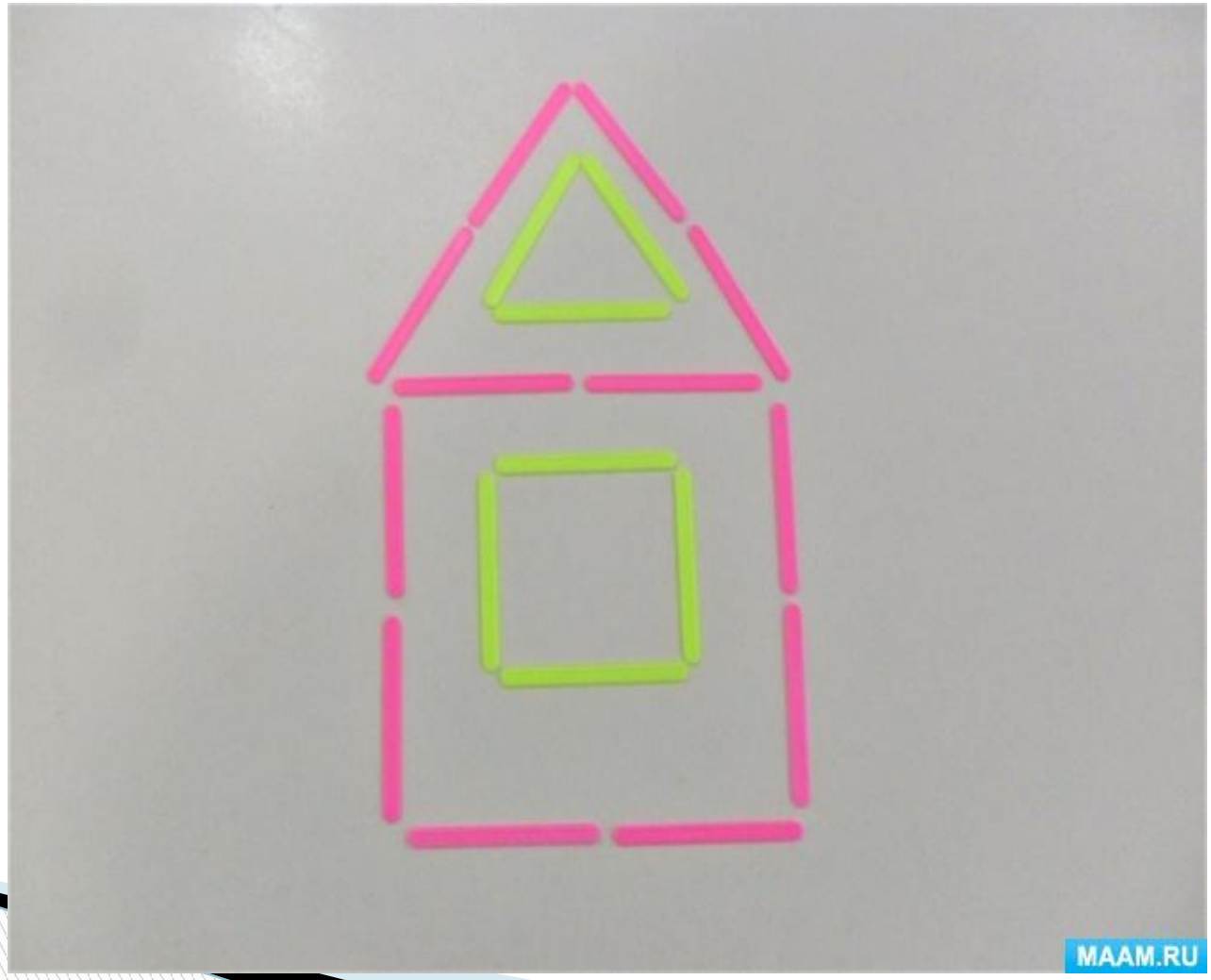

Постройте домик, стена которого –
квадрат из 8 палочек, сверху достроить из
4 палочек треугольную крышу; постройте квадратное окно
из 4 палочек, на чердаке – треугольное окно из 3 палочек

Выложите квадраты из 4-ех палочек, а потом из 8.

Какие квадраты больше?

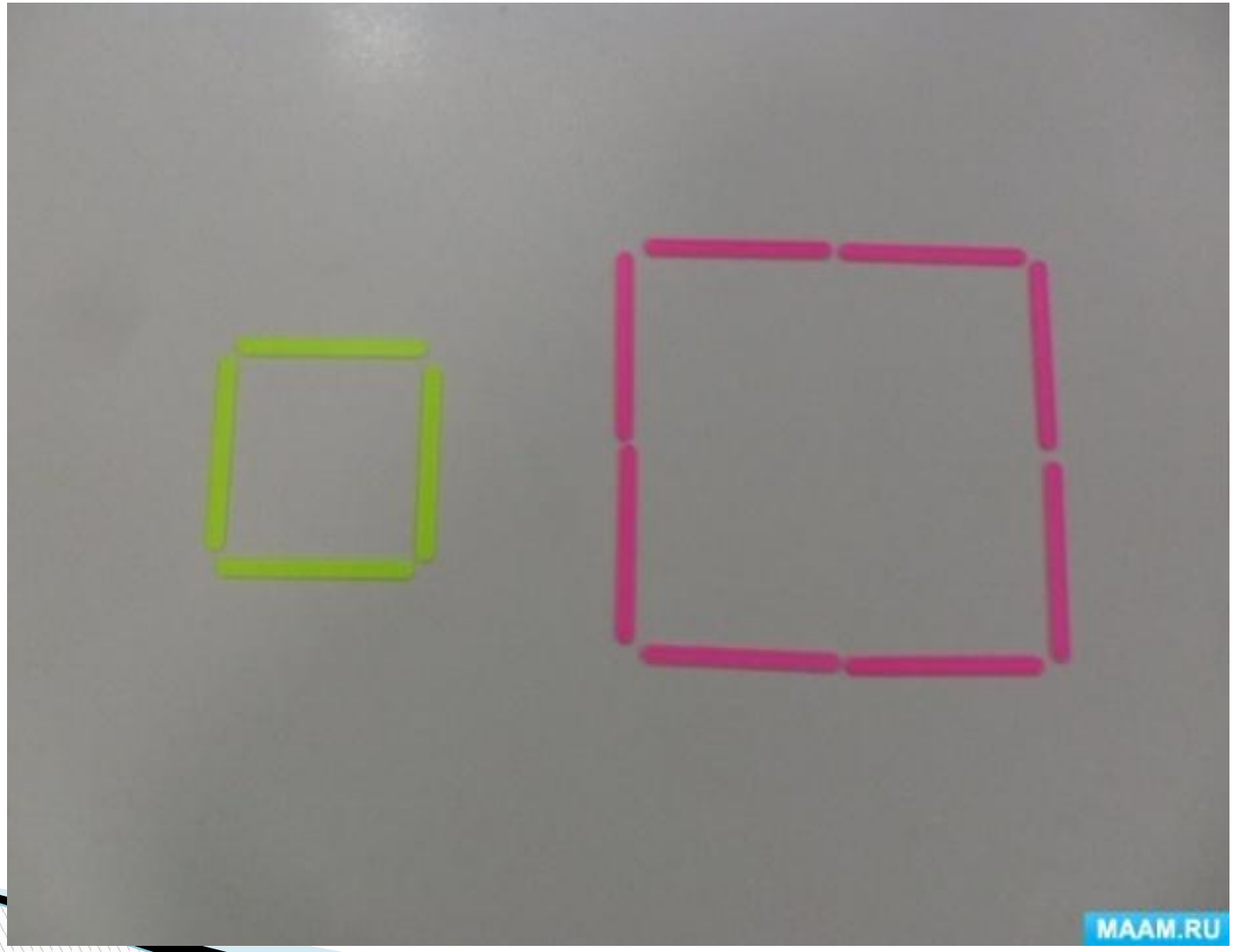

Из 10 палочек выложите 3 квадрата

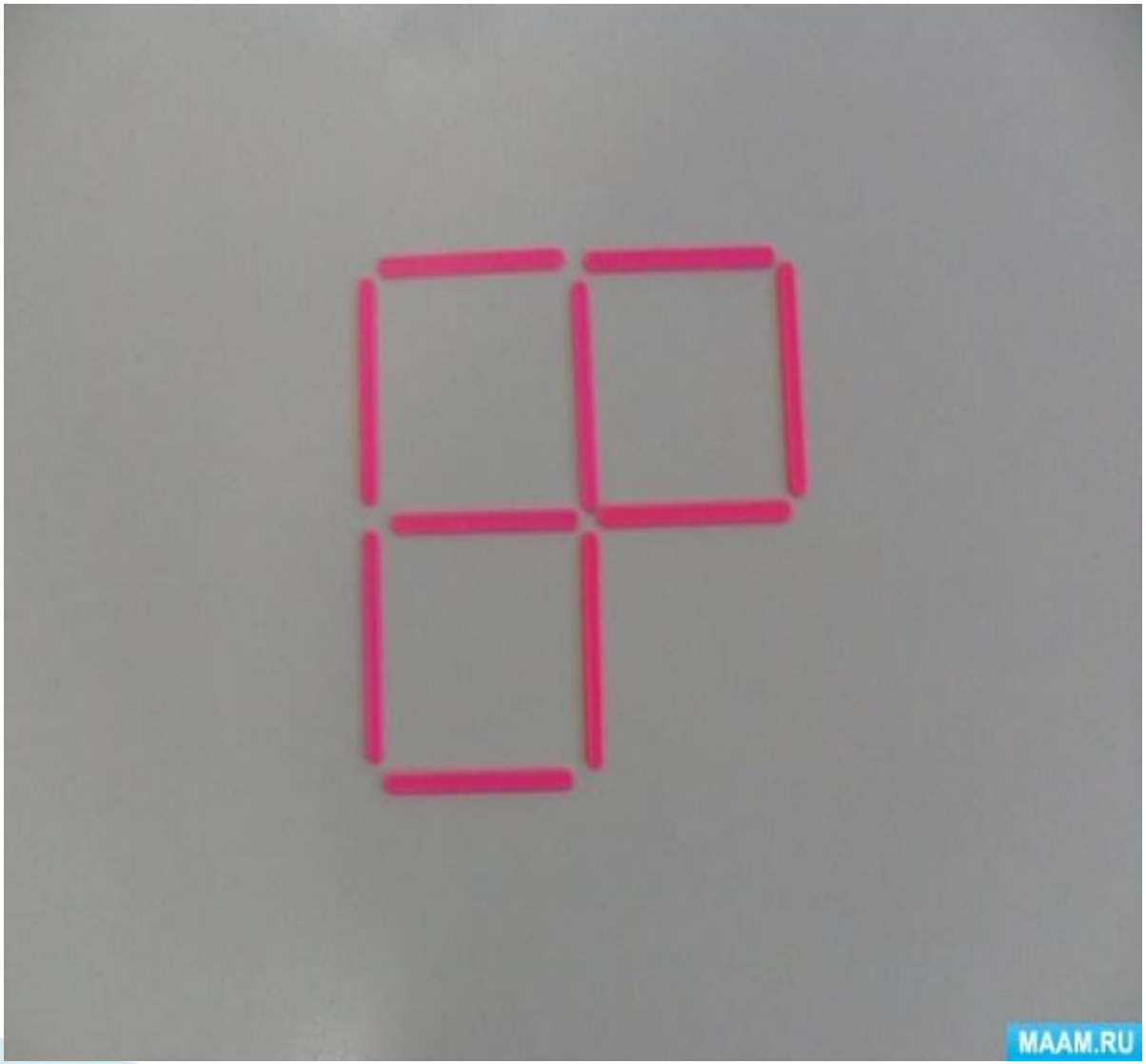

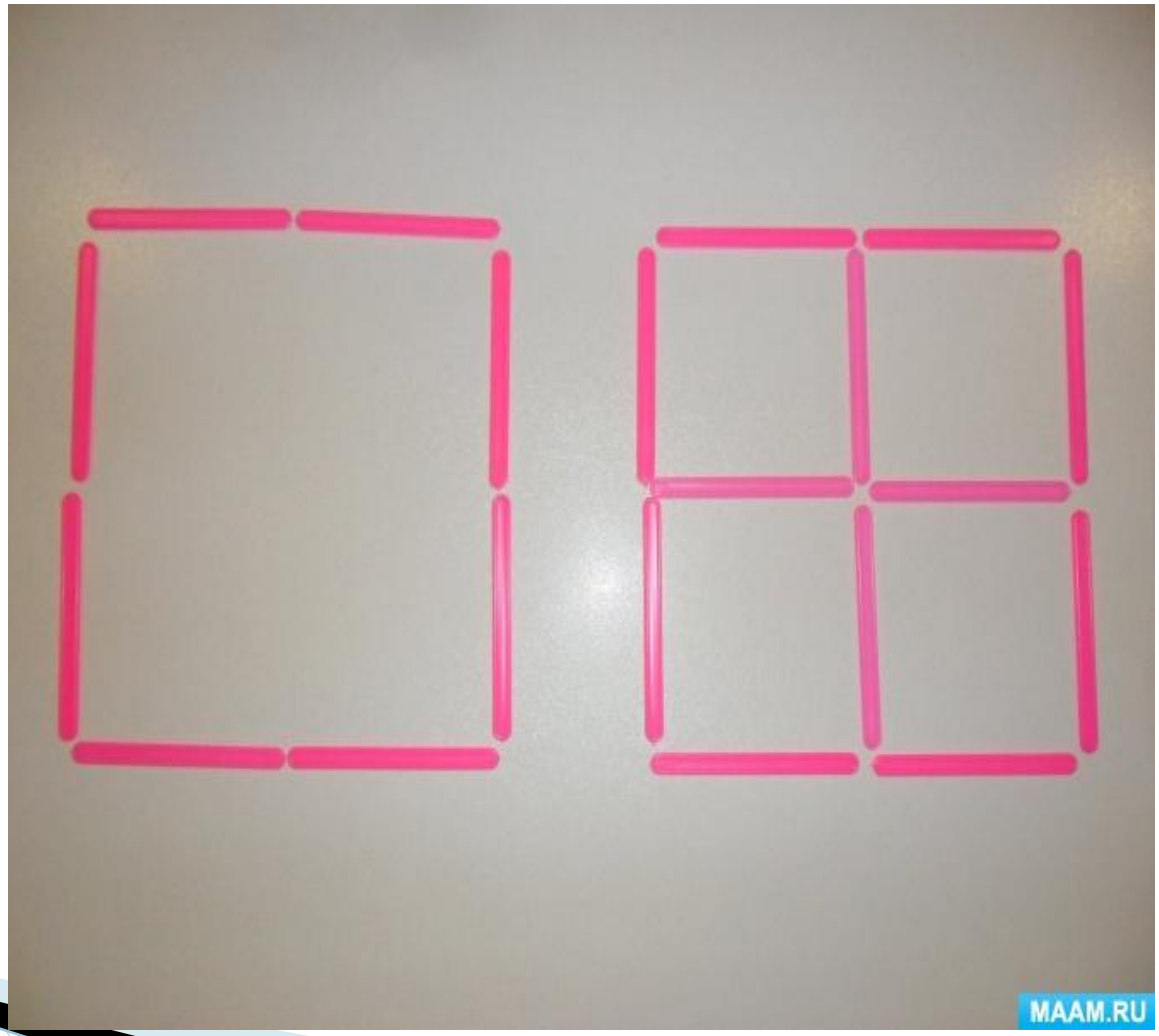

Из 8 палочек выложить квадрат, добавить еще 4 палочки так, чтобы разделить его на 4 равных квадрата.

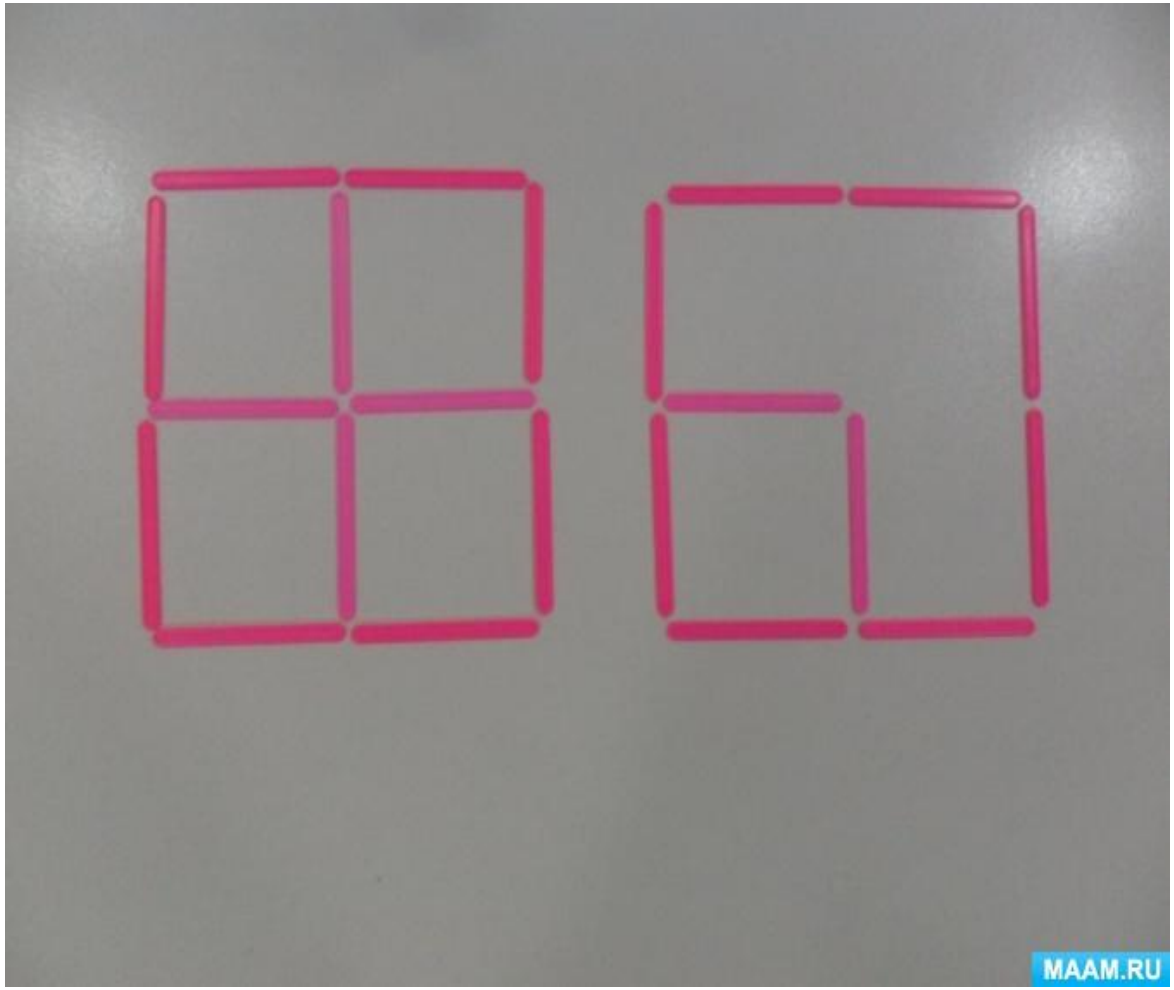

Убрать 2 палочки – получить
2 неравных квадрата

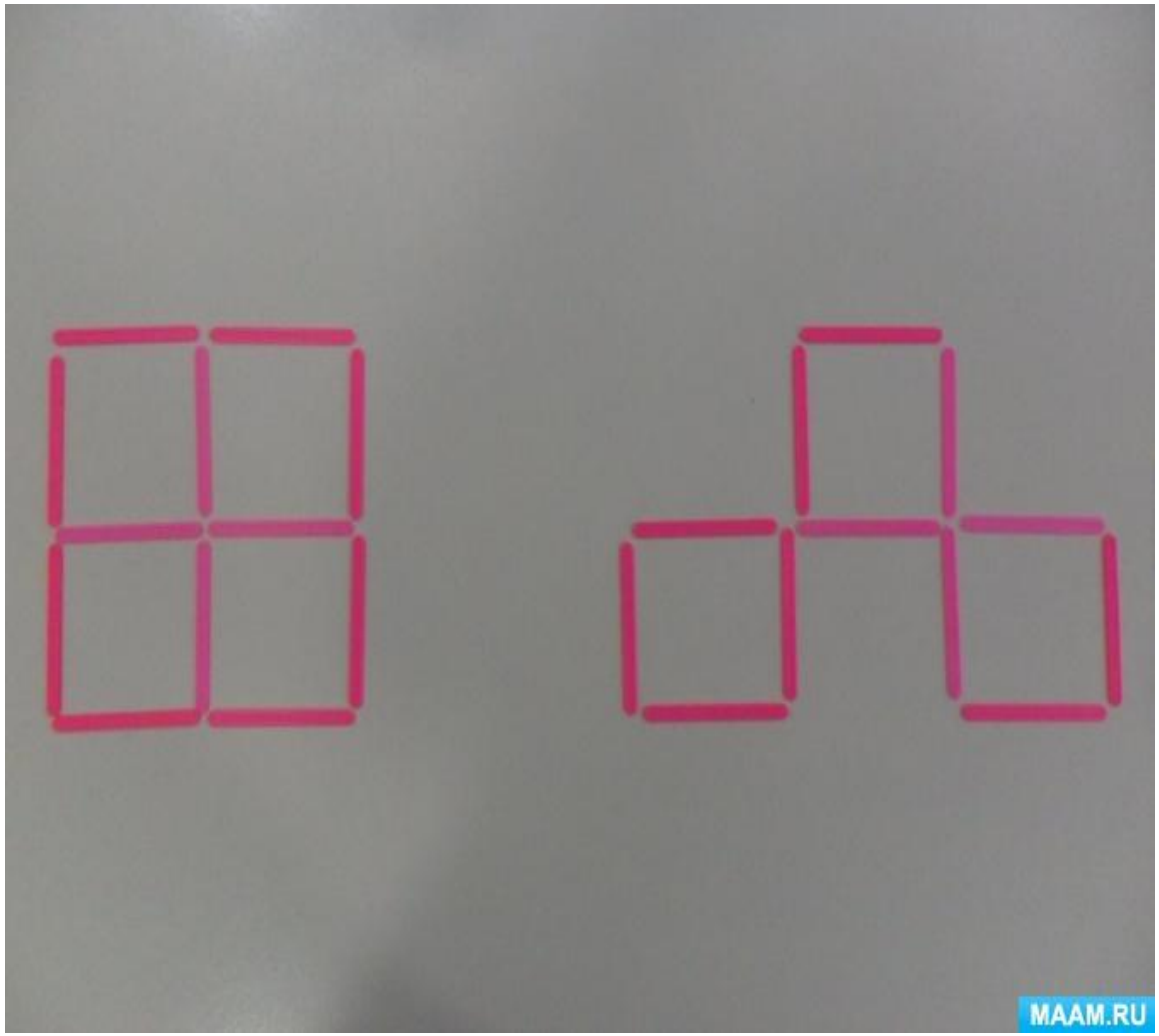

Переложить 3 палочки –
получить 3 равных квадрат

Переложить 4 палочки –
получить 3 равных квадрата

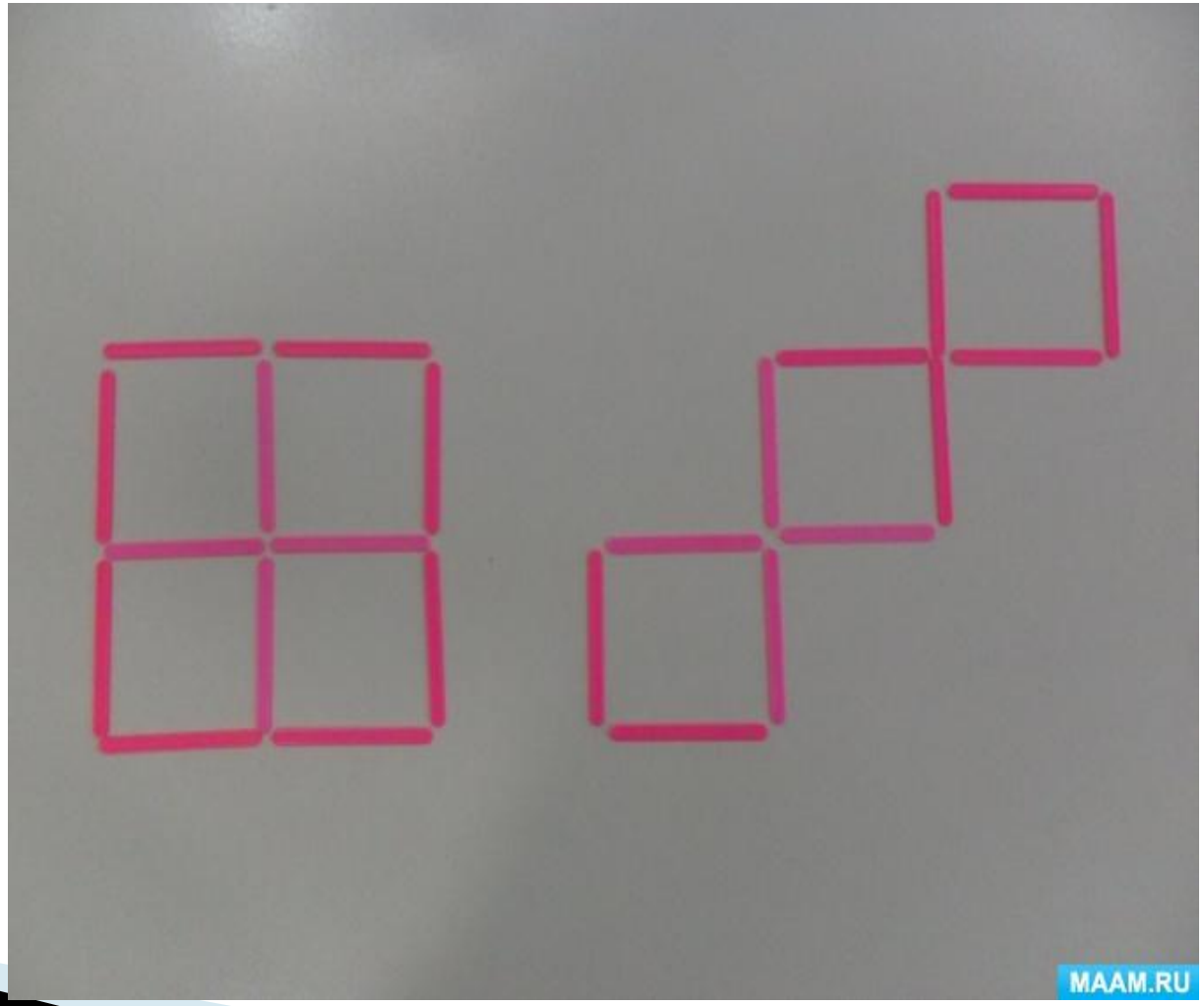

У левой фигуры убрать 3 палочки – получить 3 квадрата

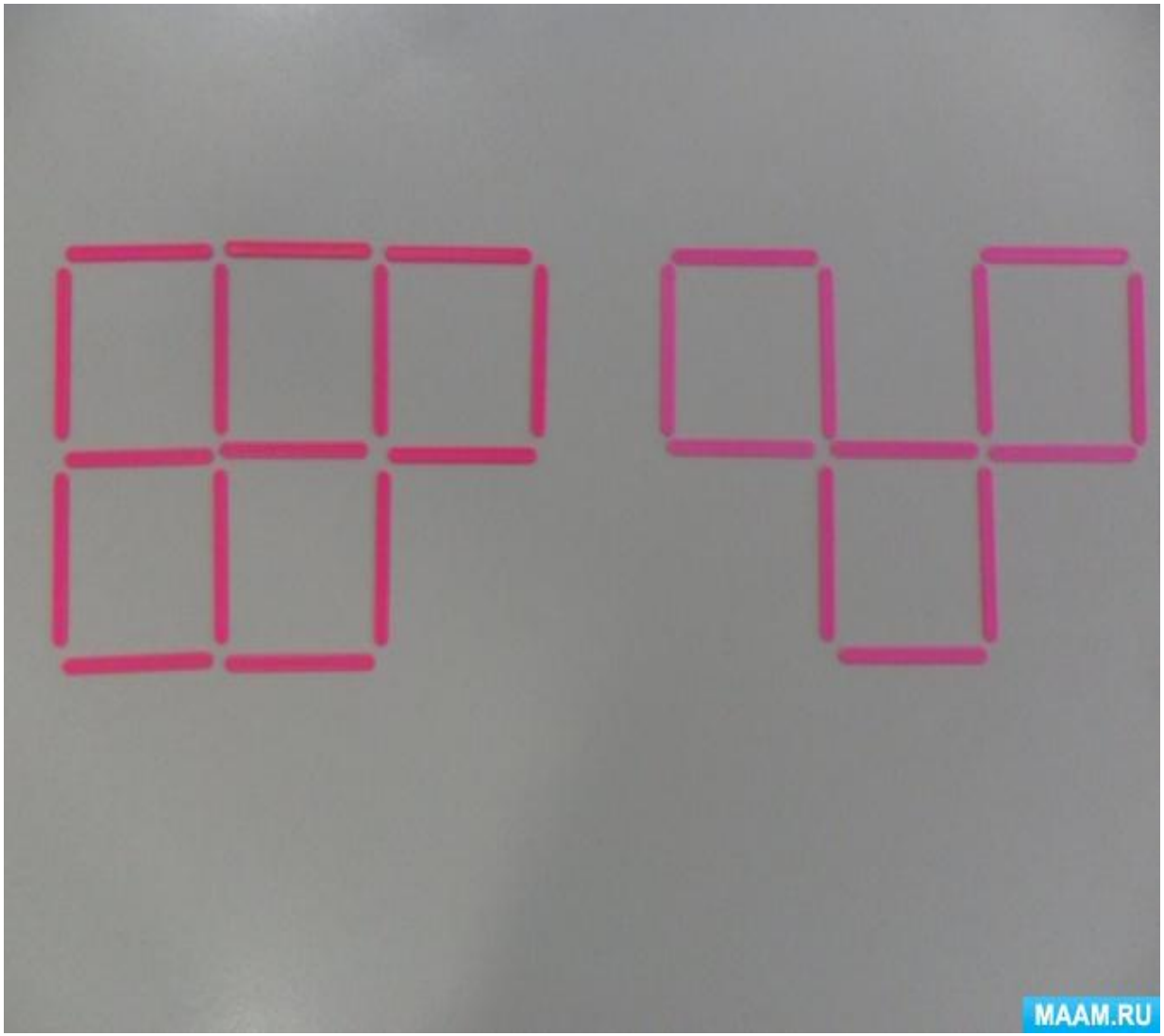

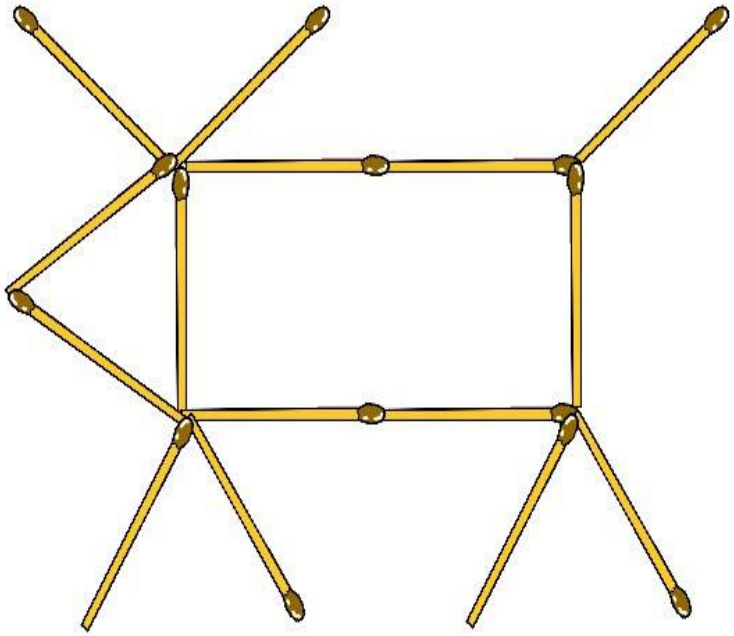

На рисунке из 15 спичек сложена корова,
и она смотреть налево.

Переложите 2 спички так,
чтобы спичечная корова стала смотреть направо.

При этом корова должна оставаться веселой
с поднятым хвостом.

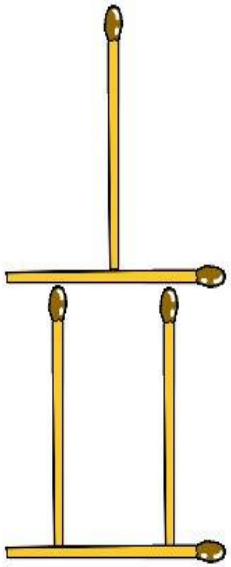

Из 5 спичек на рисунке выложен подсвечник.

Переложите 3 спички так,
чтобы из подсвечника получилась шляпа.

banda_umnikov
BandaUmnikov