Урок математики в 1 классе

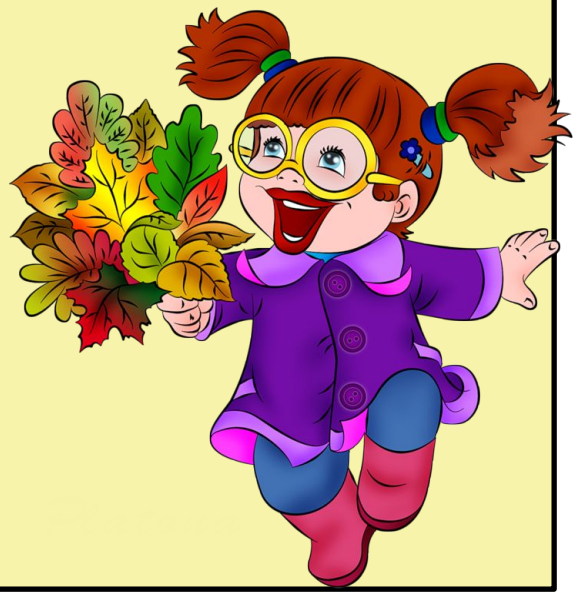

Настрой на урок

Пусть урок математики будет…

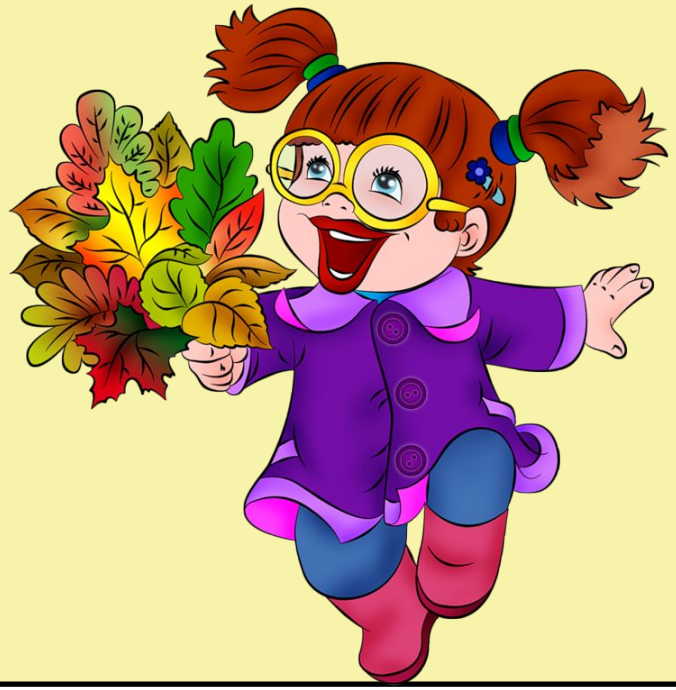

Математический диктант

Число, которое стоит между 5 и 7

6

От 8 убрали 1

7

Число стоит перед числом 4

3

Число стоит справа от 4

5

Следующее число за 8

9

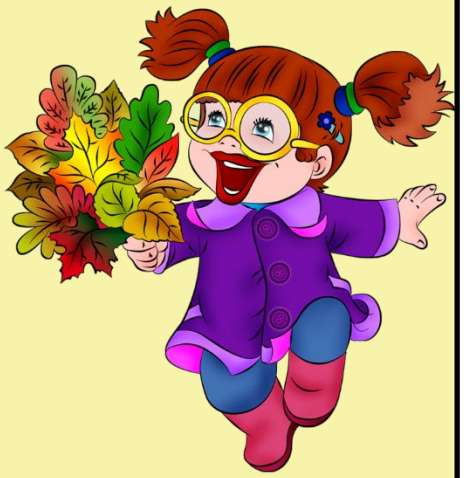

??????

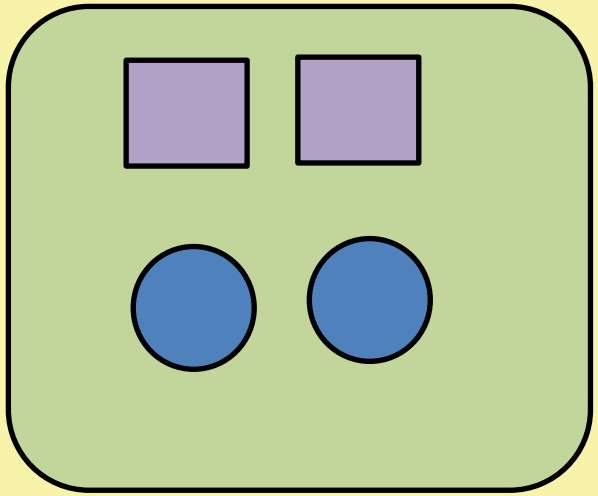

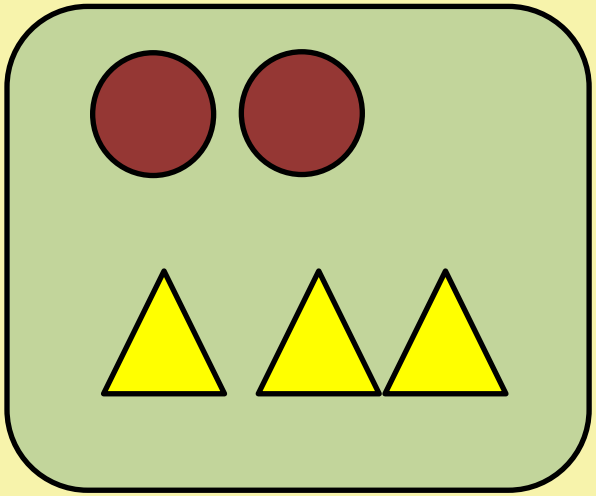

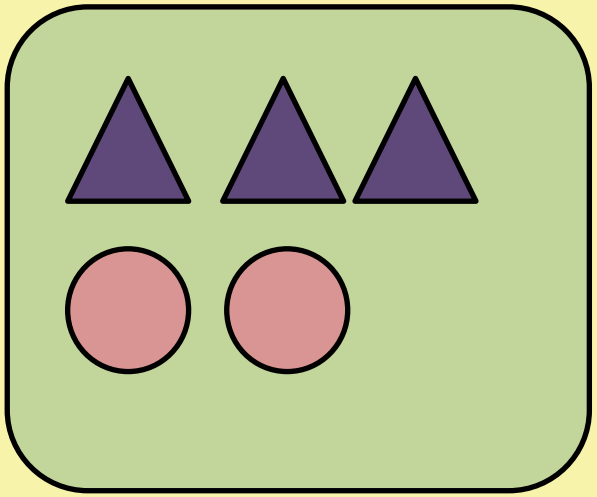

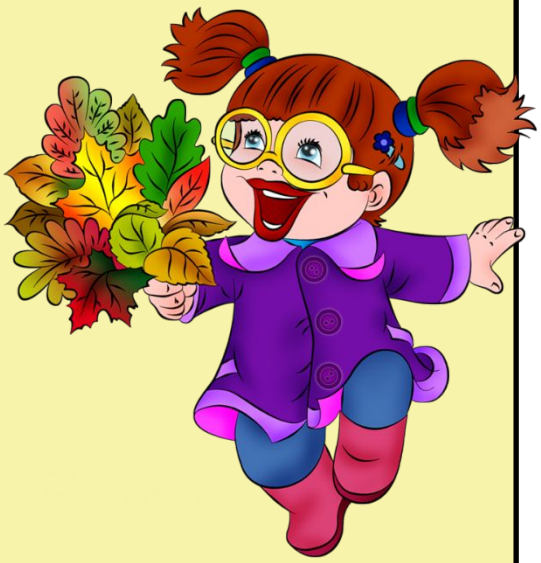

Тема урока

Равенство

Неравенство

=

>

<

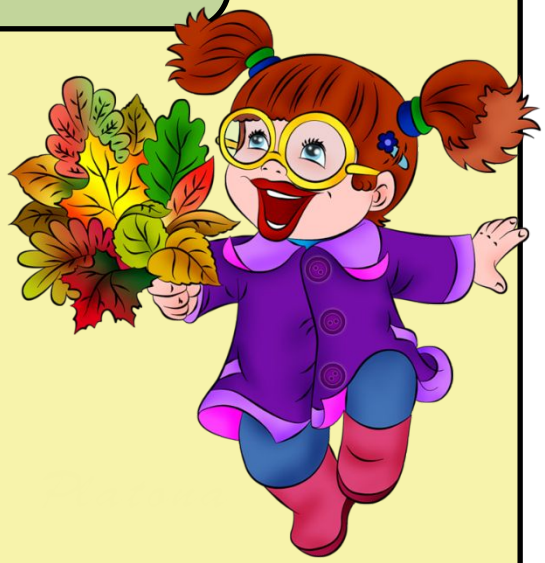

Неравенства

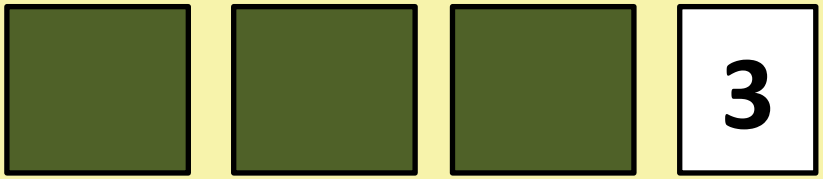

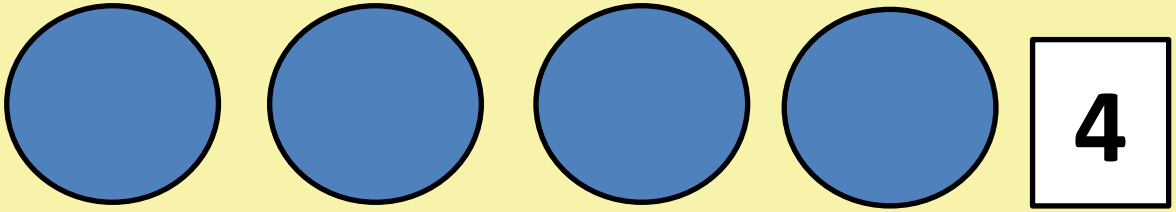

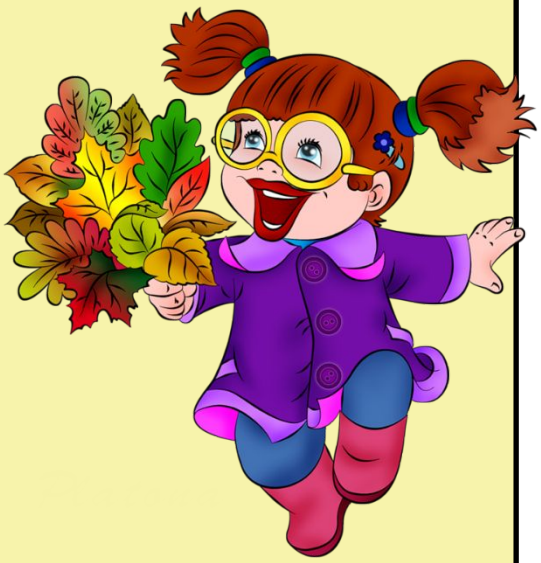

3 < 4

4 > 3

Неравенства

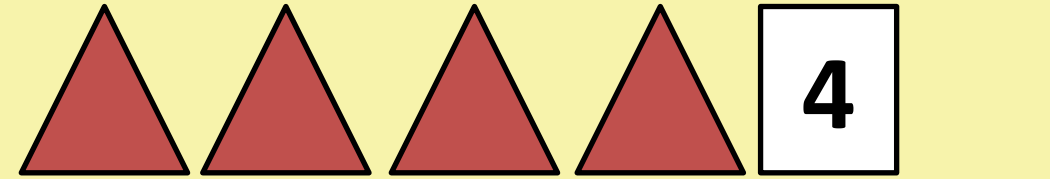

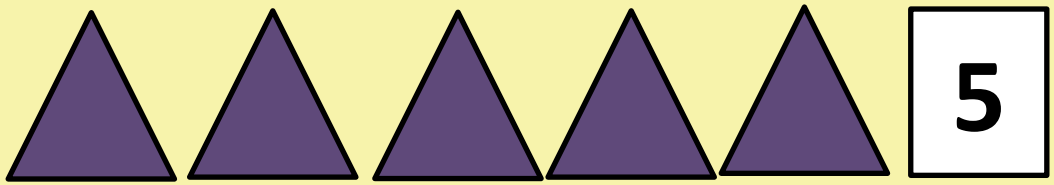

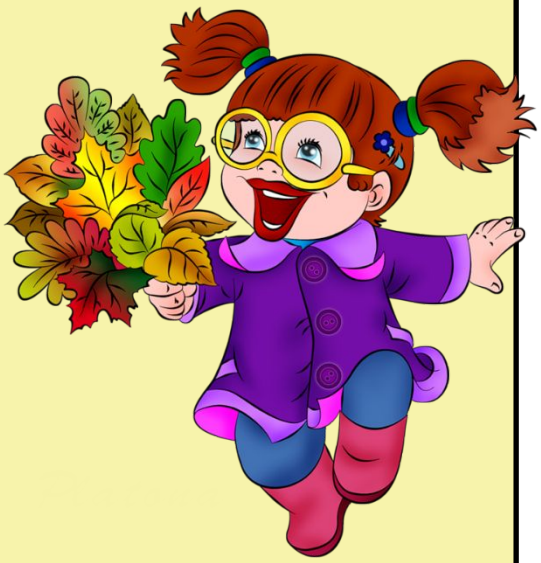

4 < 5

5 > 4

Равенства

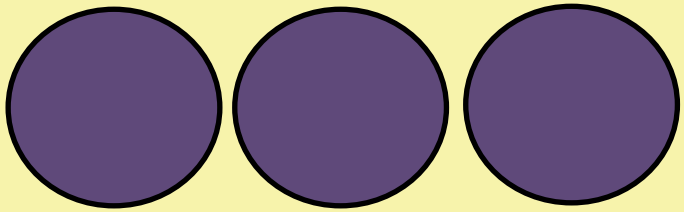

3

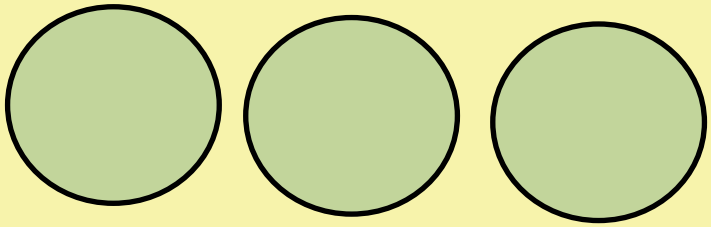

3

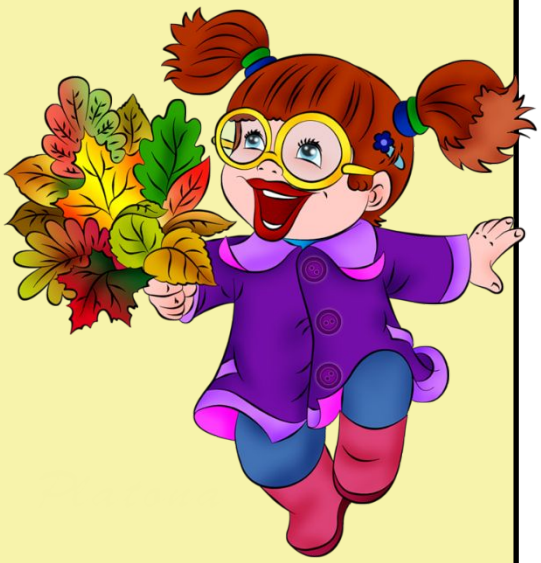

3 = 3

Равенство

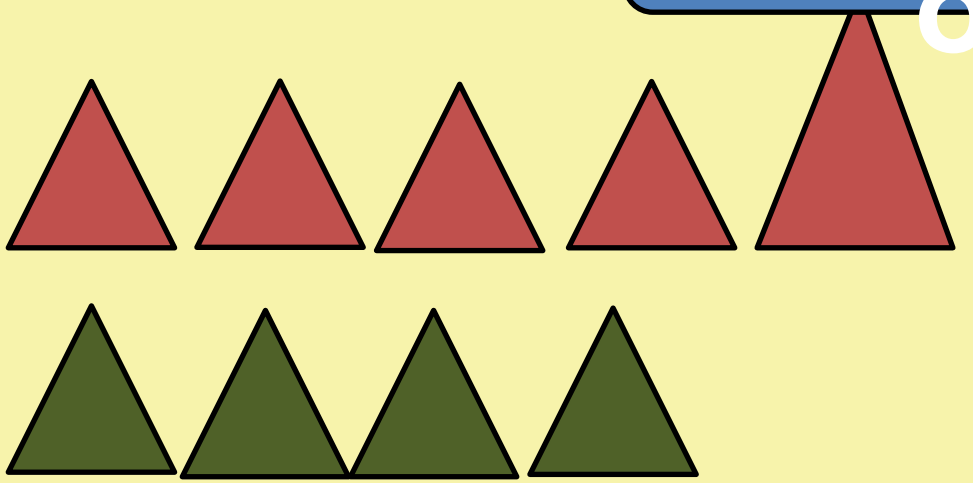

4=4

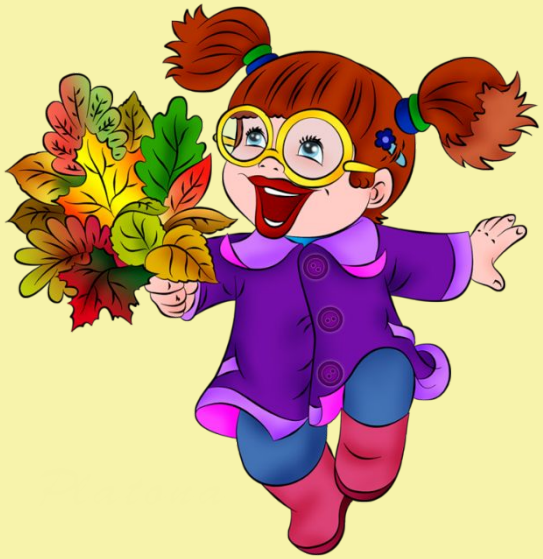

4 + 1=5

Неравенство

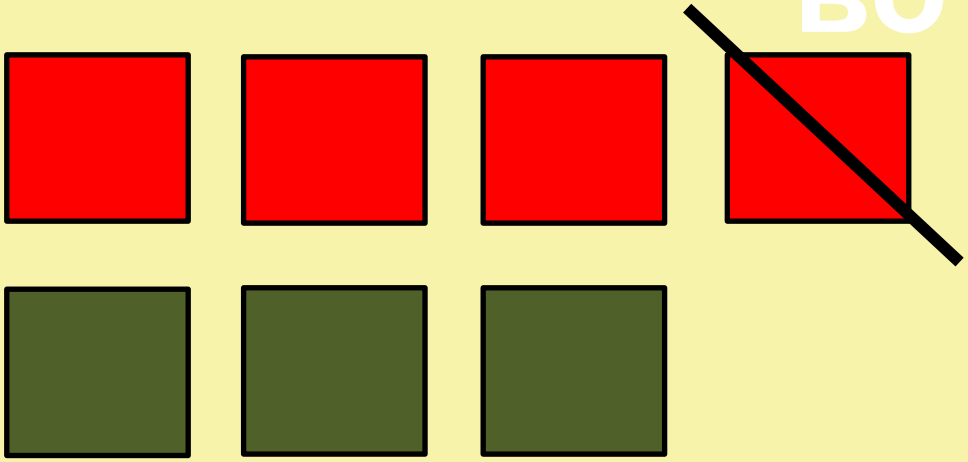

4 > 3

4 - 1 < 4

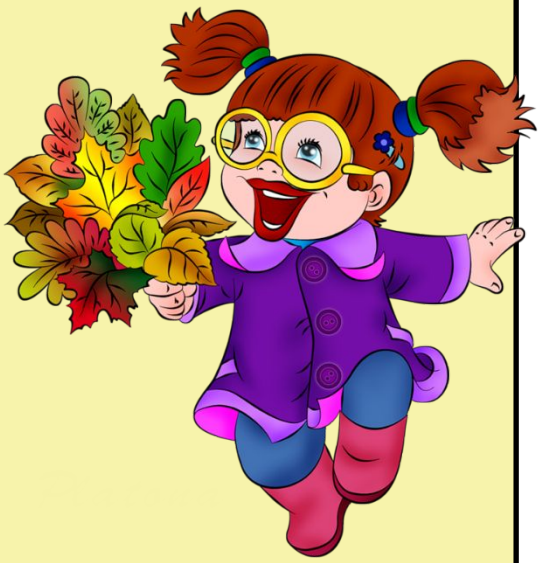

Найди неравенства

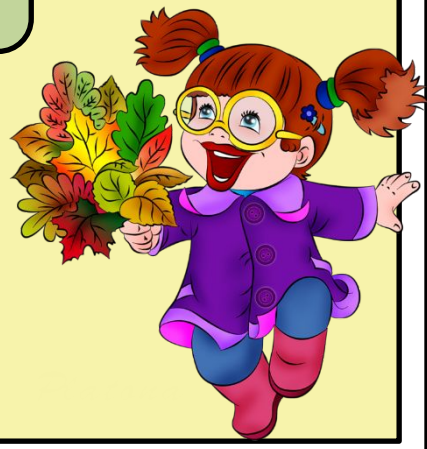

3 – 1 = 2

4 + 1 = 5

4 – 1 > 1

3 + 1 > 2

5 – 1 < 5

1 + 1 = 2

Составь равенства и неравенства

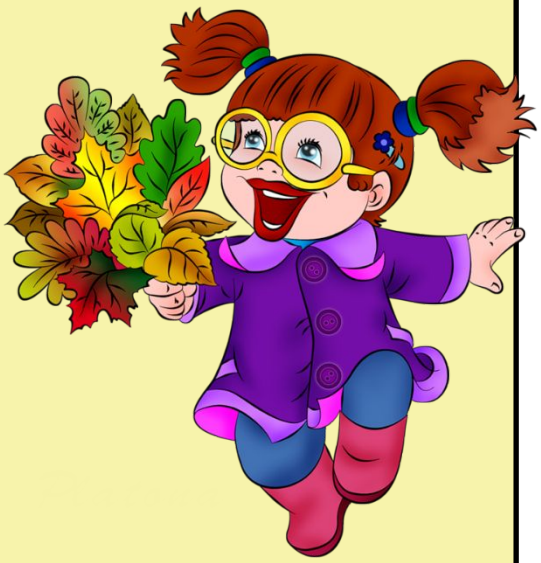

3

=

+

1

>

<

4

-

2

Составь задачу

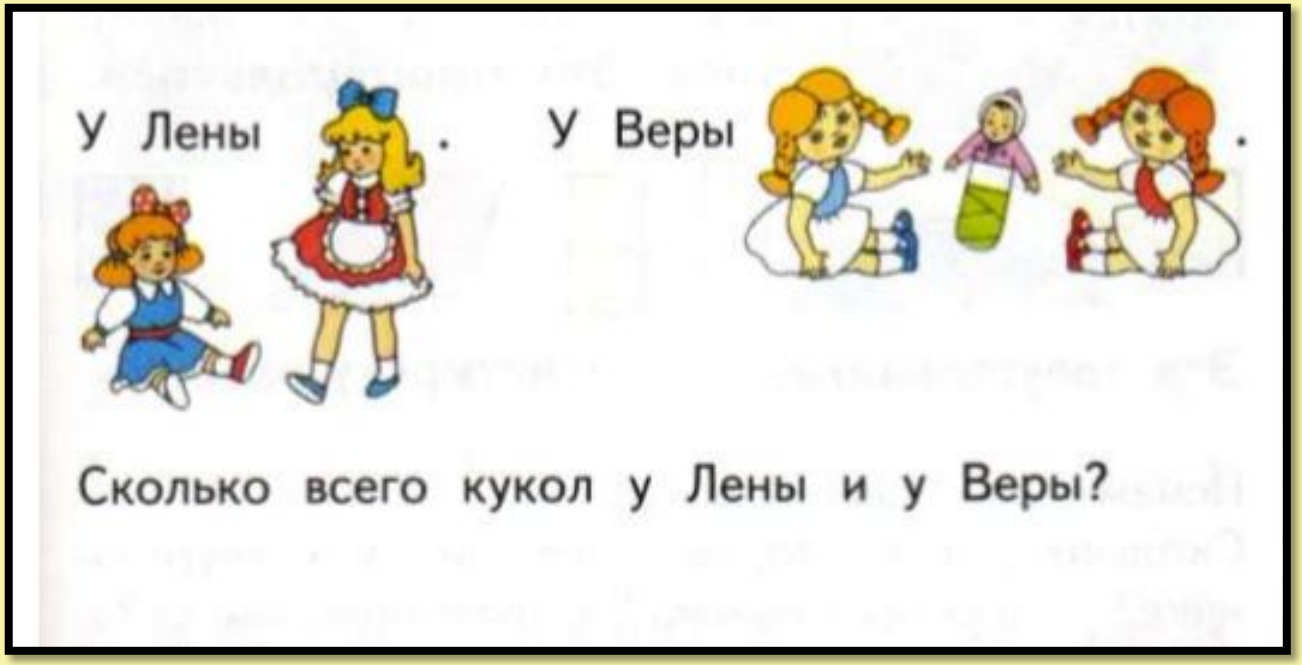

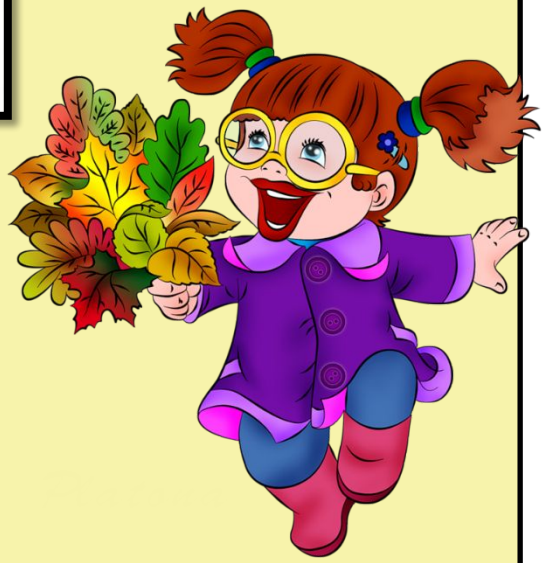

2 + 3 = 5

2 < 3

У кого…

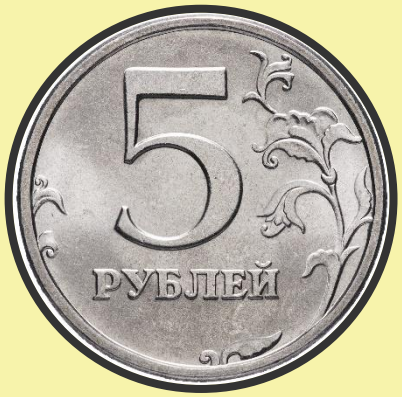

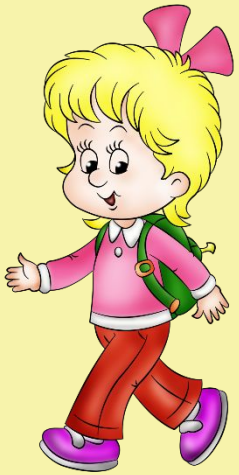

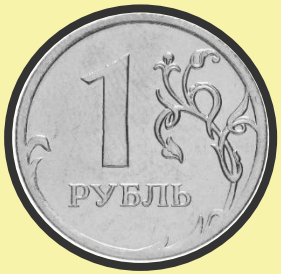

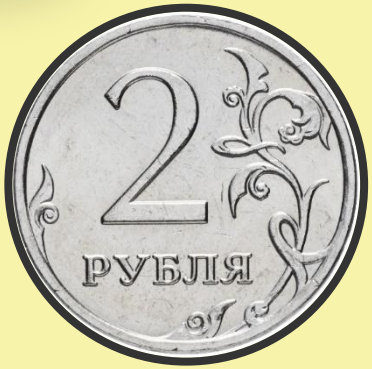

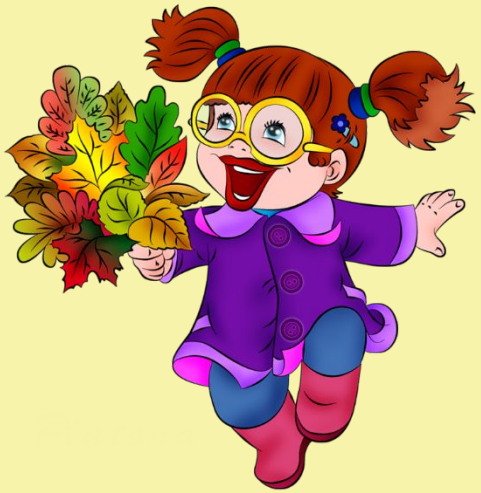

Выбери

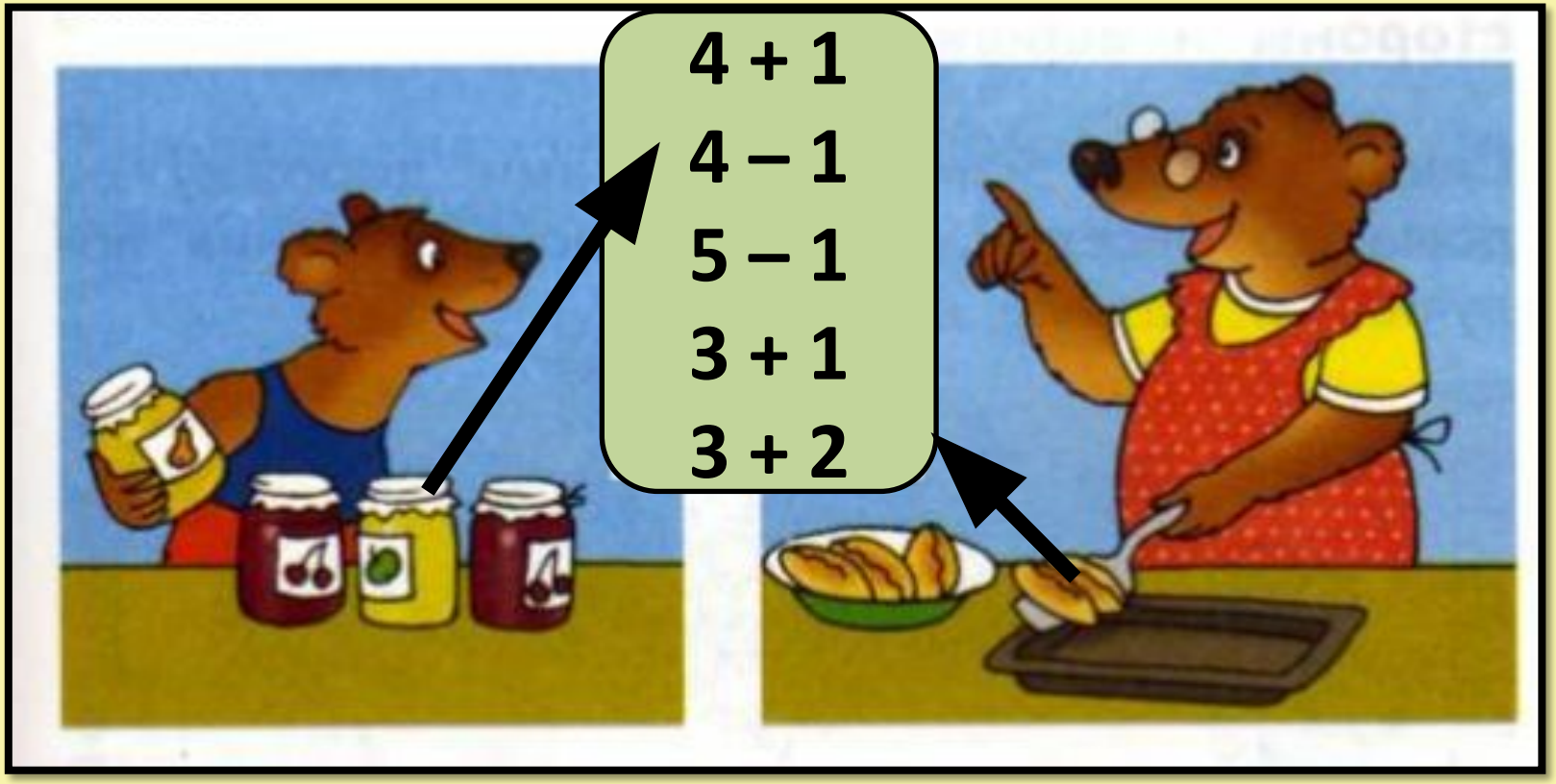

Запиши

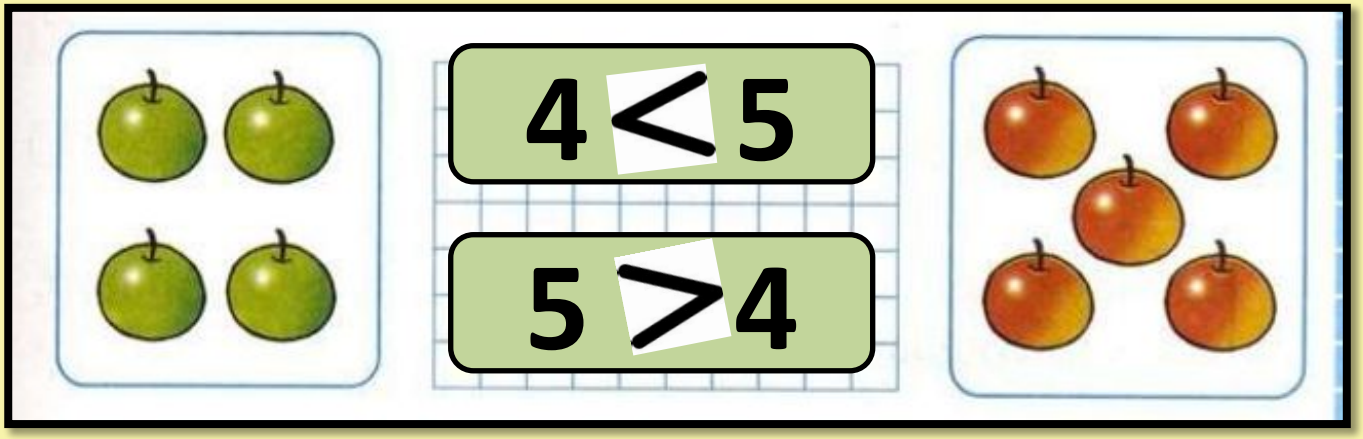

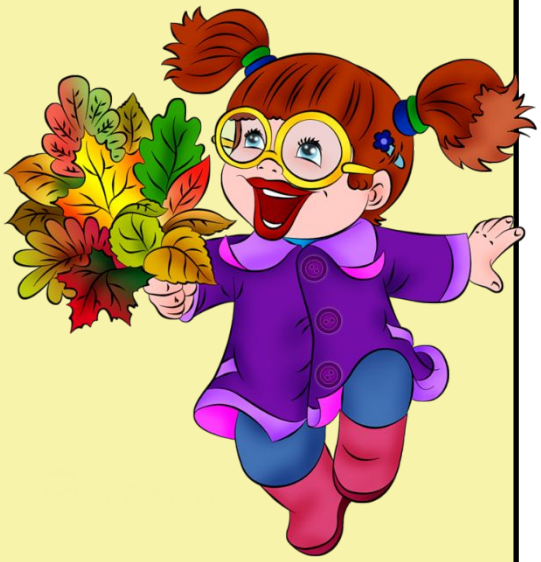

Нарисуй

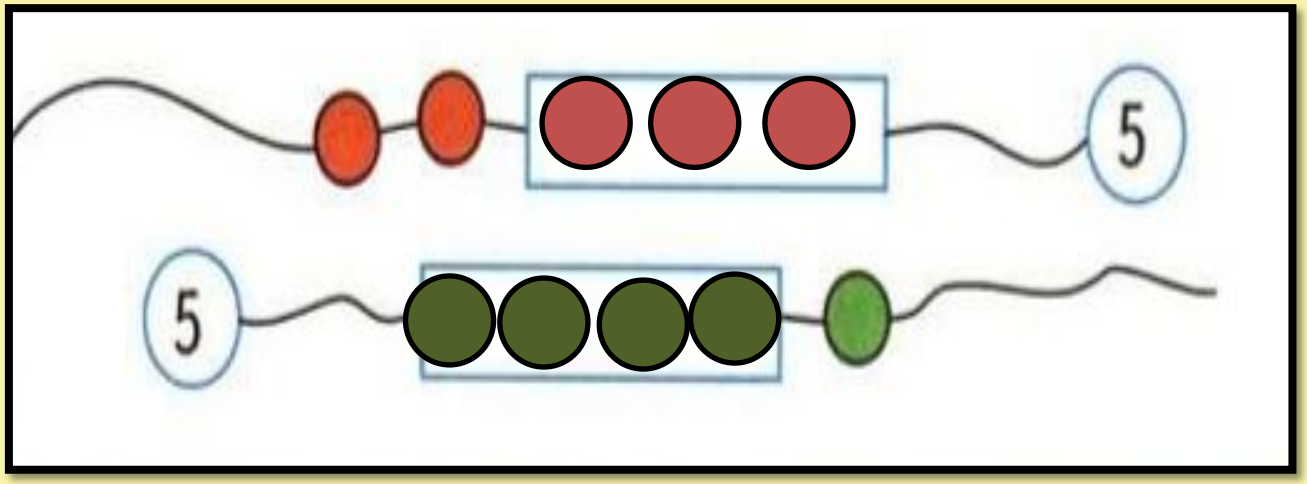

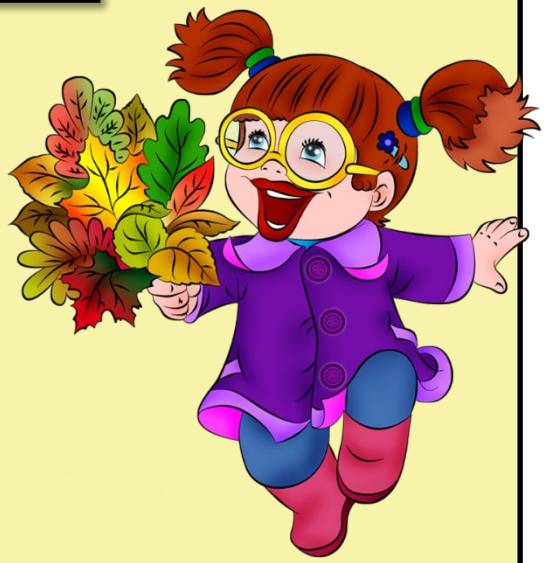

Подпиш и

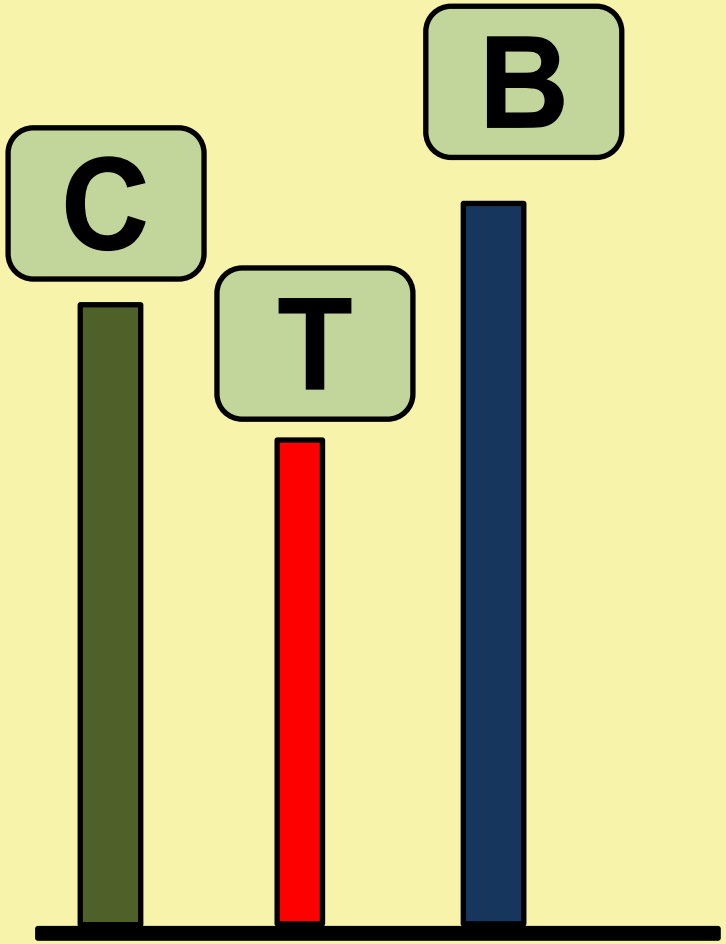

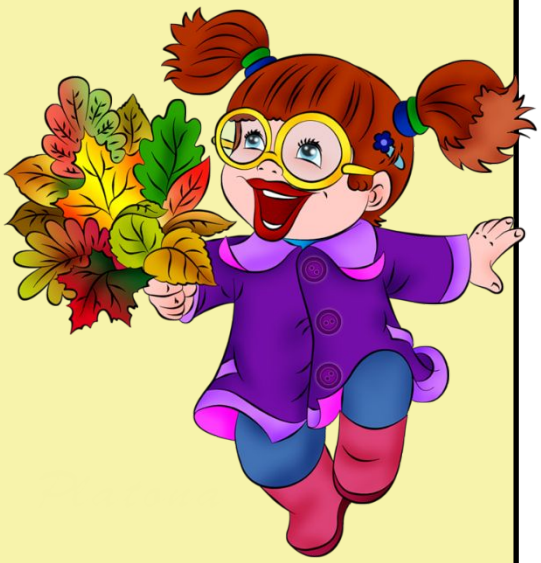

Самооценка

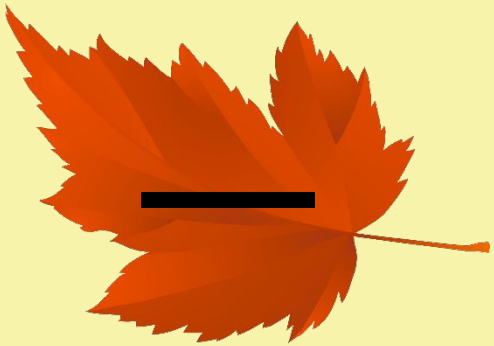

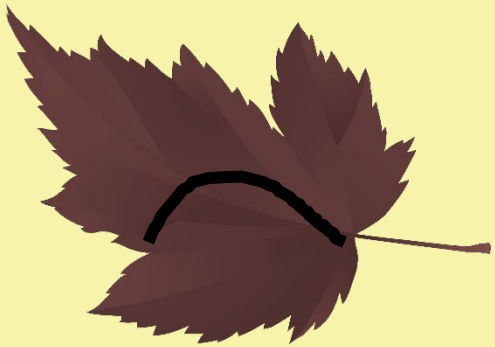

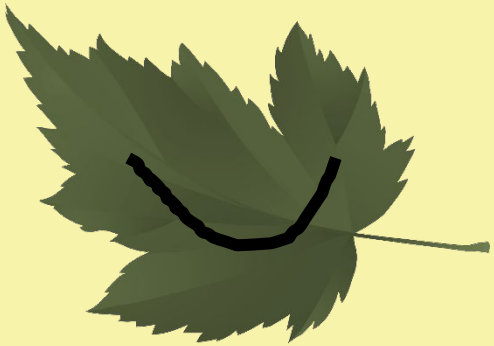

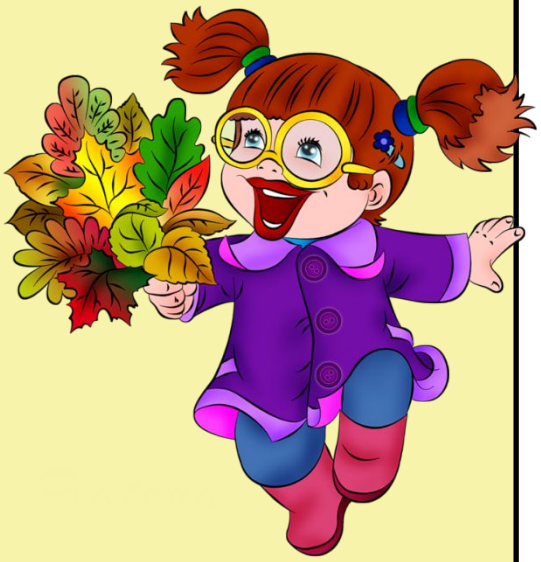

Итог урока

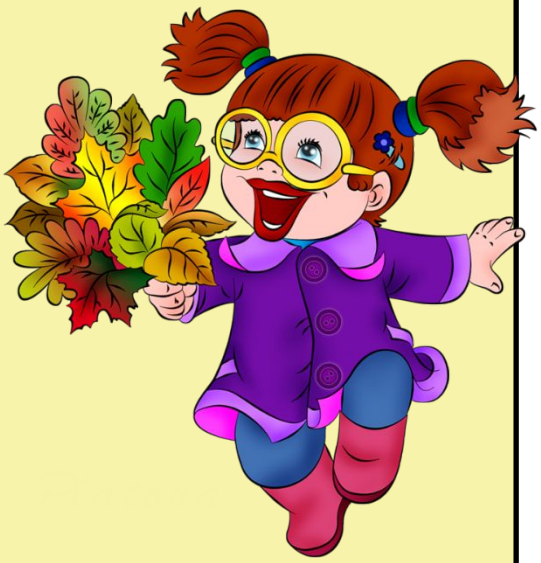

Мы сегодня узнали ...