Математика

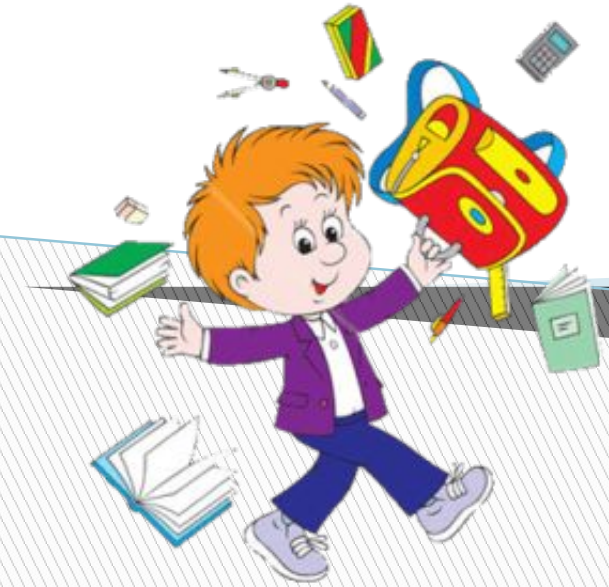

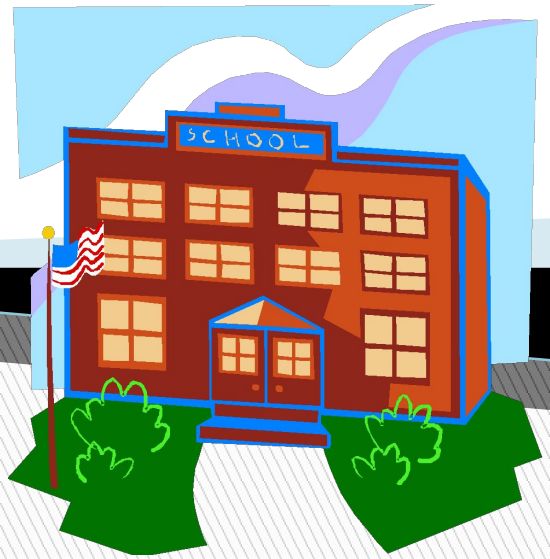

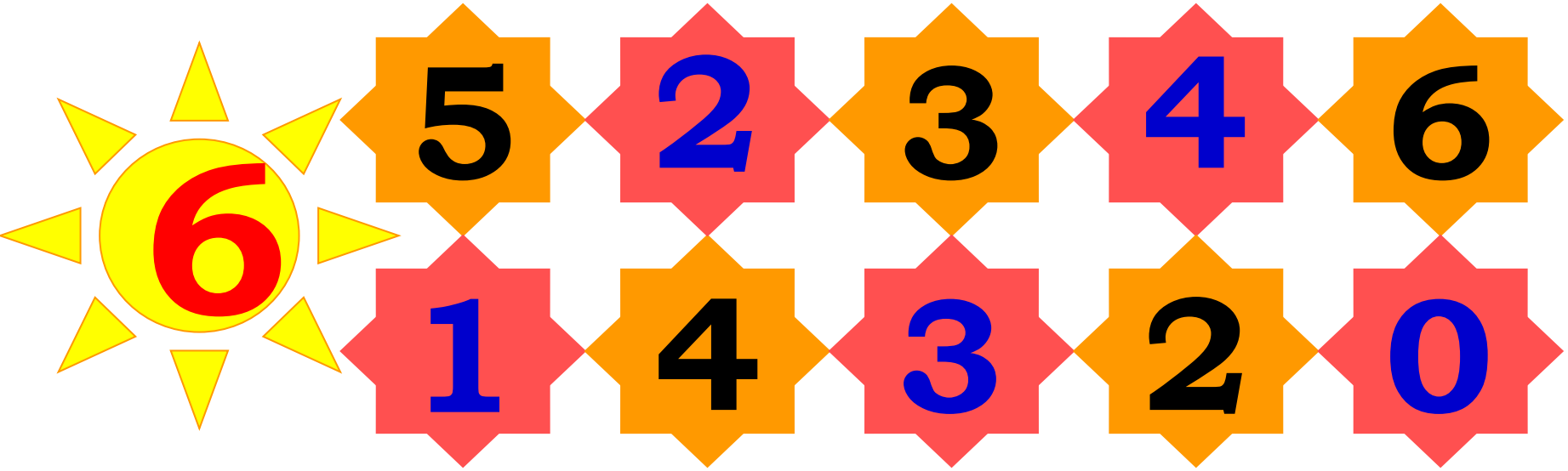

5

4 2 1 3 5

1 3 4 2 0

6
5 2 3 4 6
1 4 3 2 0

7

6 2 4 4 7

1 5 3 3 0

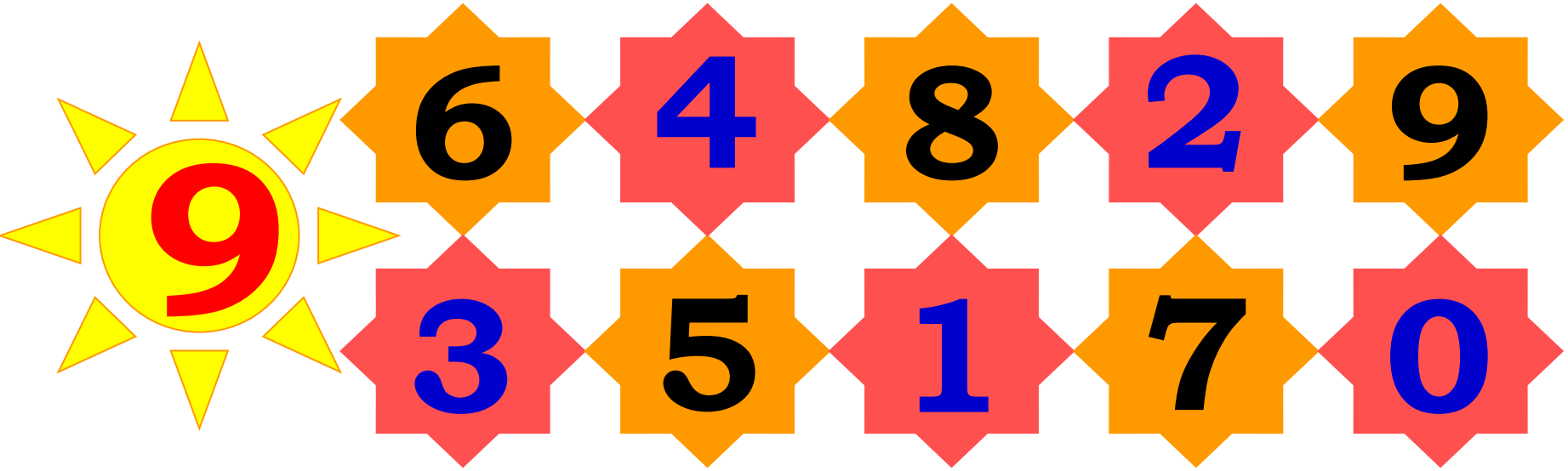

8

6 3 4 5 7

2 5 4 3 1

9
6 4 8 2 9
3 5 1 7 0

Как называются числа при сложении?

Как называется результат при сложении?

$$3 + 5 = 8$$

Что вы прочитаете? Какой вывод можете сделать?

От перестановки слагаемых сумма не изменилась

Значит:

$$3 + 5 = 8$$

$$5 + 3 = 8$$

Расшифруй письмо Незнайки

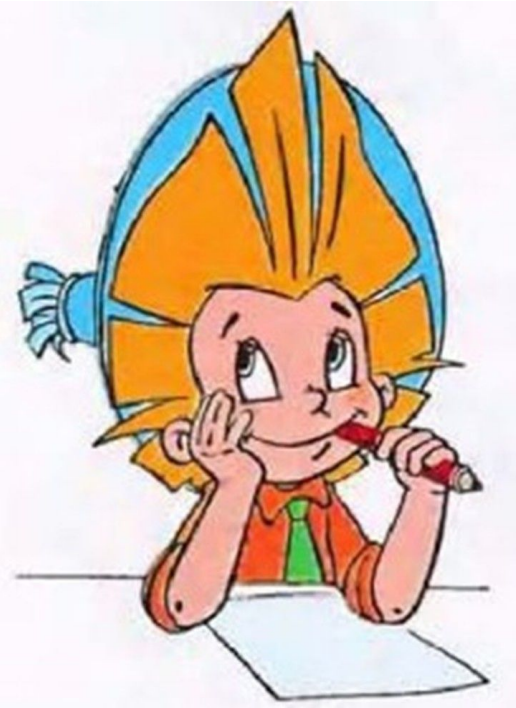

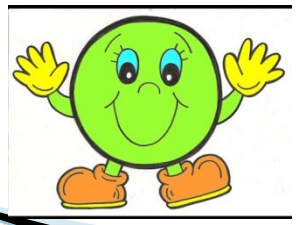 + 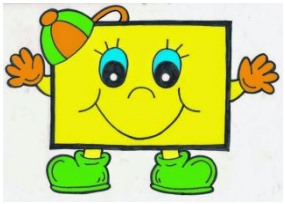 = 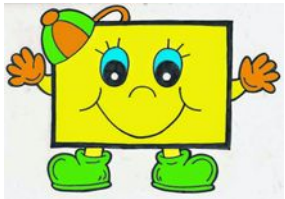 + ?

От перестановки слагаемых сумма не изменяется.

1 Вера раскрасила 4 флажка,
а Юля — на 3 больше: .
Сколько ... Юля?

Ответ:

2

7	5 + 2	5 − 3	9 − 2	0 + 2	3 + 4
2	1 + 1	6 + 1	0 + 7	8 − 1	4 − 2

3 Оля раскрасила .
Ваня — на 2 меньше: .
Сколько кругов раскрасил Ваня?

Ответ:

4

10	9	8	7	6	5
□ 7	2 □	□ 6	4 □	2 □	□ 3
5 □	□ 4	7 □	□ 5	□ 3	1 □
□ 4	1 □	□ 3	1 □	5 □	
8 □	□ 6	4 □			
□ 1					

5 Начерти отрезок на 2 см короче данного.