Питання

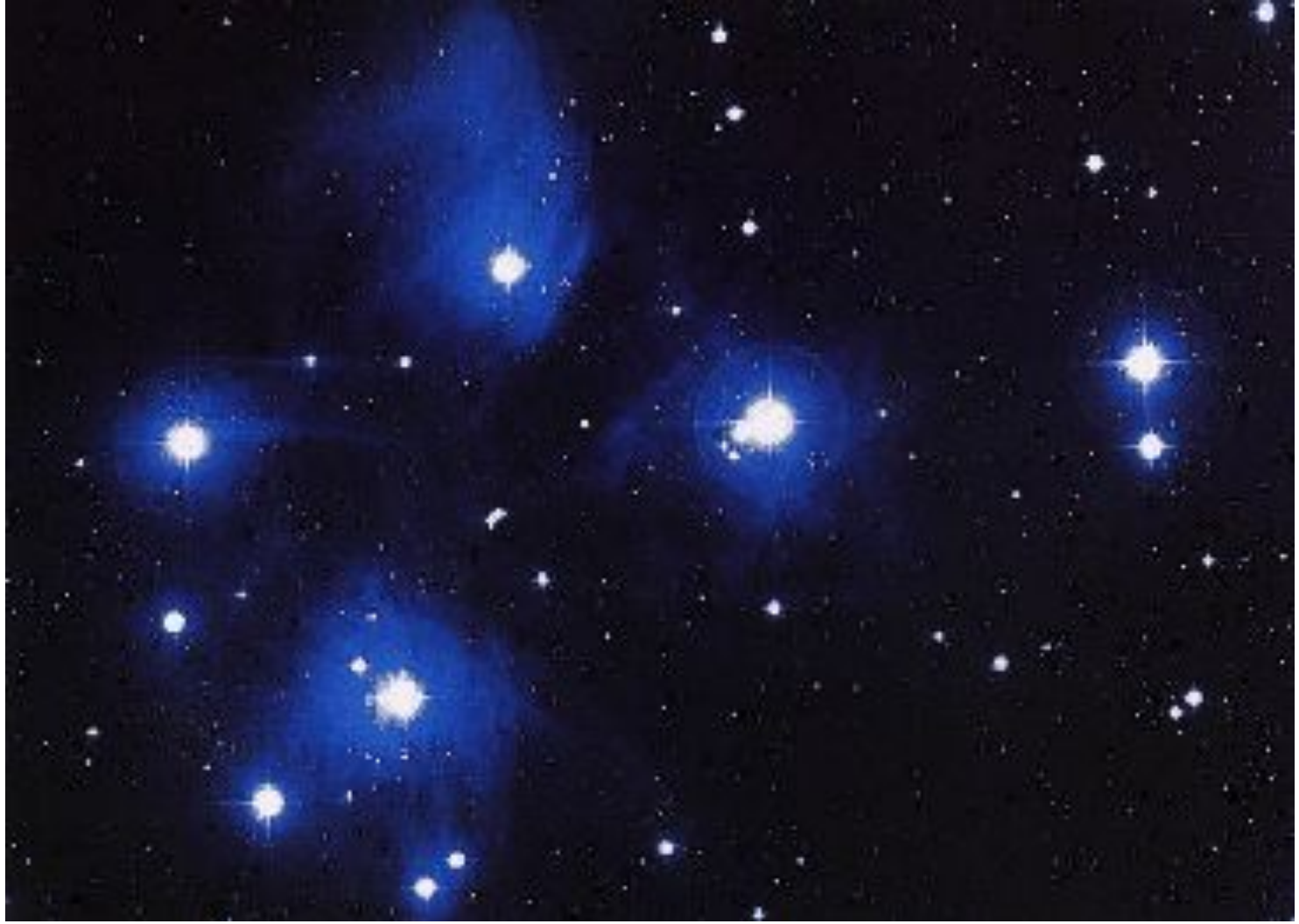

Що зображено на фото? (Тривіальна назва, номер каталогу)

Чому на фотографії наявне блакитне свічення?

Відповідь

Плеяди (M45)
Блакитне мереживо навколо зір пов’язане з навколозоряним пилом, що відбиває їх блакитне світло

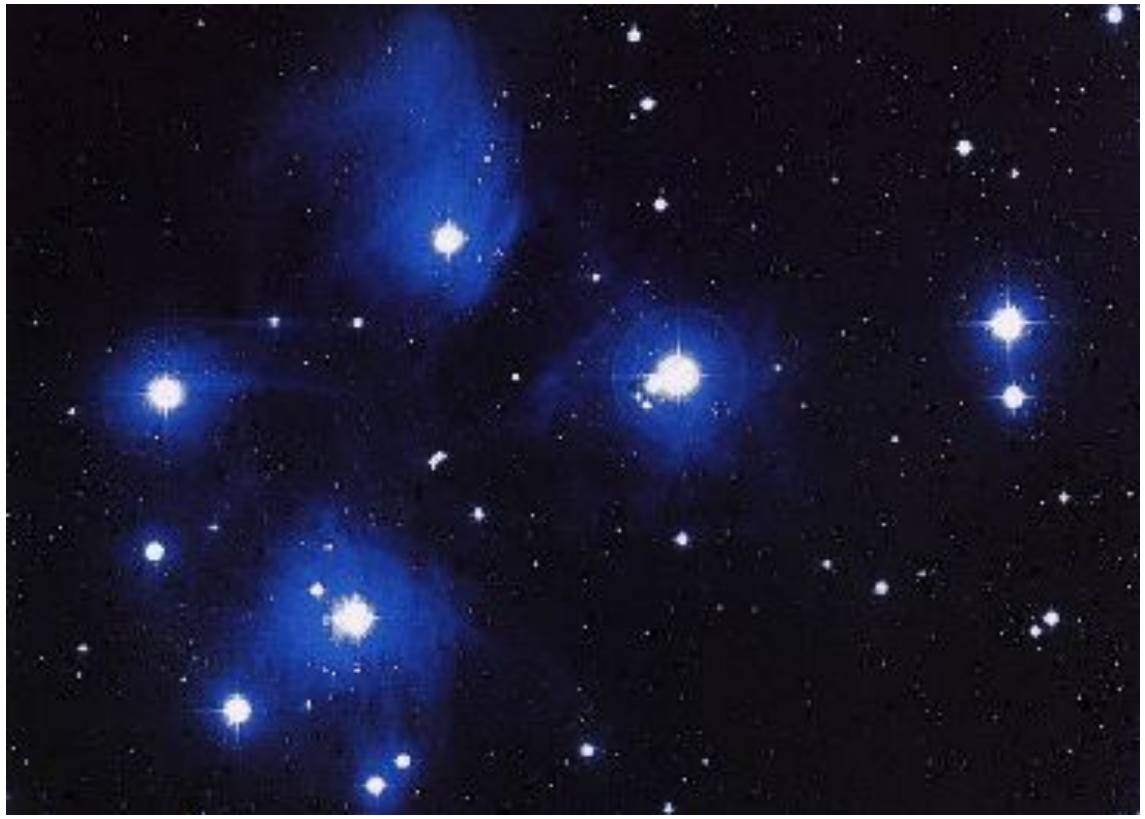

Питання

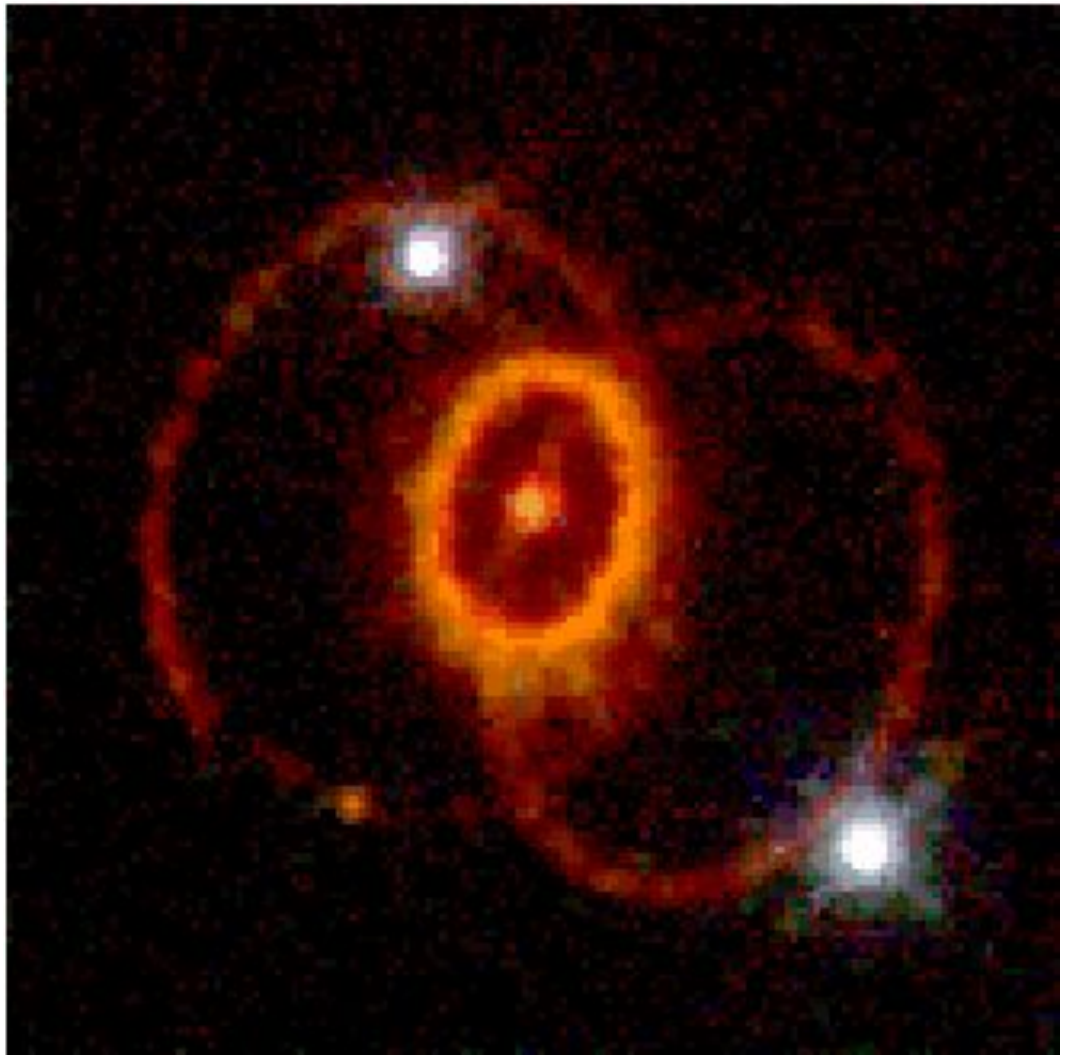

Що зображено на фото?

Де дане явище спостерігалося на небі?

Відповідь

SN 1987a

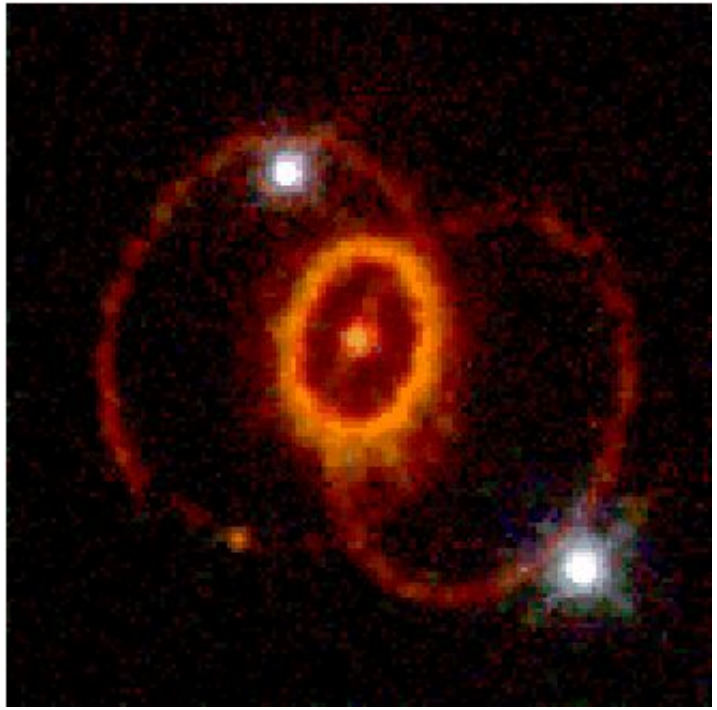

Спалах наднової у ВМХ

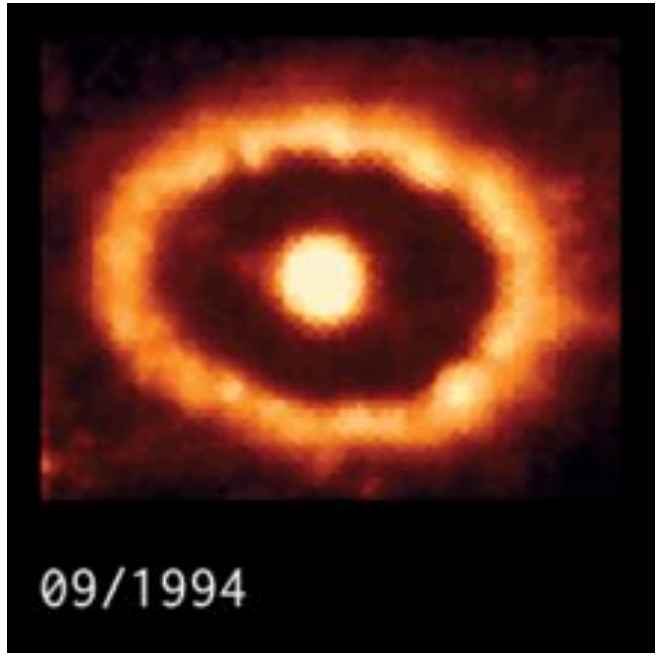

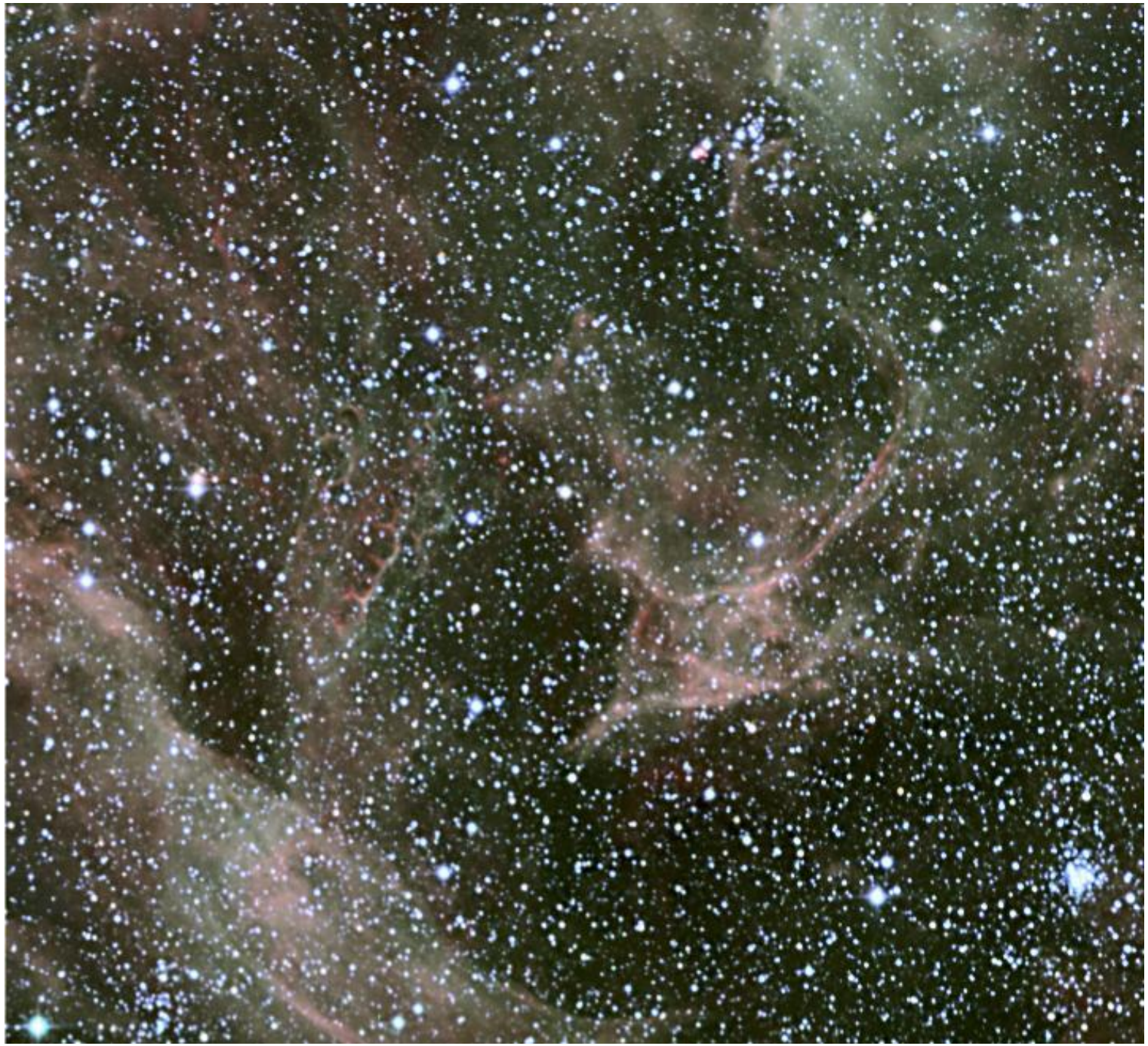

Питання

Фотографію якого об’єкта вперше отримано на даній фотографії?

Де дане явище спостерігалося на небі?

Відповід
ь

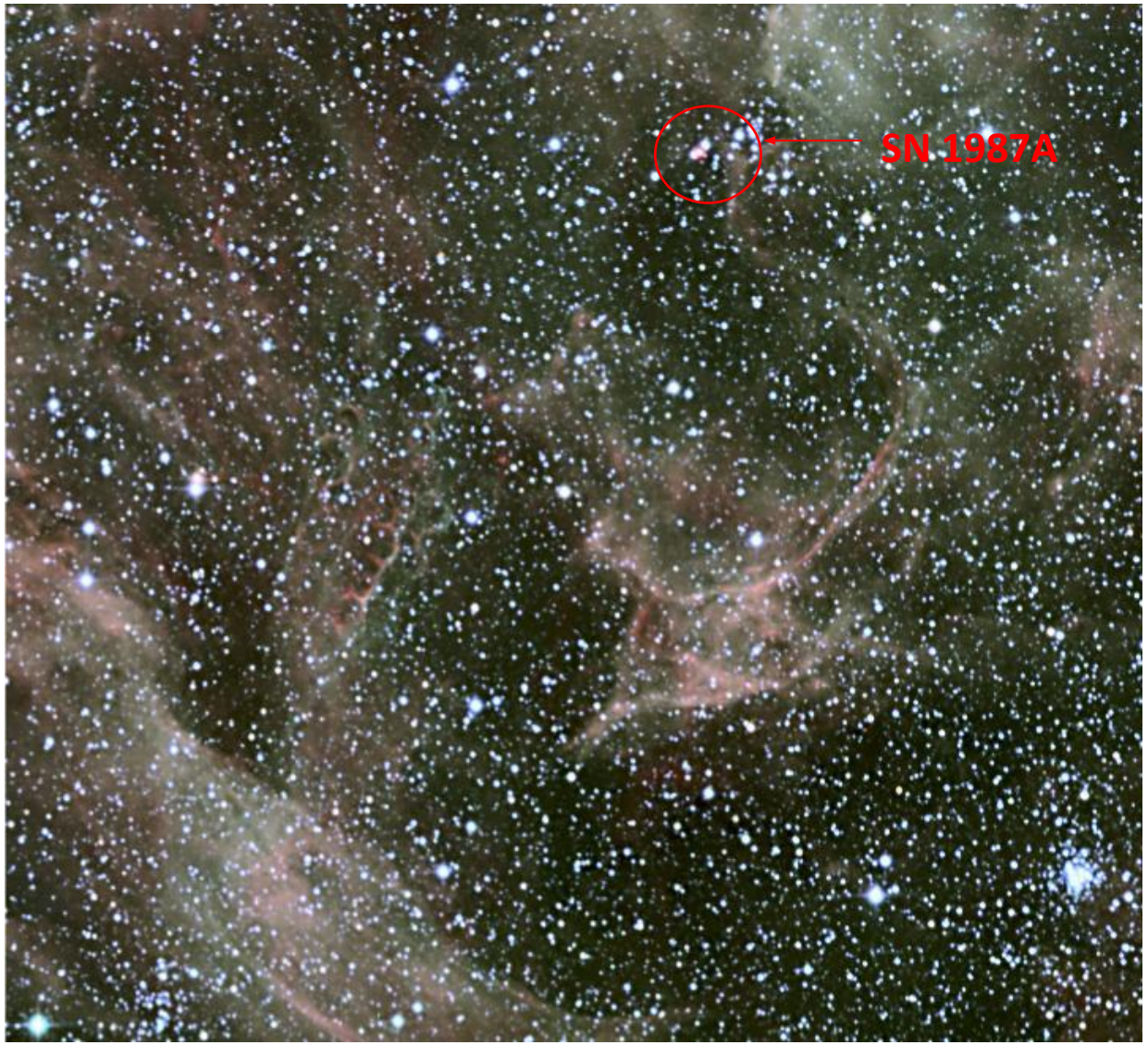

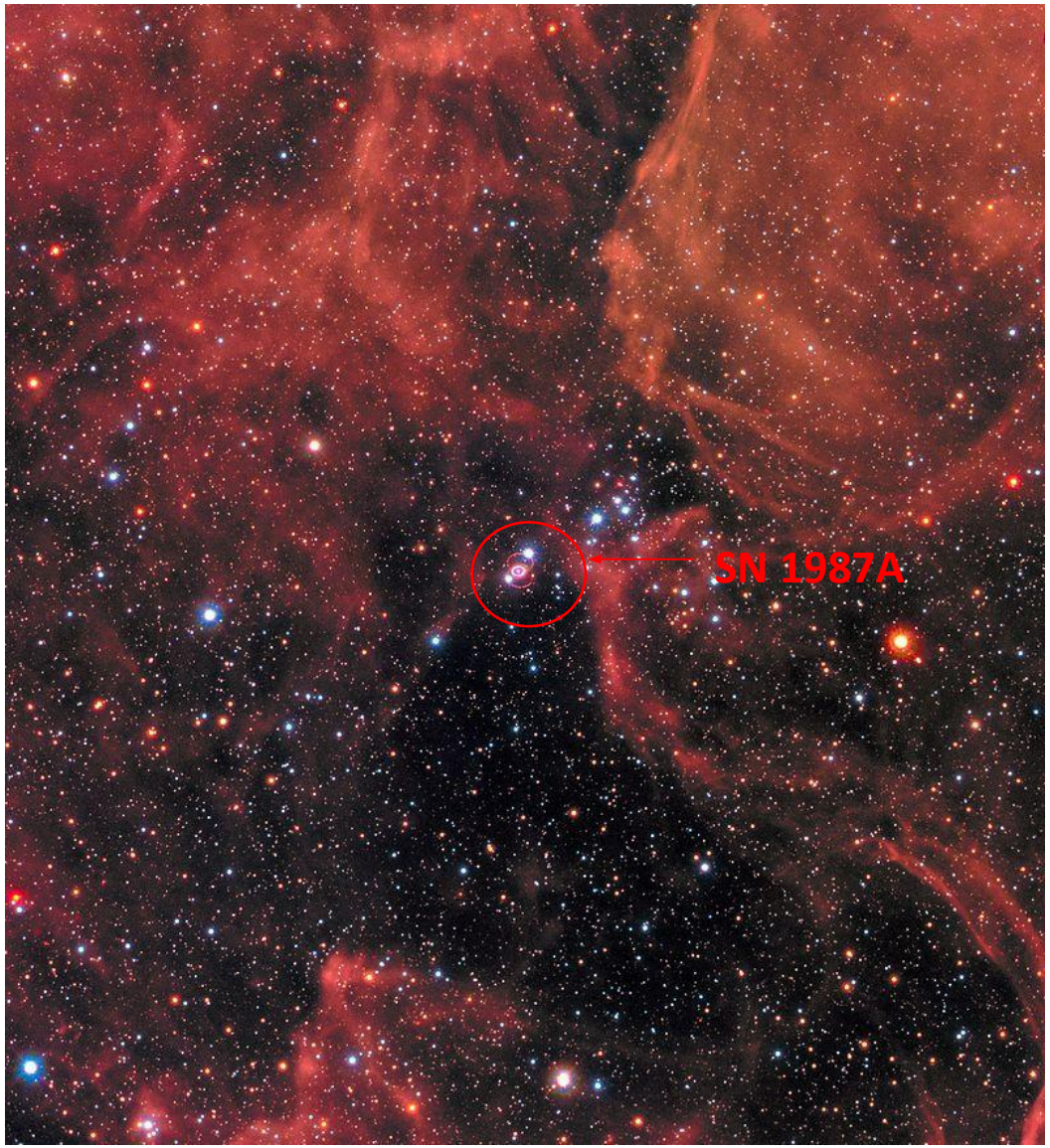

Hubble Space Telescope

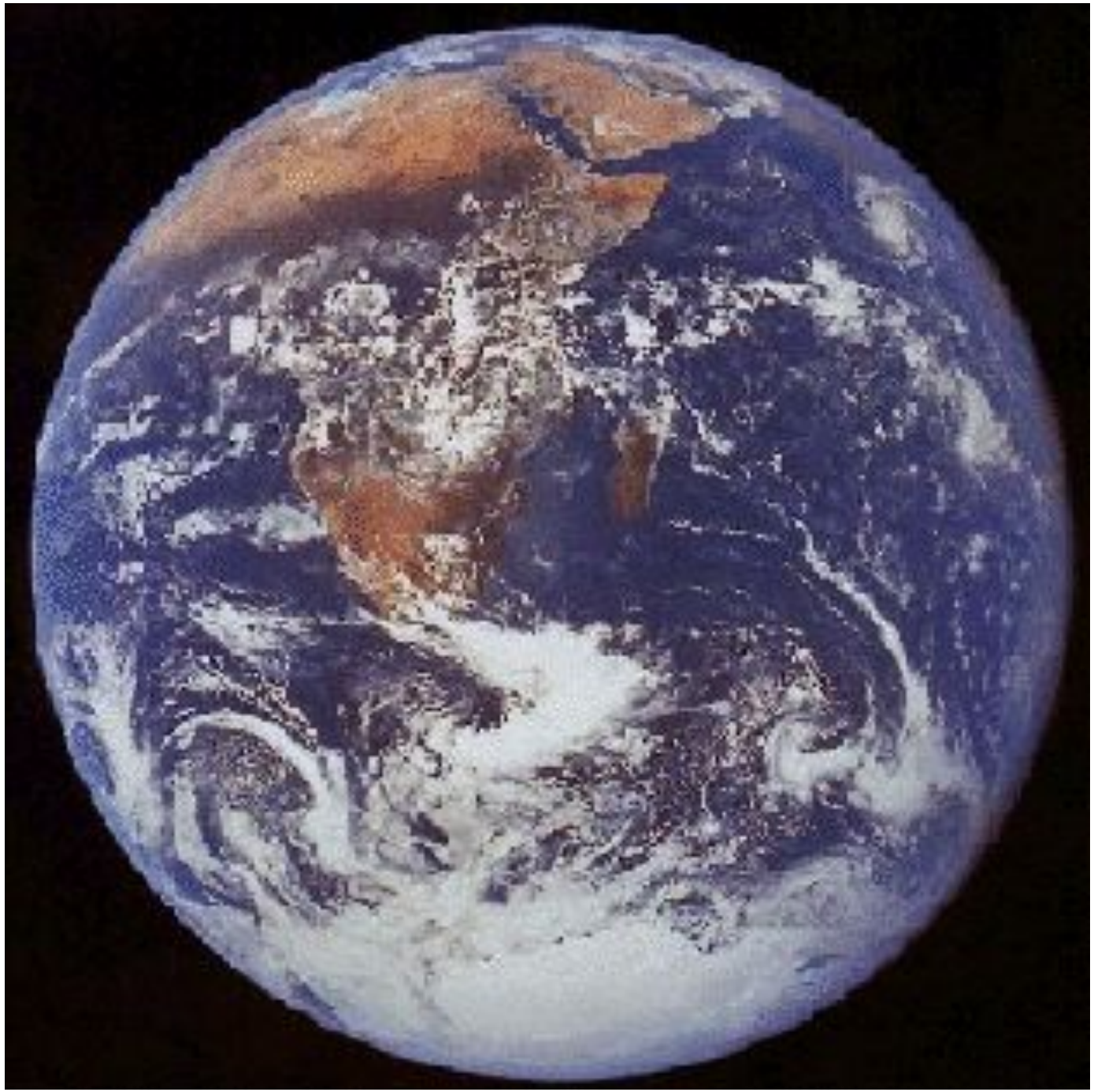

Питання

В якому році було отримано дане зображення?

В чому його унікальність?

Відповідь

Знімок отриманий за допомогою апарату Аполон-17 у 1972 році. Це перший знімок планети Земля, на якому видно її південний полюс

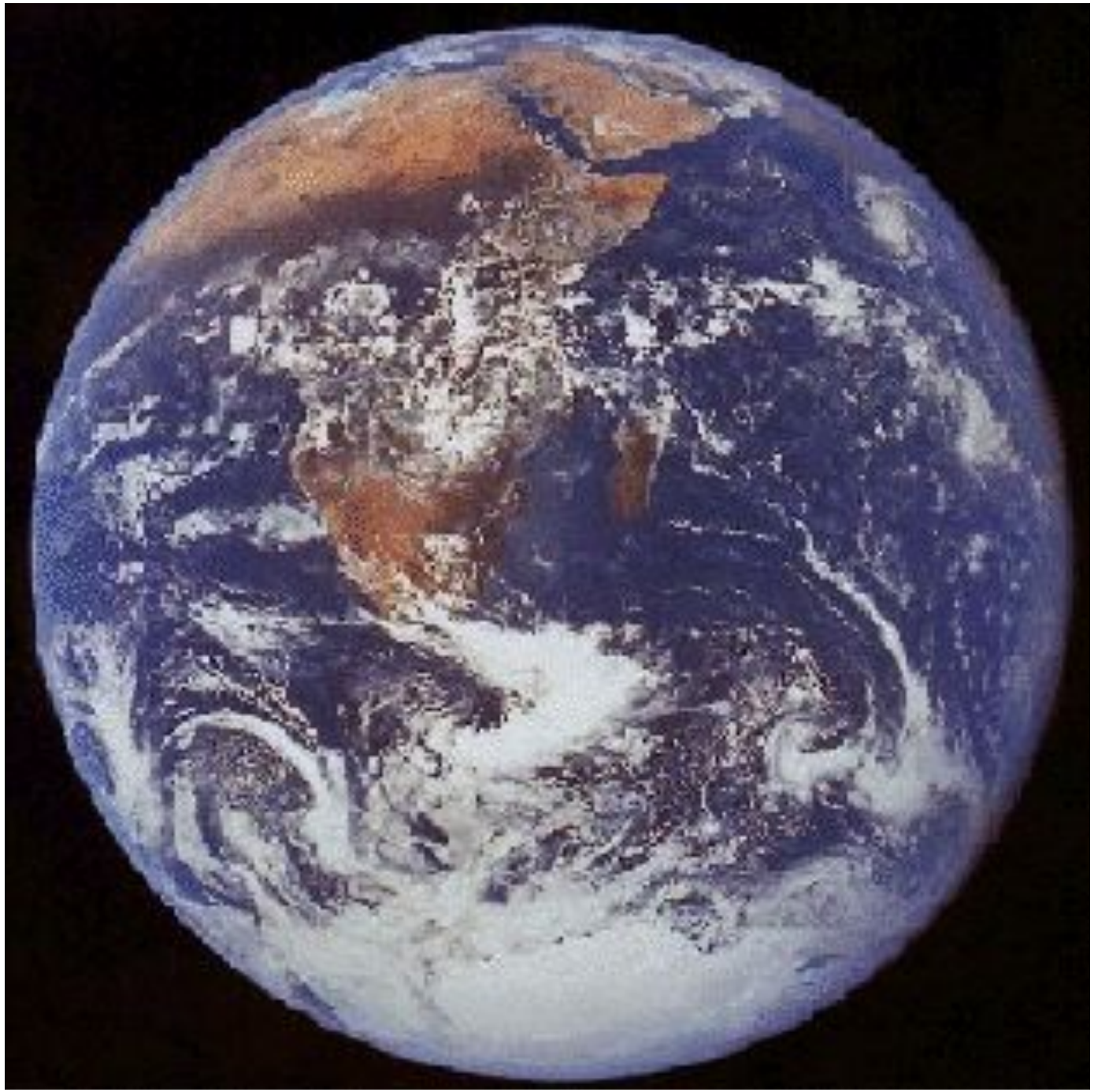

Питання

Що більше за лінійними розмірами: Земля чи ВЧП?

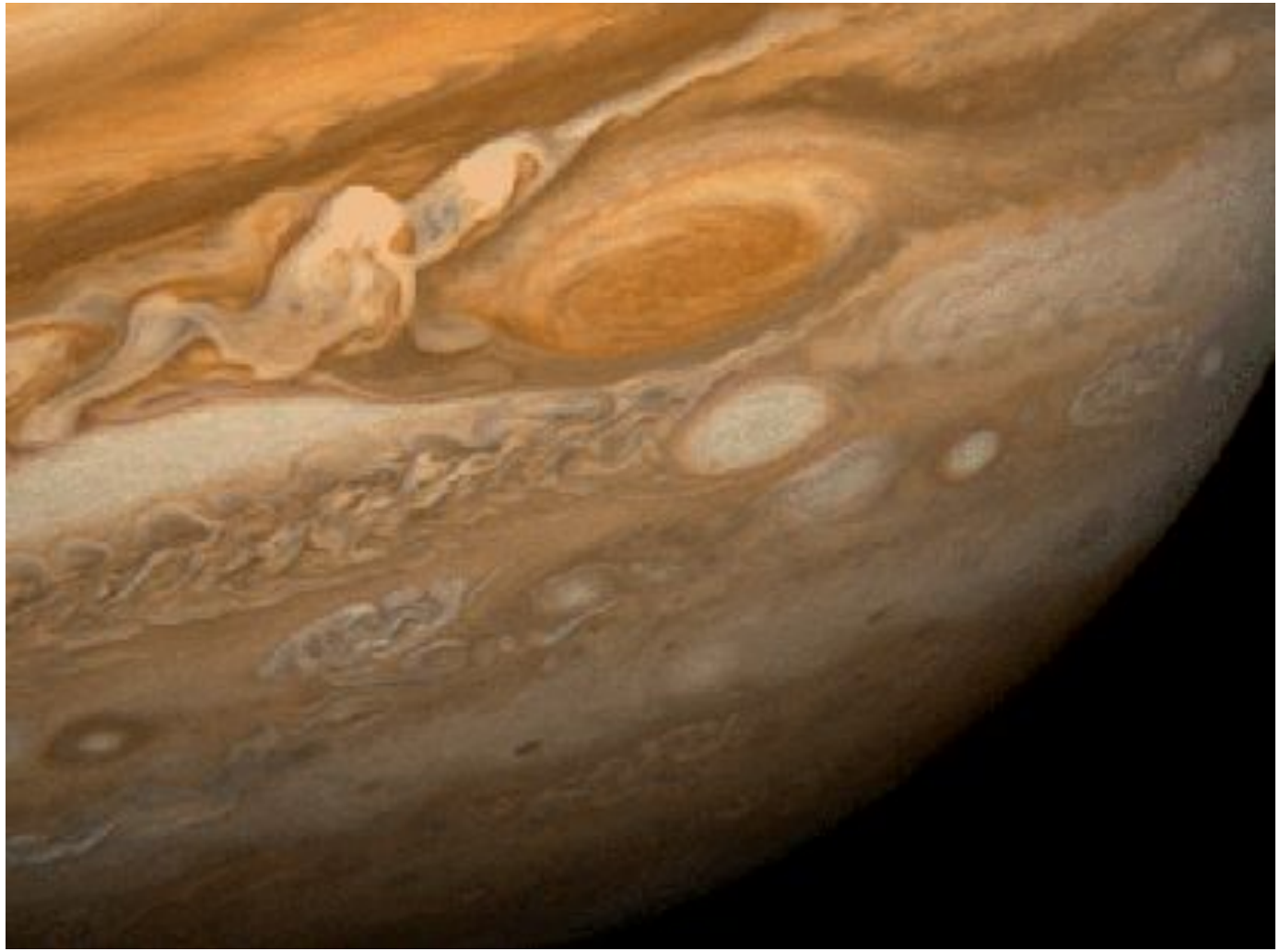

Відповідь

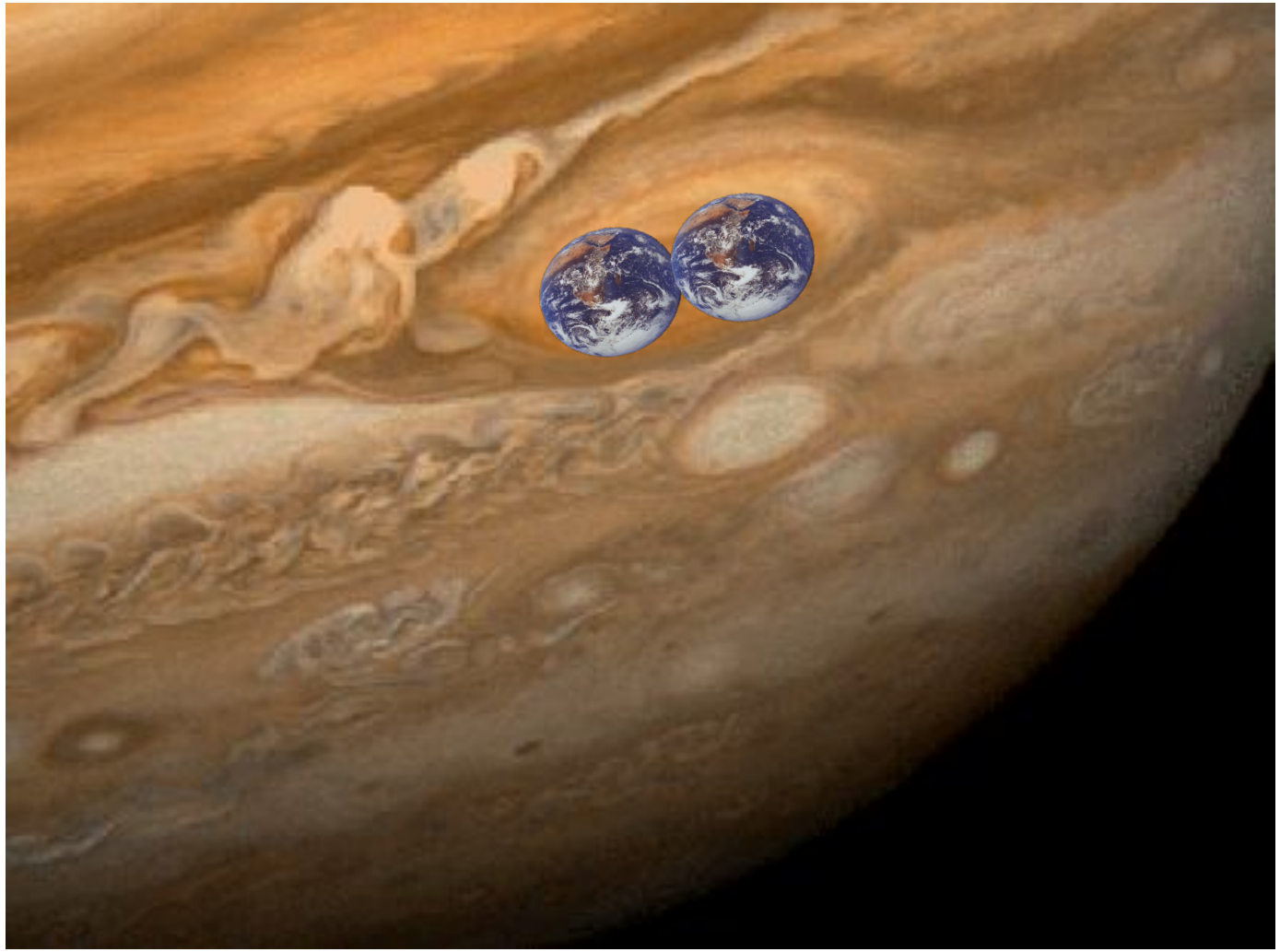

ВЧП 24—40 тис. км в довжину і 12—14 тис. км завширшки.

Радіус Землі близько 6 тис. км

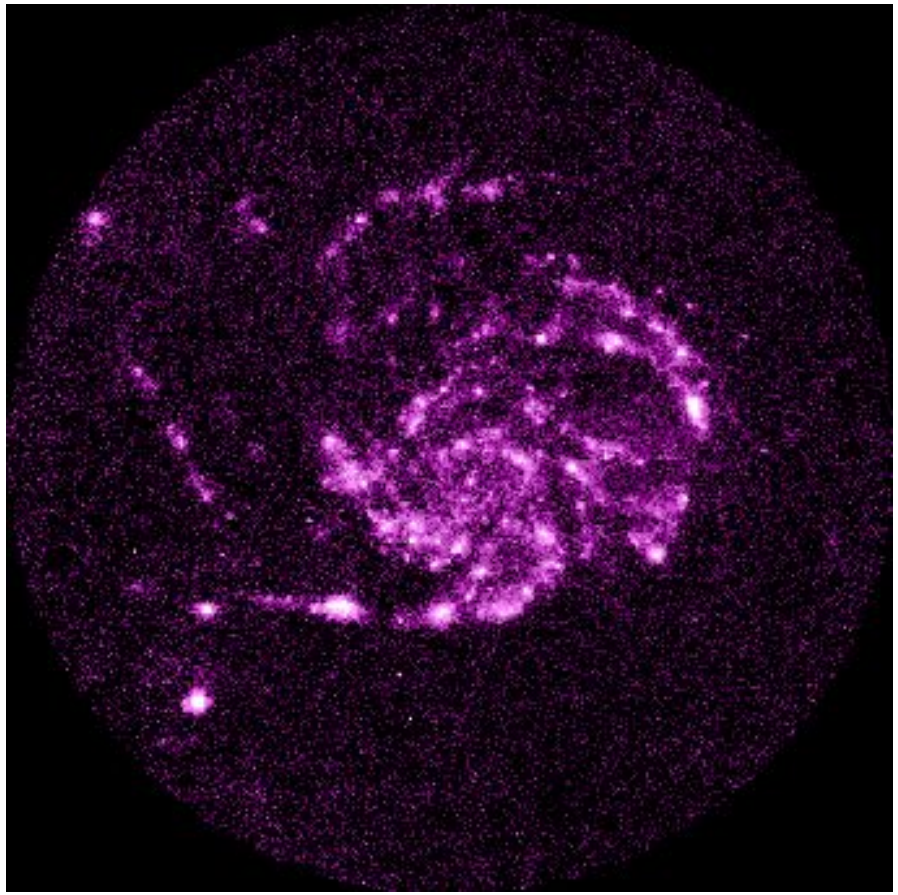

Питання

Вам дано зображення галактики M101 в УФ.

Що в галактиках випромінює в ультрафіолеті?

Відповідь

Газові хмари, всередині яких знаходяться масивні зорі, що випромінюють більшість світла в УФ

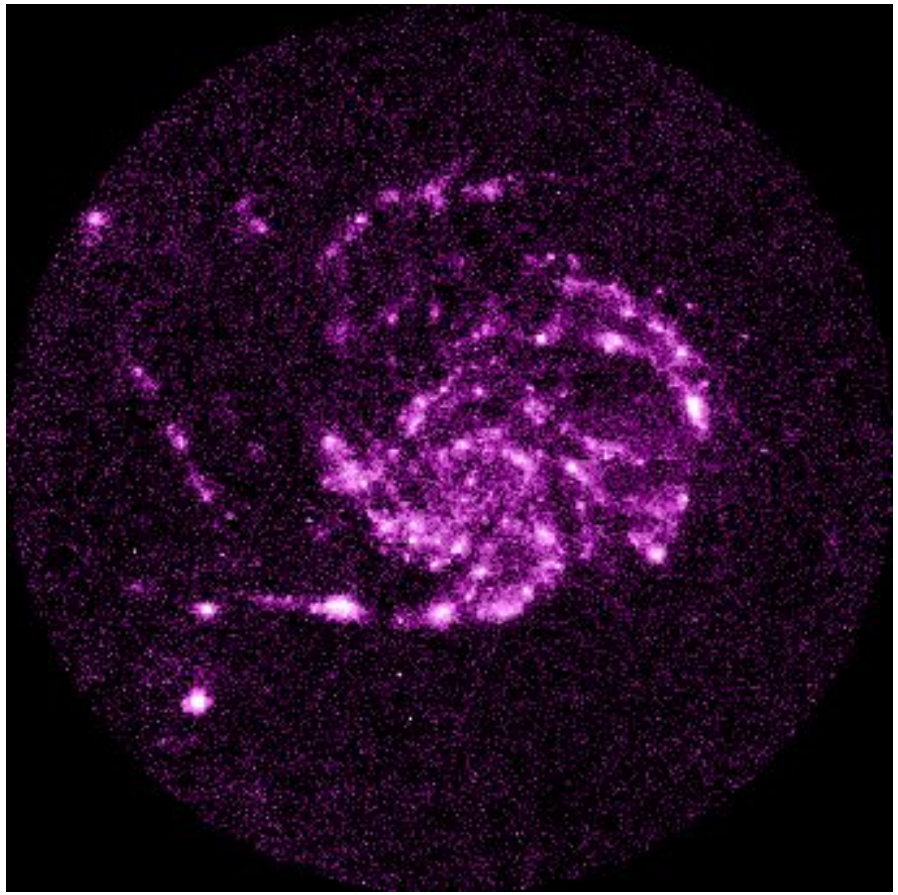

Питання

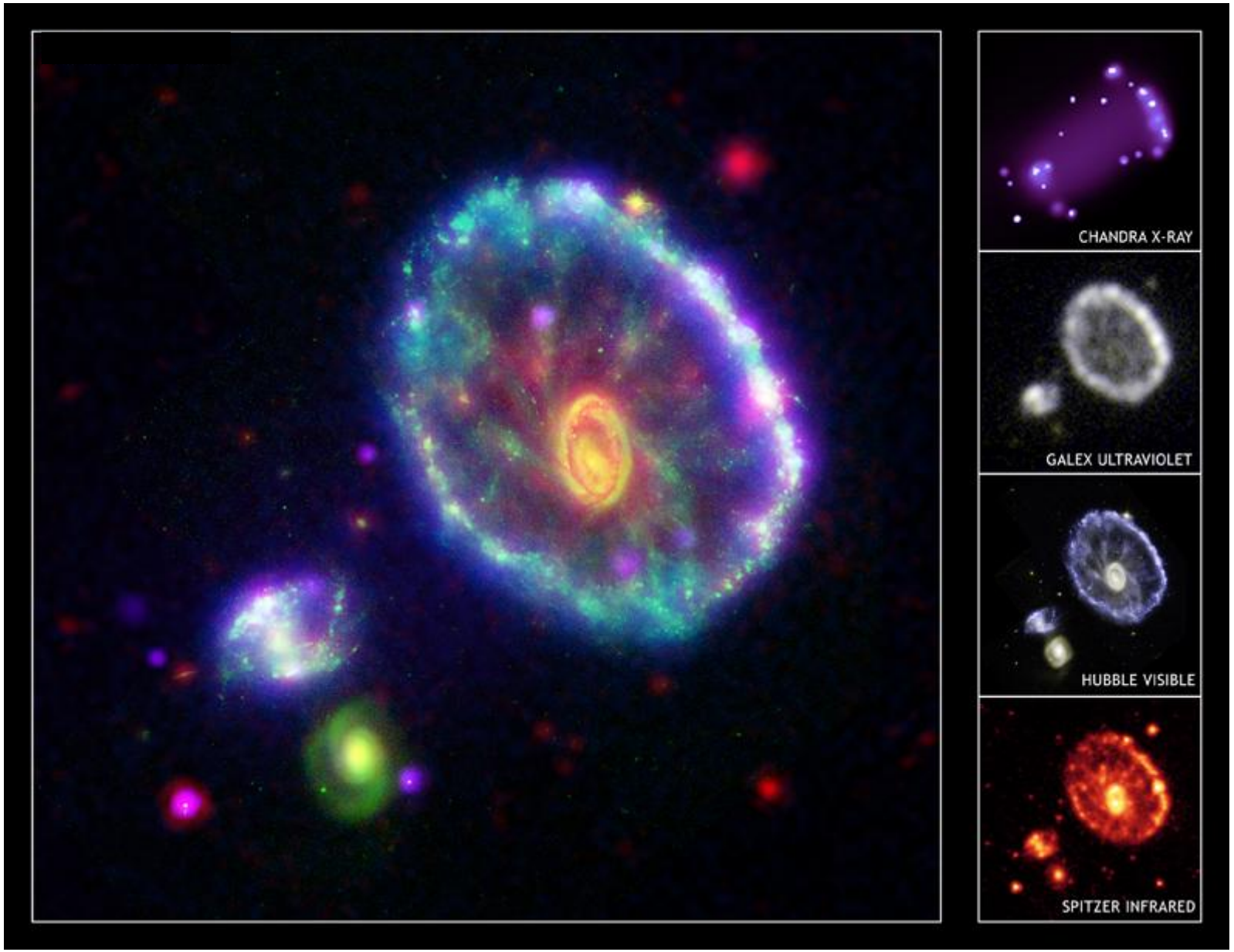

Як називається ця галактика?

Відповідь

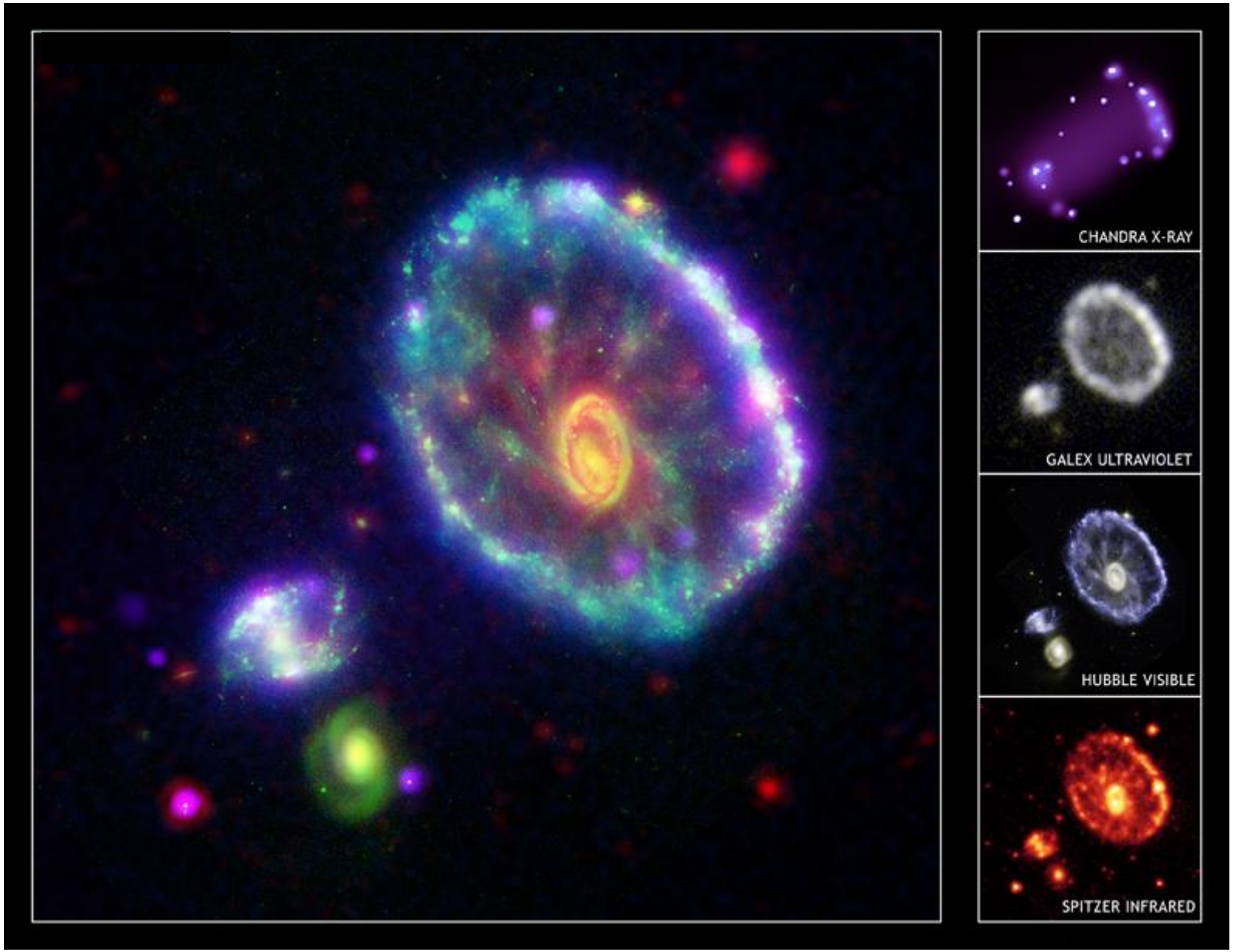

Колесо від Воза, сузір’я Скульптора

Питання

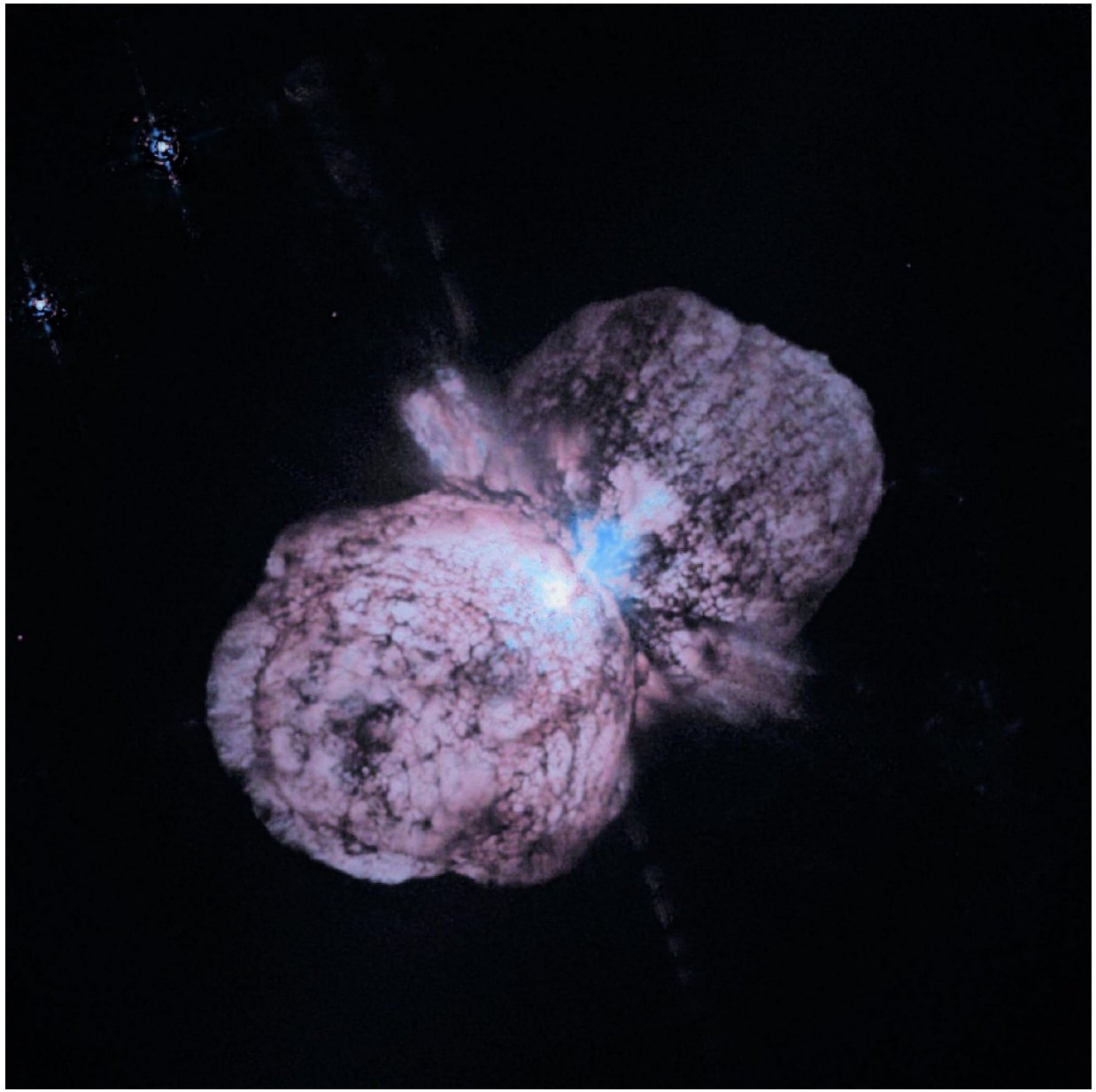

Що зображено на фотографії?

Відповідь

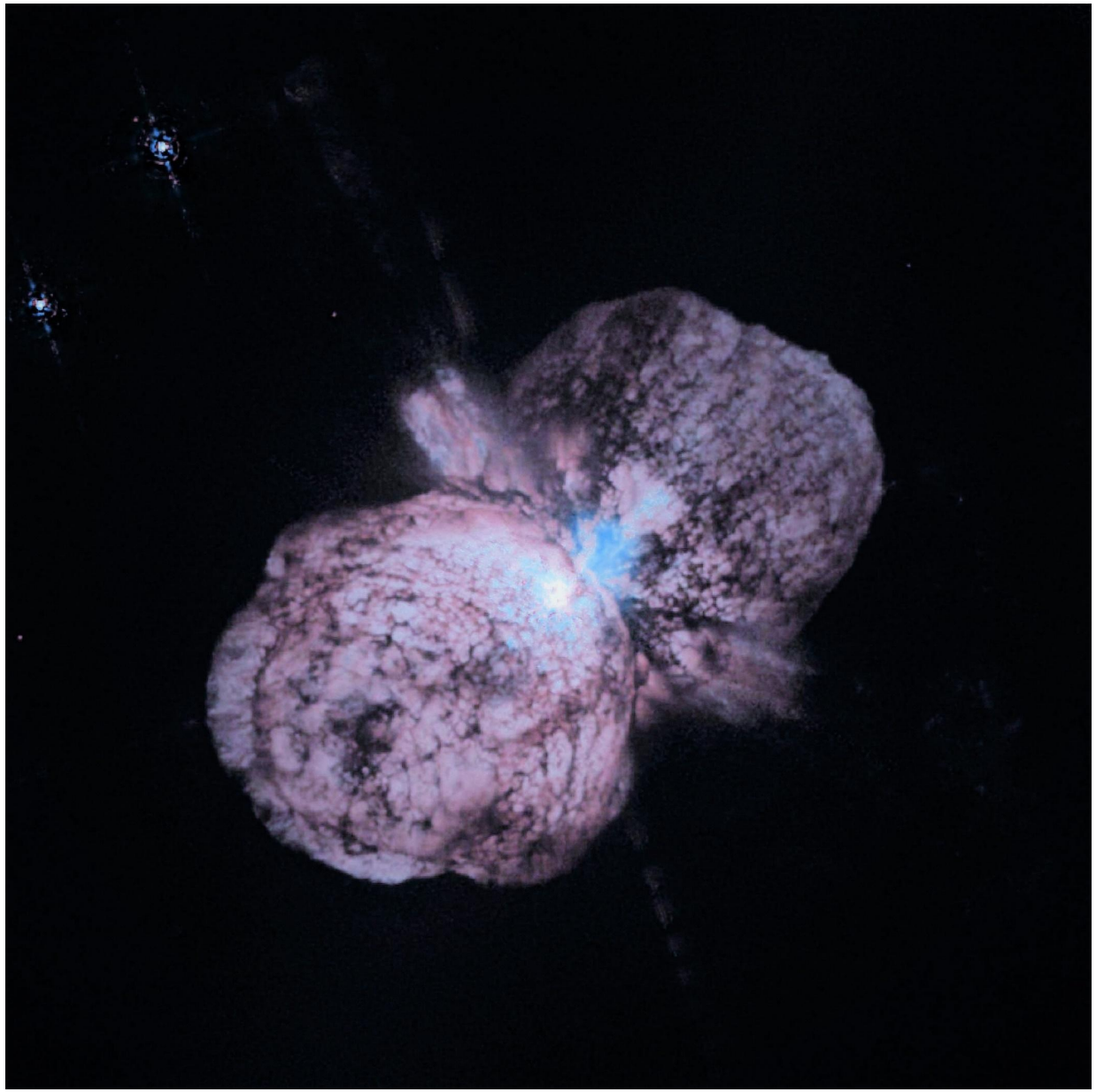

η Кіля, туманність Гомункул

Маса компонент η Кіля близько 150-250 мас Сонця (теоретична границя) та 30-80 мас Сонця

Питання

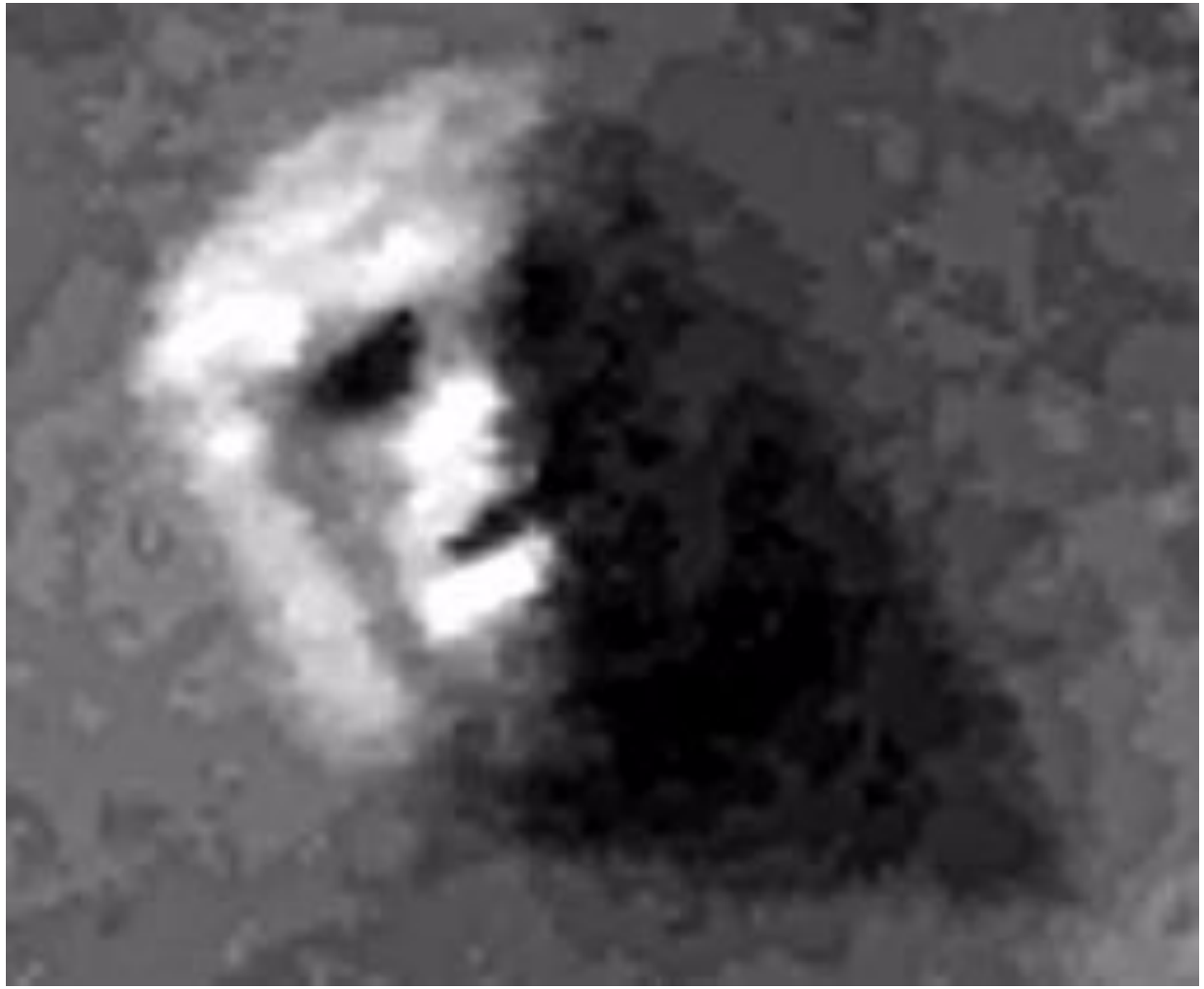

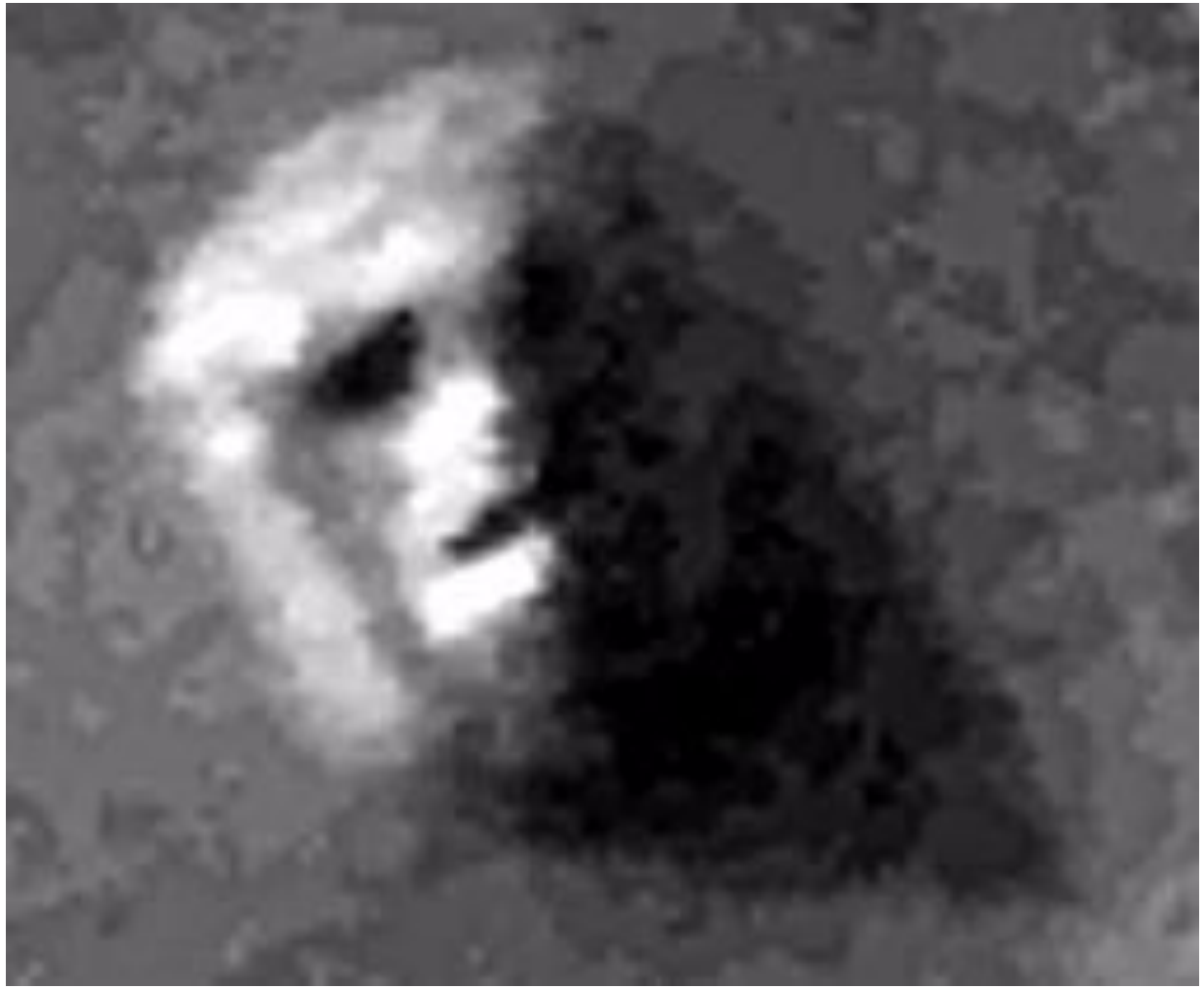

На якому з об’єктів Сонячної системи можна побачити «обличчя»?

Відповідь

На Марсі

Питання

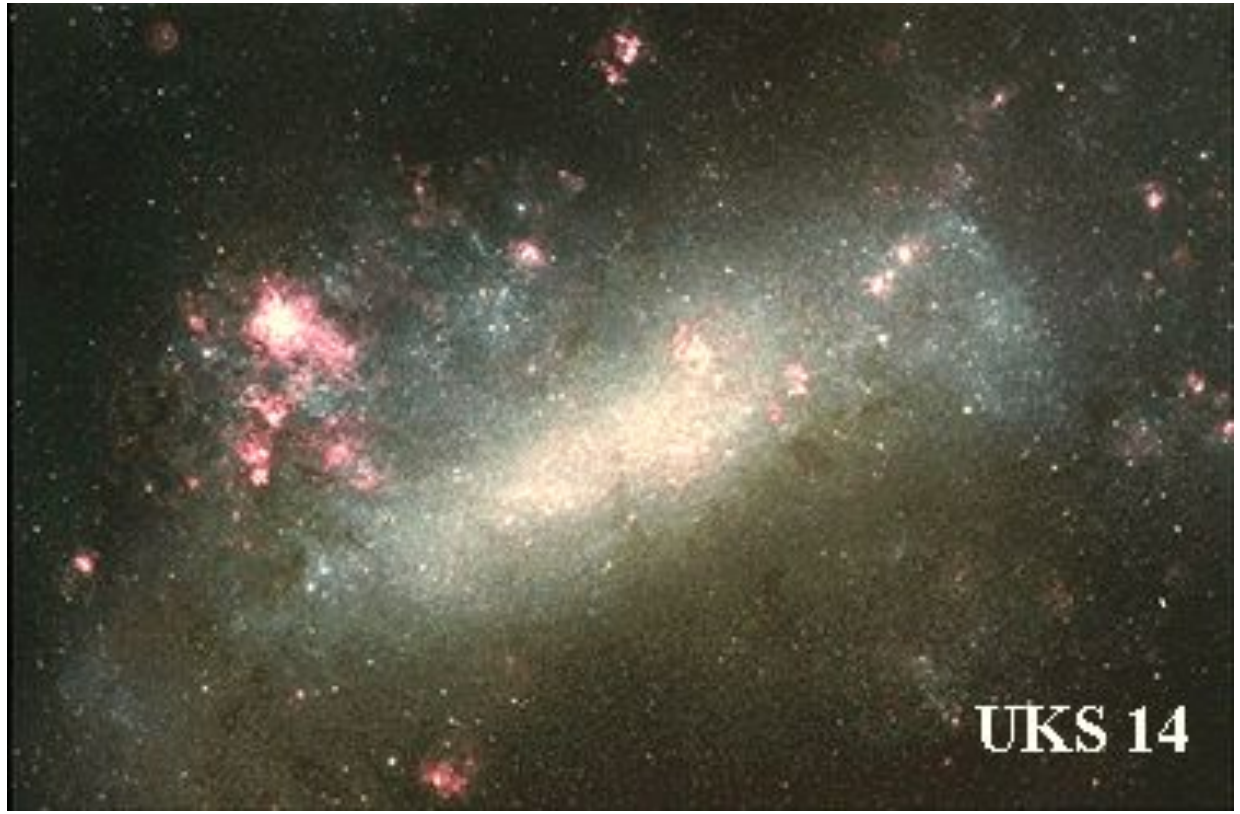

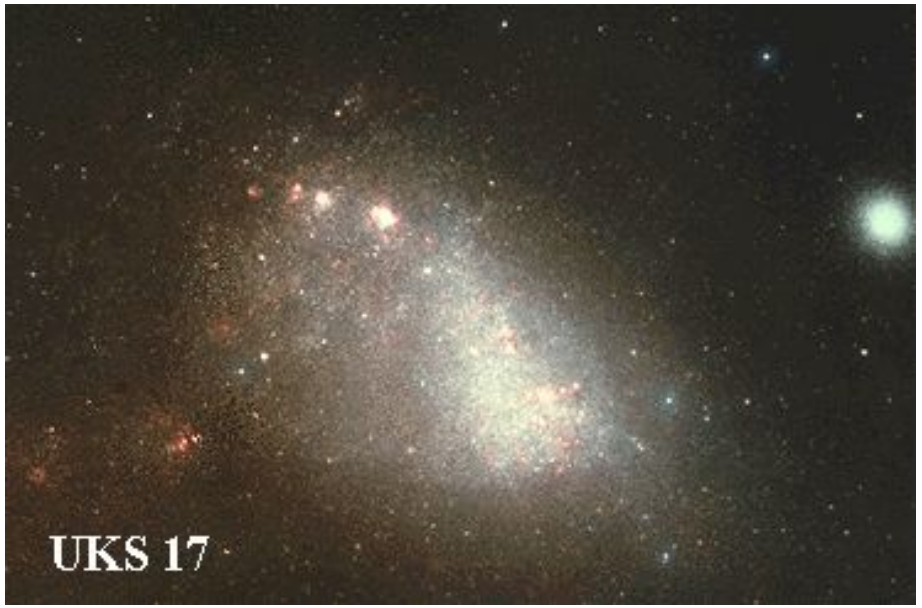

Що зображено на фотографії?

Відповідь

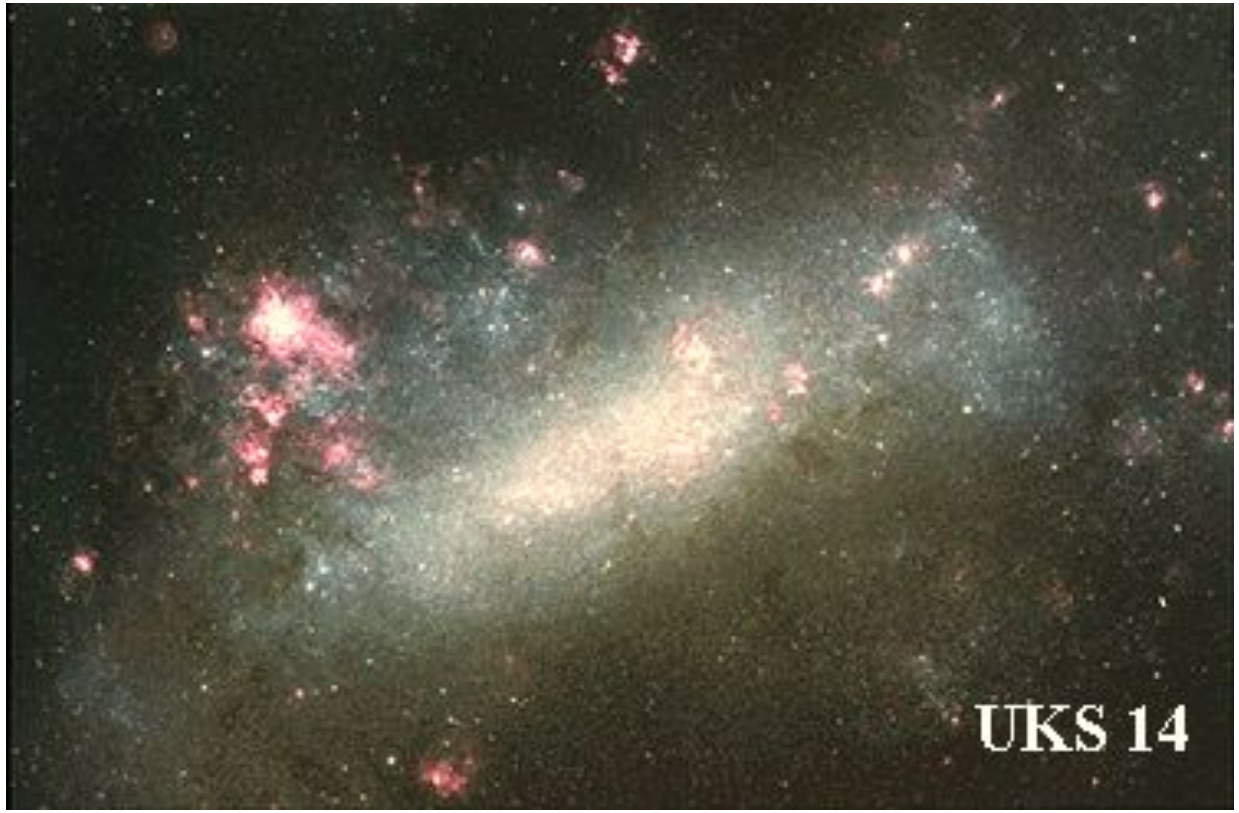

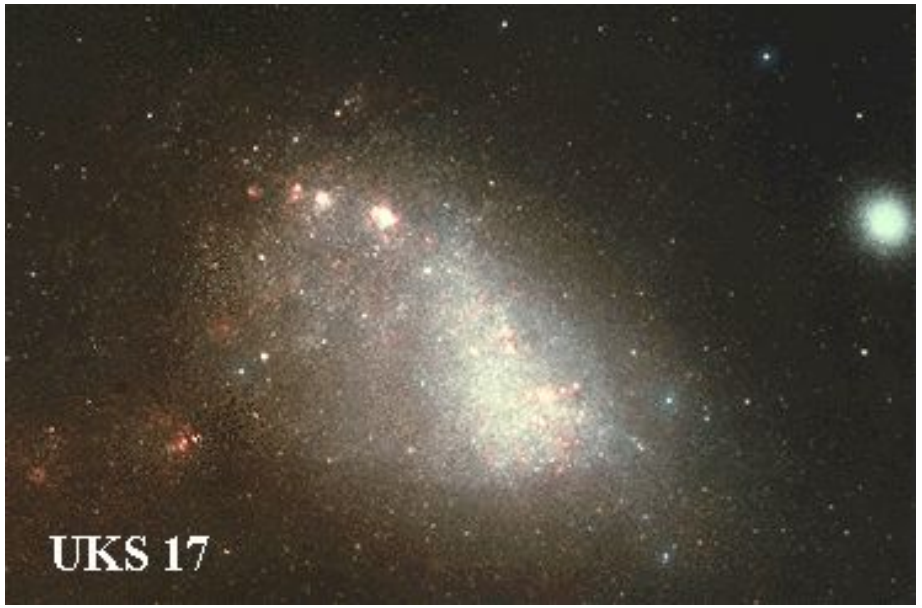

Велика Магеланова Хмара(зліва)та Мала Магеланова хмара (справа)

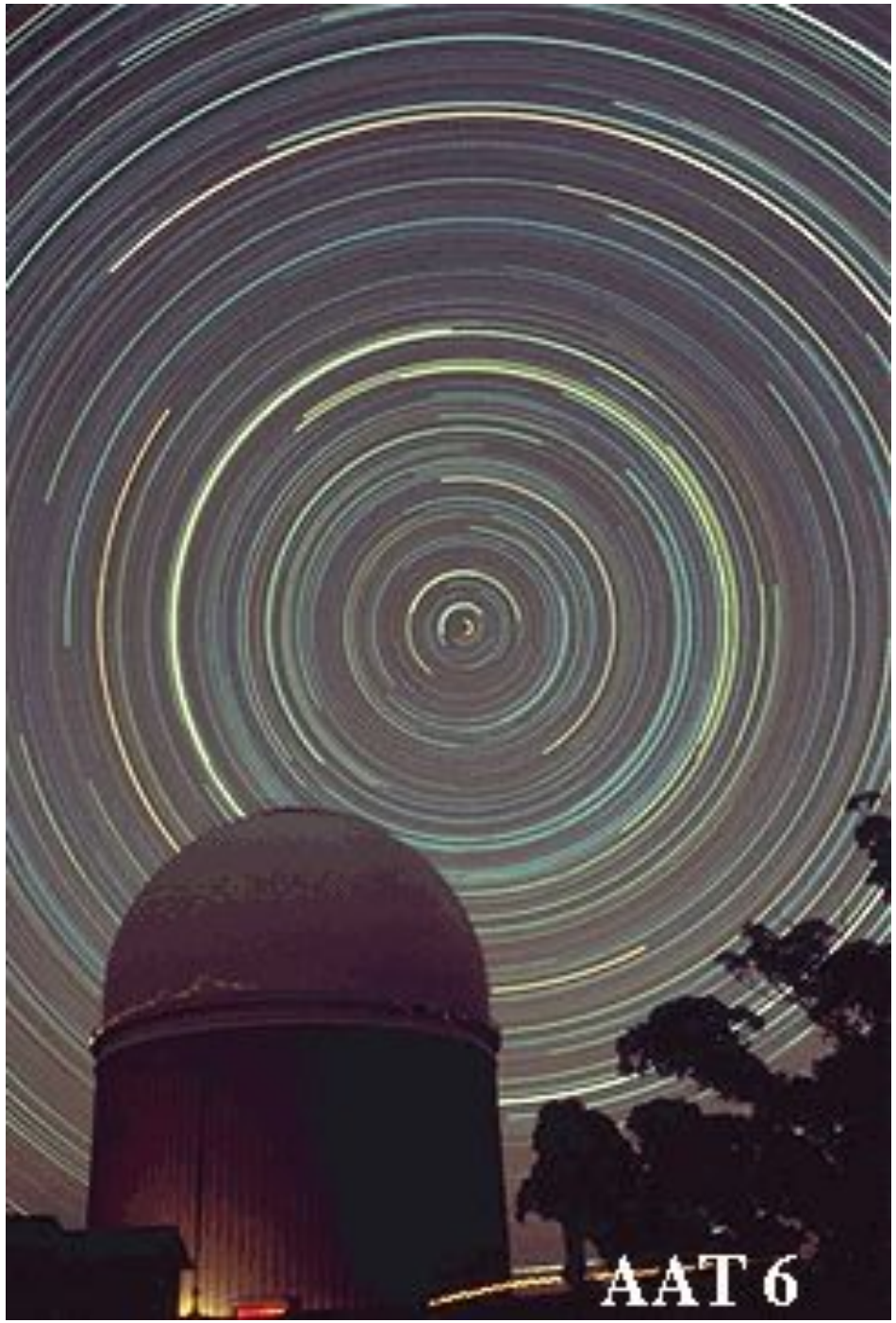

Питання

Оцініть час, потрібний для отримання такого знімку.

В яку сторону здійснюється обертання сфери на знімку?

Відповідь

Близько 9.3 годин. Вліво (південний полюс)

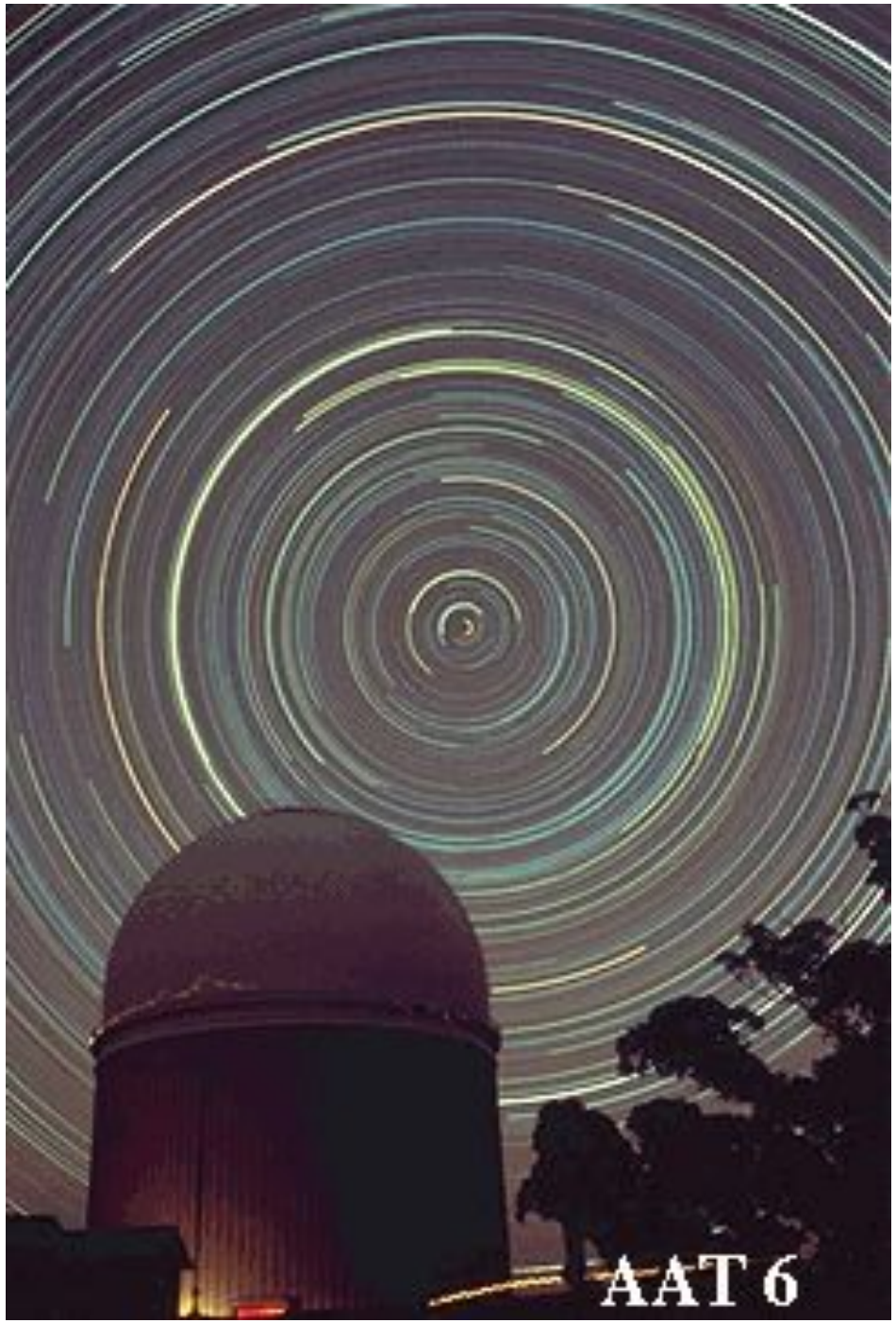

Питання

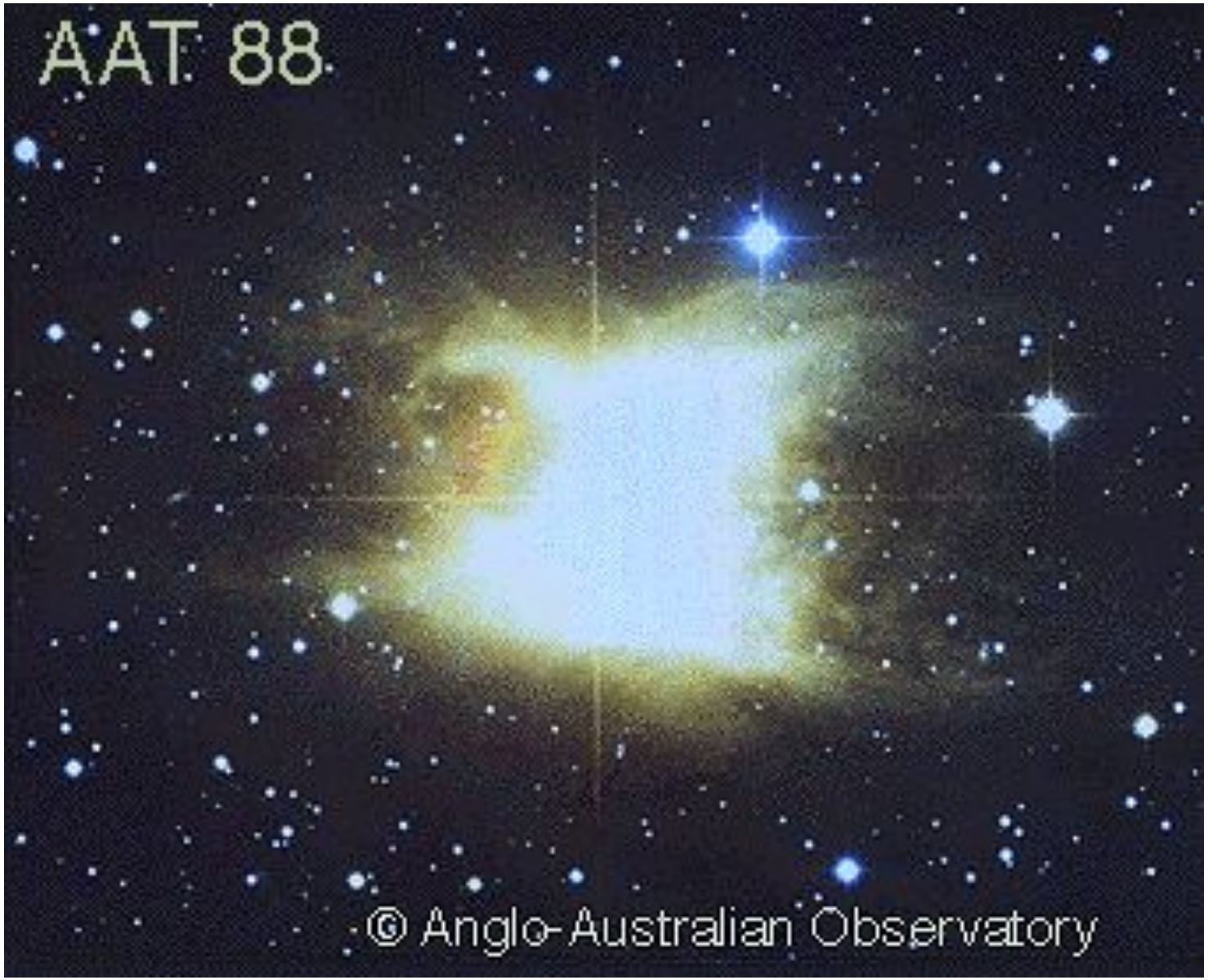

Як називається об’єкт на фотографії?

Відповідь

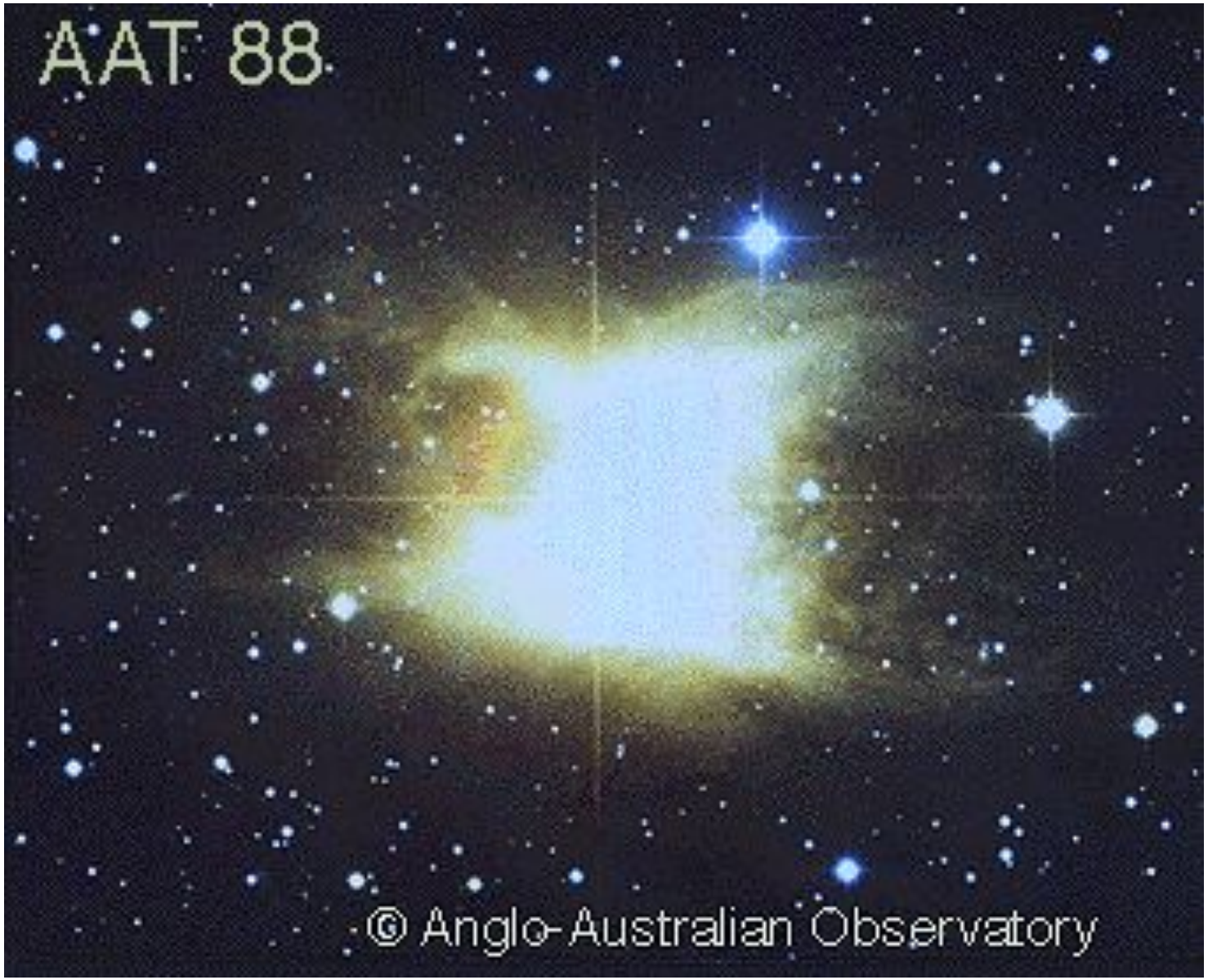

Туманність «пивна кружка»

Питання

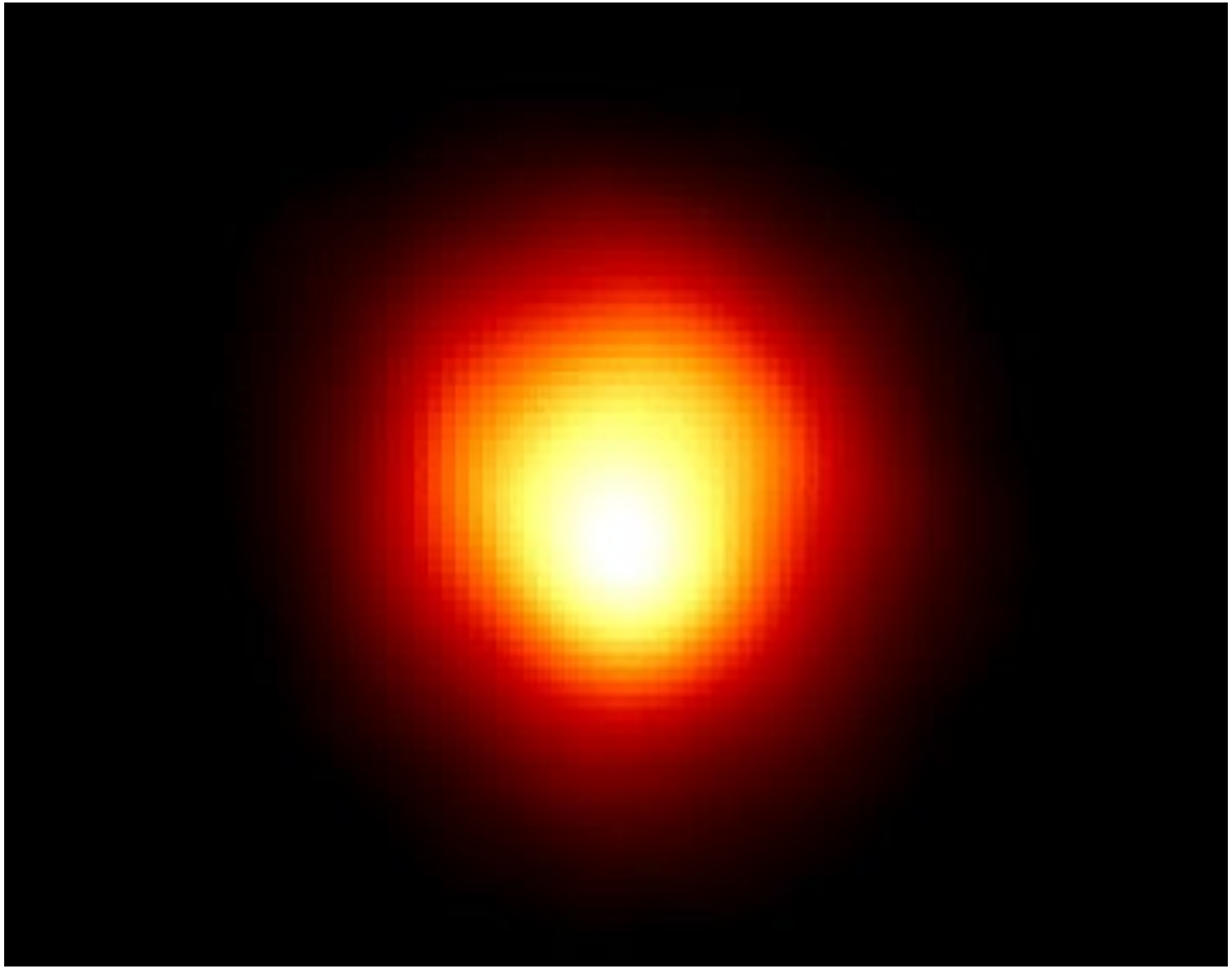

Як називається об’єкт на фотографії?

Відповідь

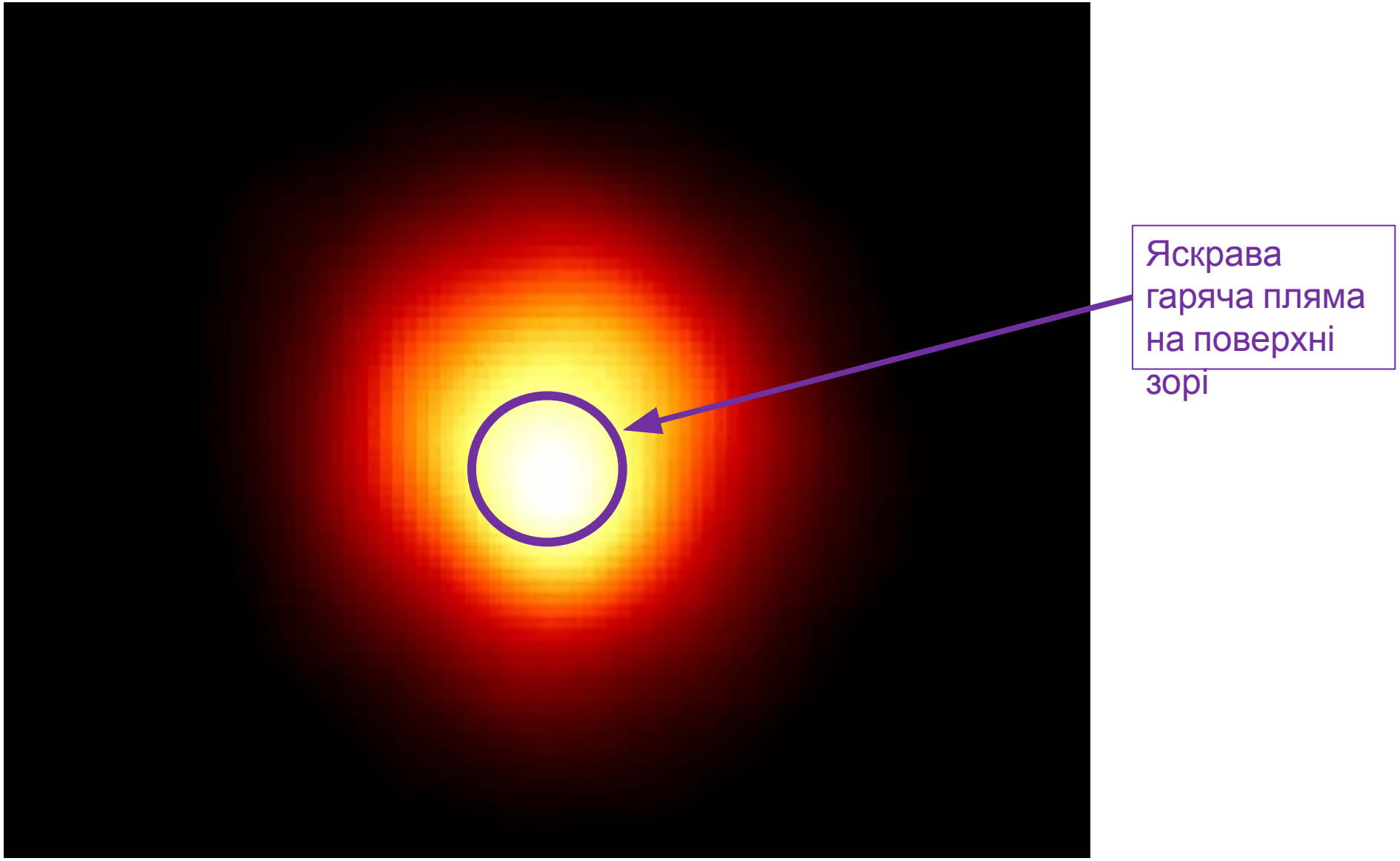

Пряме зображення зорі Бетельгейзе

Питання

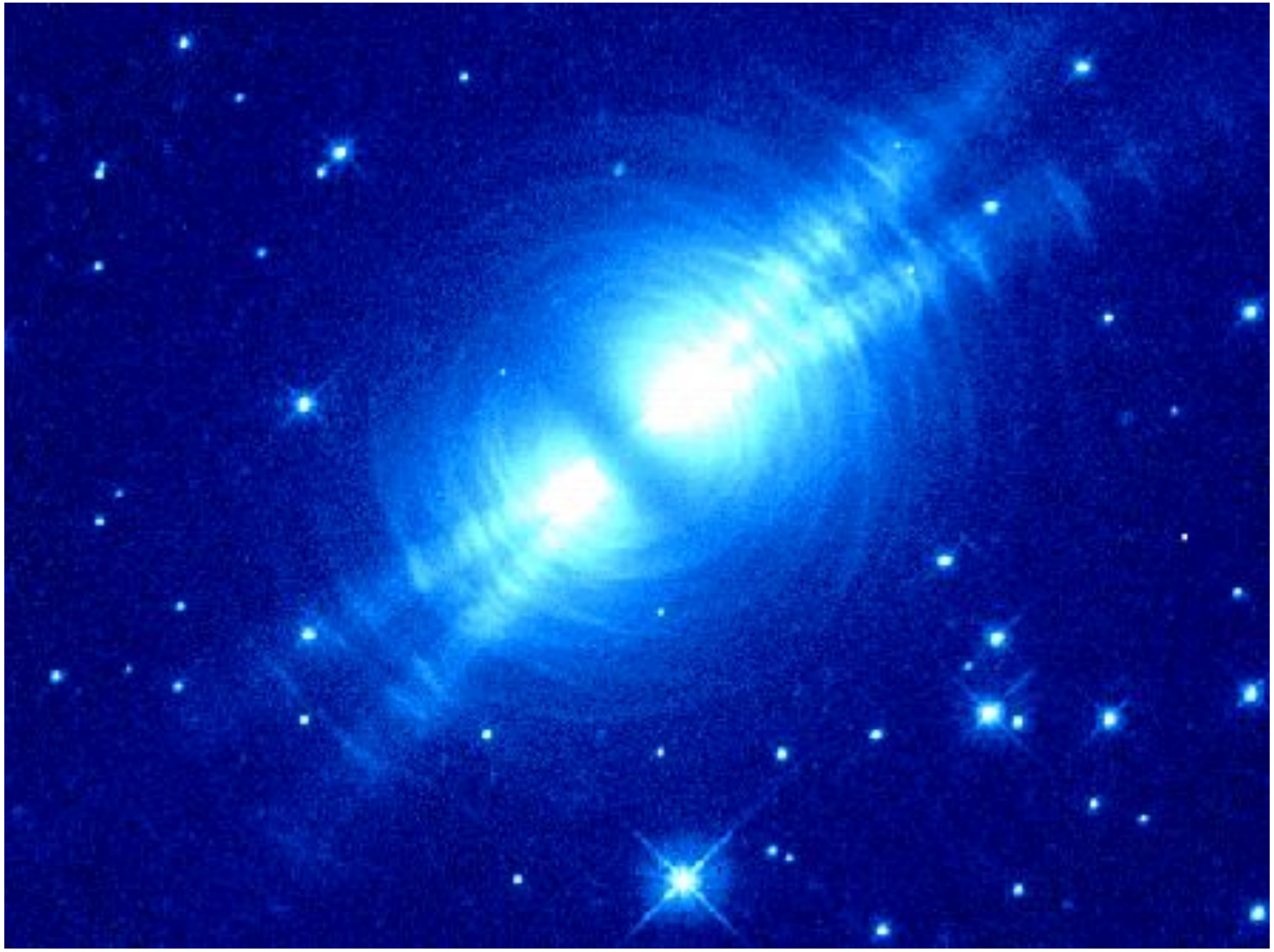

Як називається об’єкт на фотографії?

Відповідь

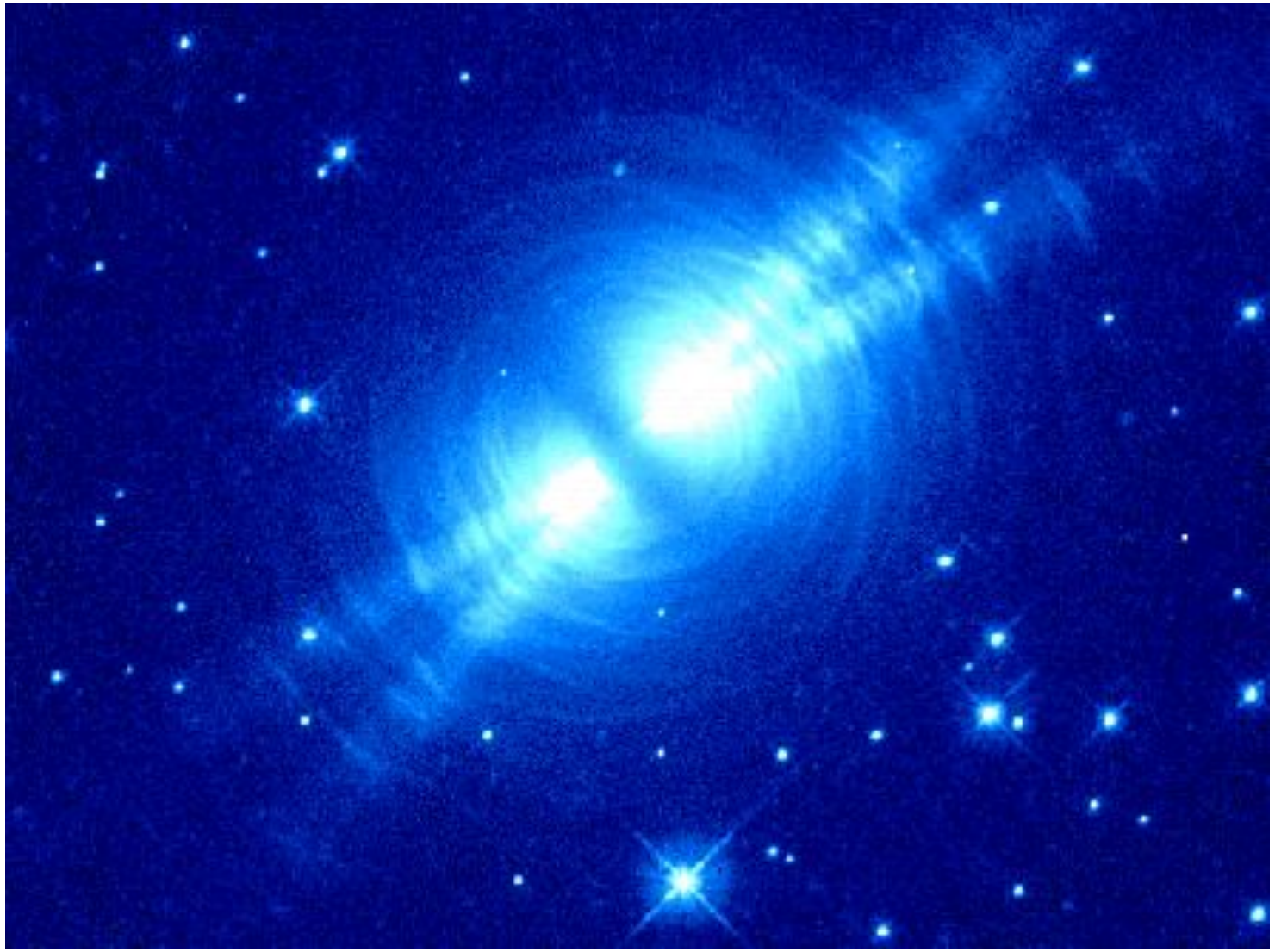

Туманність «Яйце»

Это стареющая звезда, которая достигла стадии планетарной туманности *(на расстоянии 3000 св.л.)*

Она окружена облаком расширяющегося газа и пыли и скрыта в плотном коконе пыли *(на фотографии: темная полоса поперек туманности)*. Кажется, что из звезды светит прожектор. Это свет звезды пробивается через более тонкие места кокона, а пылевые частицы расширяющегося облака рассеивают и отражают его, делая тем самым лучи видимыми

Питання

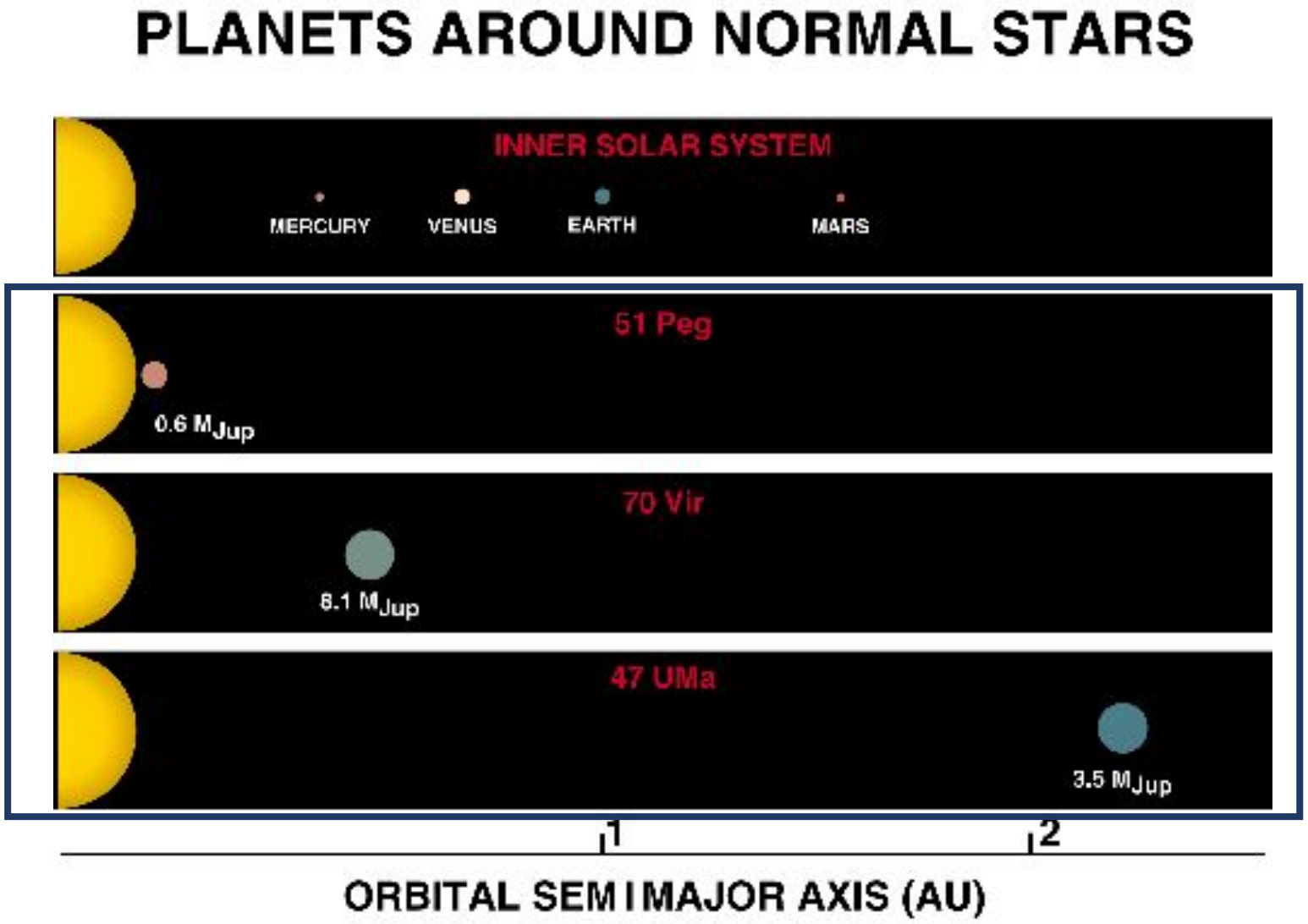

На скількох із зображених у синій рамці планетах може існувати вода у рідкому стані? (Зорі усіх систем є схожими на Сонце)

Відповідь

PLANETS AROUND NORMAL STARS

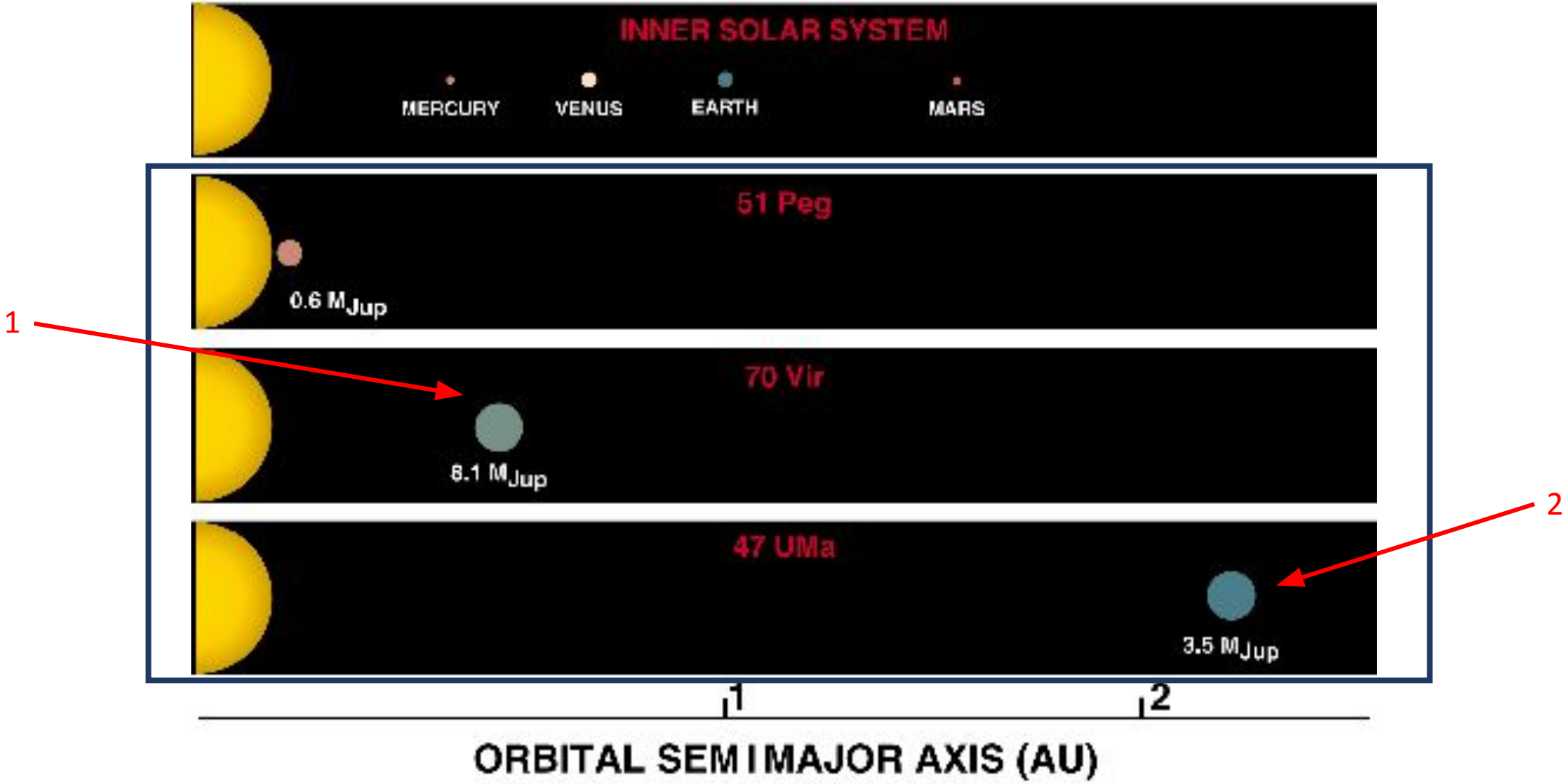

Питання

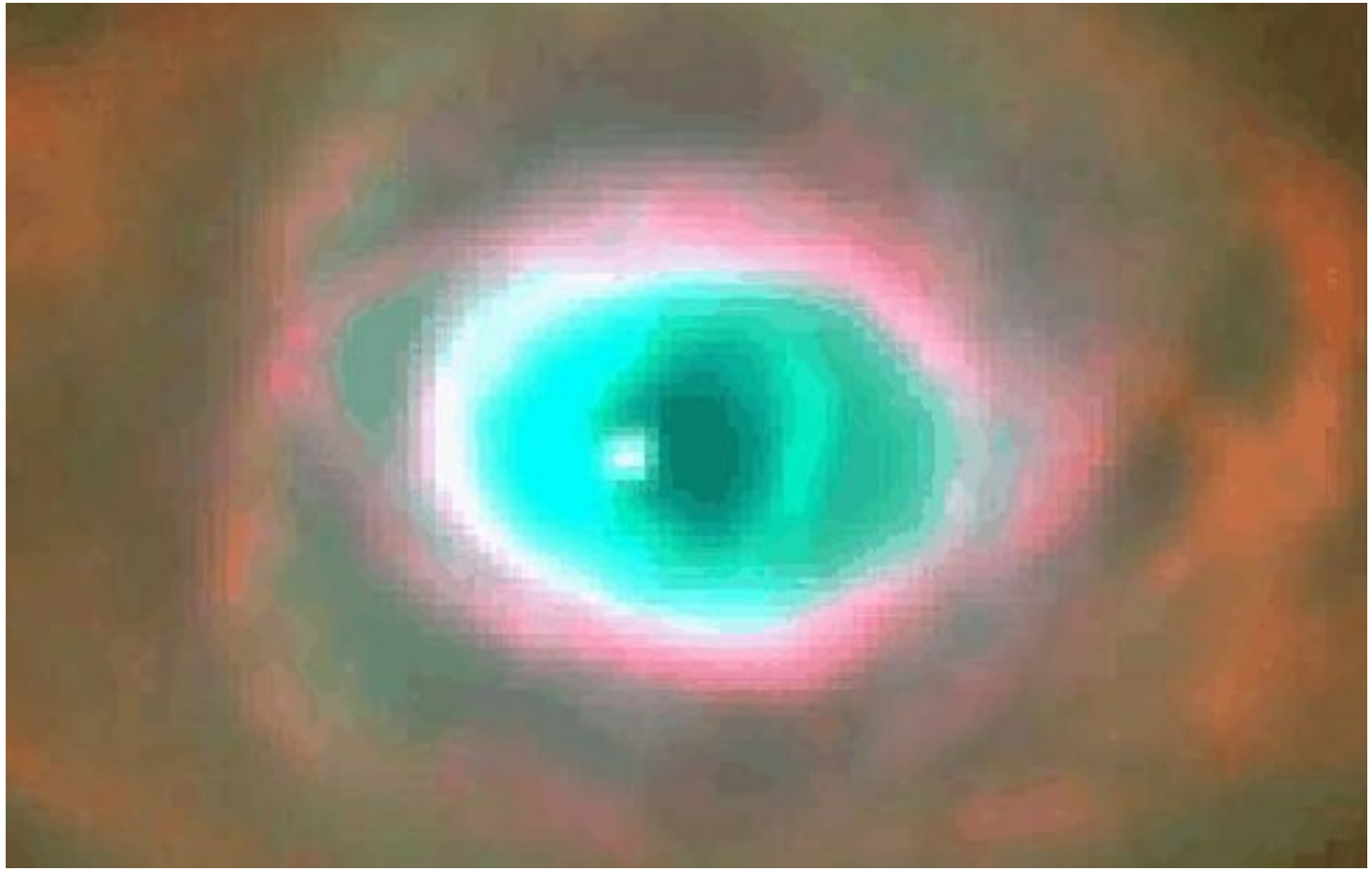

У центрі якого об’єкту можна розгледіти «око» з фотографії?

Відповідь

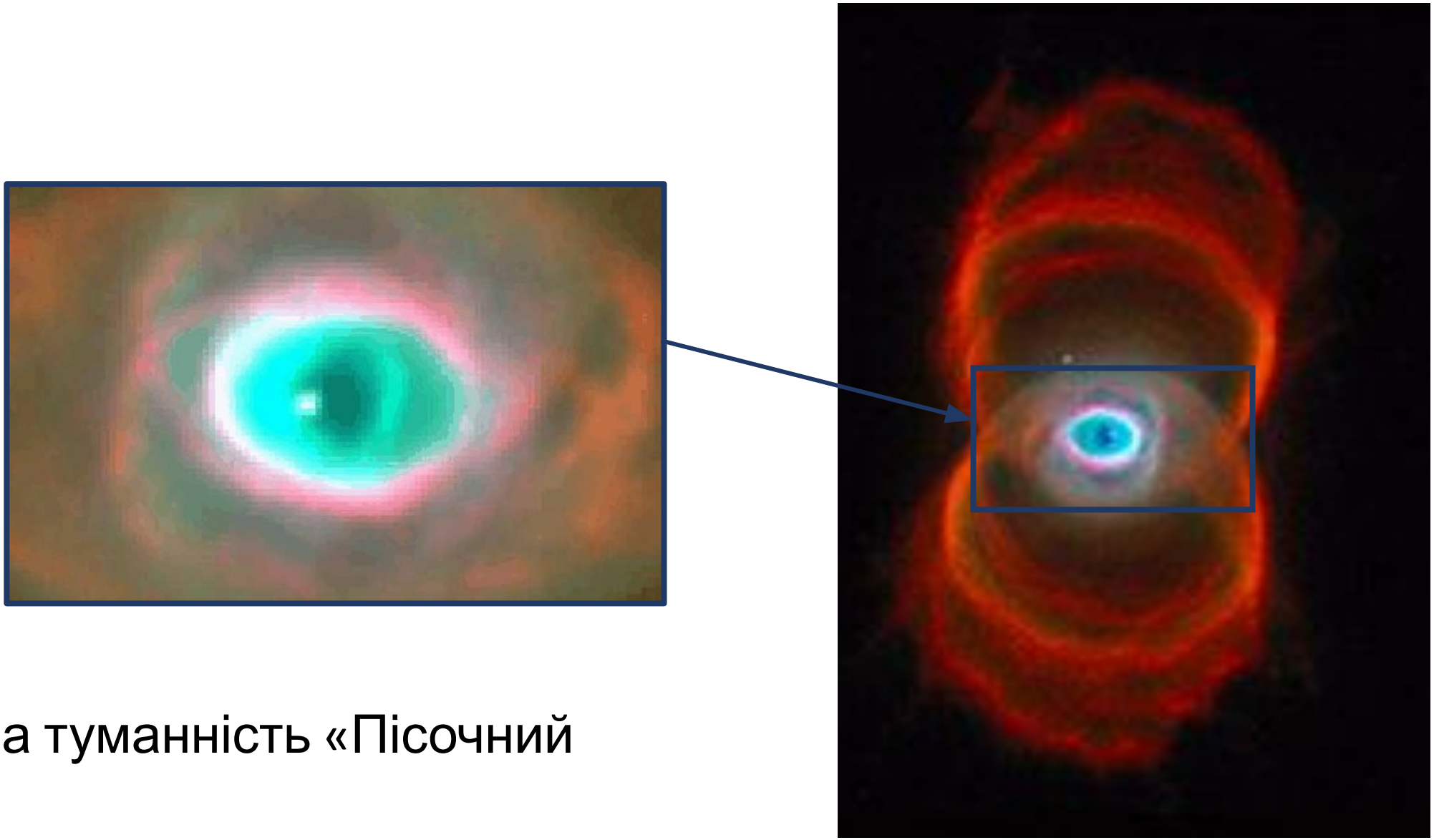

Планетарна туманність «Пісочний годинник»

Питання

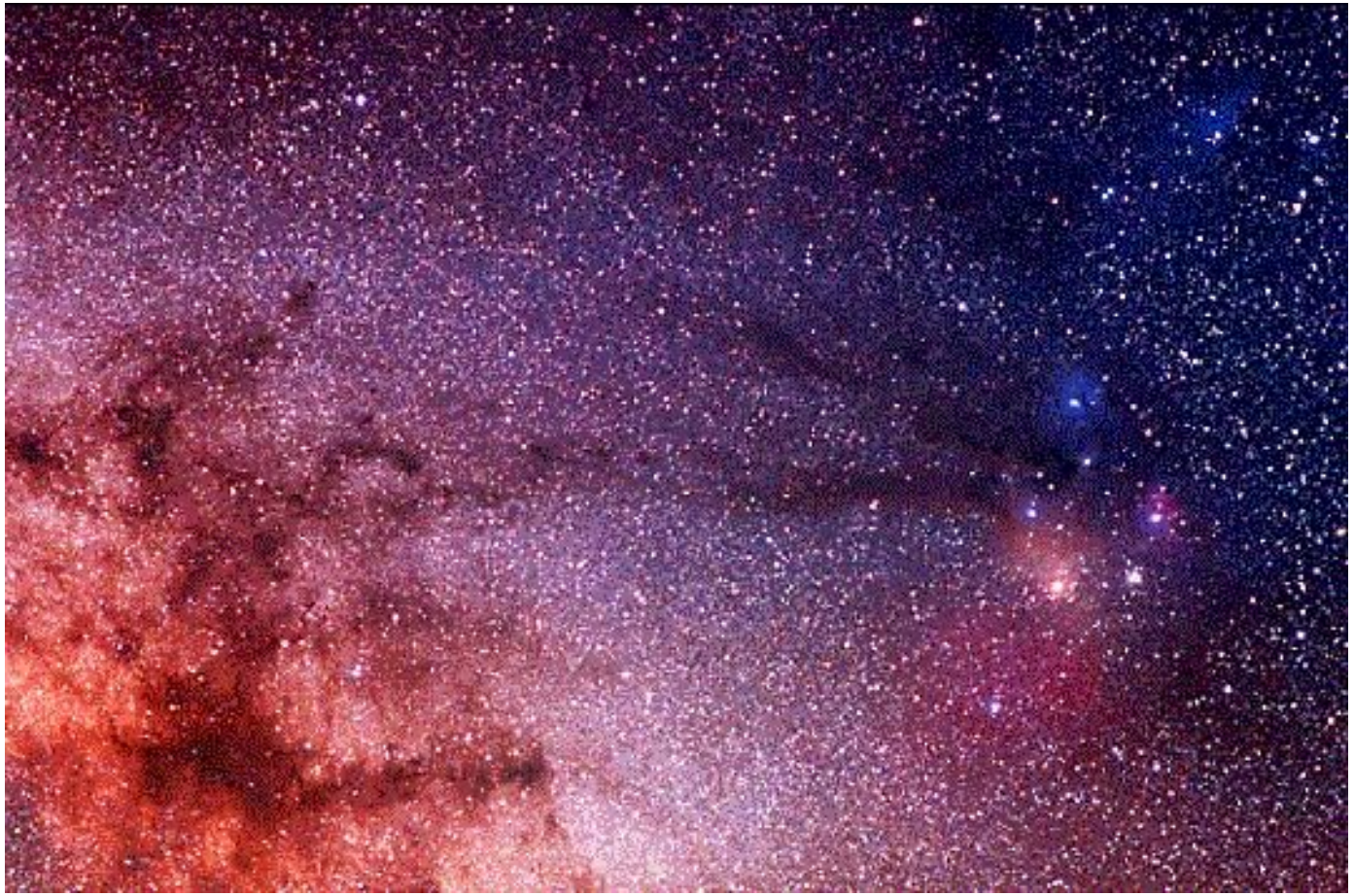

Як називається об’єкт, зображений на фото?

Відповідь

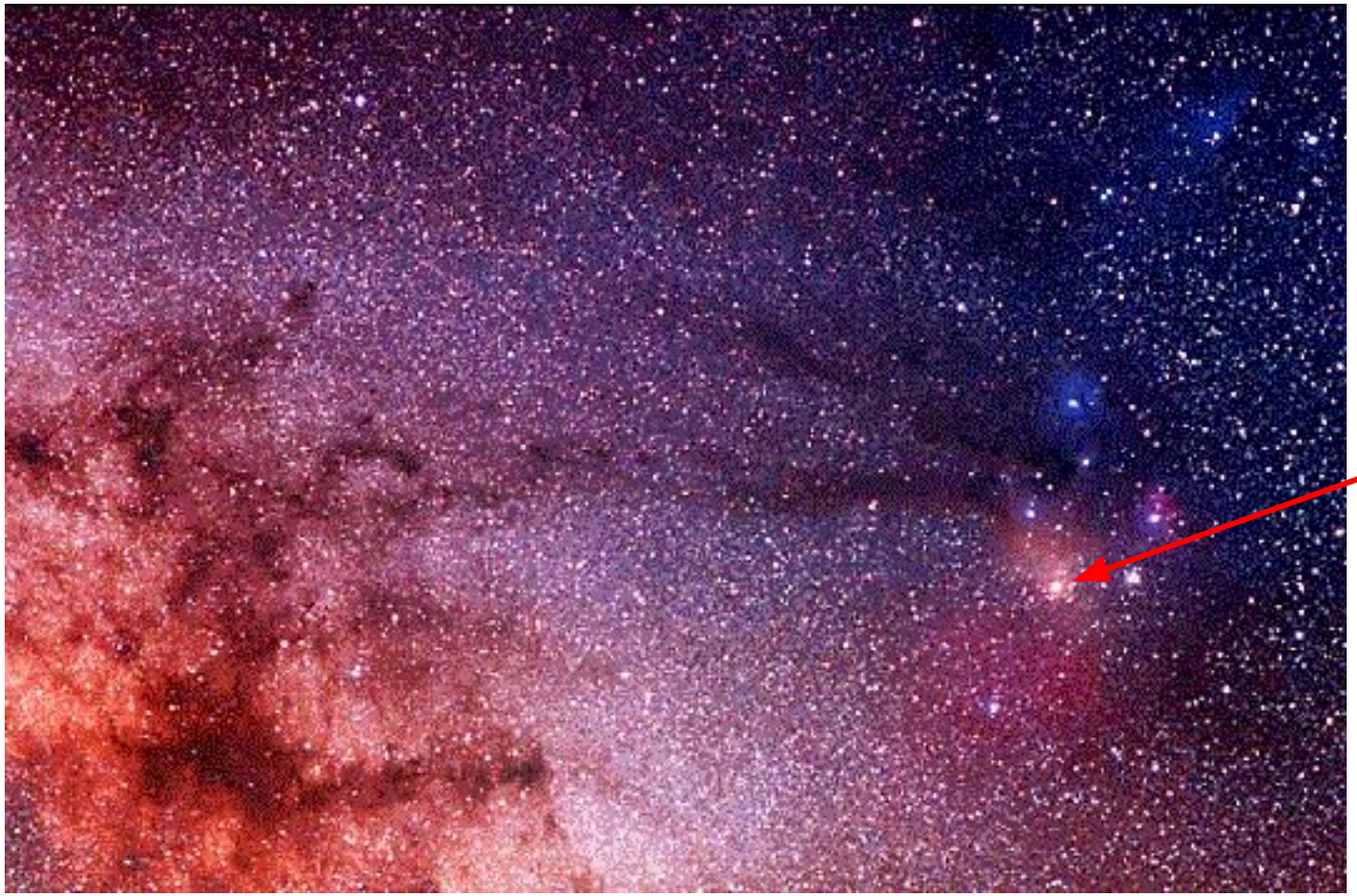

Туманність «Курильна трубка»

Питання

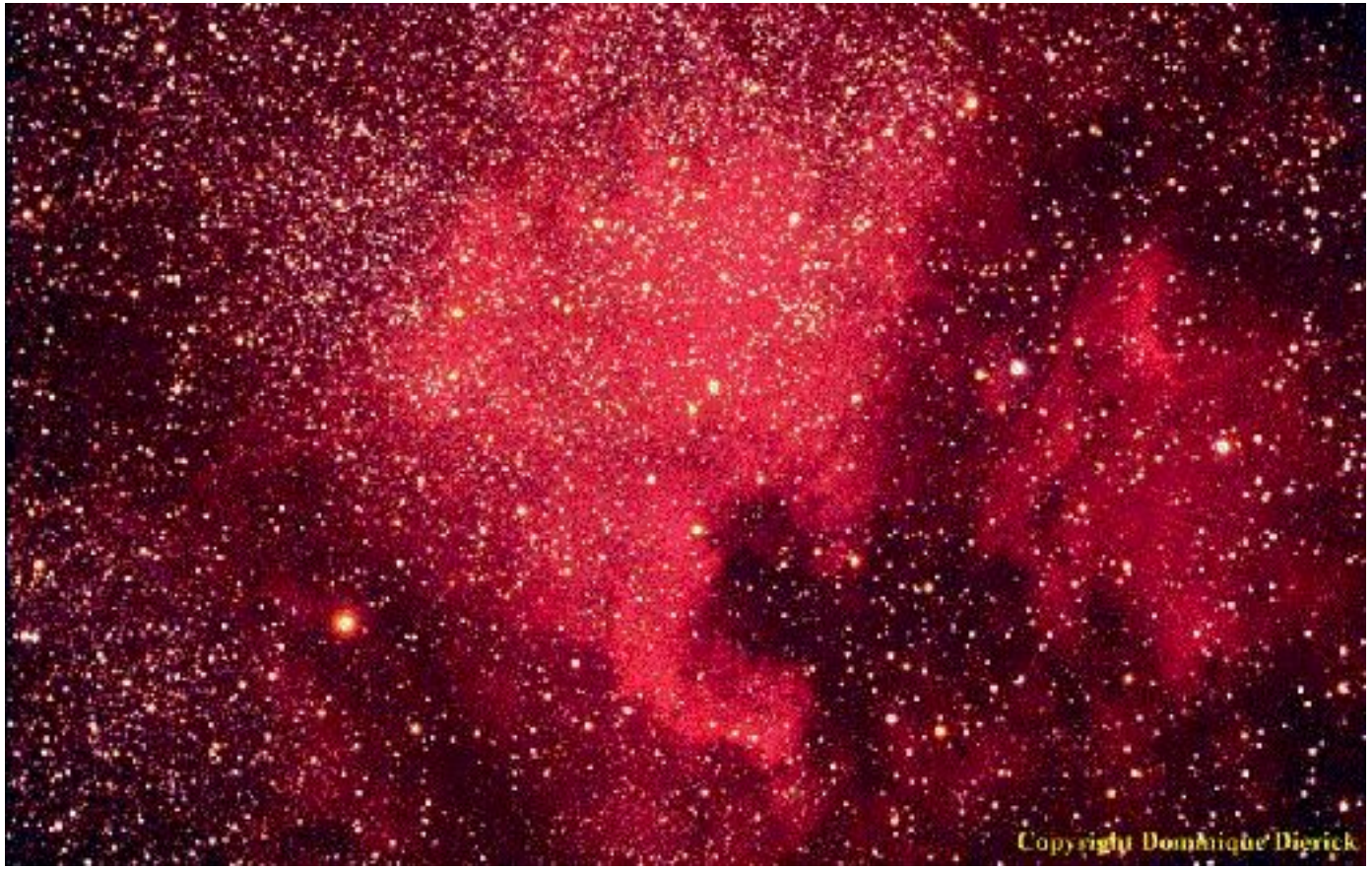

Як називається об’єкт, зображений на фото?

Відповідь

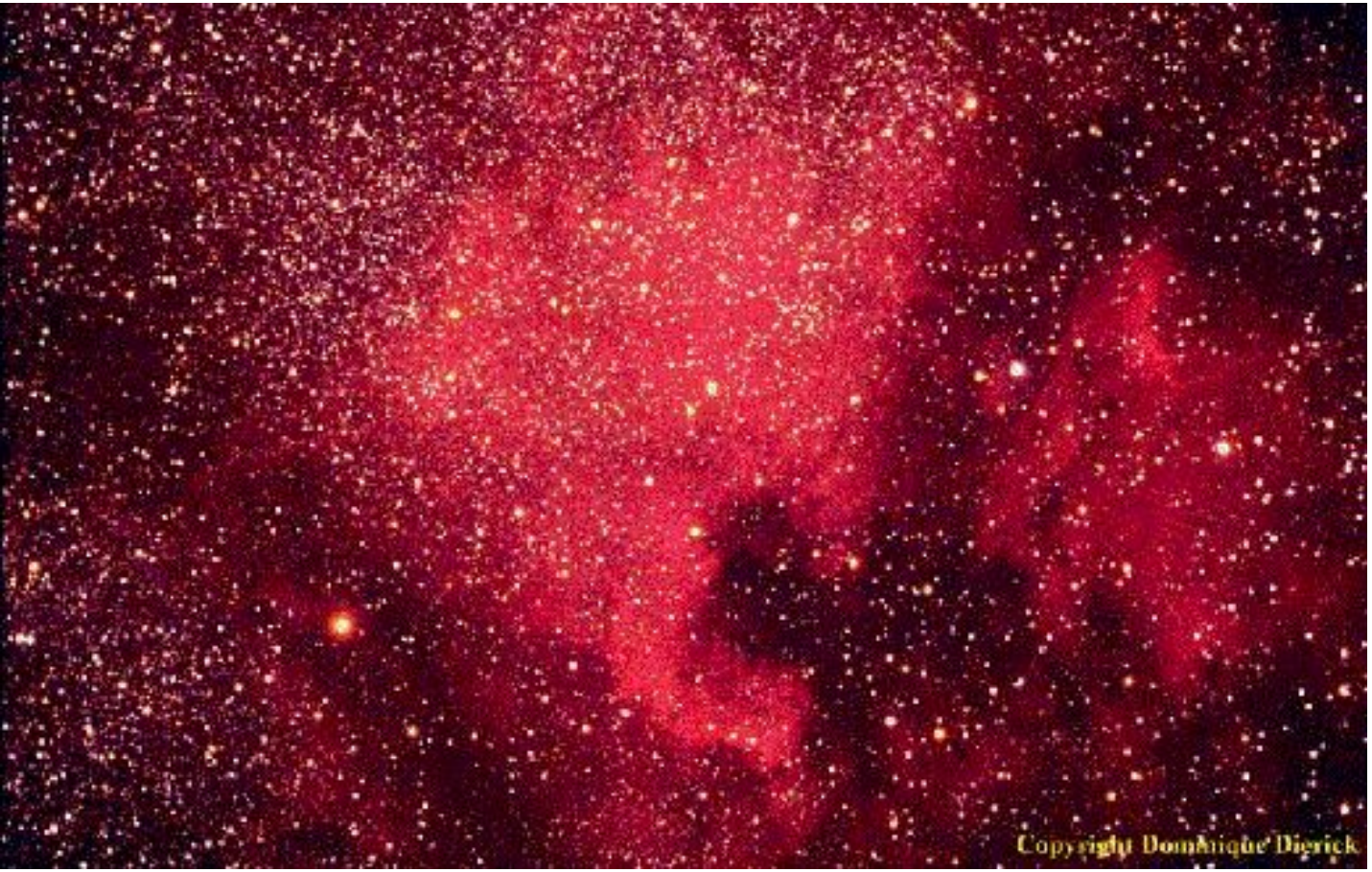

Туманність «Північна Америка»

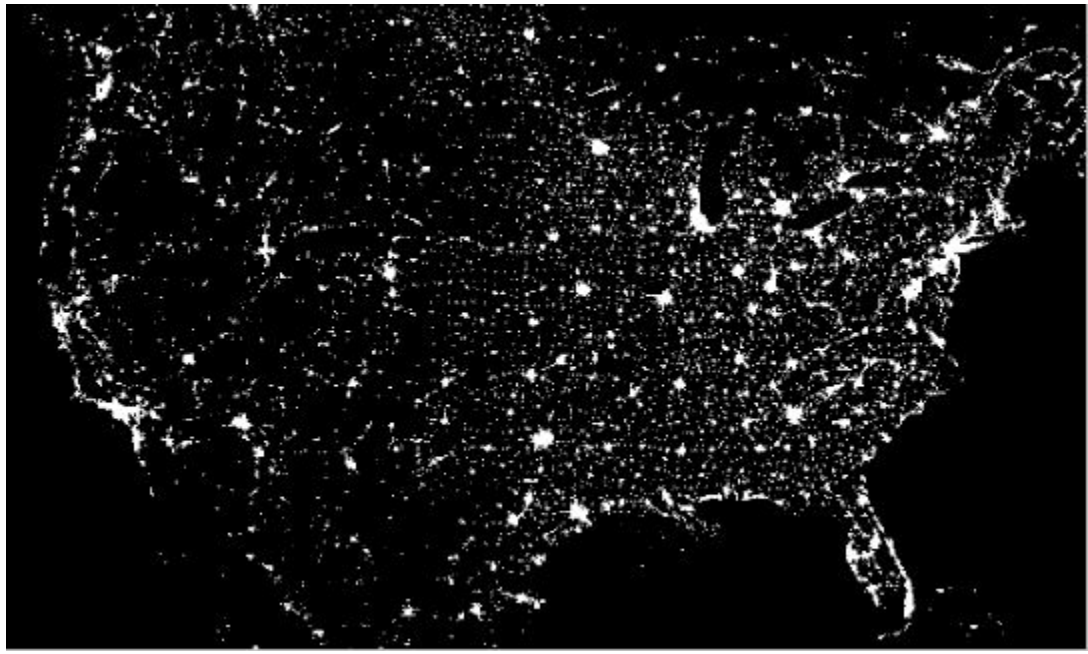

Північна Америка вночі (вид з космосу)

Питання

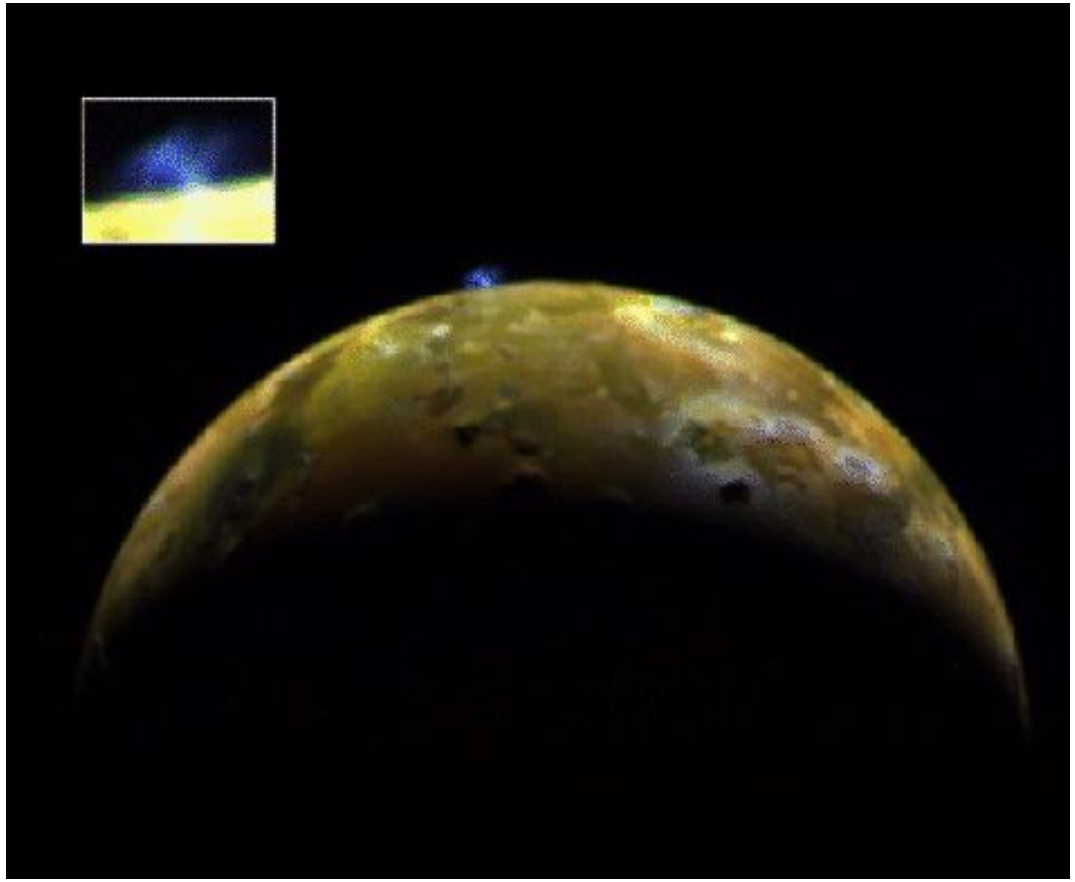

Як називається об’єкт, зображений на фото?

Відповідь

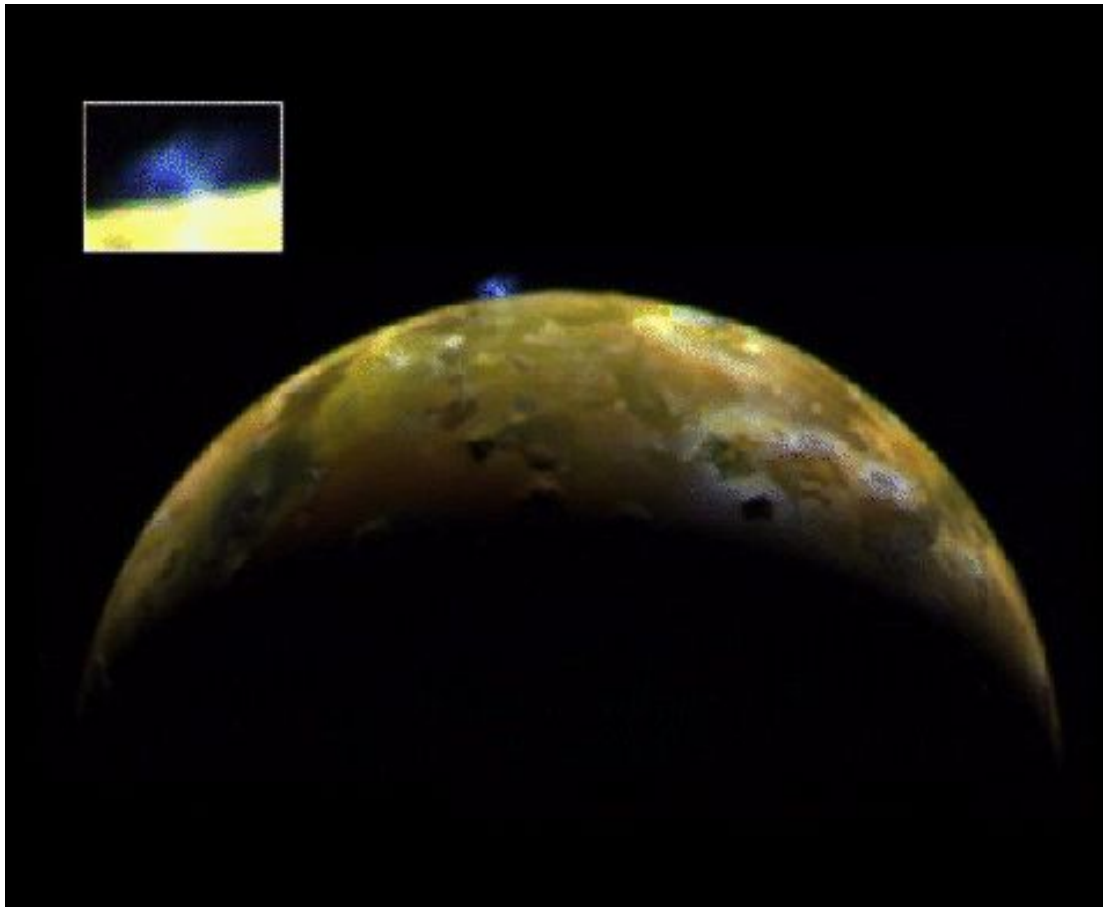

Іо, супутник Юпітера

Питання

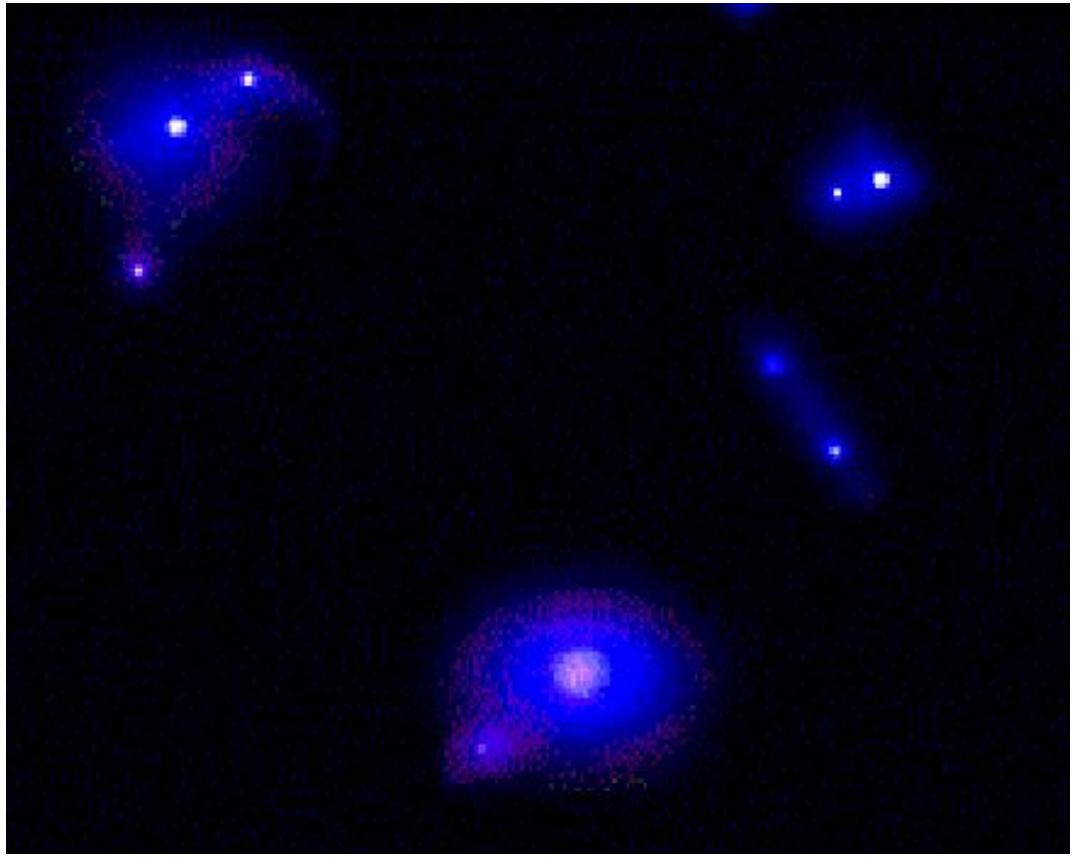

Що зображено на фото?

Відповідь

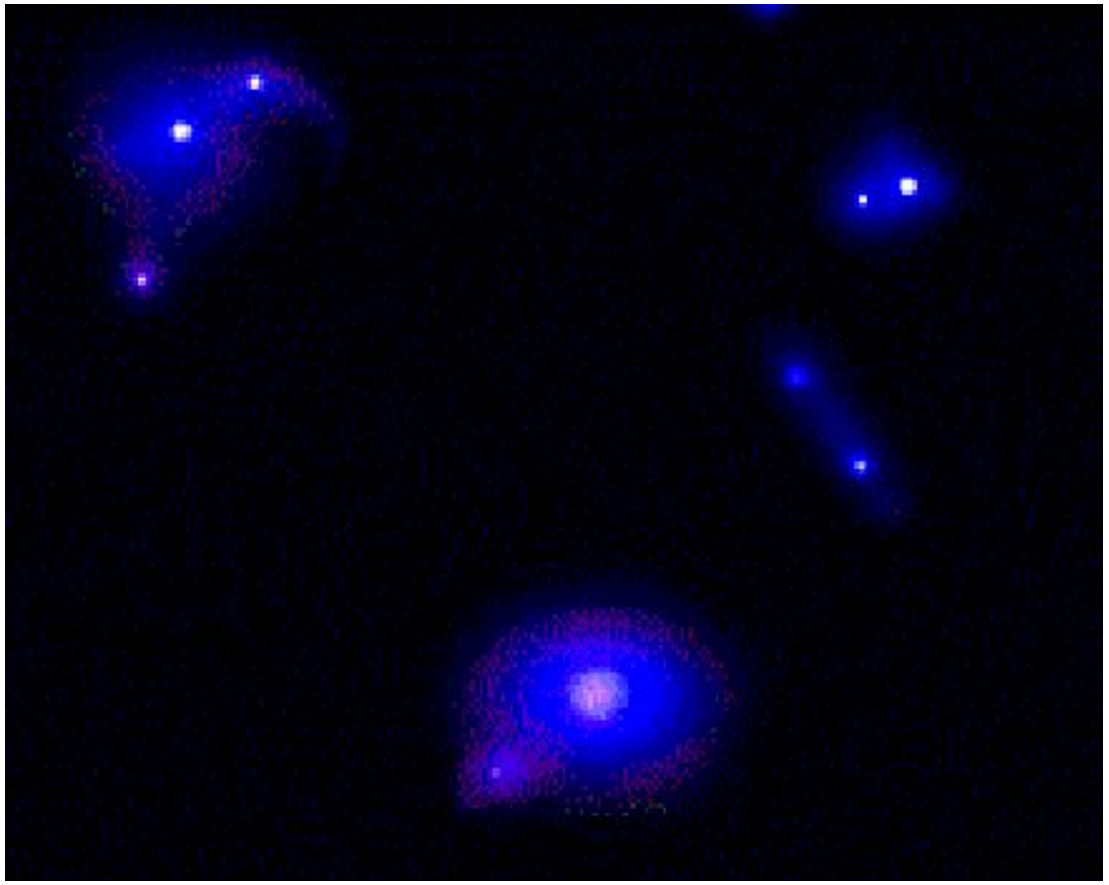

Всесвіт через 2 млрд. років після Великого Вибуху (http://www.astronet.ru/db/msg/1161631)

Питання

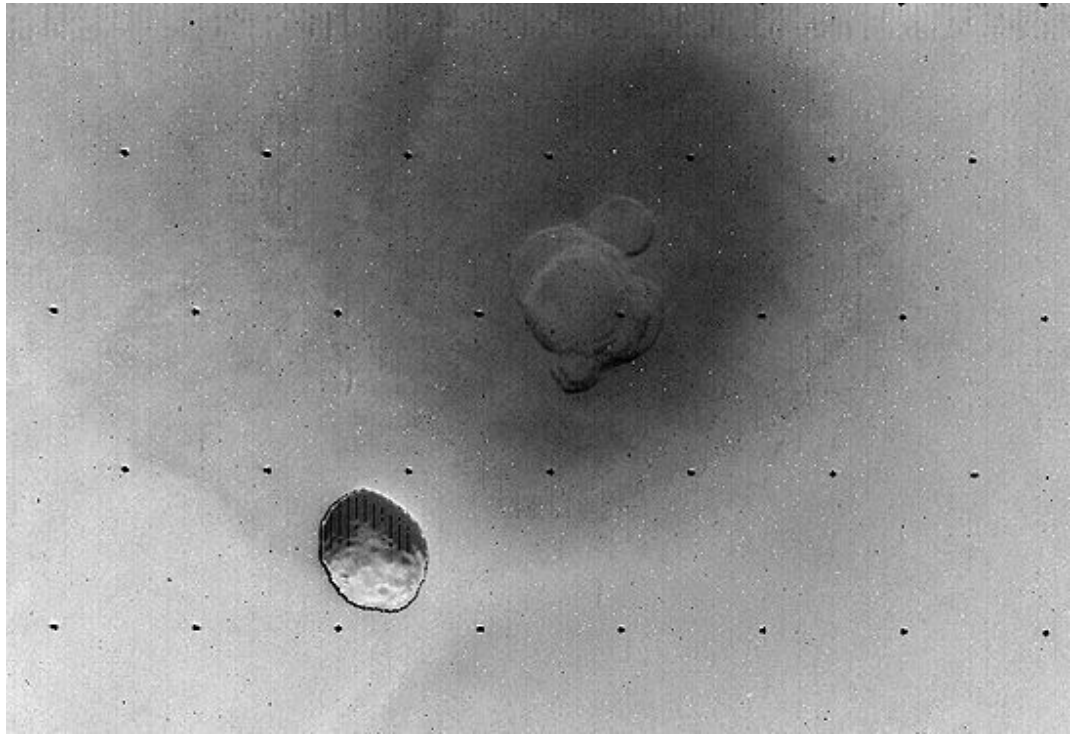

Що за об’єкти зображені на фото?

Відповідь

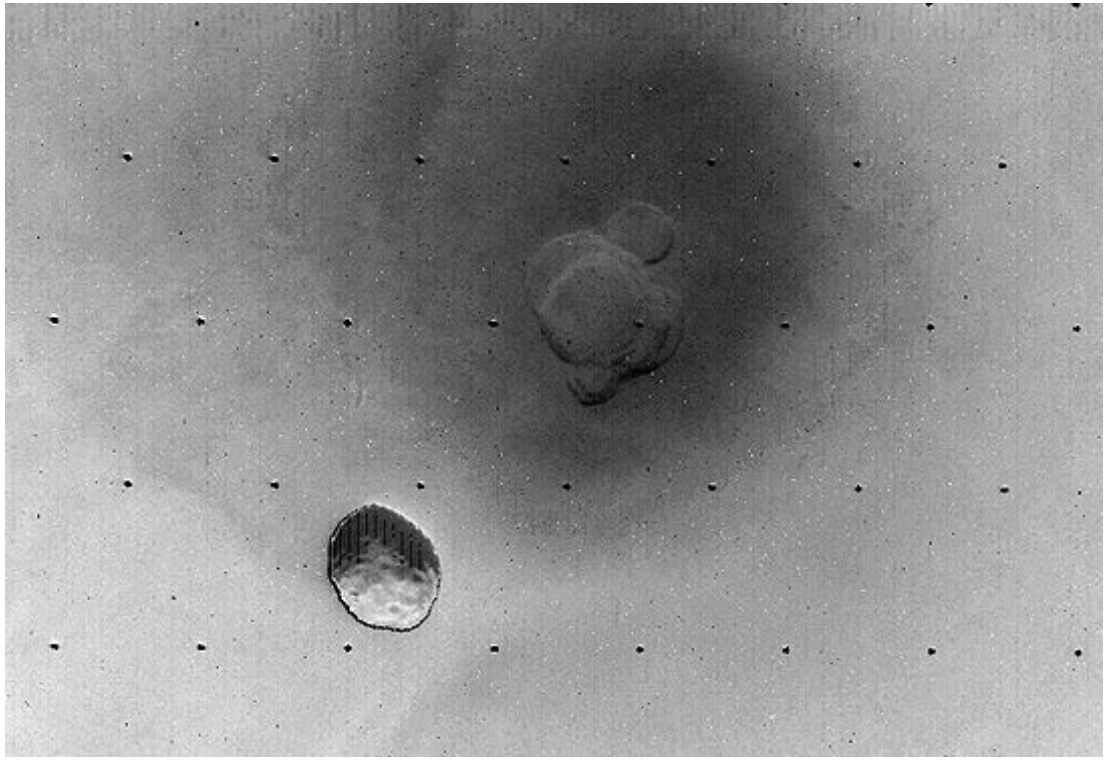

Гора (аскрійська гора) на Марсі та супутник Марсу Фобос

Питання

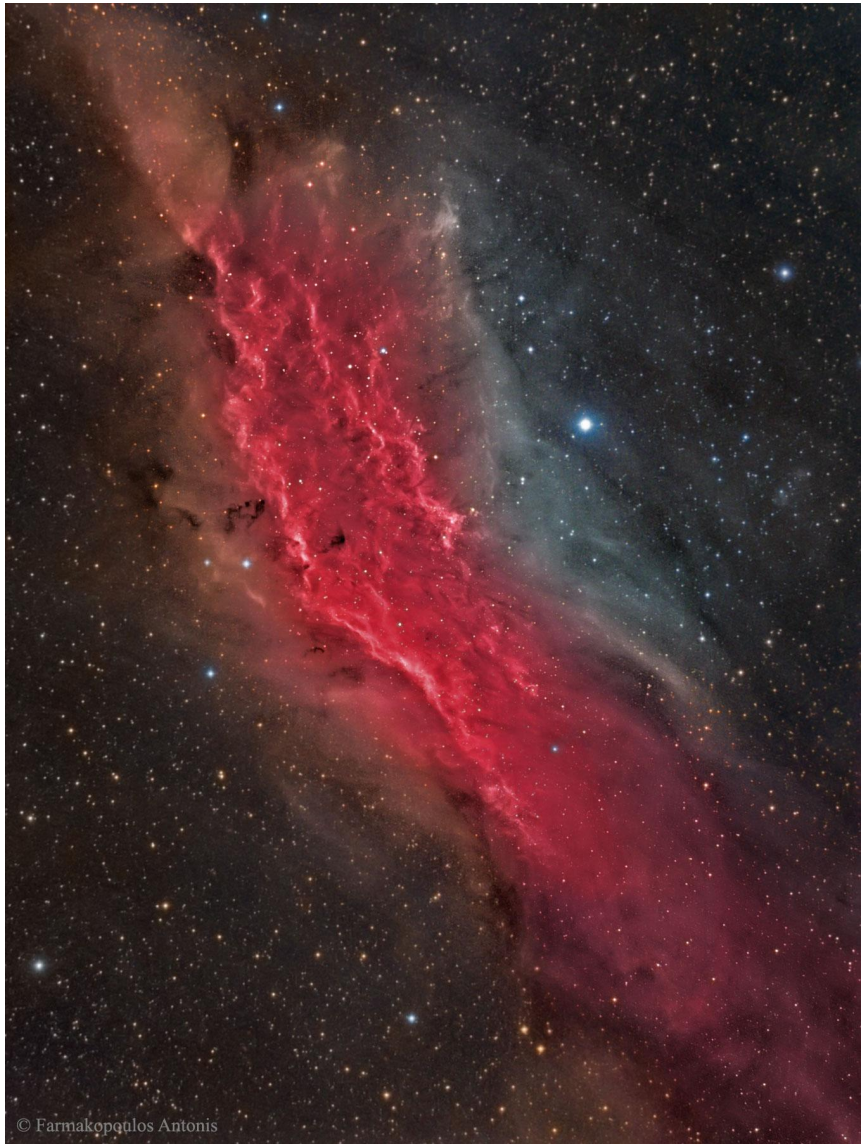

Що зображено на фото?

Відповідь

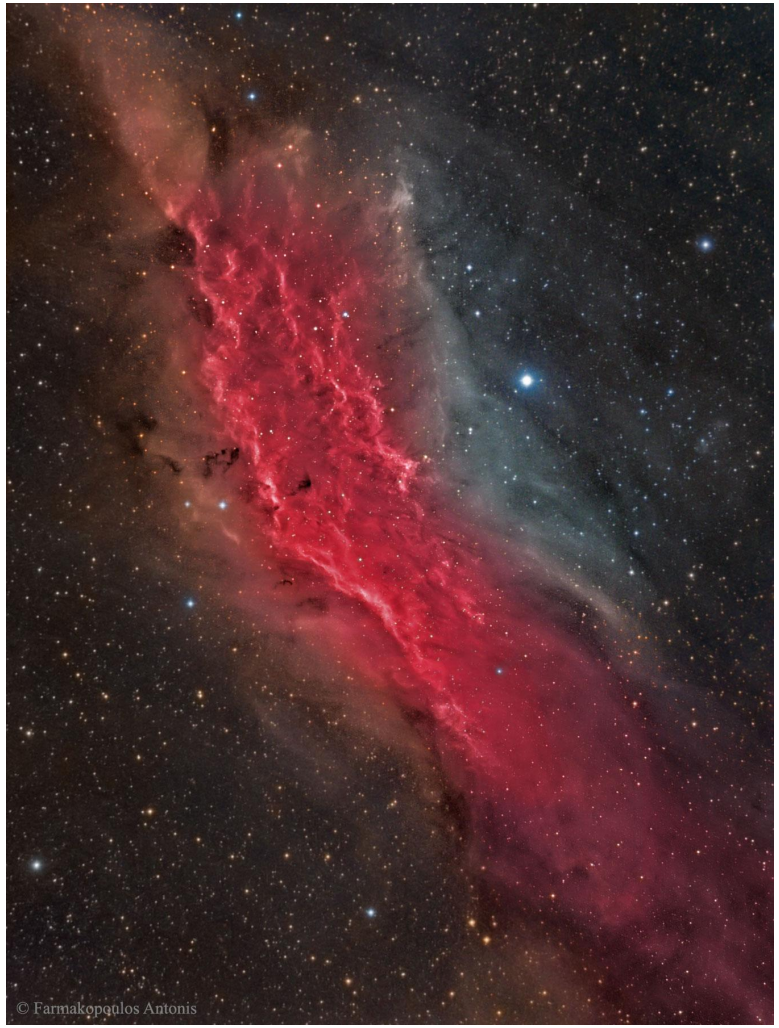

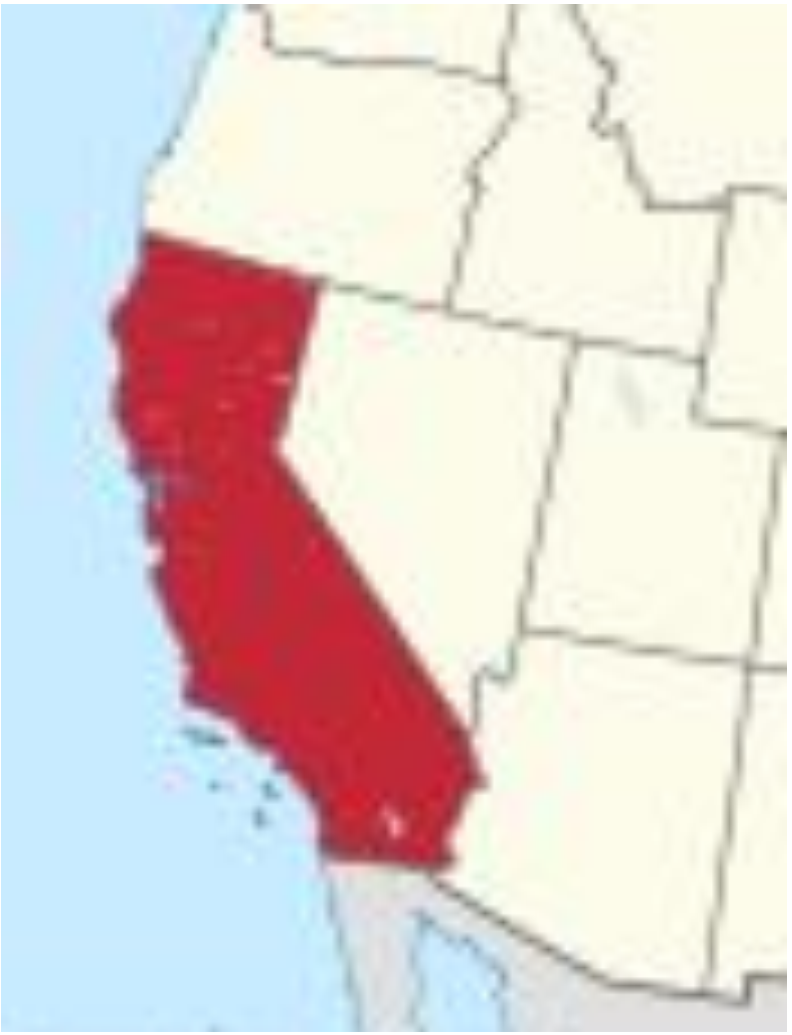

Туманність Каліфорнія

Питання

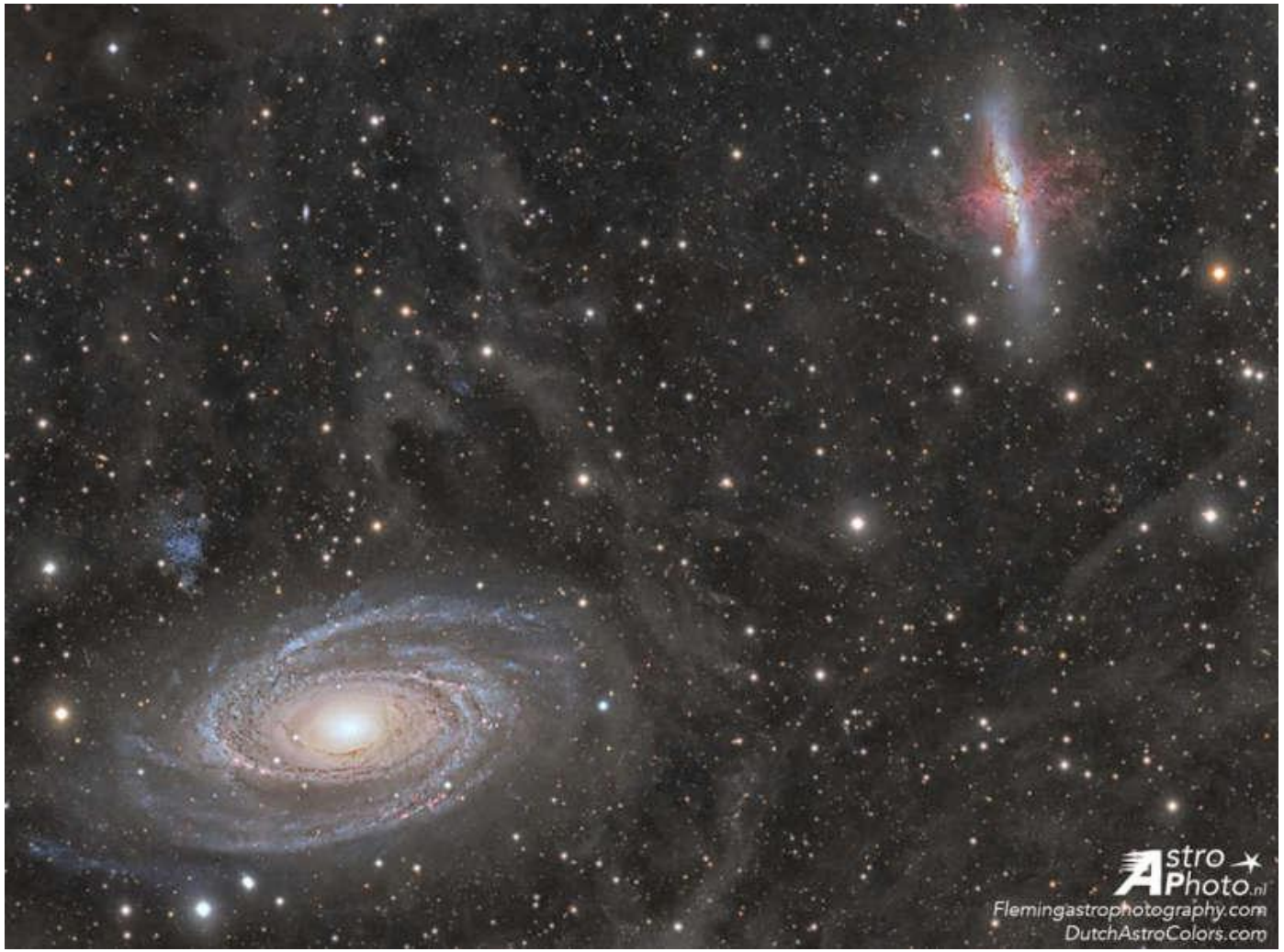

Як називаються галактики, що зображені на фото (тривіальна назва, номер каталогу Месьє)? В якому сузір’ї вони розсташовані?

Чи взаємодіють вони гравітаційно?

Відповідь

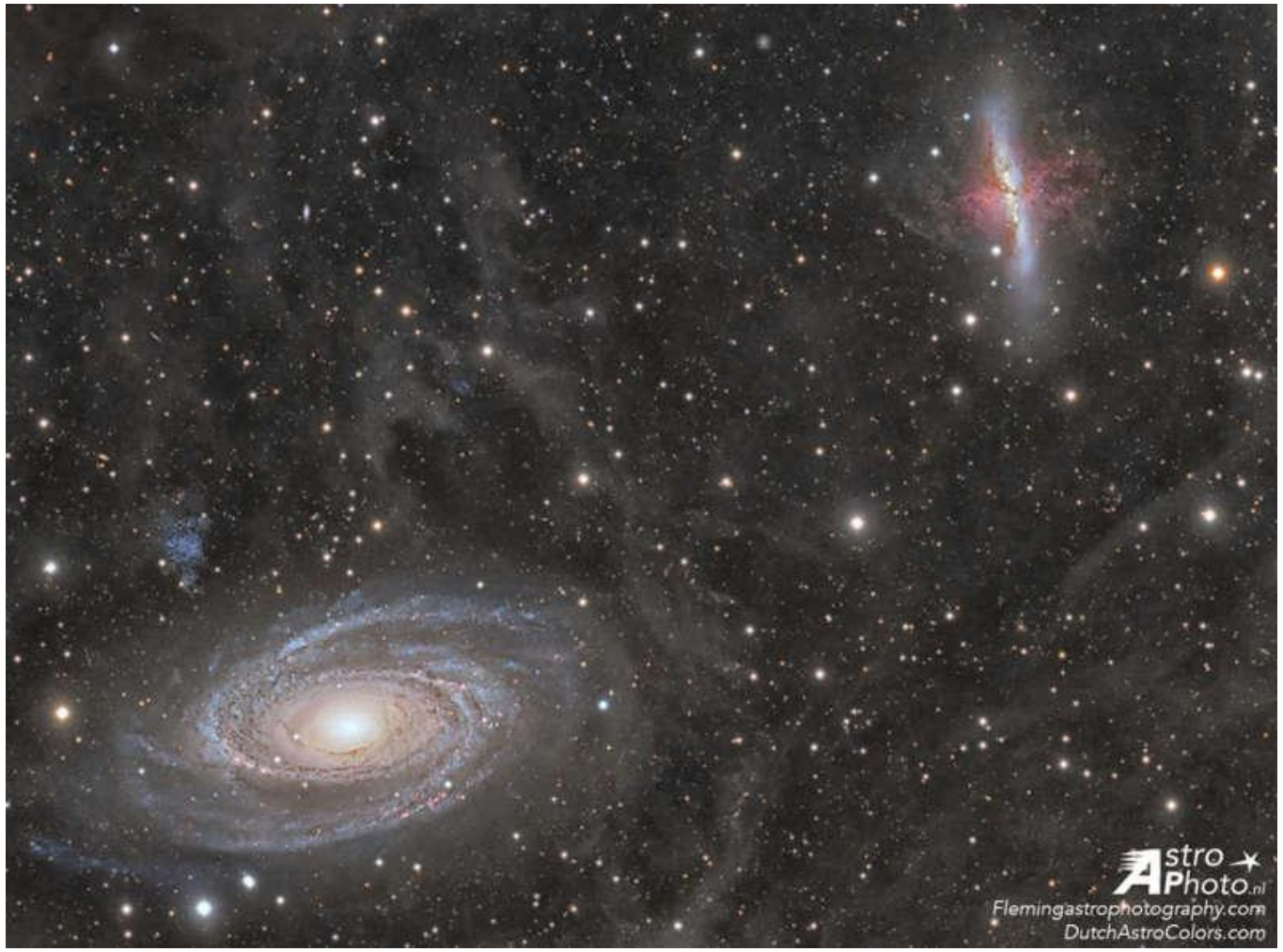

M81 (галактика Боде) та M82 (галактика Сигара), Uma

Так

Питання

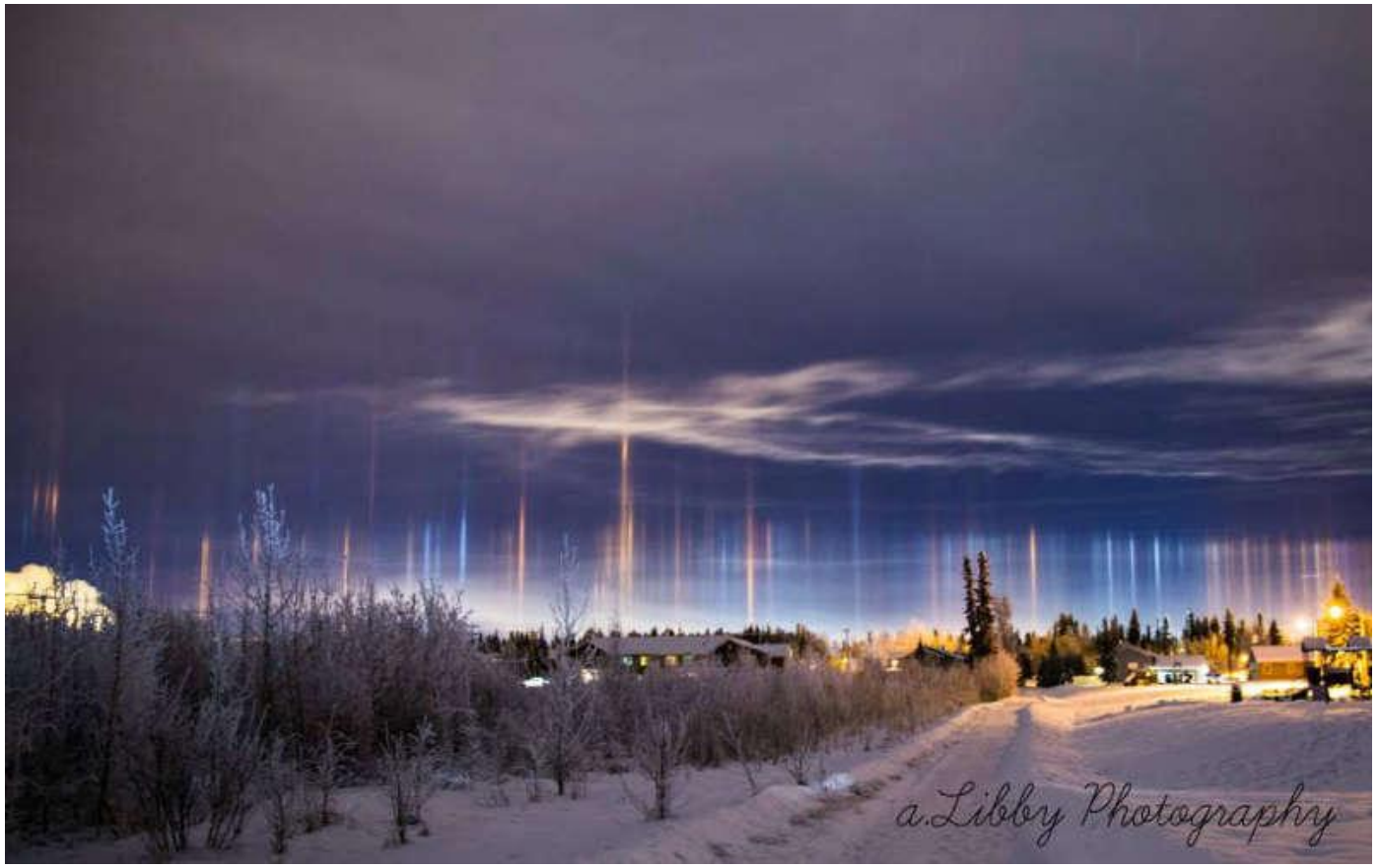

Як називається дане явище?

Відповідь

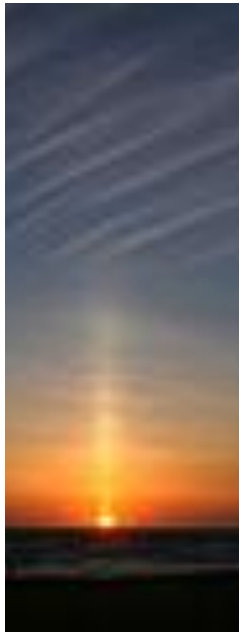

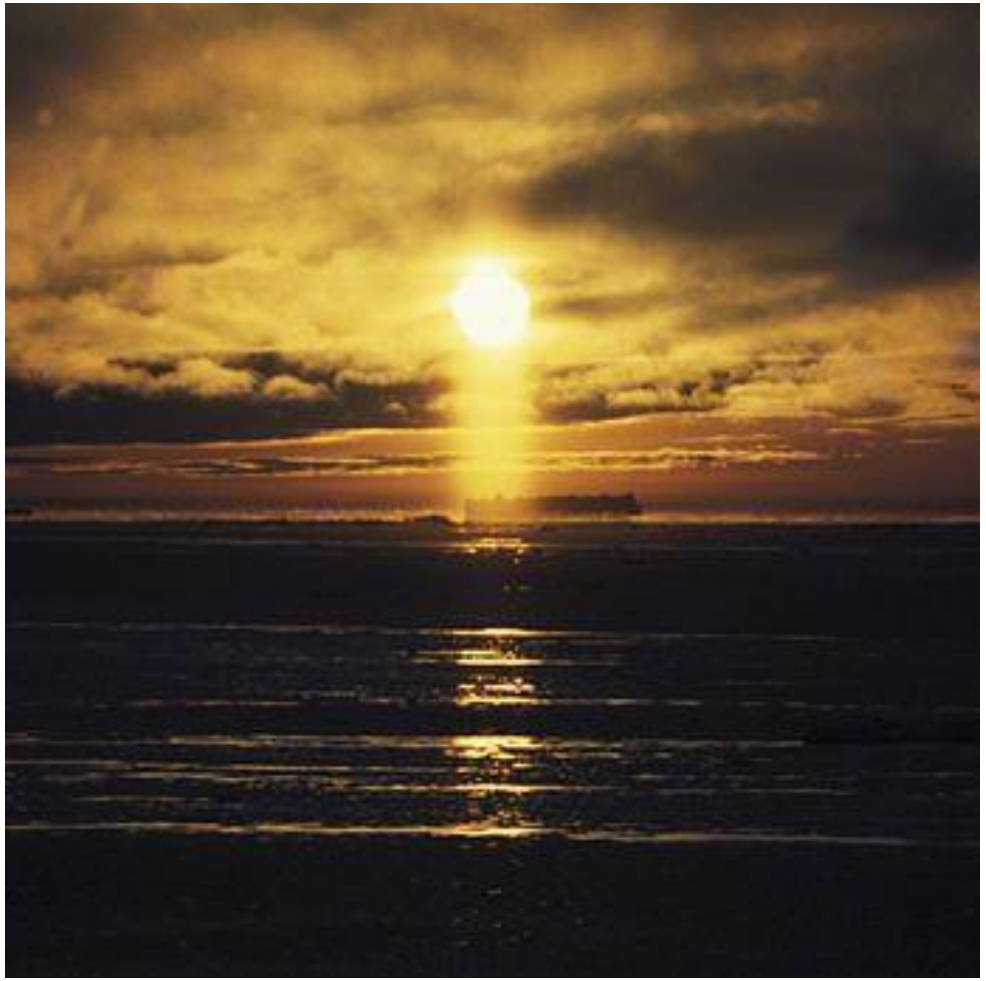

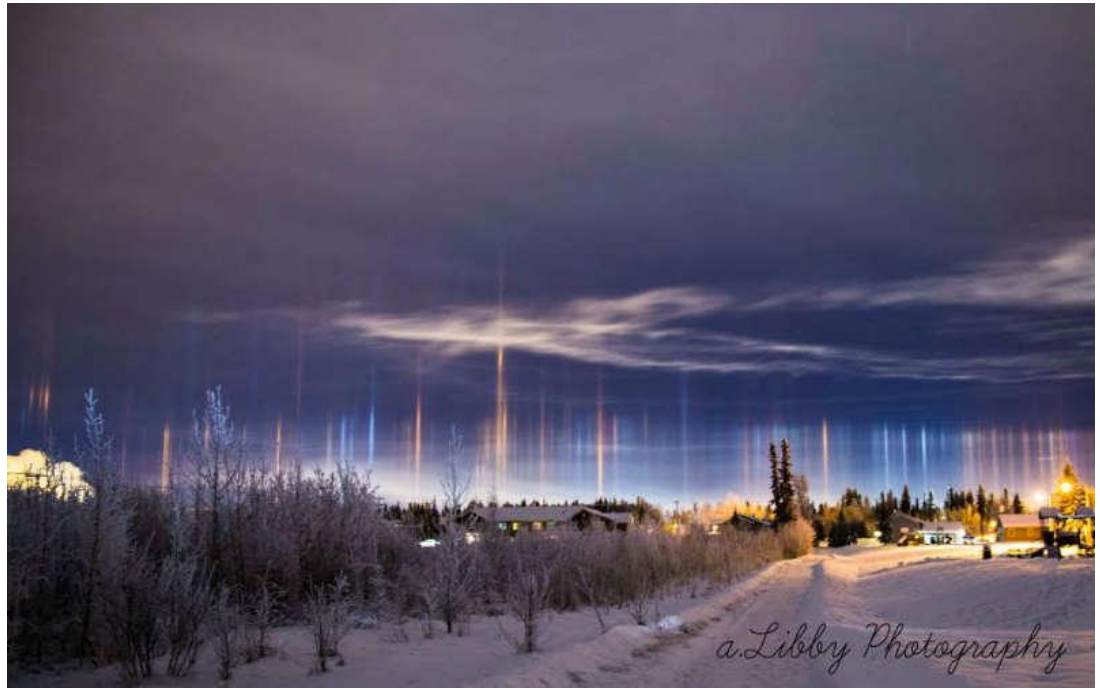

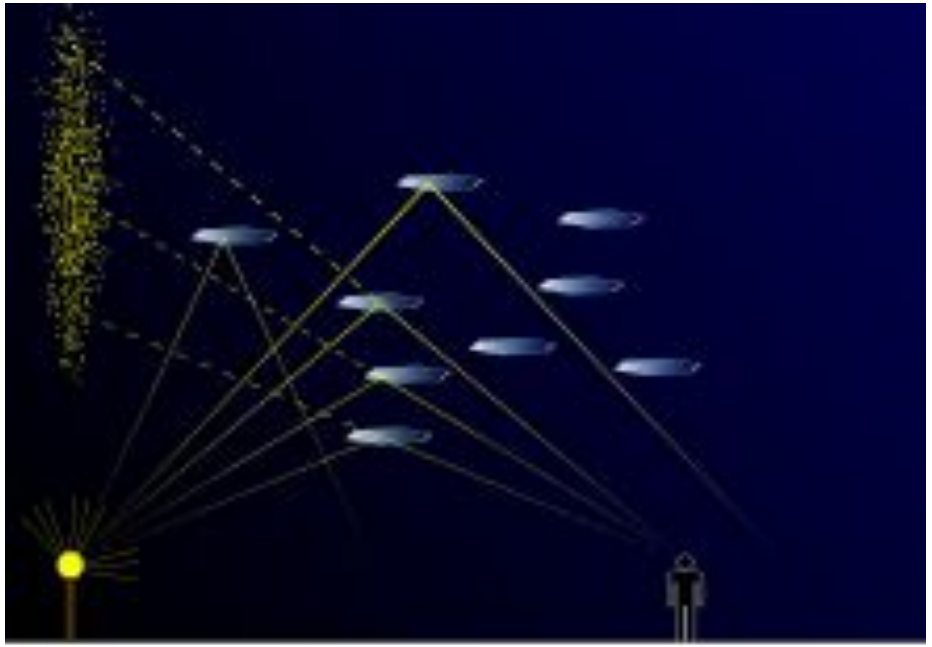

Стовпи світла

Питання

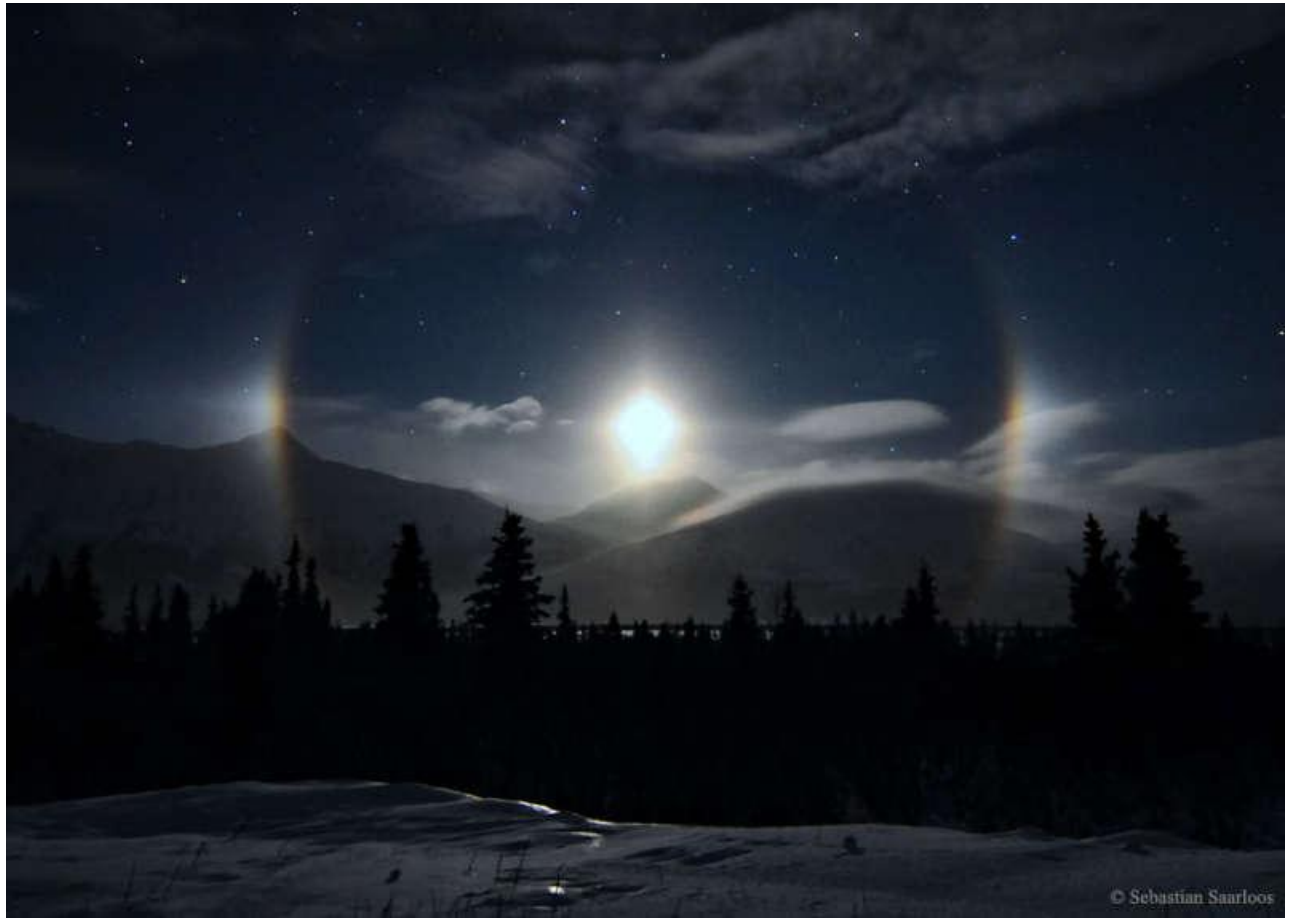

Як називається дане явище?

Відповідь

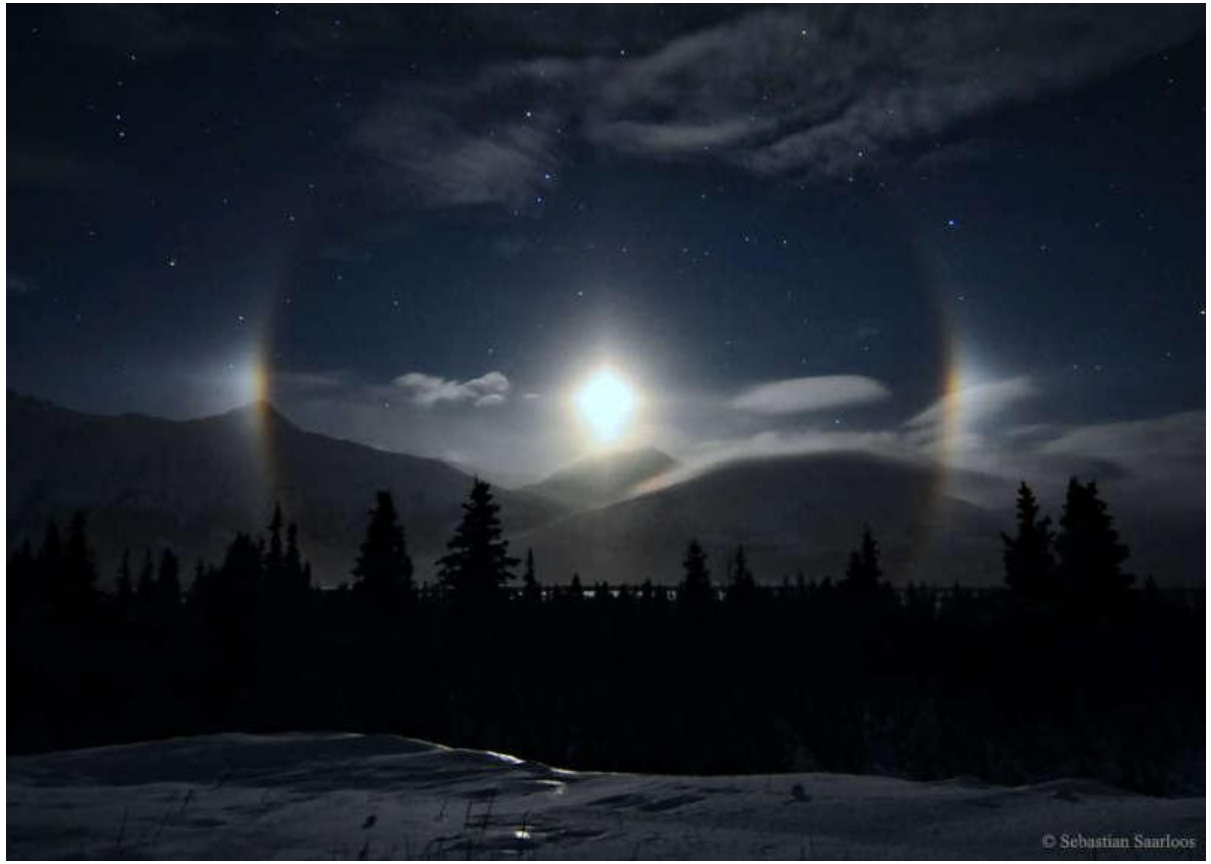

Парселени, місячне гало

Питання

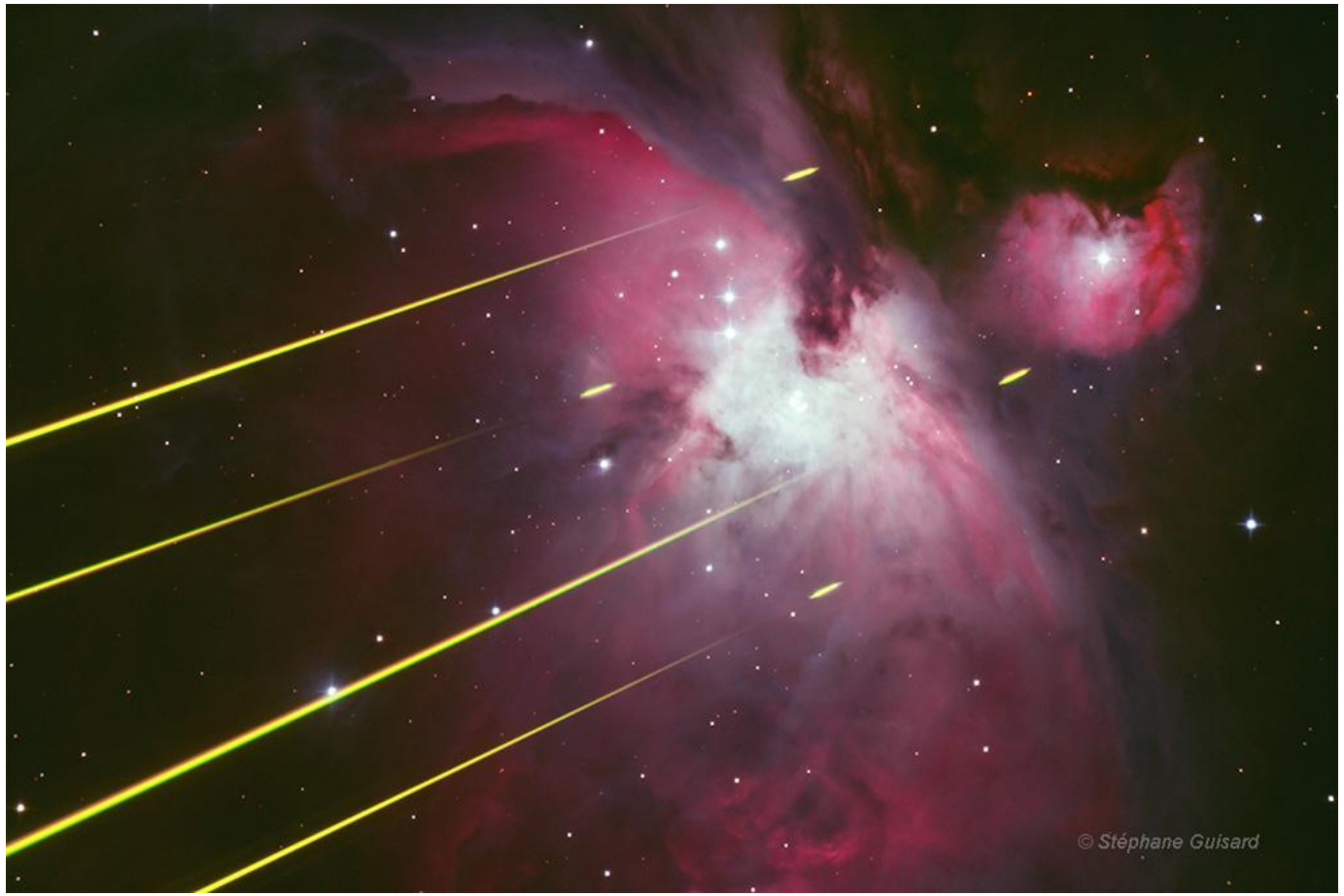

Що за аномальні довгі полоси видно на фотографії?

Відповідь

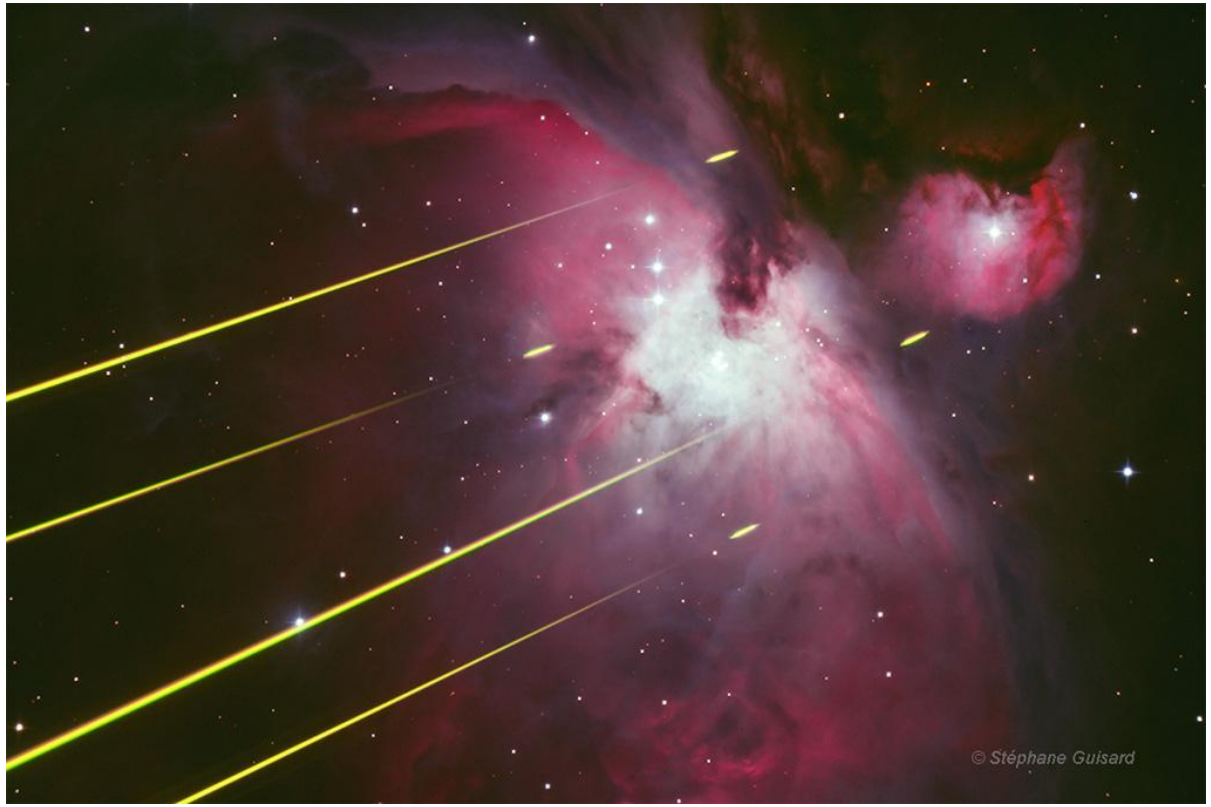

Пробні зорі (як частина системи адаптивної оптики великих телескопів), як це видно з сусіднього телескопу

Питання

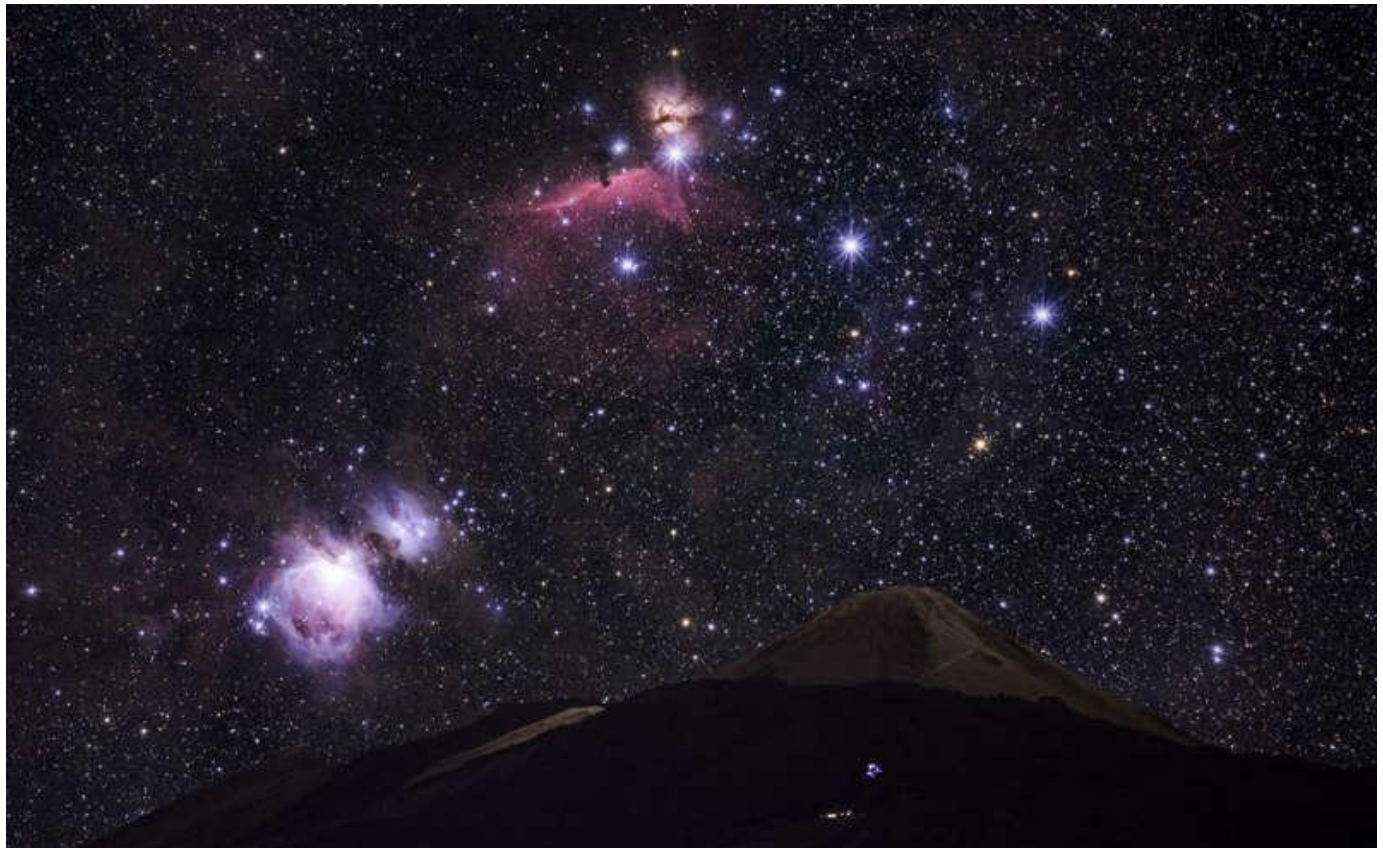

Як називаються об’єкти, зображені на фото?

Відповідь

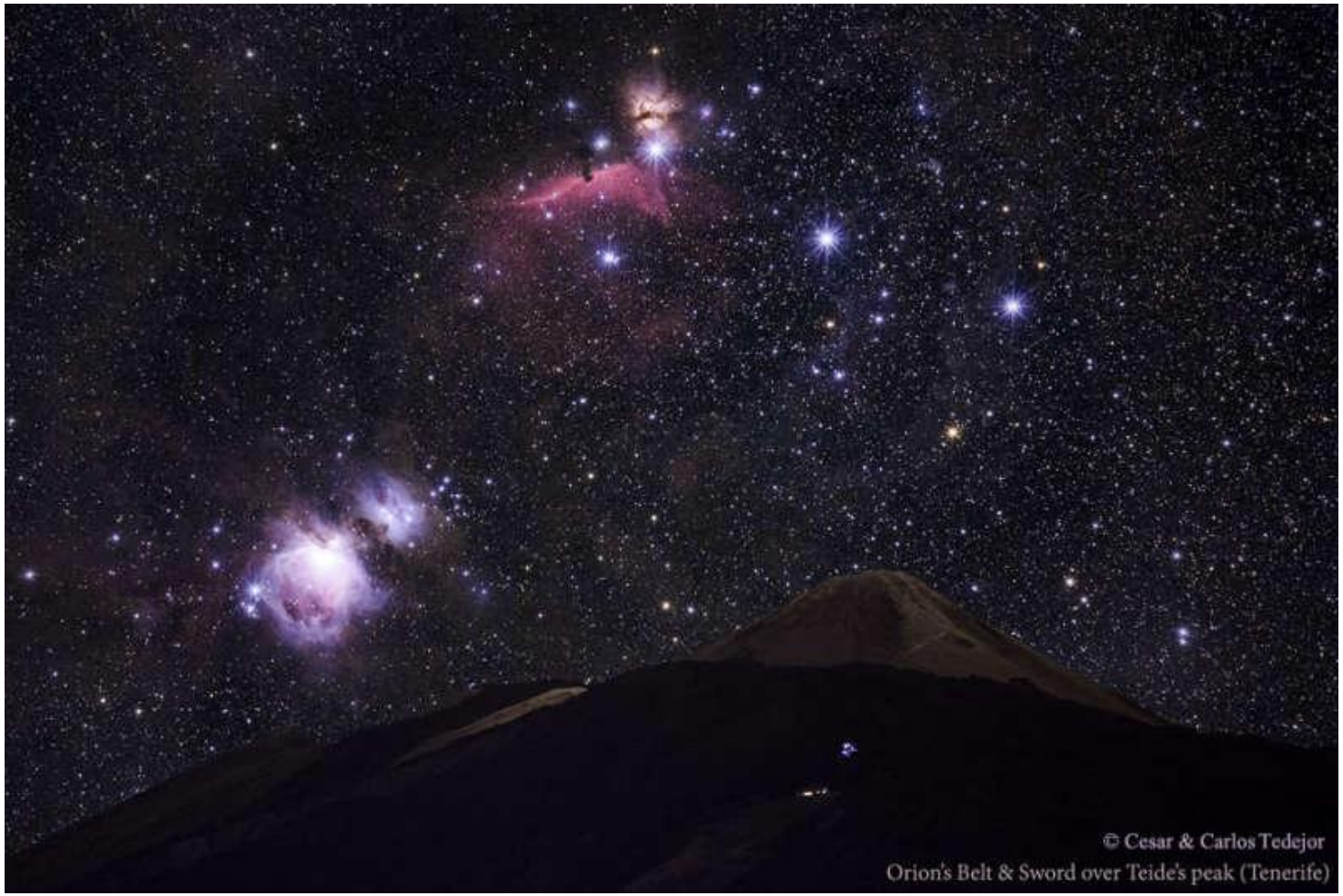

Пояс (туманність Кінська Голова) та Меч (M42 та M43) Оріона

Питання

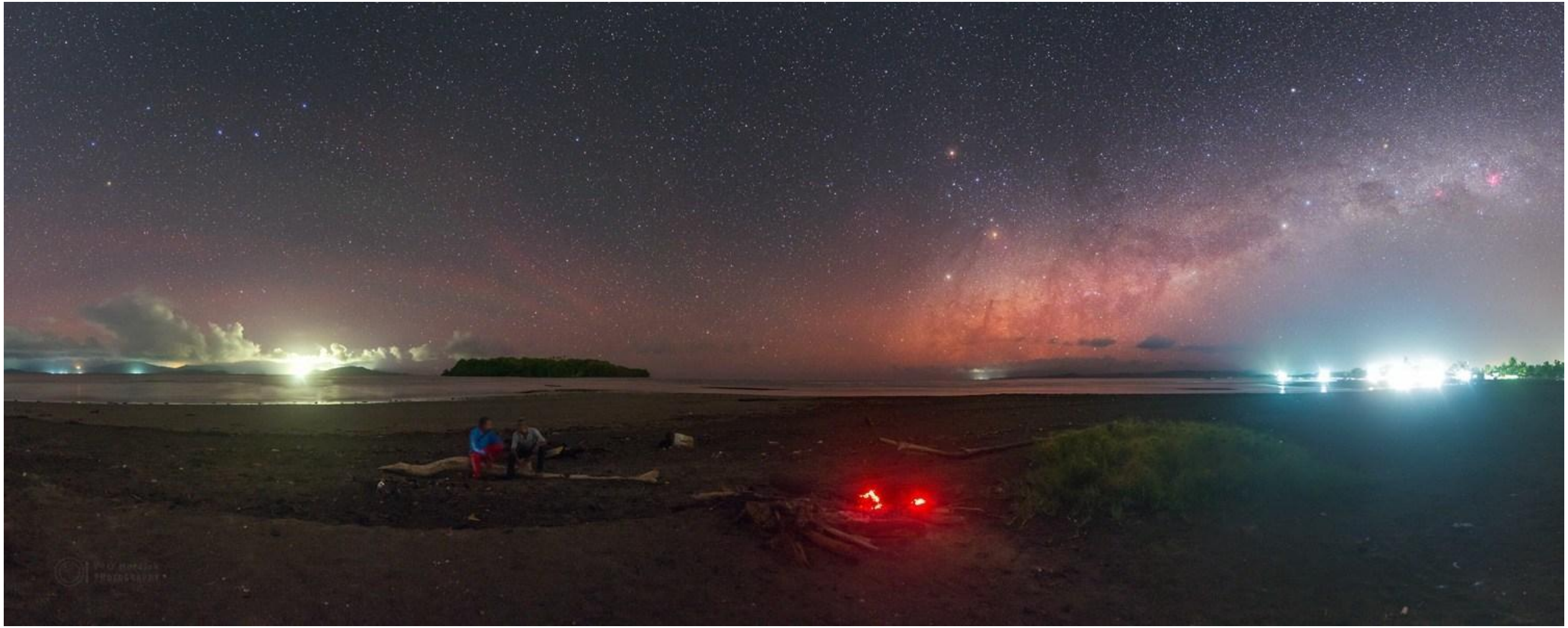

Де знаходяться Північний та Південний полюс на фотографії?

(Відповідь дайте двома словами, наприклад *«Над горизонтом, під Горизонтом»*)

Відповід

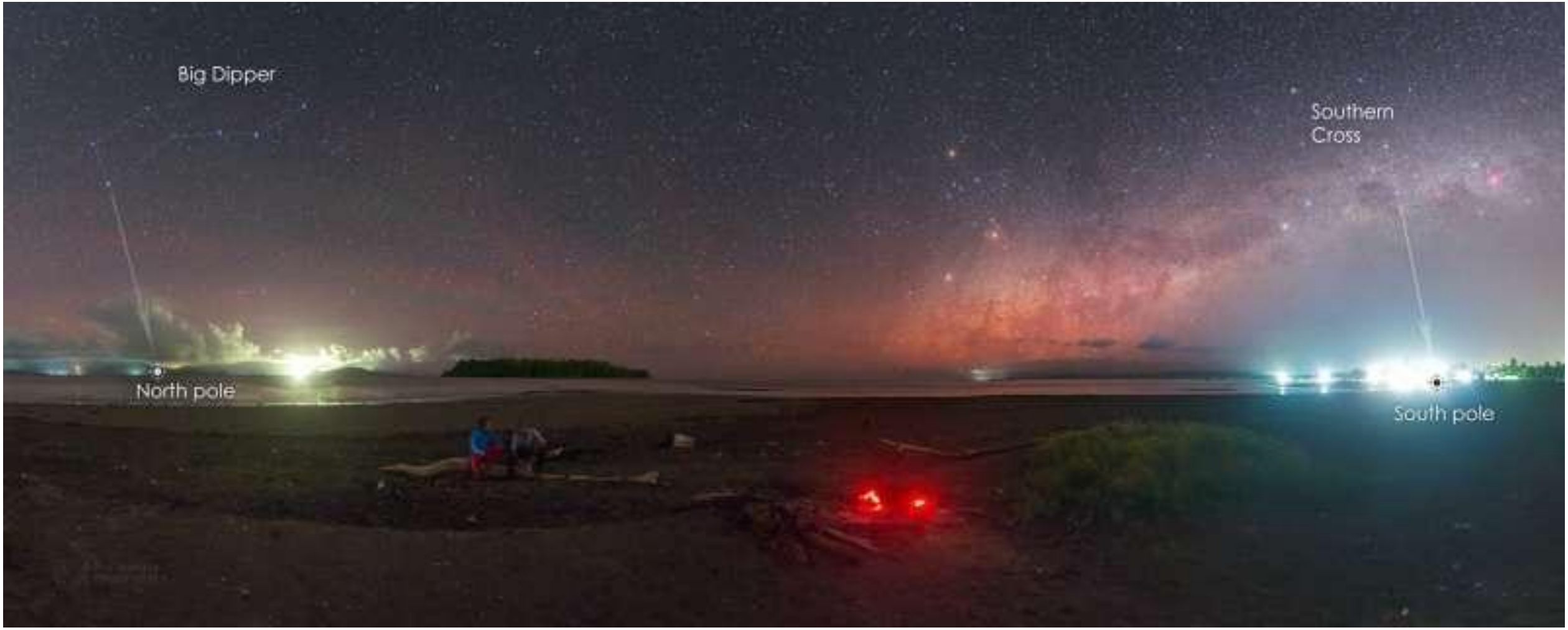

Панорамний знімок був зроблений на екваторі, тому обидва полюси знаходяться на горизонті

Питання

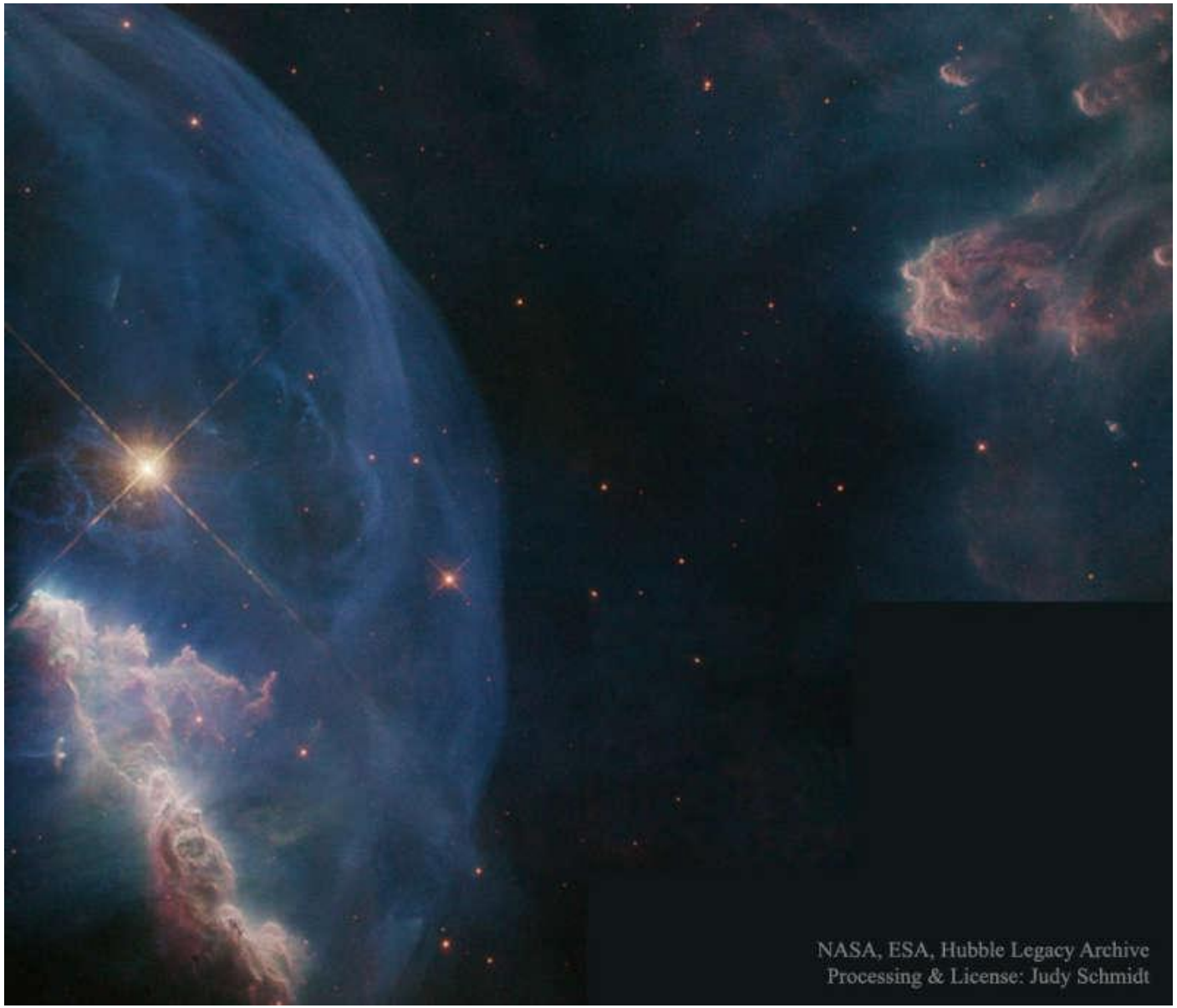

Як називається туманність, зображена на фото?

Відповідь

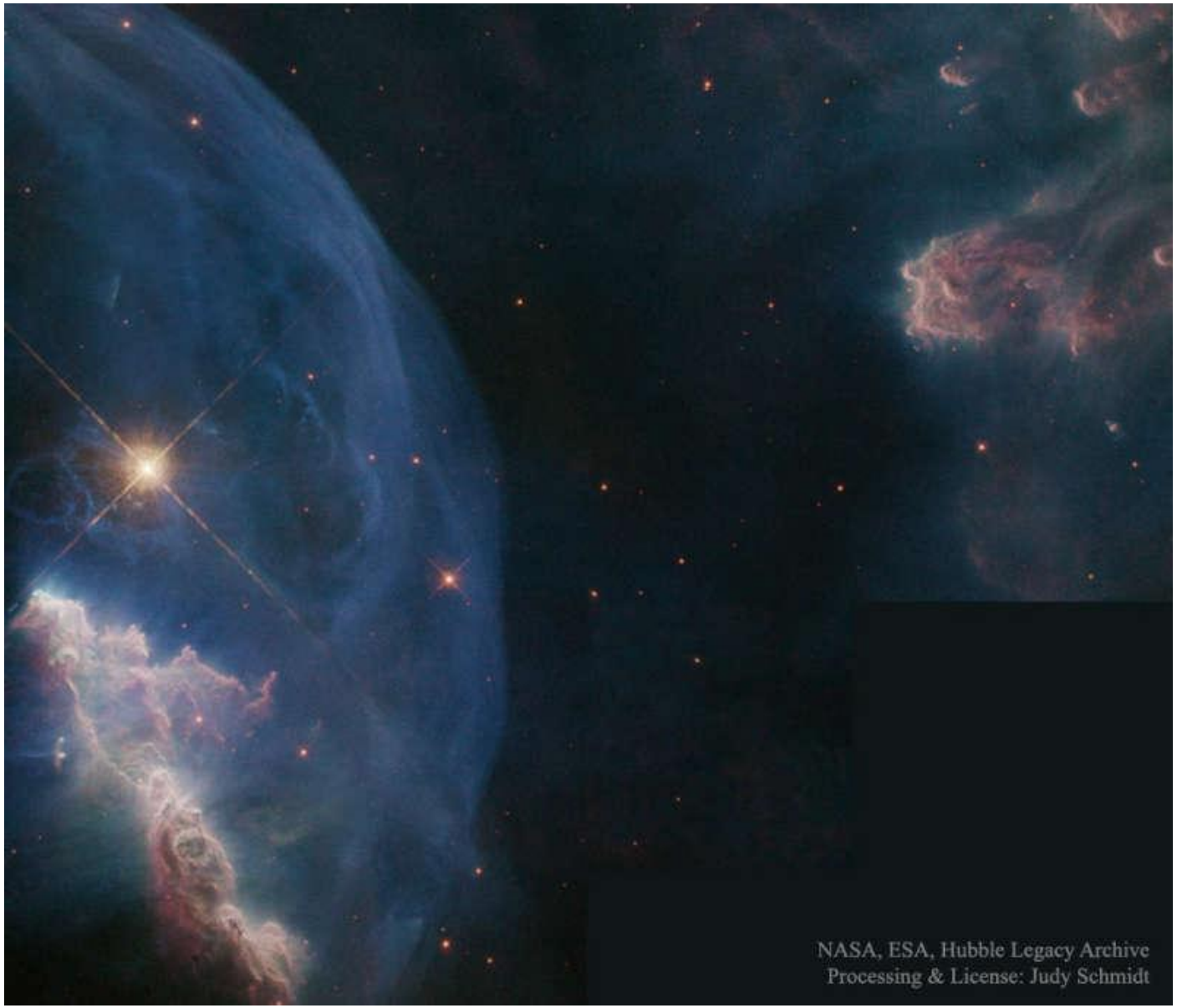

Туманність Бульбашка

Питання

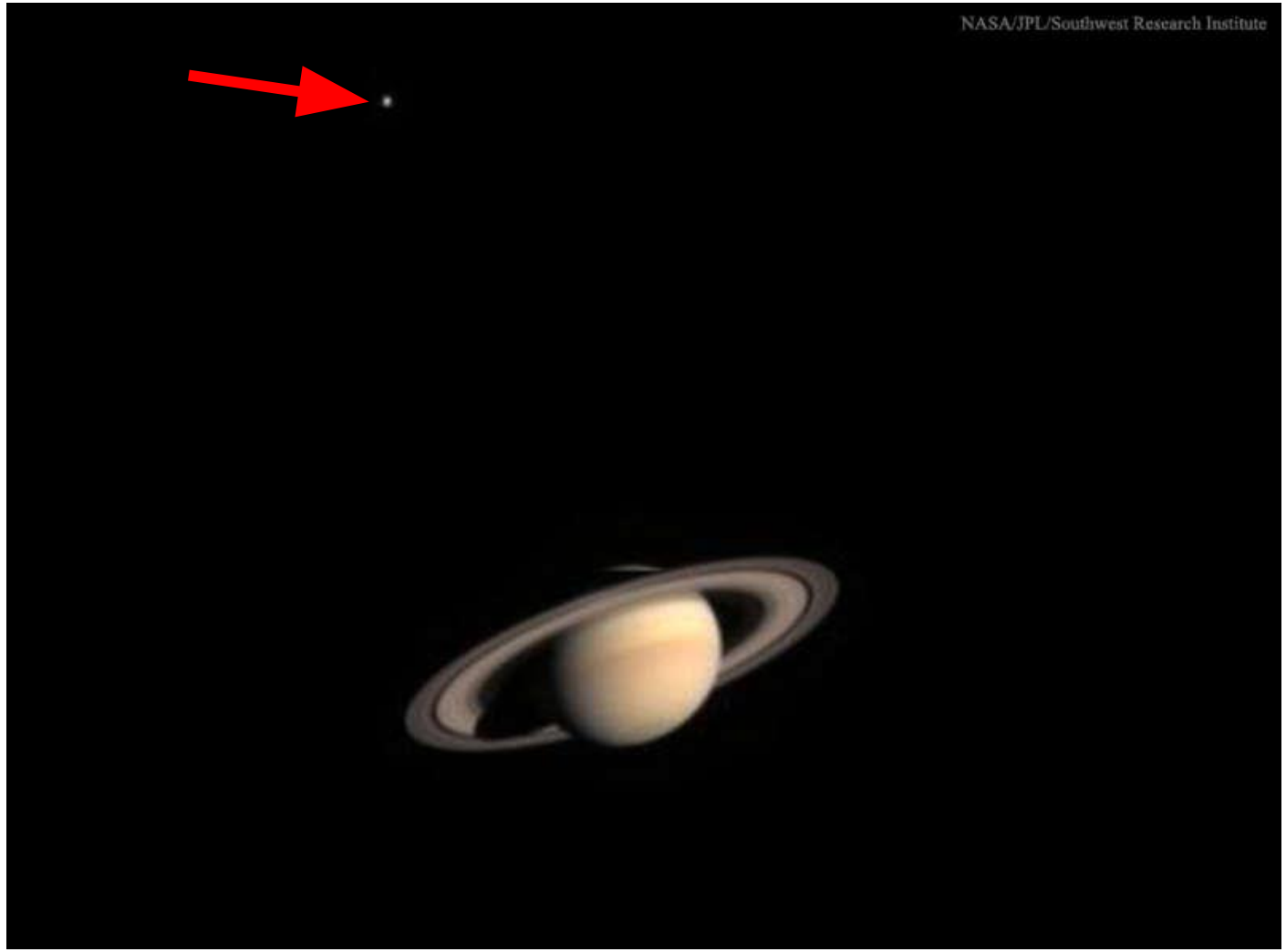

Як називається цей об’єкт?

Відповідь

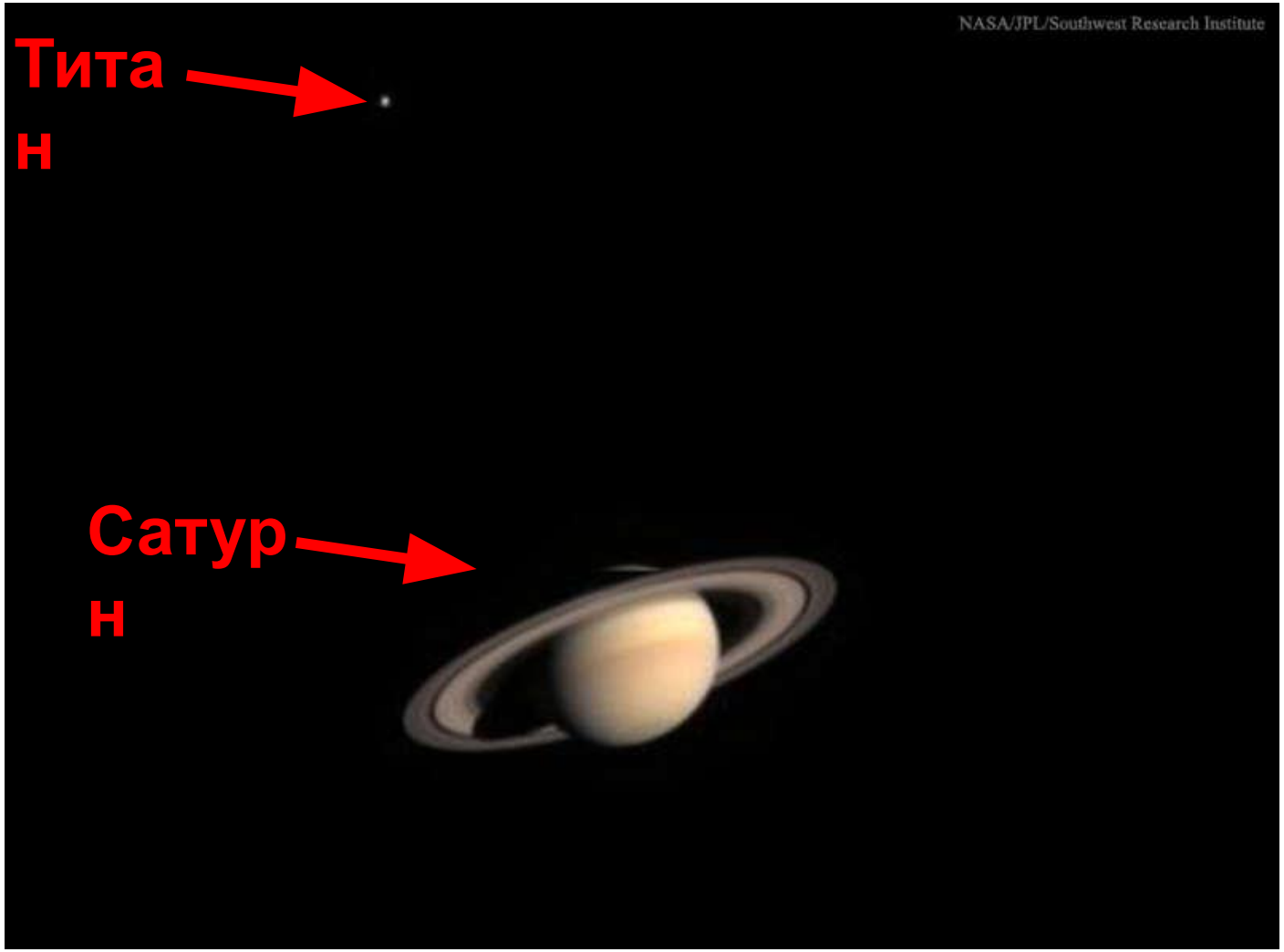

Титан, найбільший супутник Сатурна

Питання

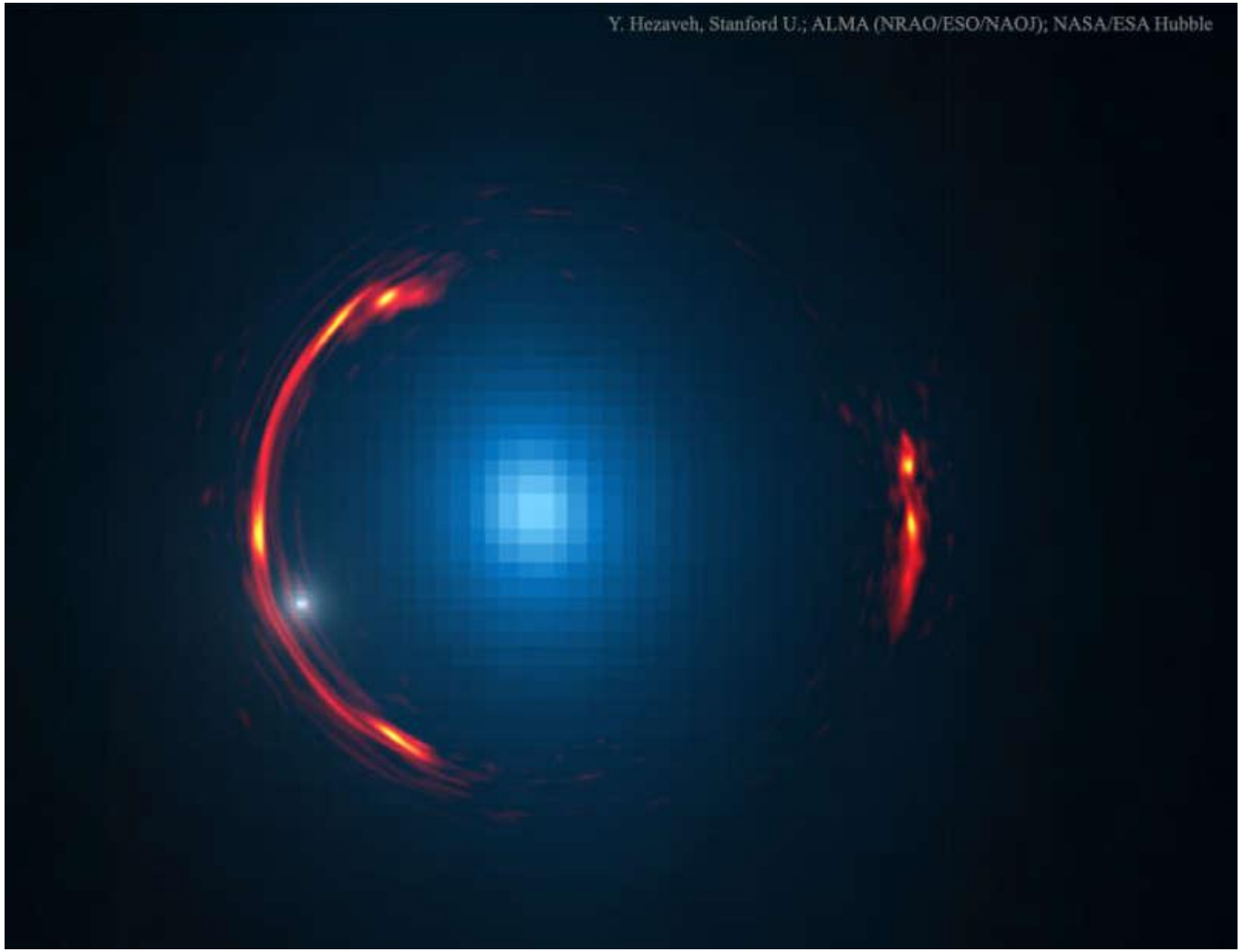

Як називається це явище?

Відповідь

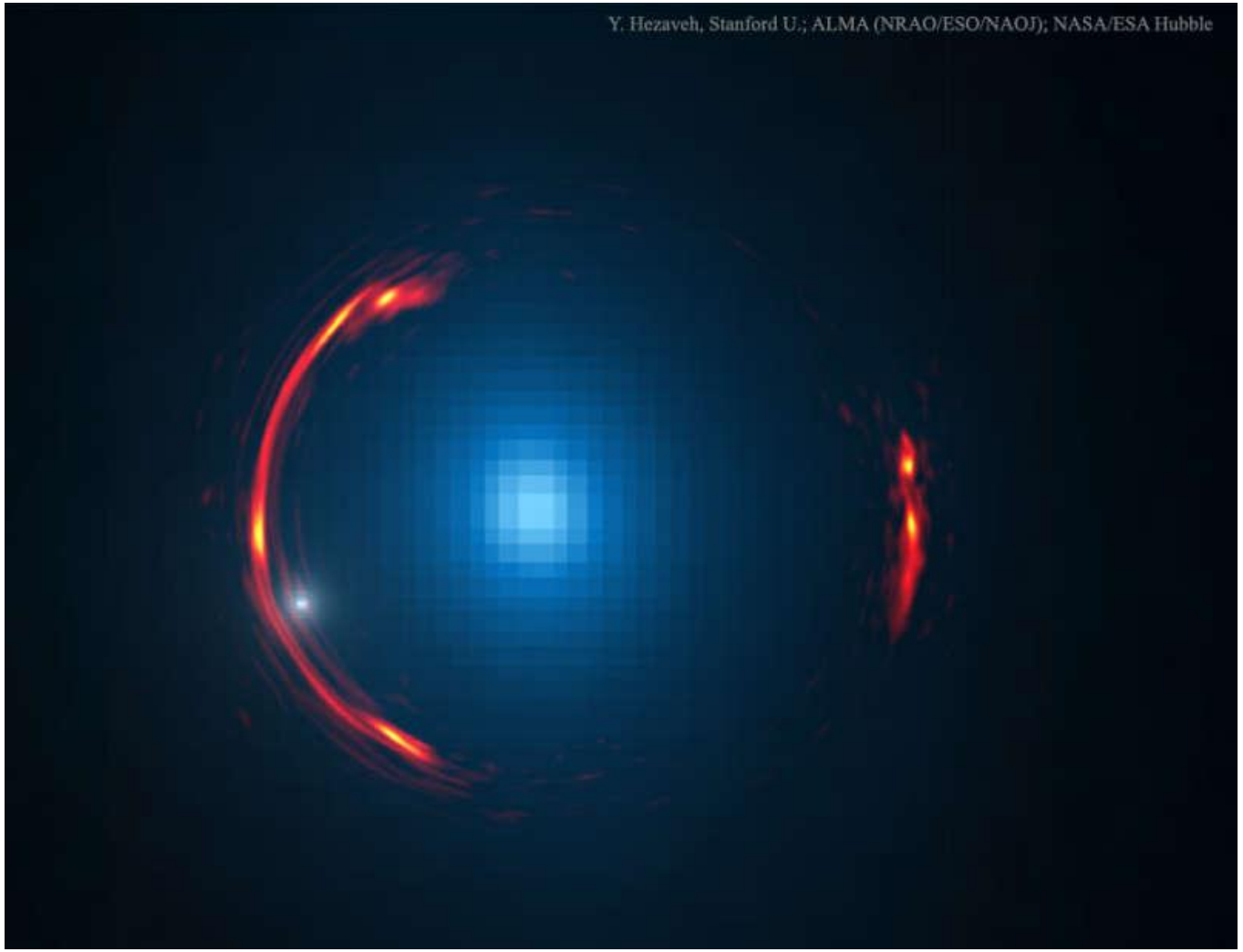

Кільце Ейнштейна, гравітаційне лінзування

Питання

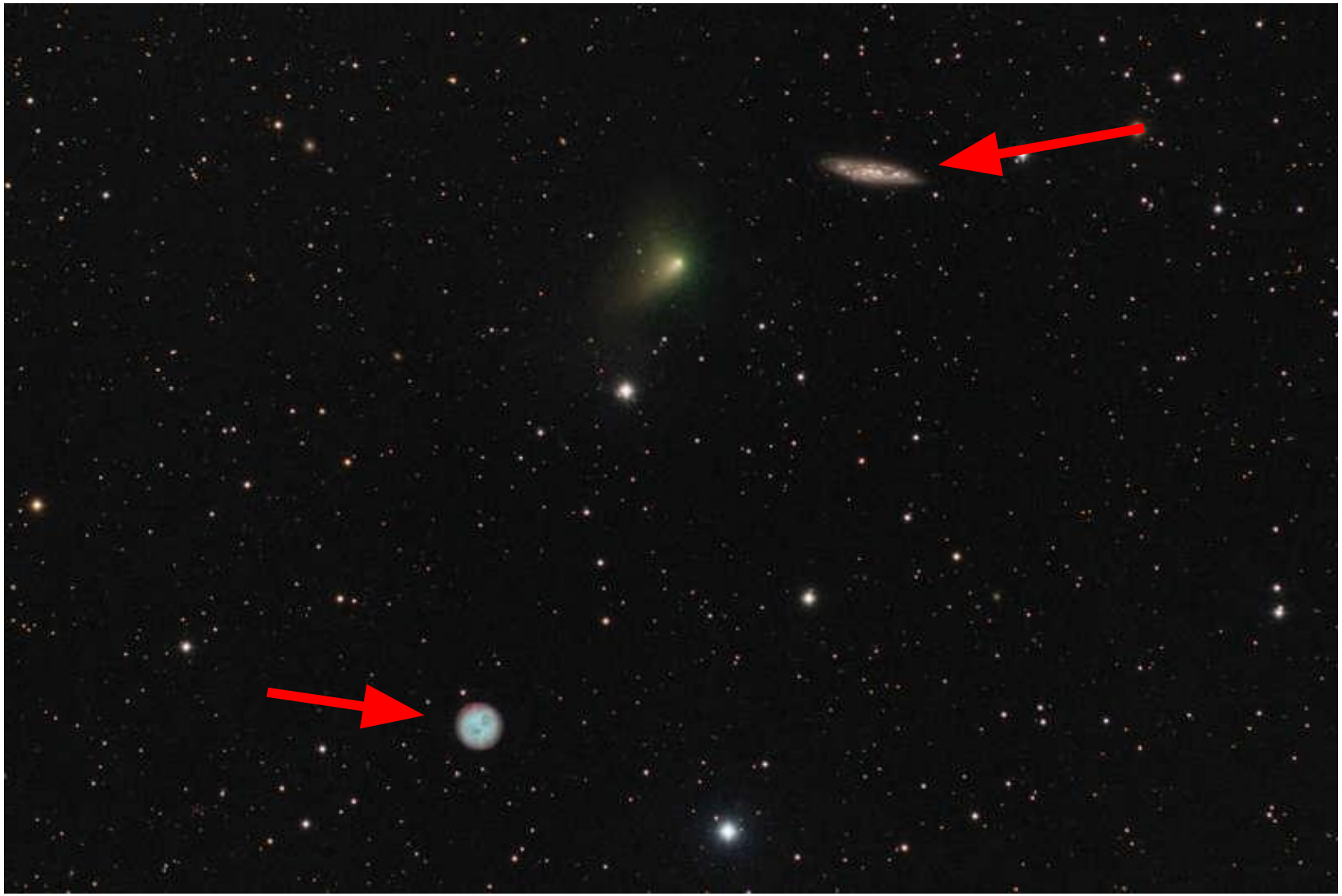

Як називаються ці об’єкти? У якому сузір’ї вони знаходяться?

Відповідь

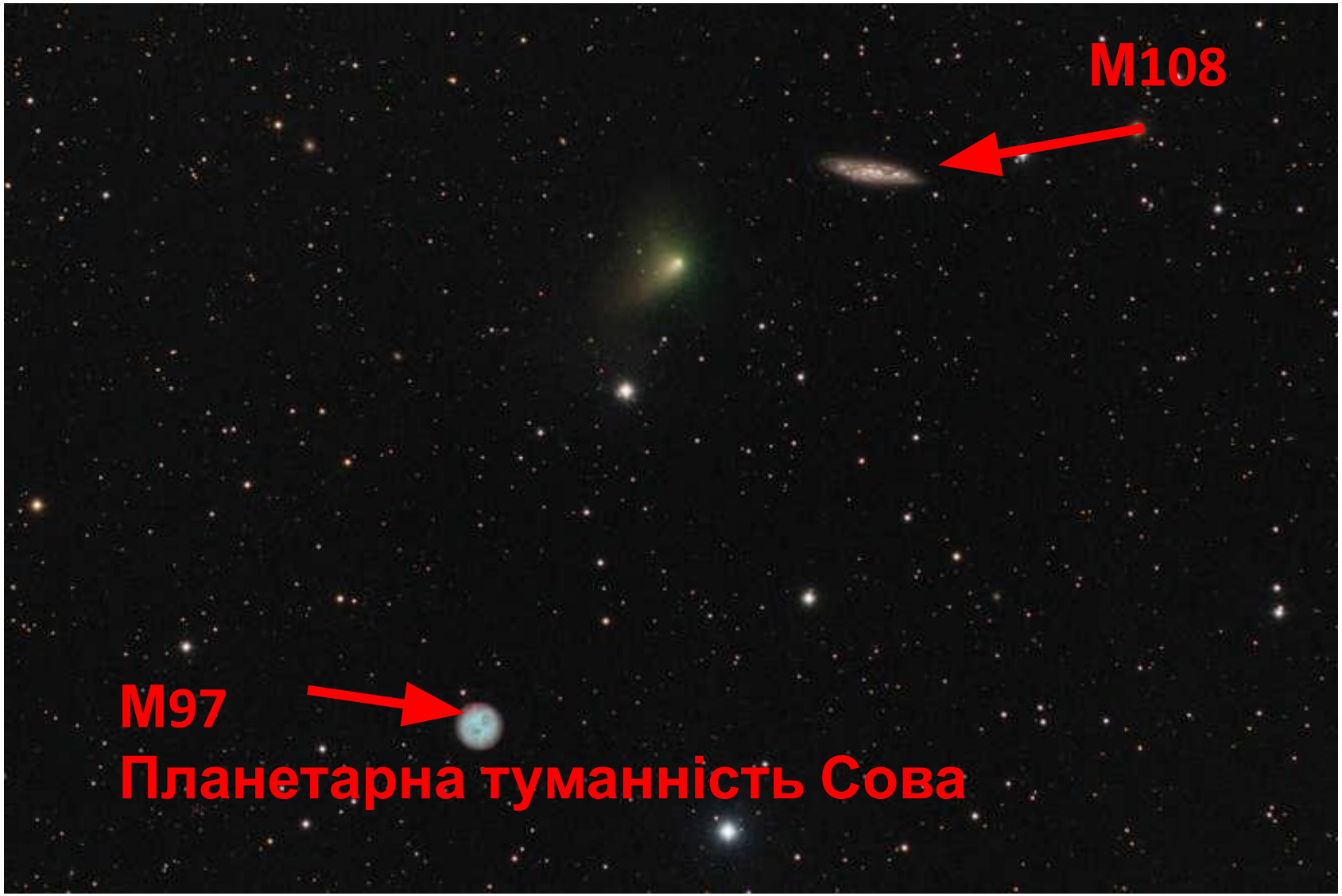

M108, M 97, UMa

Питання

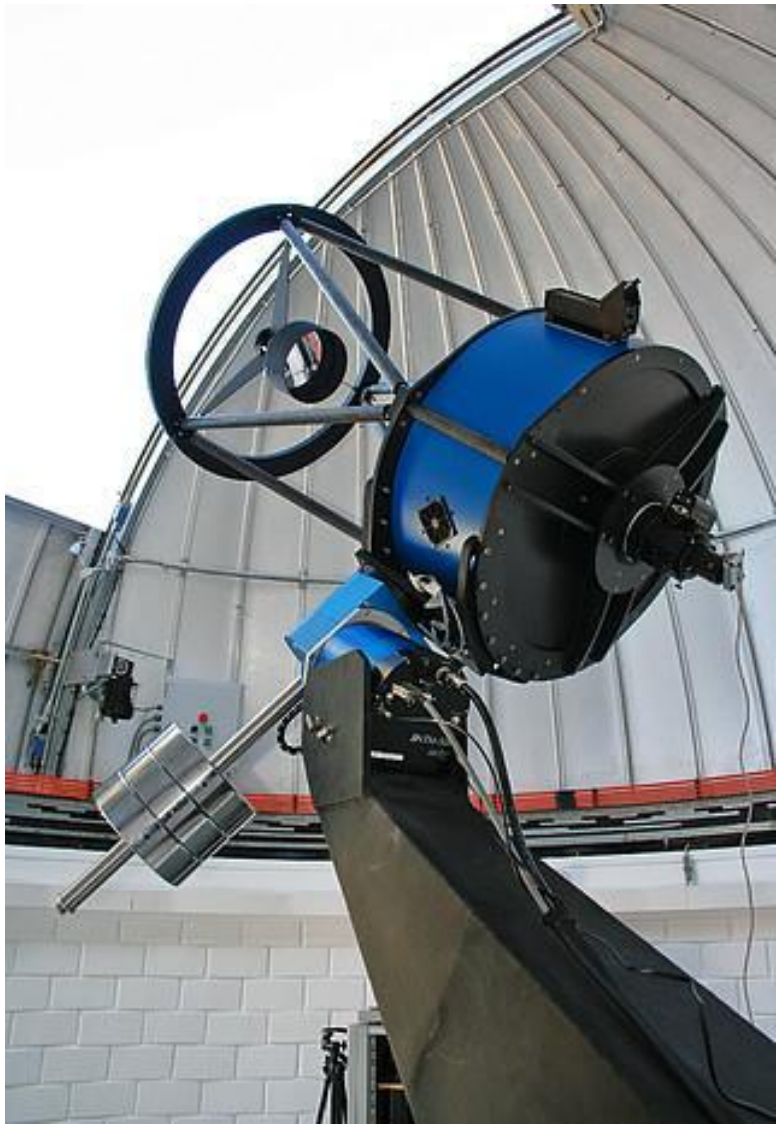

Скільки екзопланет було відкрито за допомогою цього телескопу?

Відповідь

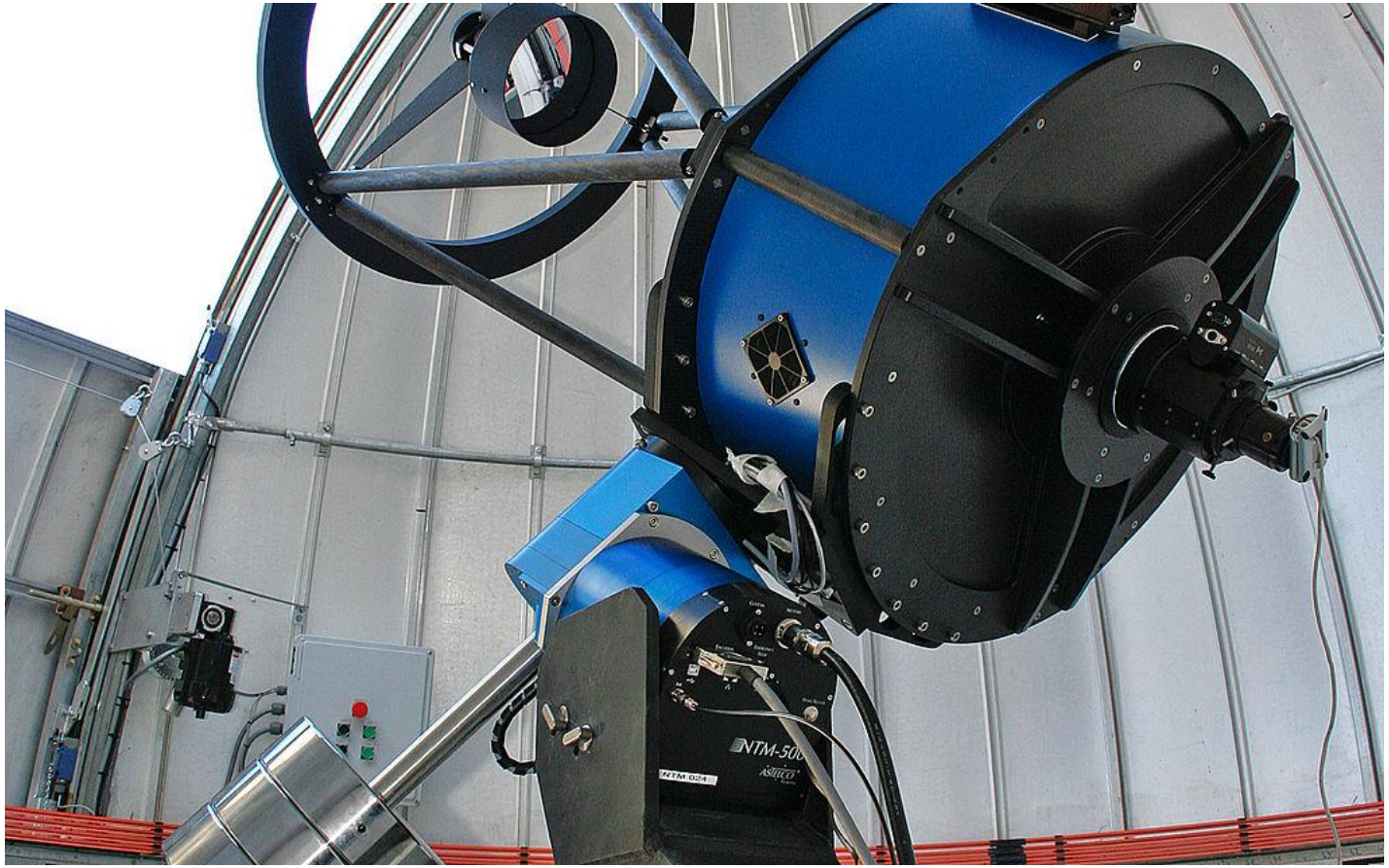

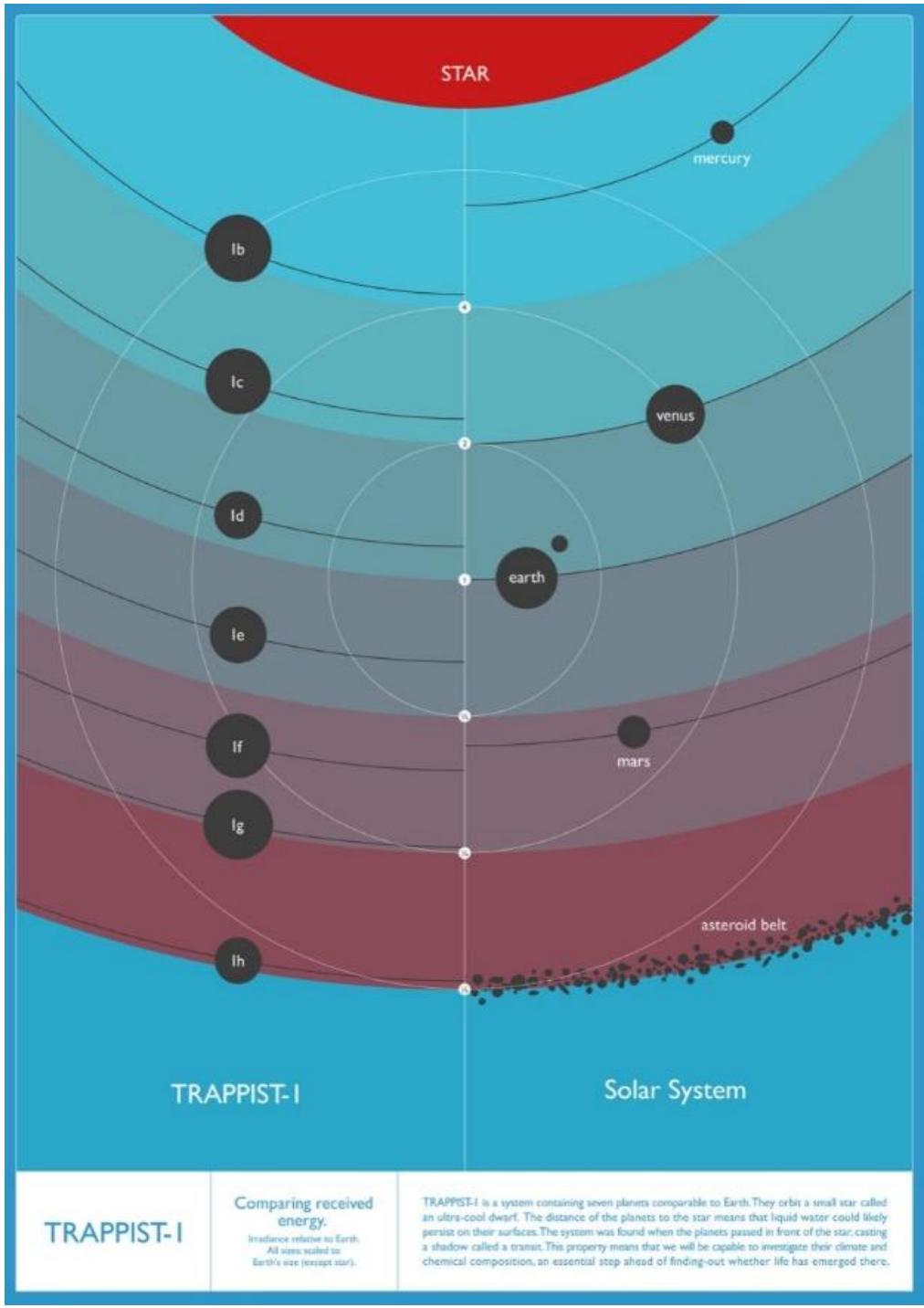

Три планети навколо системи TRAPPIST-1. Ще 4 було пізніше відкрито за допомогою інших телескопів(NASA Spitzer & VLT)

Питання

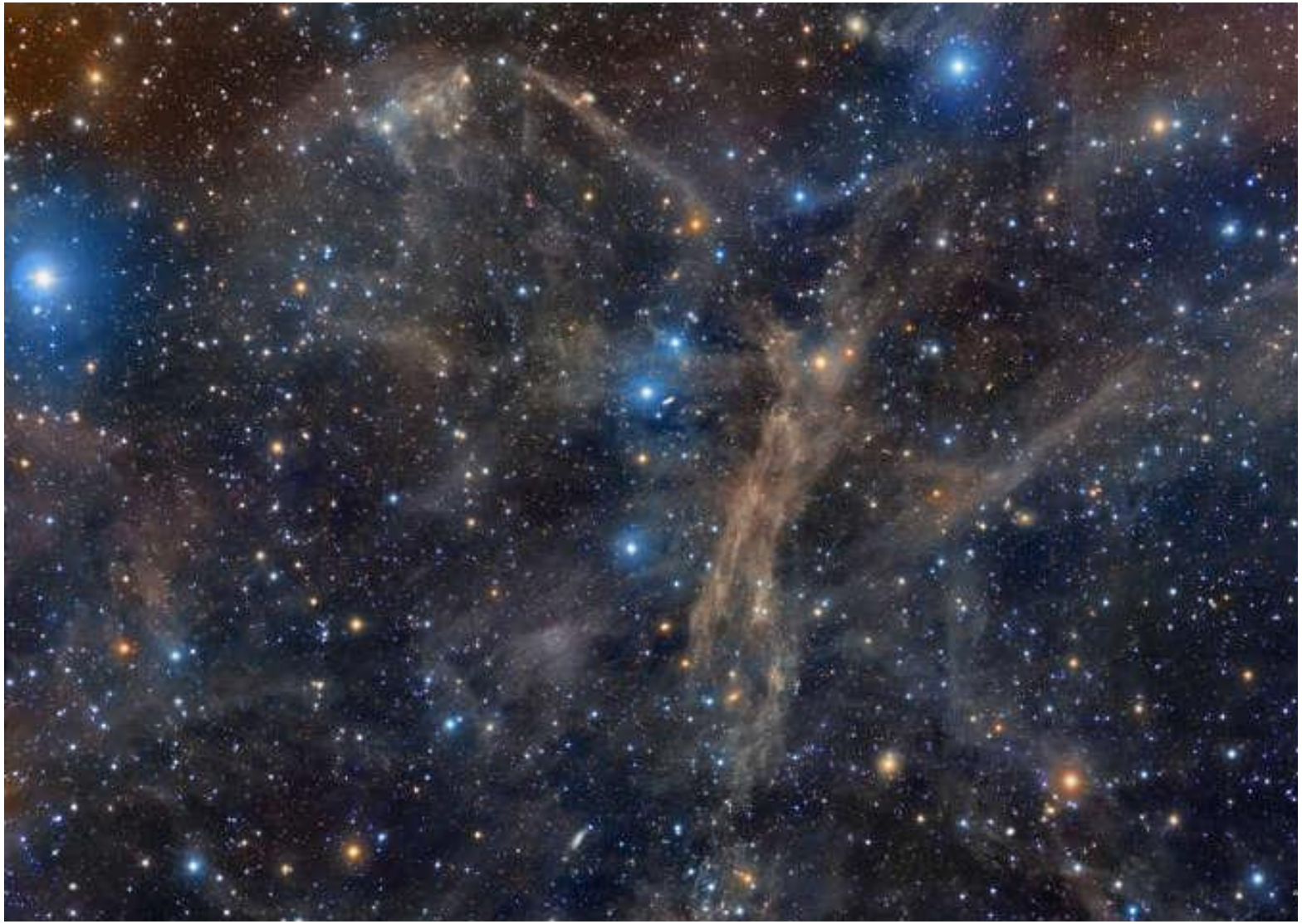

Як називається об’єкт, зображений на фото?

Відповідь

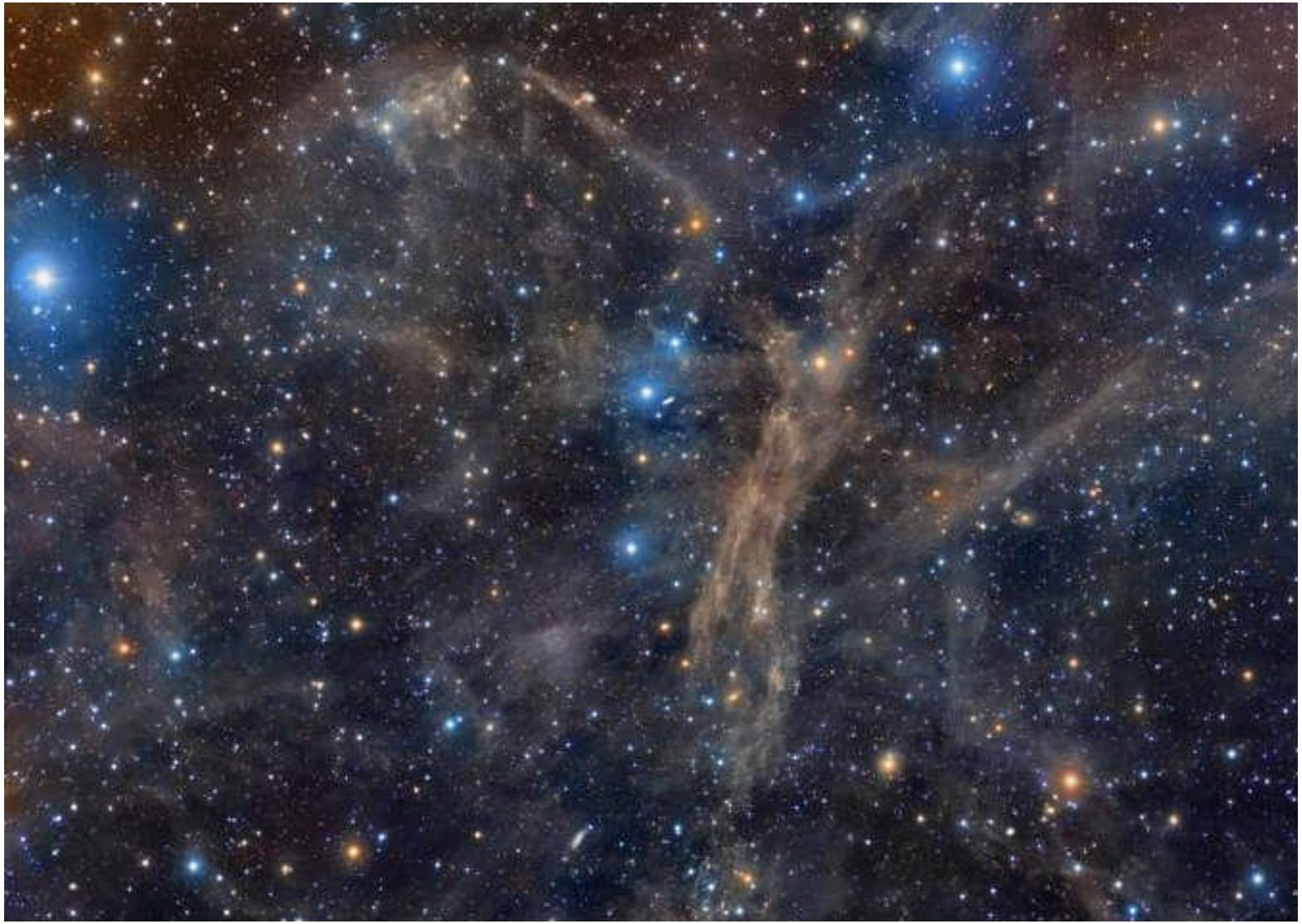

Пилова туманність «Ангел»

Питання

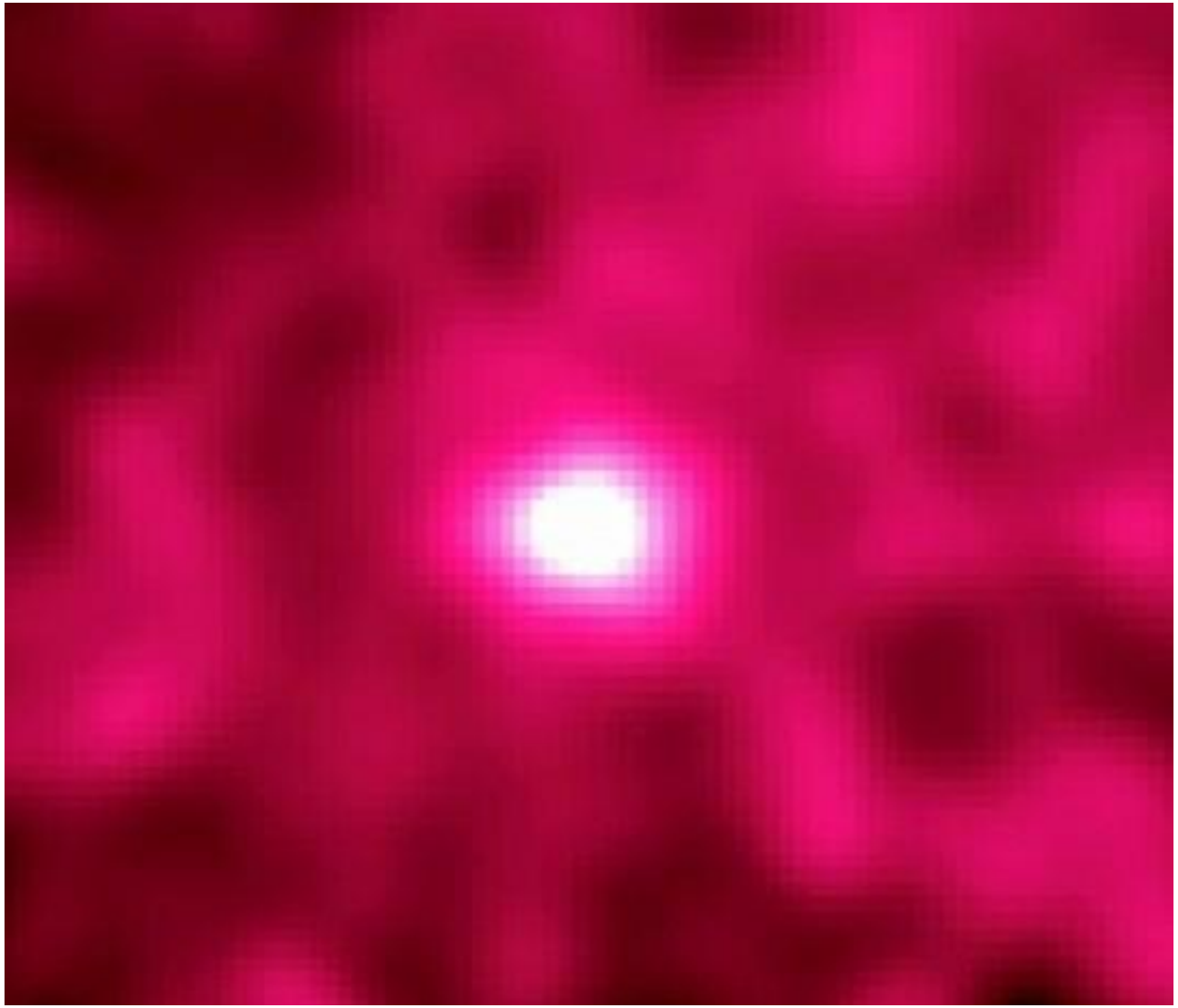

Назвіть об’єкт, зображений на фото.

Відповідь

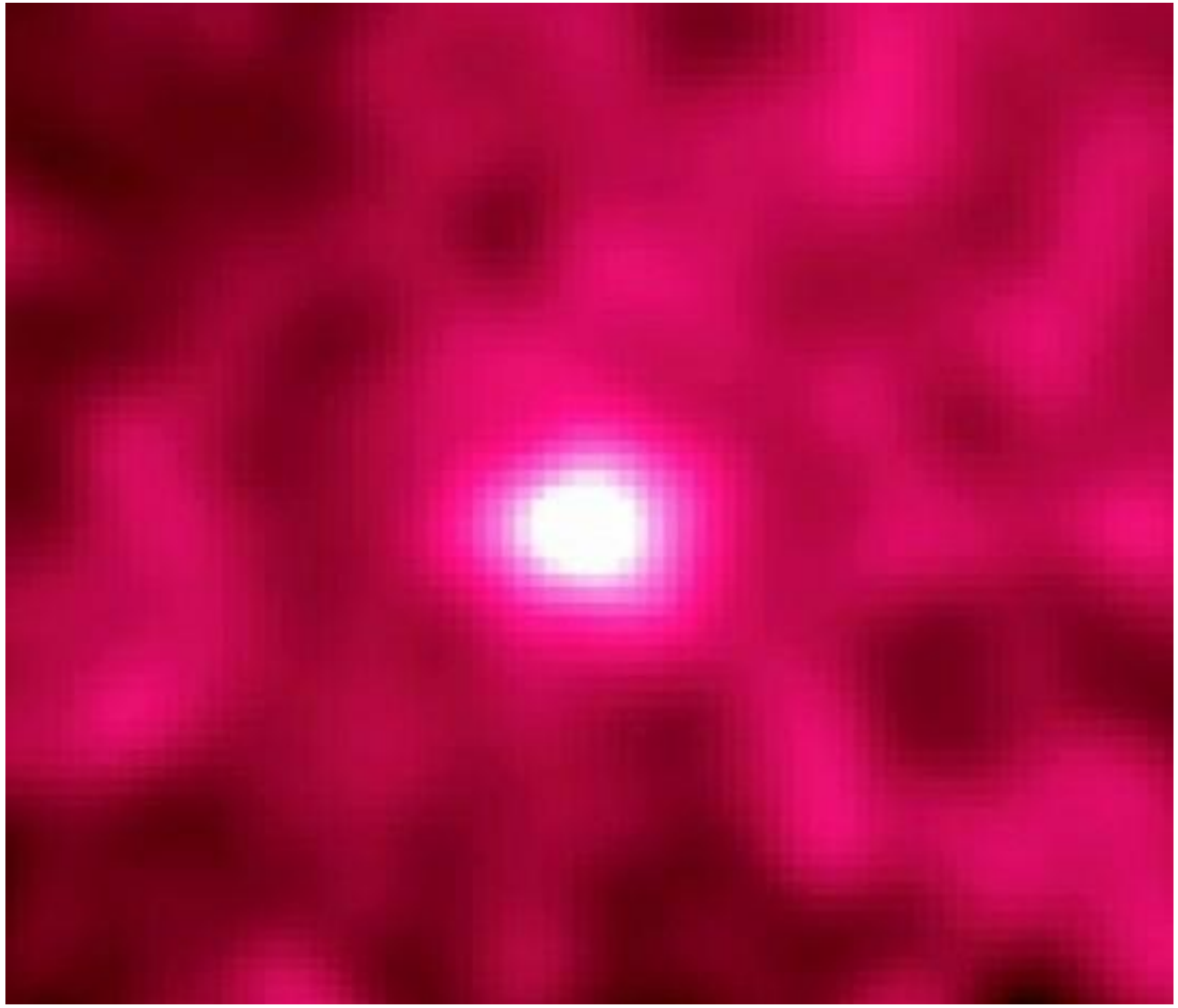

Місяць (у гама-діапазоні; перший знімок в історії людства, отриманий за допомогою EGRET; 1991-1994 рр.)

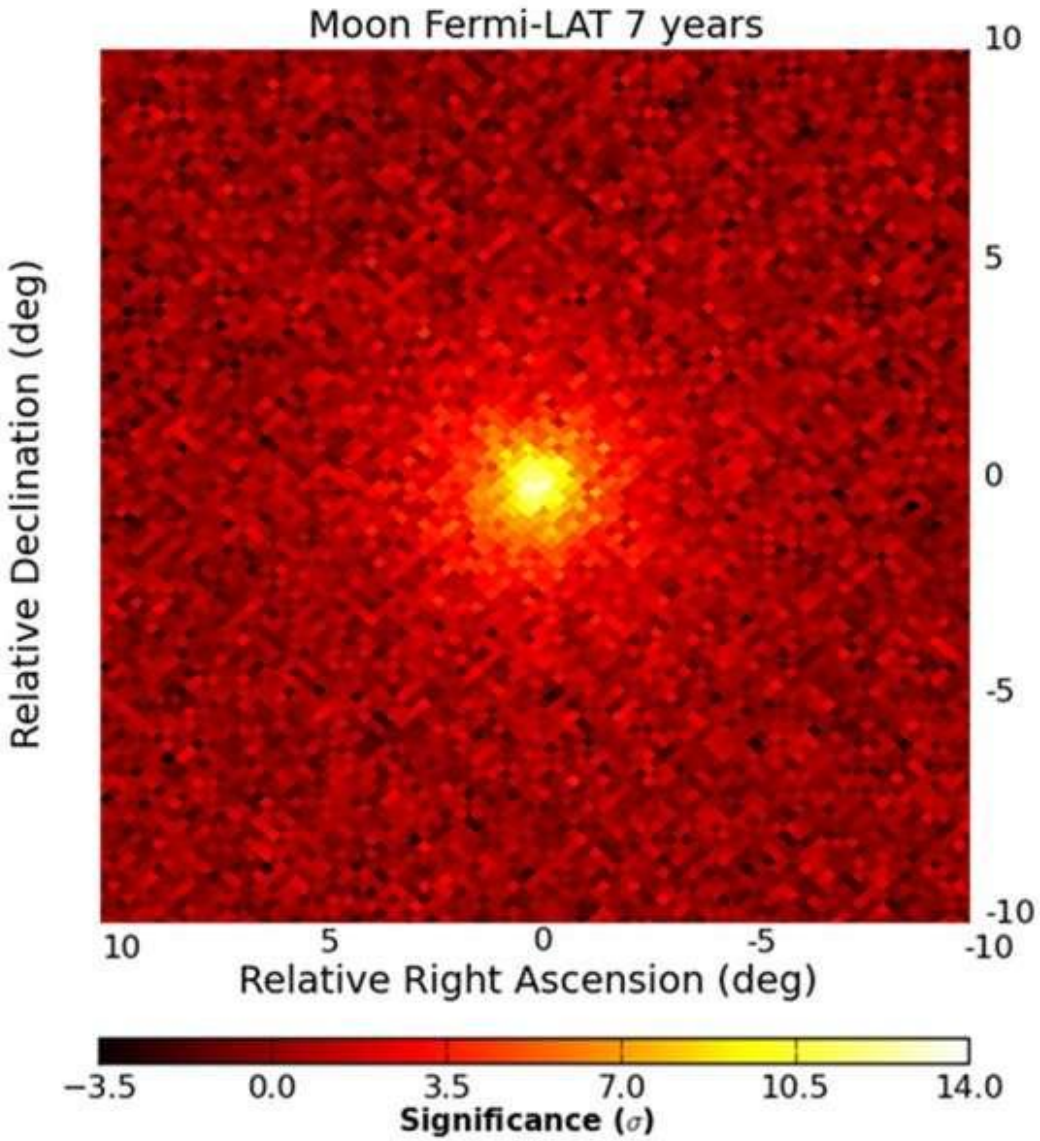

Більш нове зображення зображення Місяця у гама-діапазоні, отримане телескопом LAT космічної гама-обсерватоії Фермі, 2007-2015

Питання

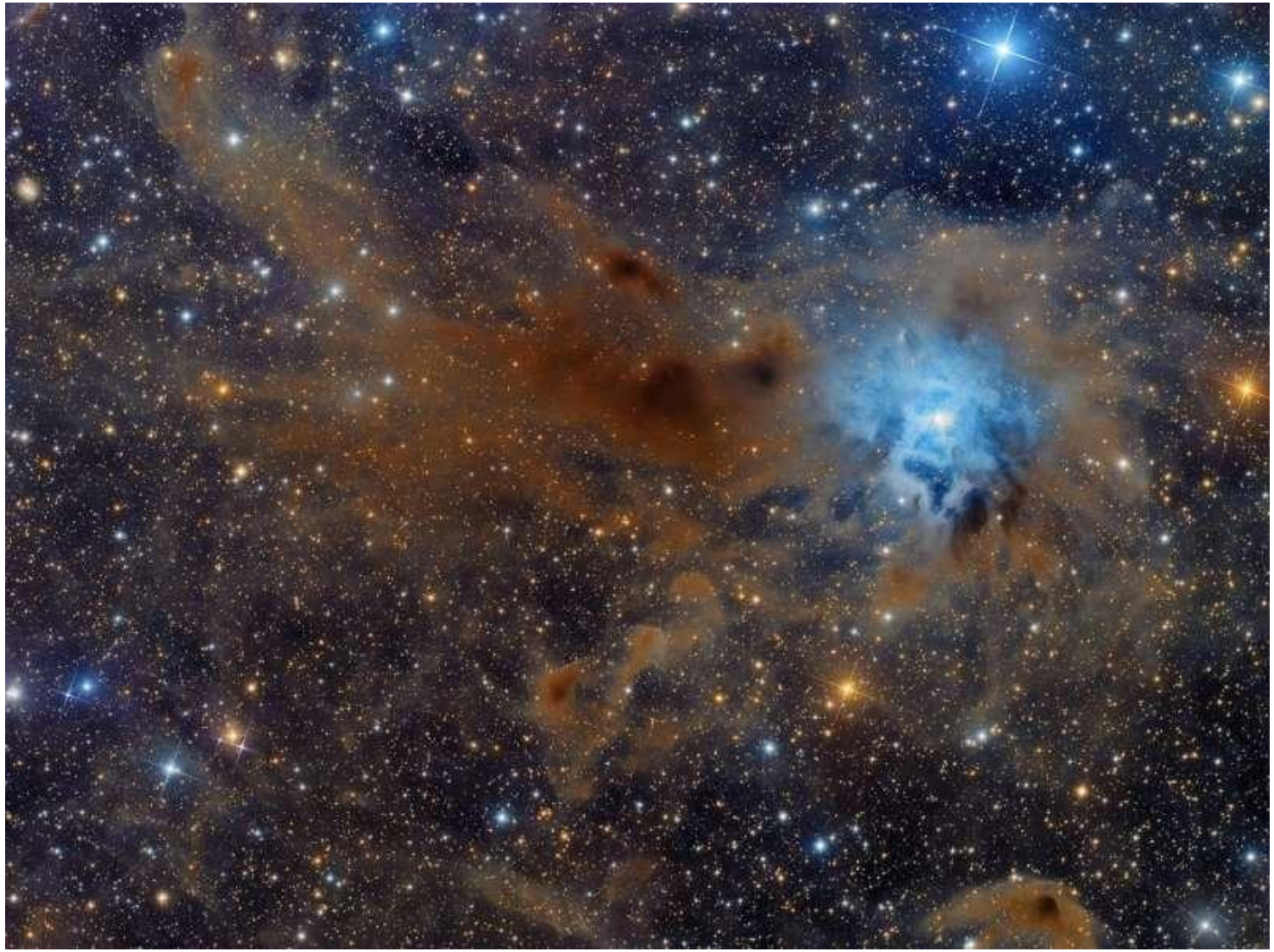

Назвіть об’єкт, зображений на фото.

Відповідь

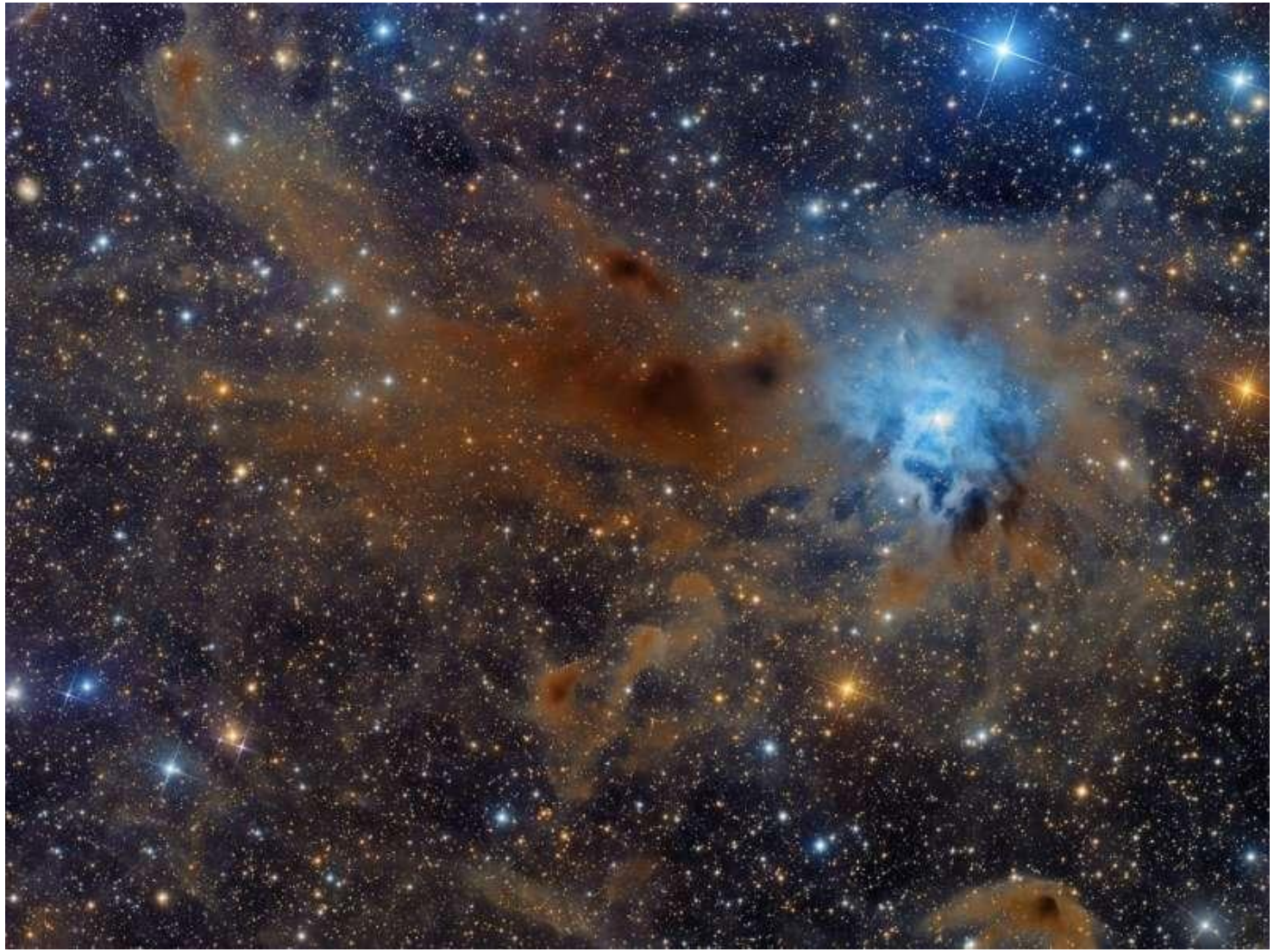

NGC 7023: туманність Ірис, сузір’я Цефей (Cep)

Питання

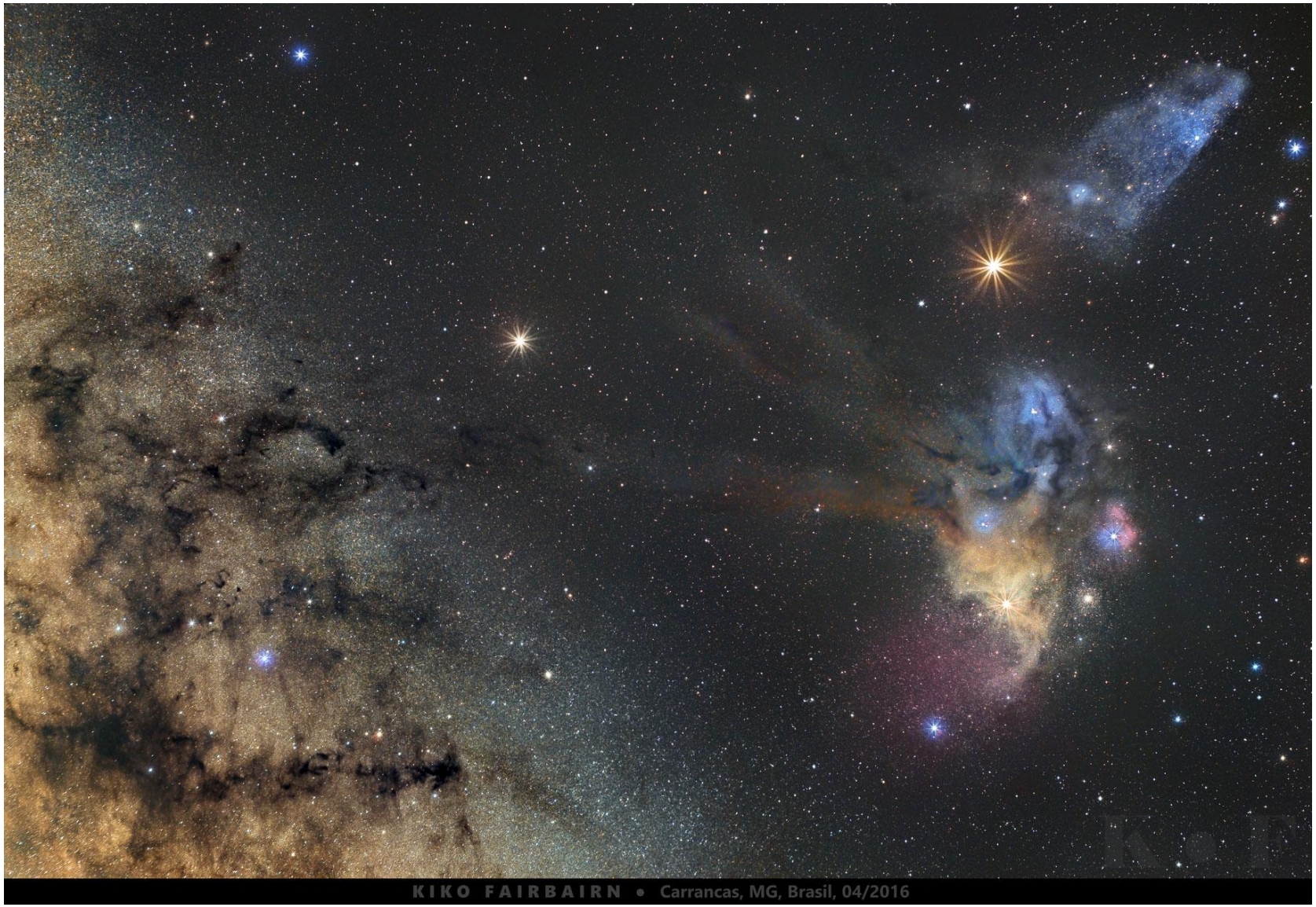

Скільки об’єктів, що належать Сонячній системі, можна побачити на фото? Назвіть їх.

Відповідь

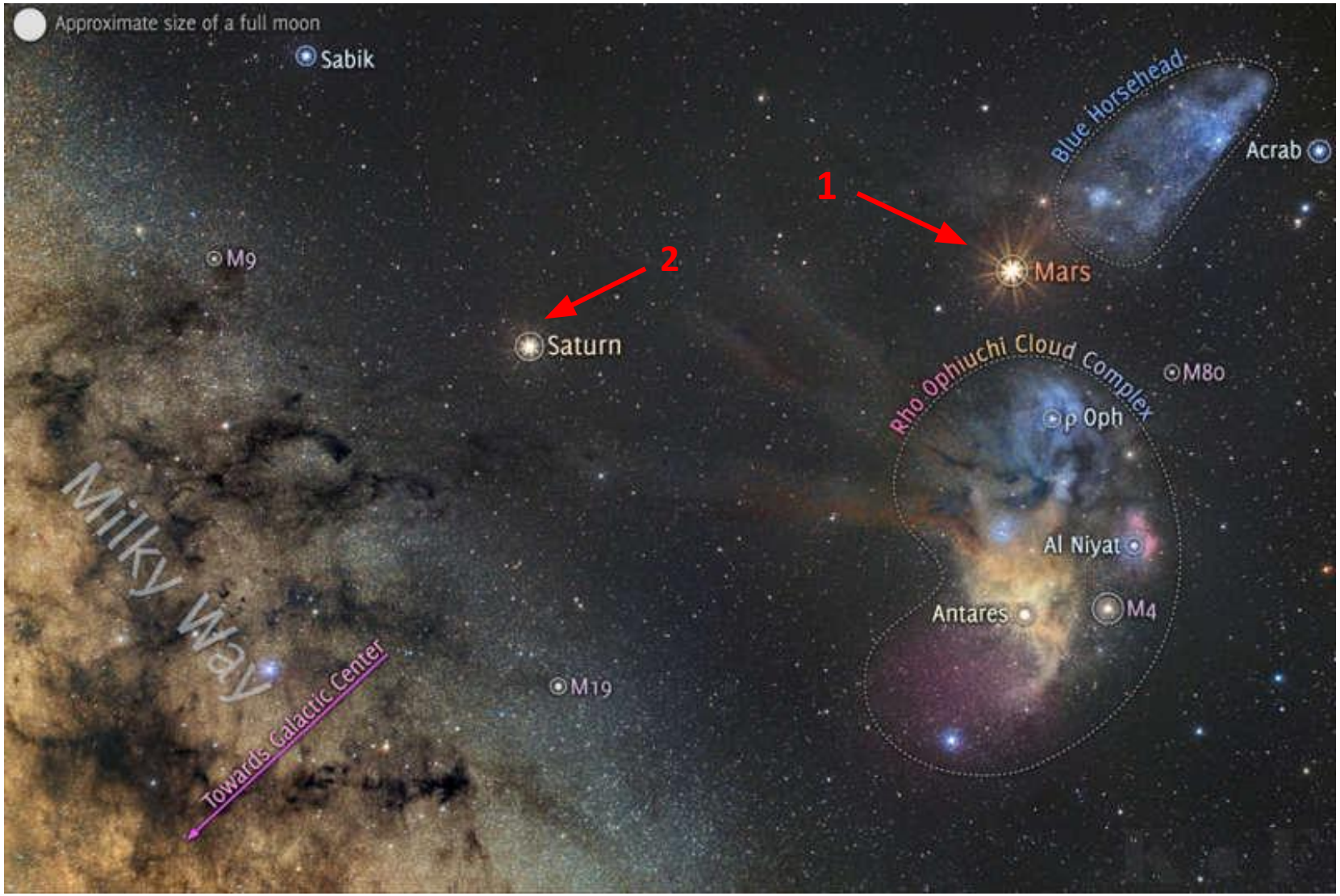

Марс та Сатурн

Питання

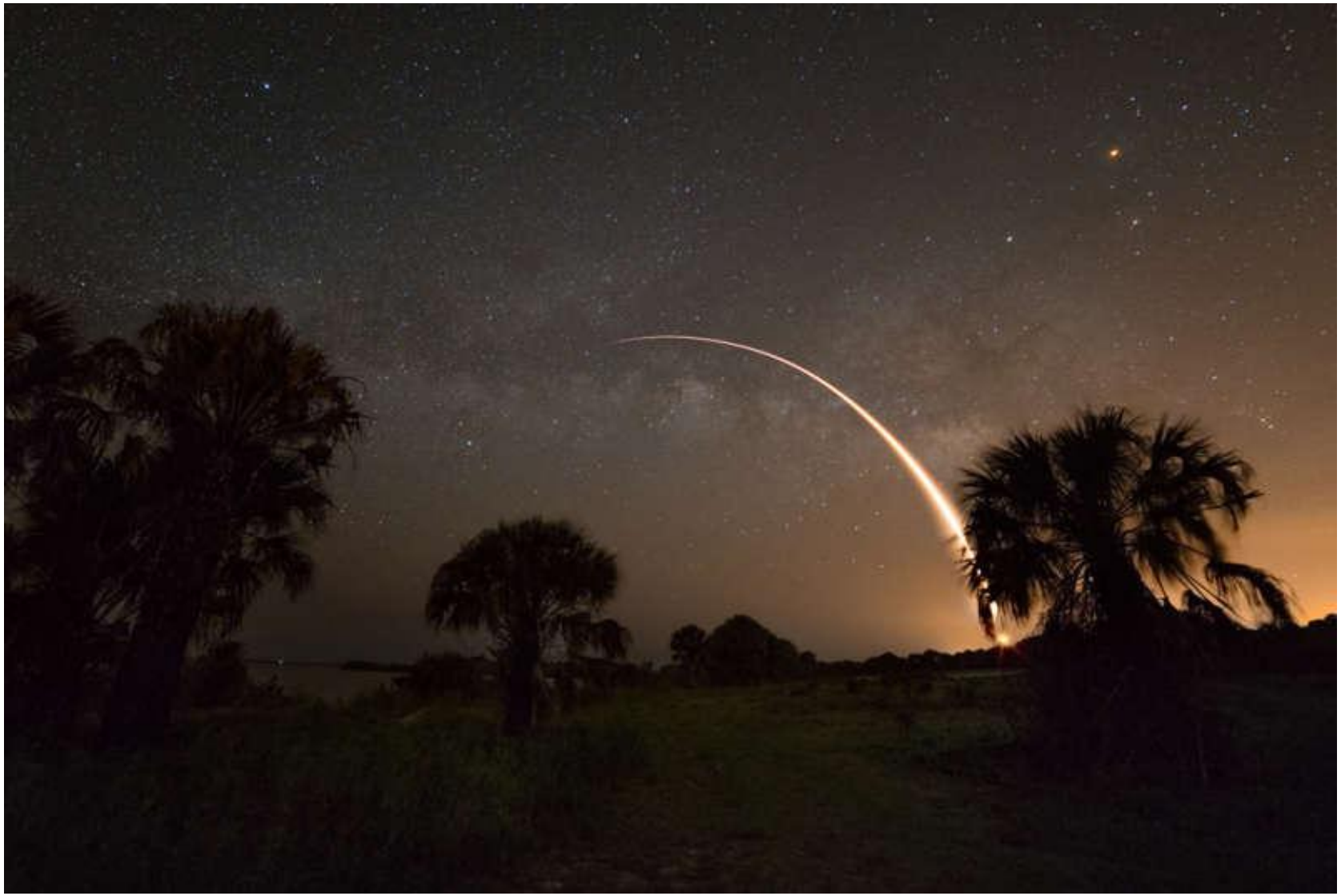

Скільки об’єктів на небі, що належать Сонячній системі, можна побачити на фото? Назвіть їх.

Відповідь

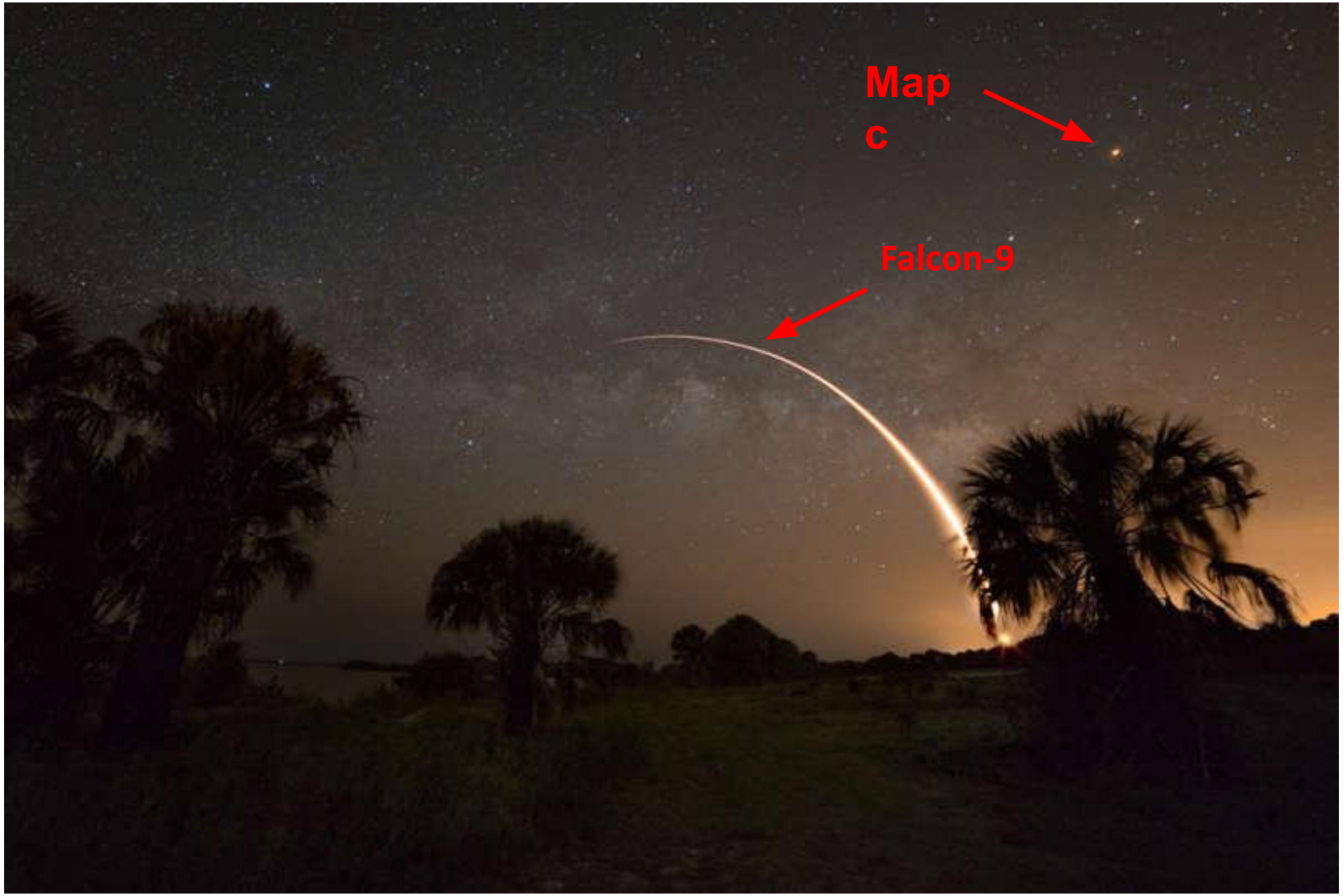

Марс та Falcon-9

Питання

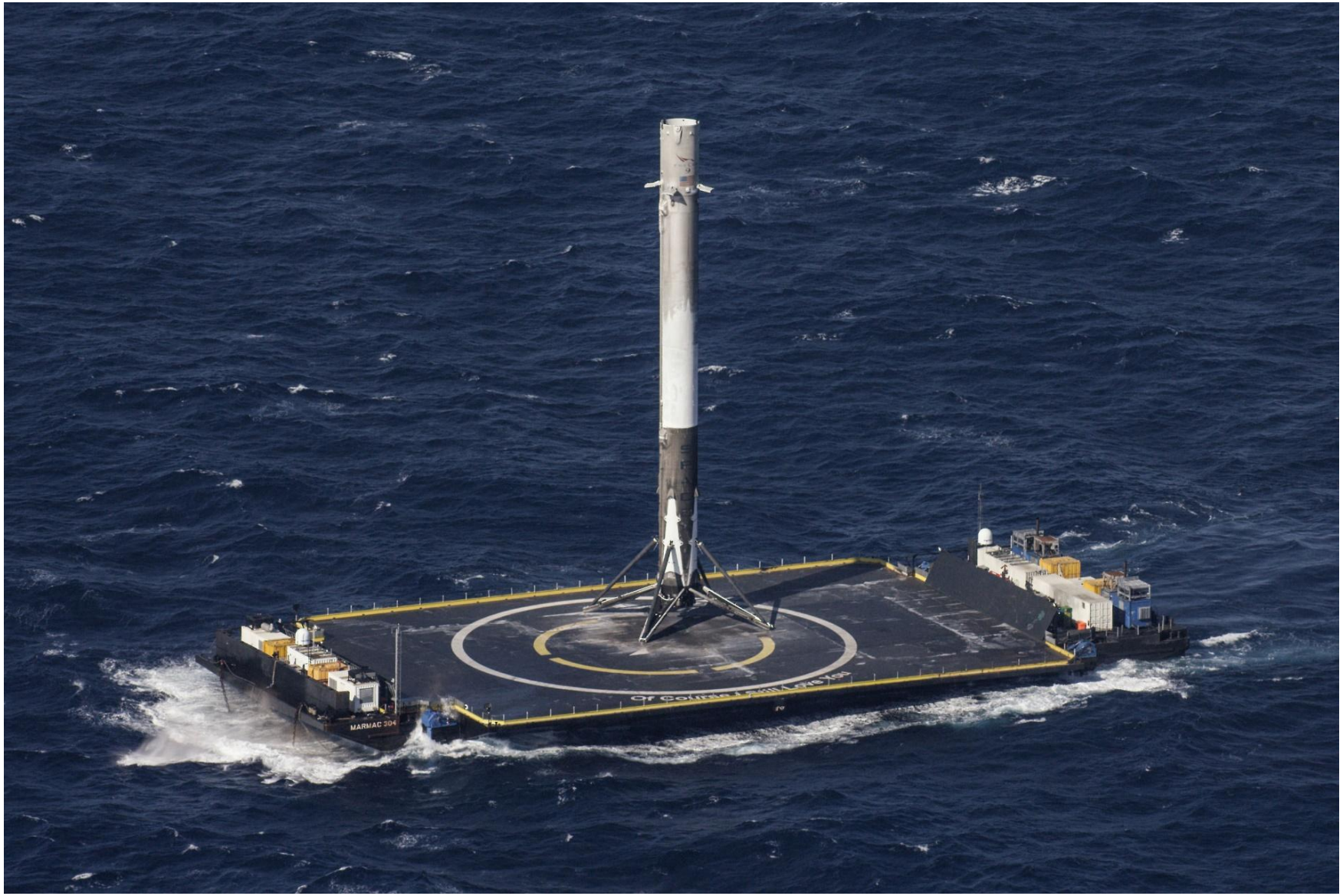

Як називається платформа, на яку вперше була здійснена морська посадка ступені ракети?

Відповідь

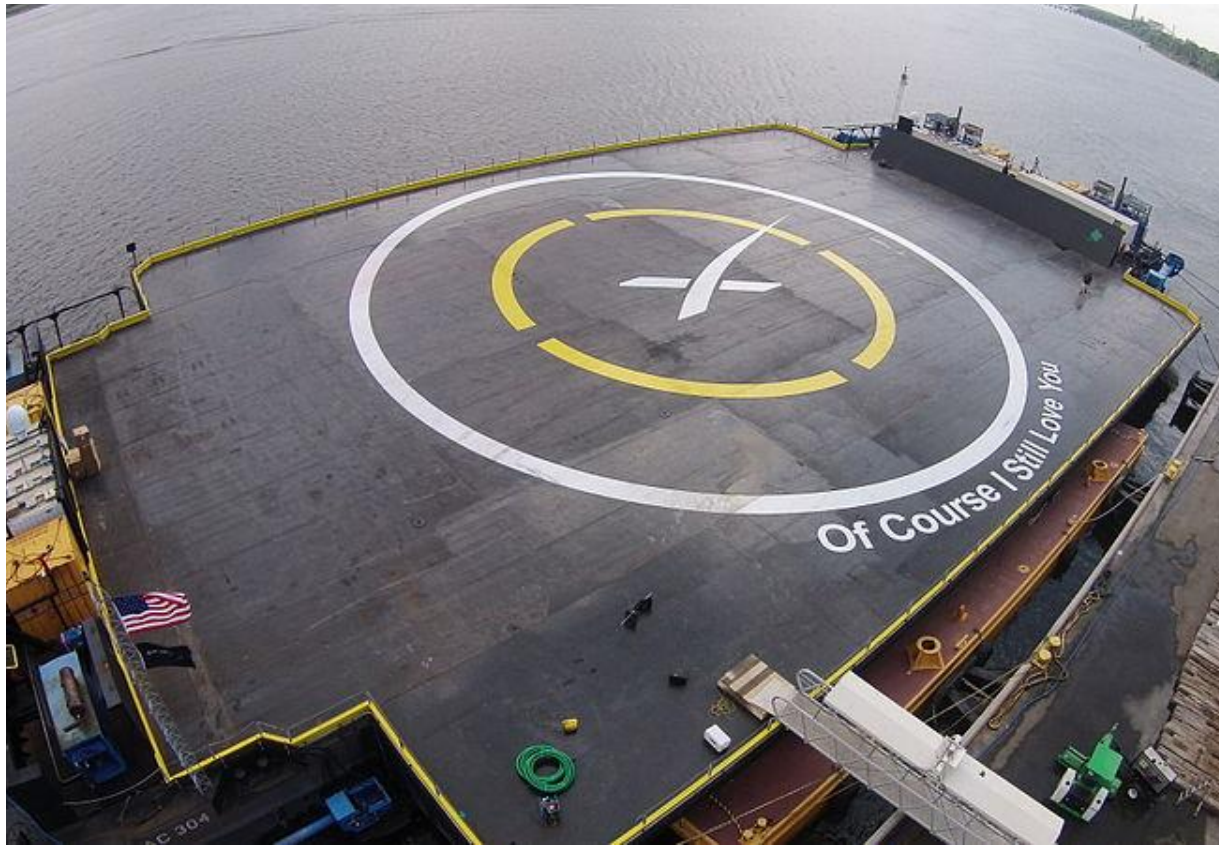

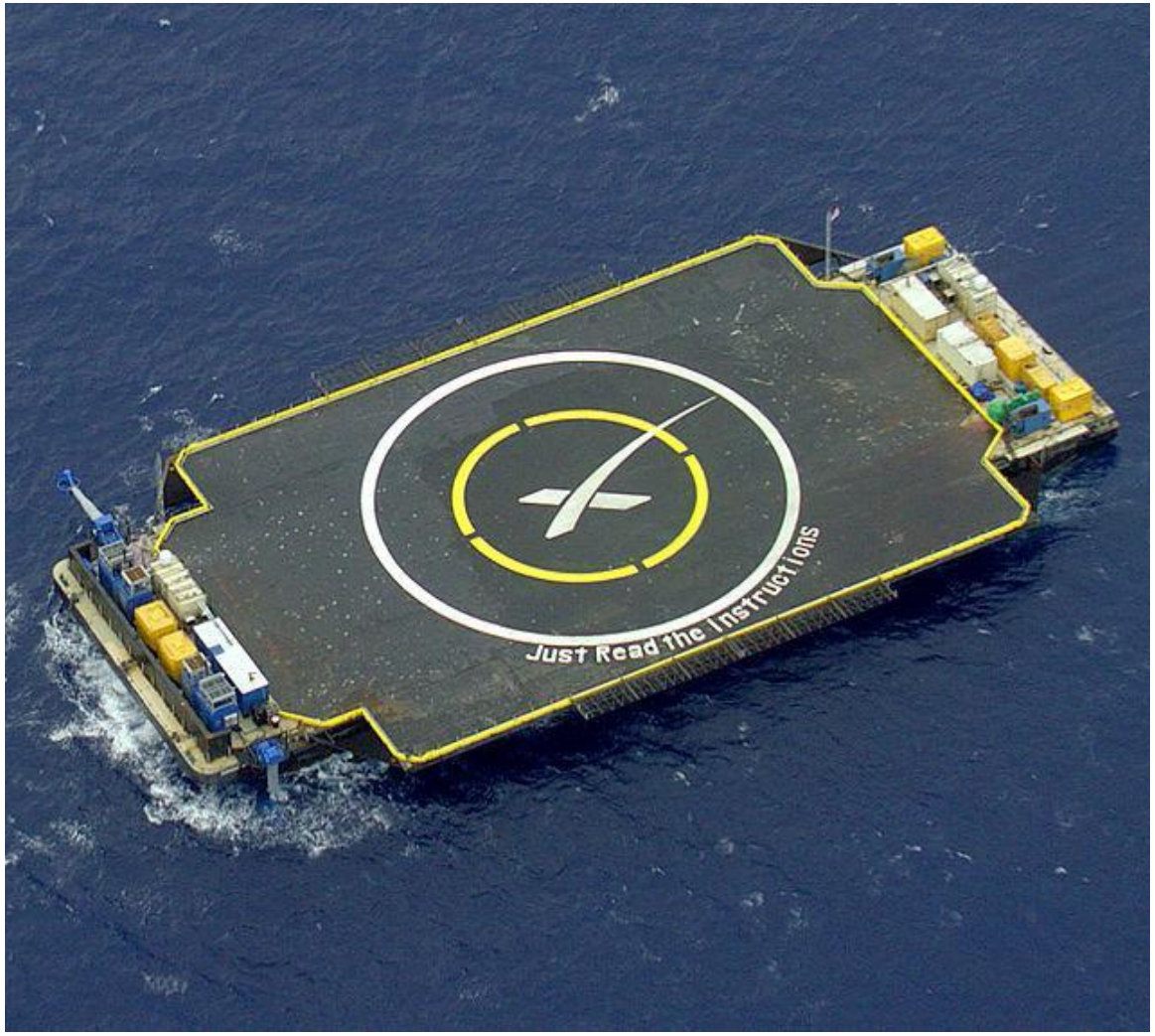

Компанія SpaceX створила дві баржі для посадки першого ступеня власних ракет. Перша успішна посадка ступеня ракети-носія відбулася 8 квітня 2016 року на баржу Of course I still love you. Інша баржа називається Just read the instructions

Питання

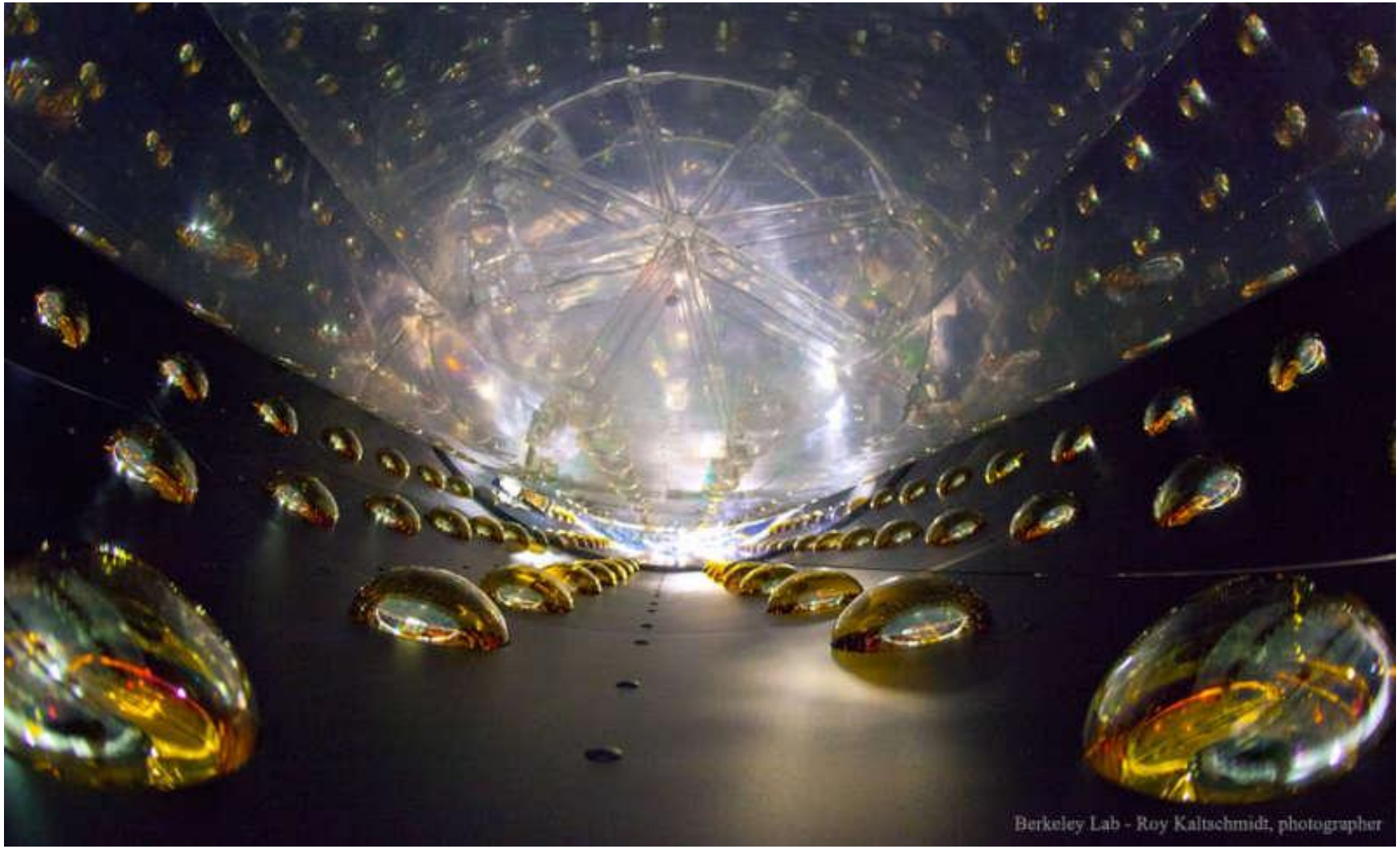

Назвіть прилад, зображений на малюнку

Відповідь

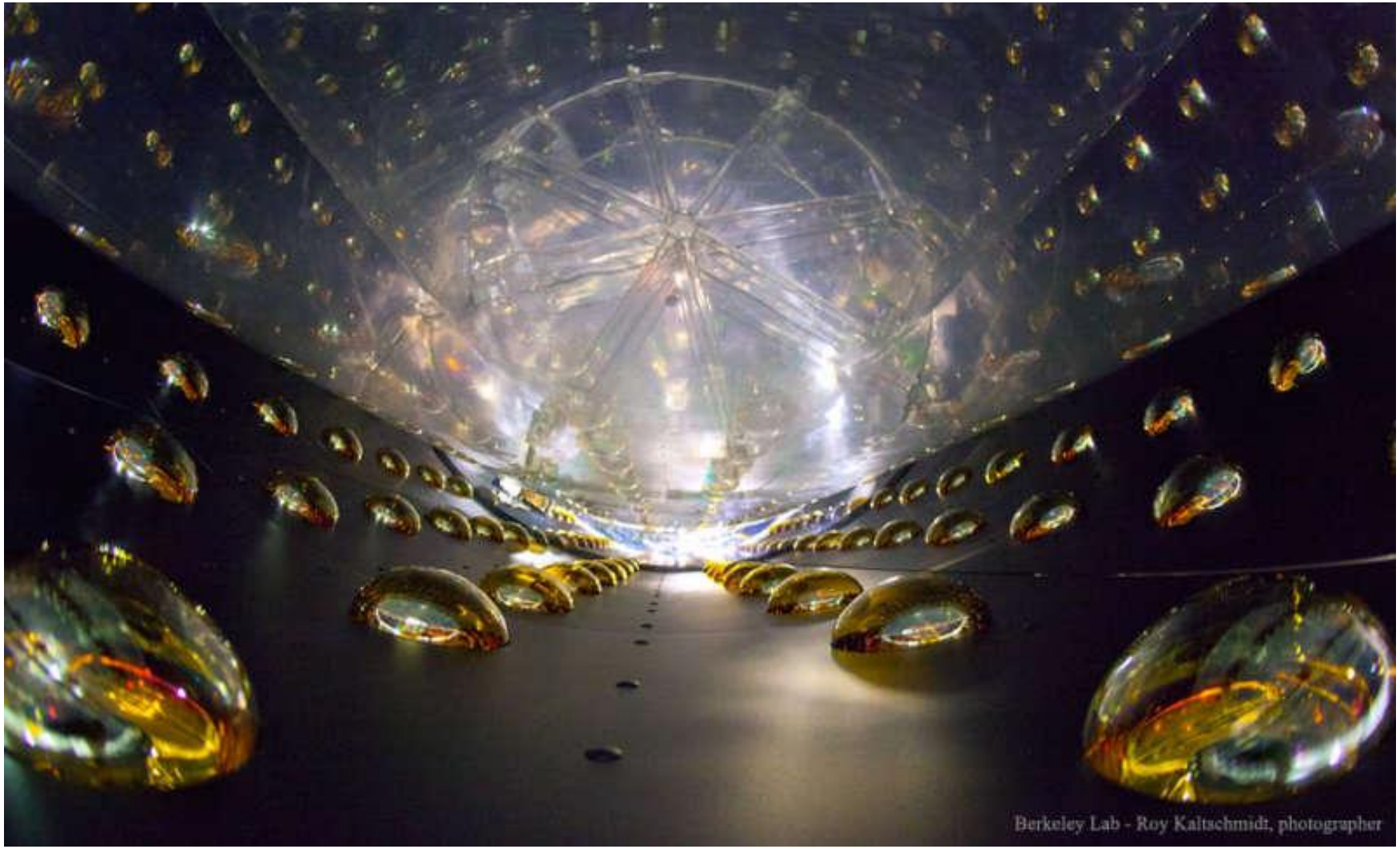

Детектор антинейтрино Дайя Бей, Китай
Вид зсередини

Питання

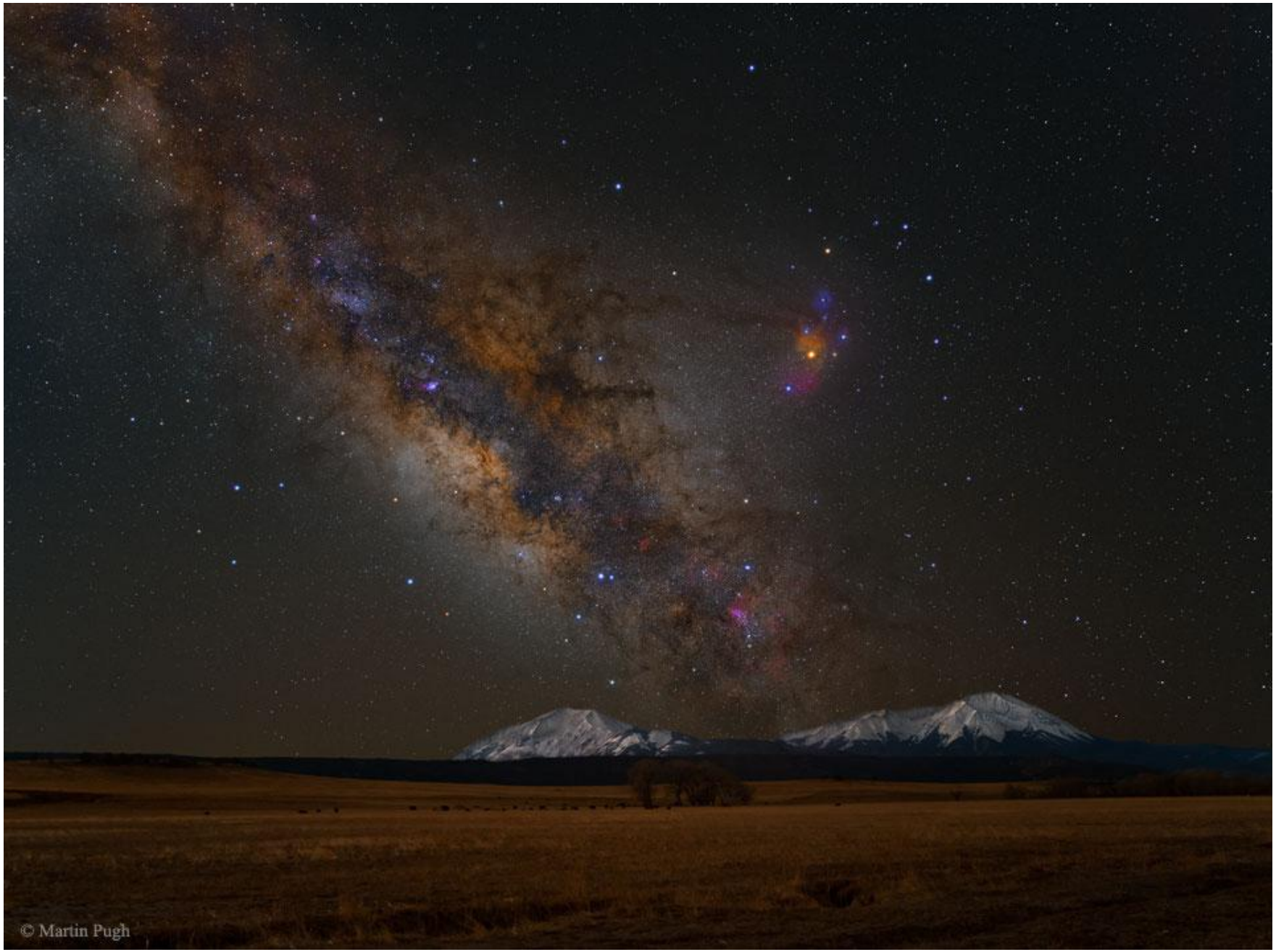

Назвіть сузір’я, що можна побачити на фото

Відповідь

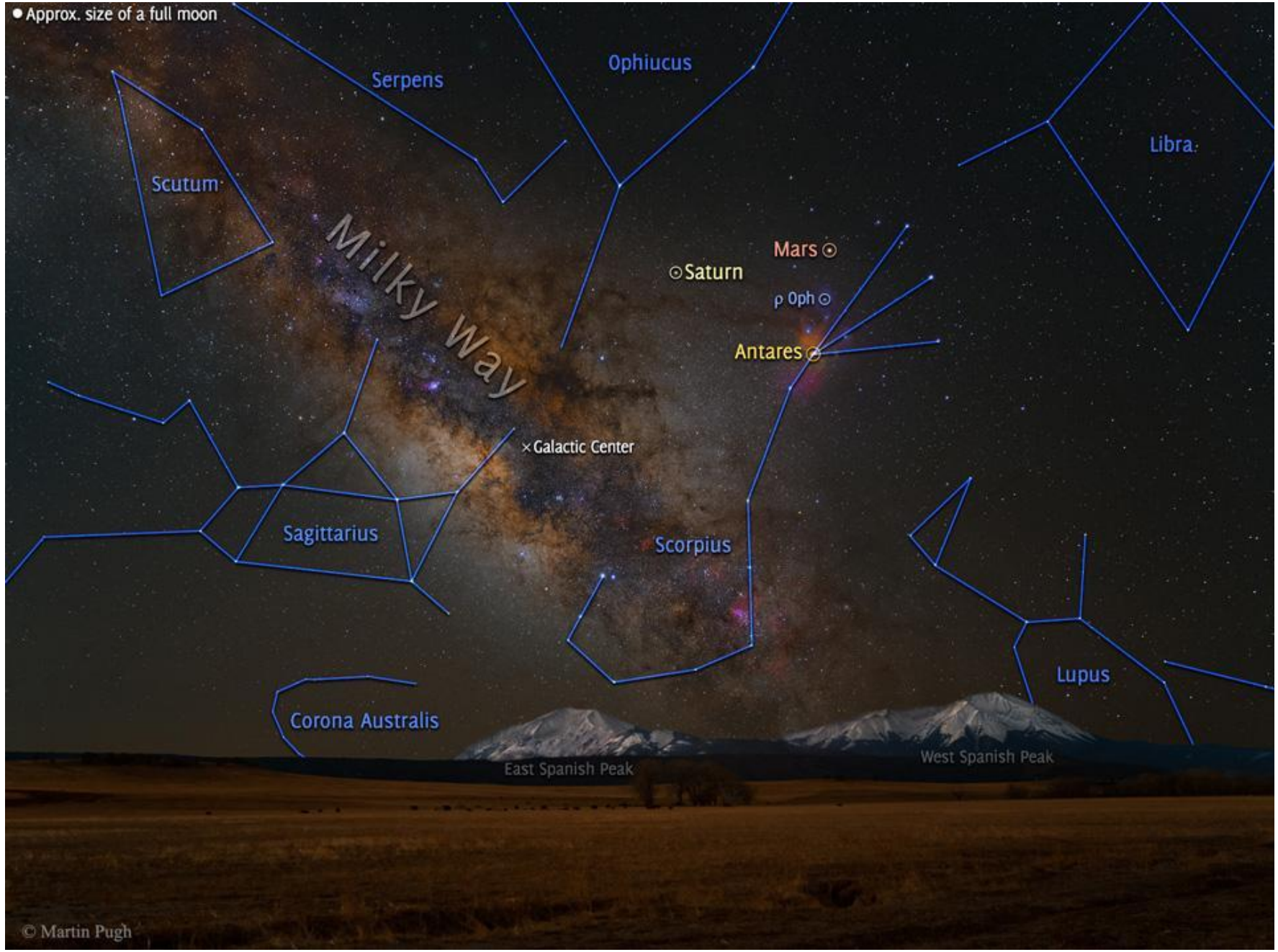
Approx. size of a full moon
Serpens
Ophiucus
Libra
Scutum
Milky Way
Mars
Saturn
ρ Oph
Antares
Galactic Center
Sagittarius
Scorpius
Lupus
Corona Australis
East Spanish Peak
West Spanish Peak
© Martin Pugh

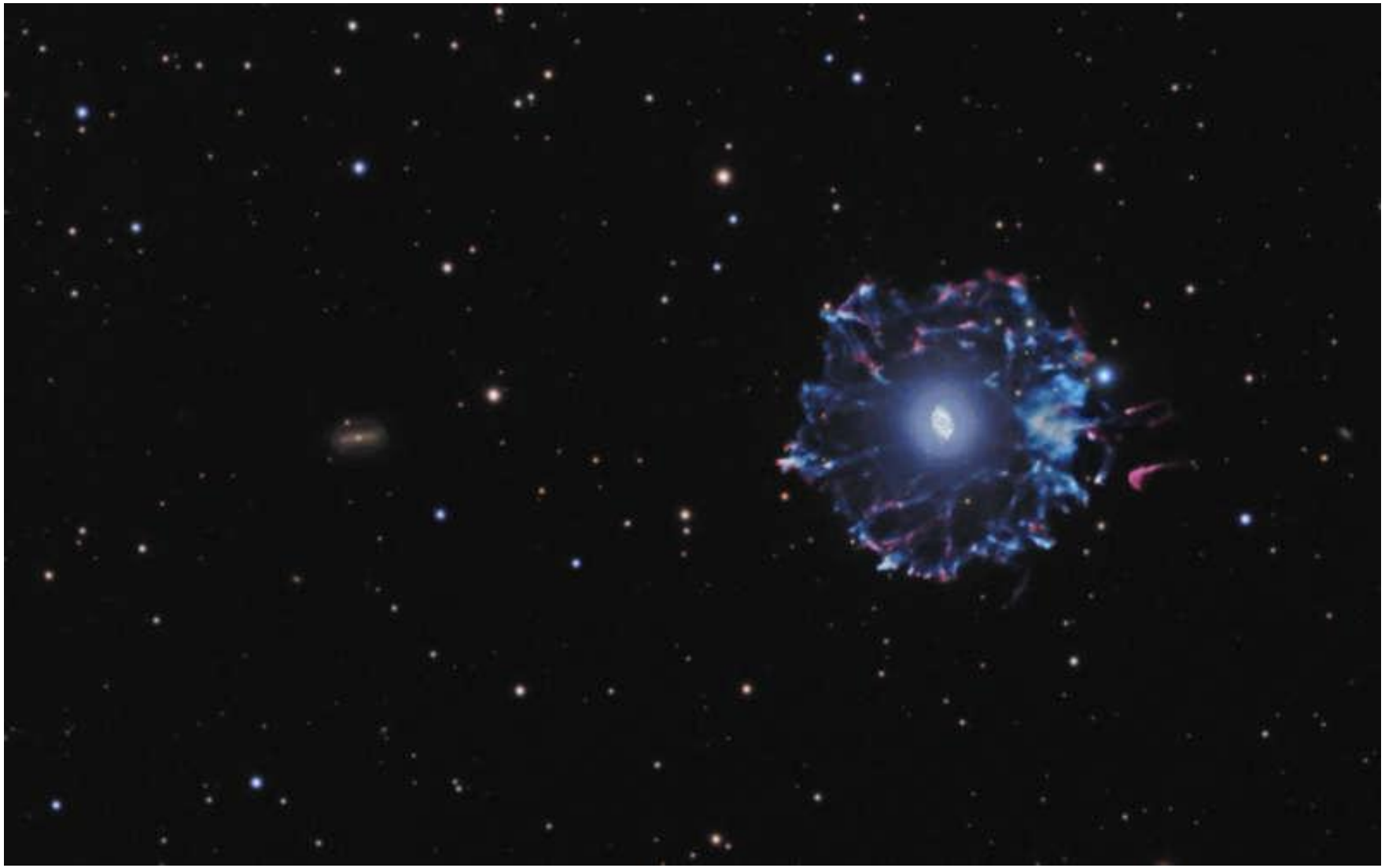

Питання

Назвіть об’єкт, зображений на фото

Відповідь

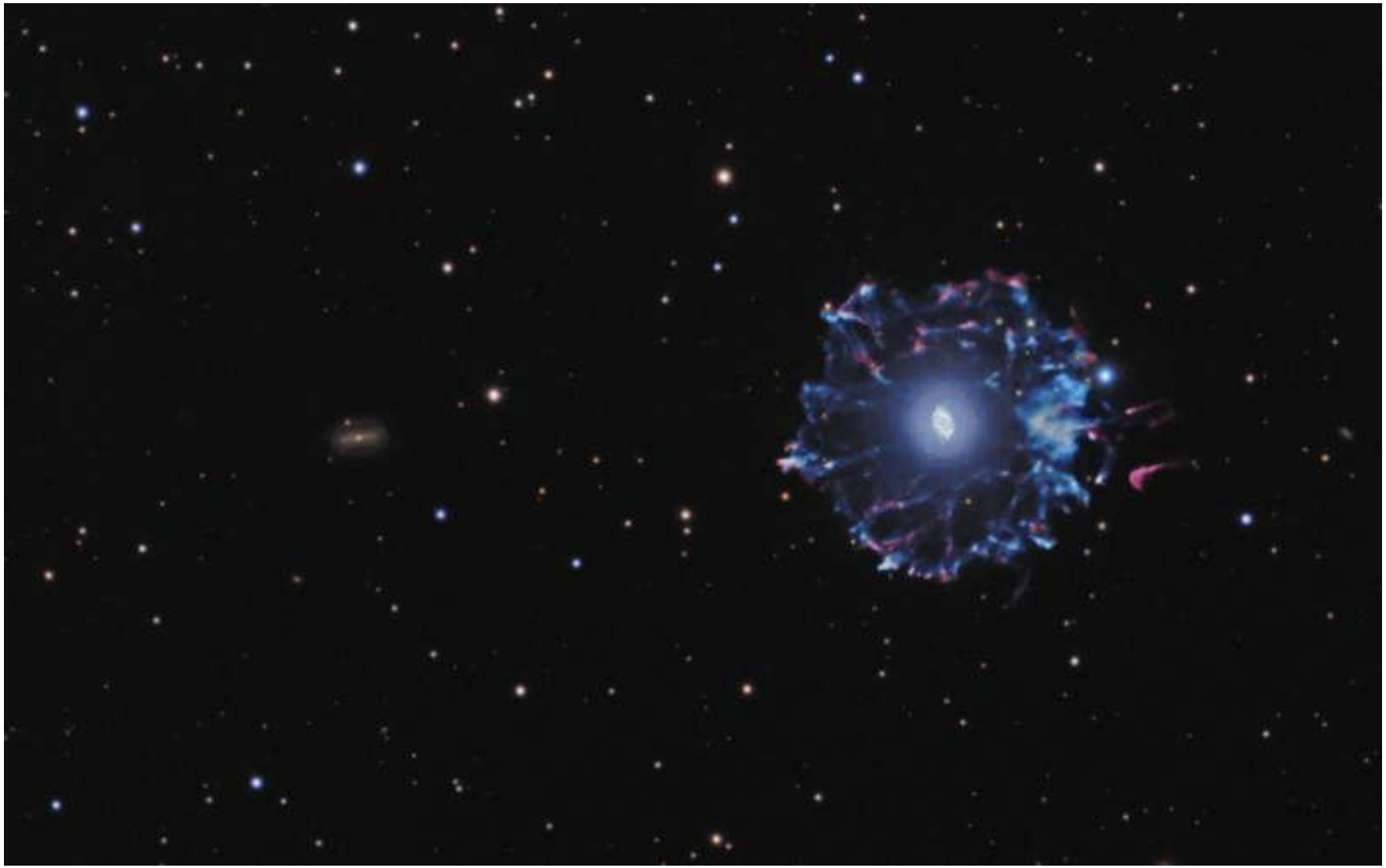

Туманність Котяче Око (NGC 6543) та її гало

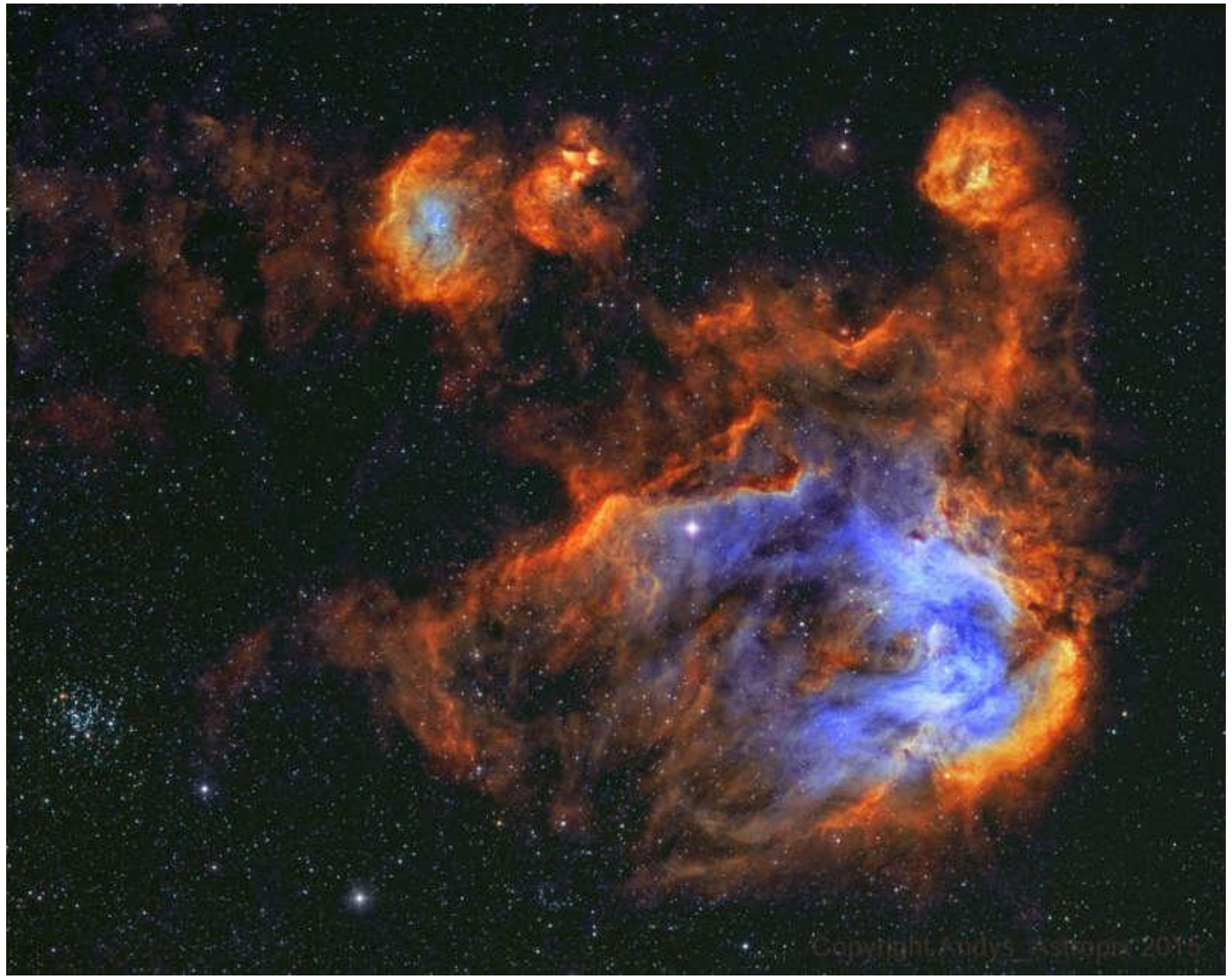

Питання

Назвіть об’єкт, зображений на фото

Відповідь

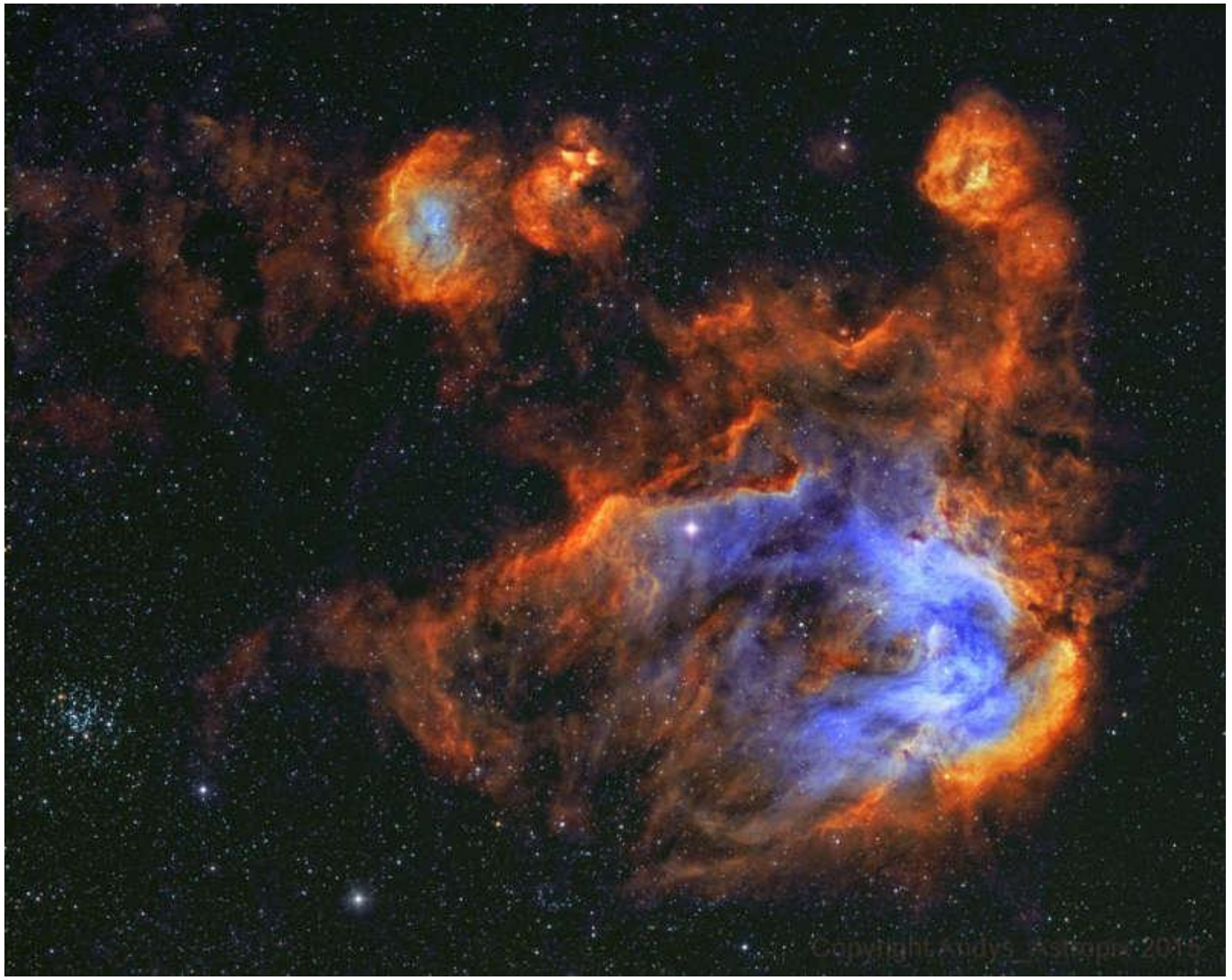

Туманність Курча, що біжить (IC 2944)

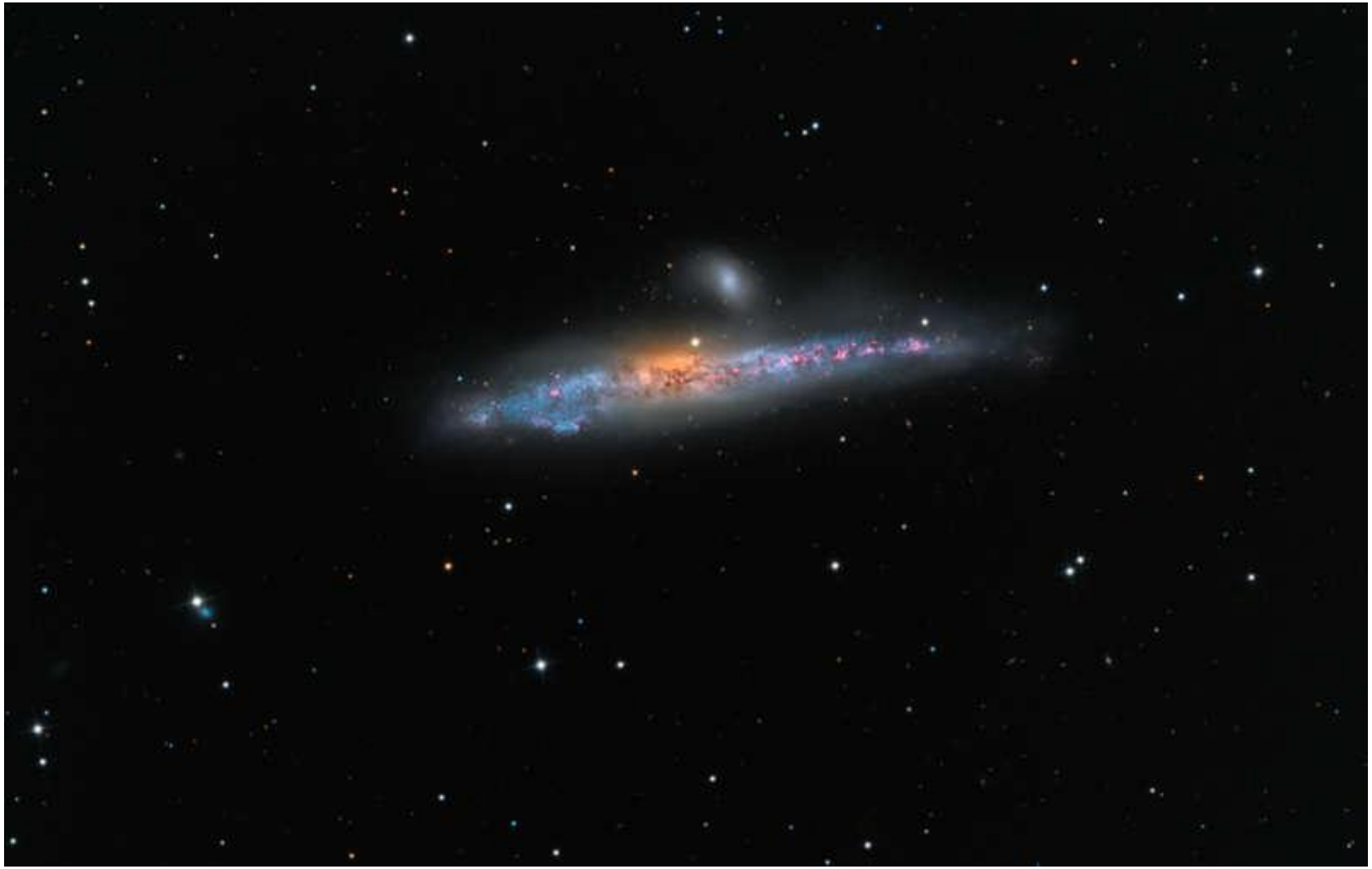

Питання

Назвіть об’єкт, зображений на фото

Відповідь

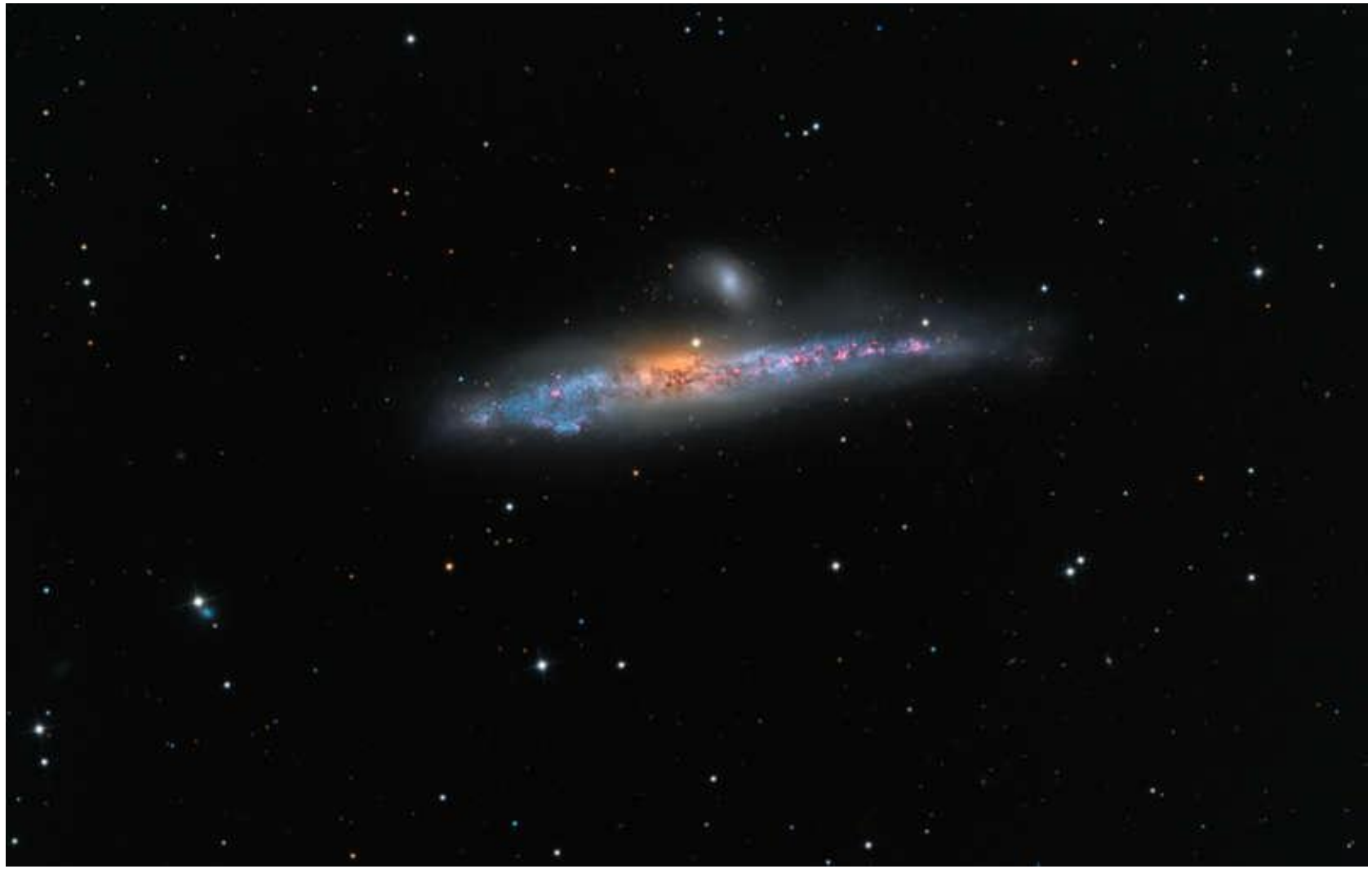

Галактика Кит (NGC 4631, CVn)

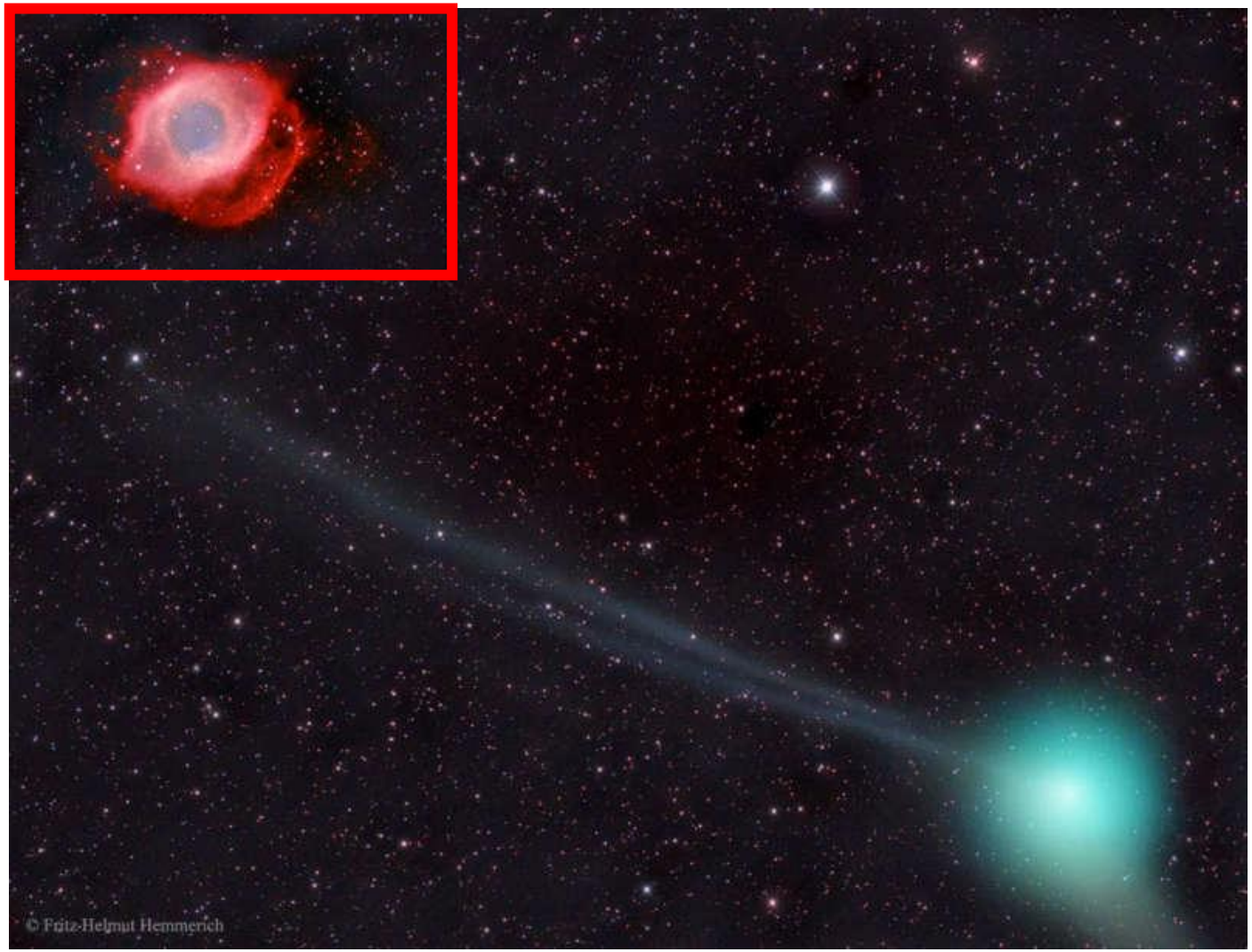

Питання

Назвіть об’єкт, зображений на фото у червоній рамці

Відповідь

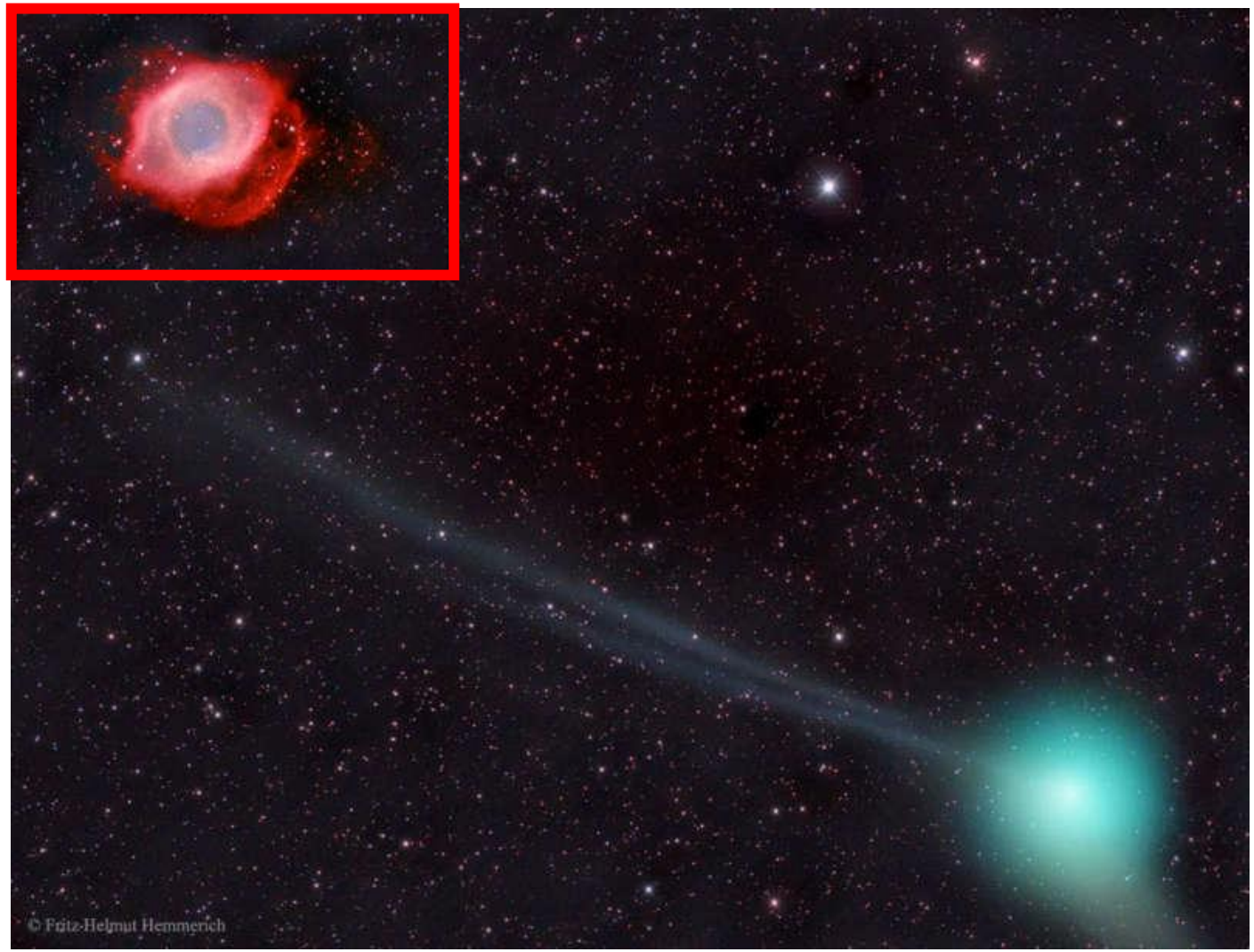

Планетарна туманність Равлик (NGC 7293, Aqr)

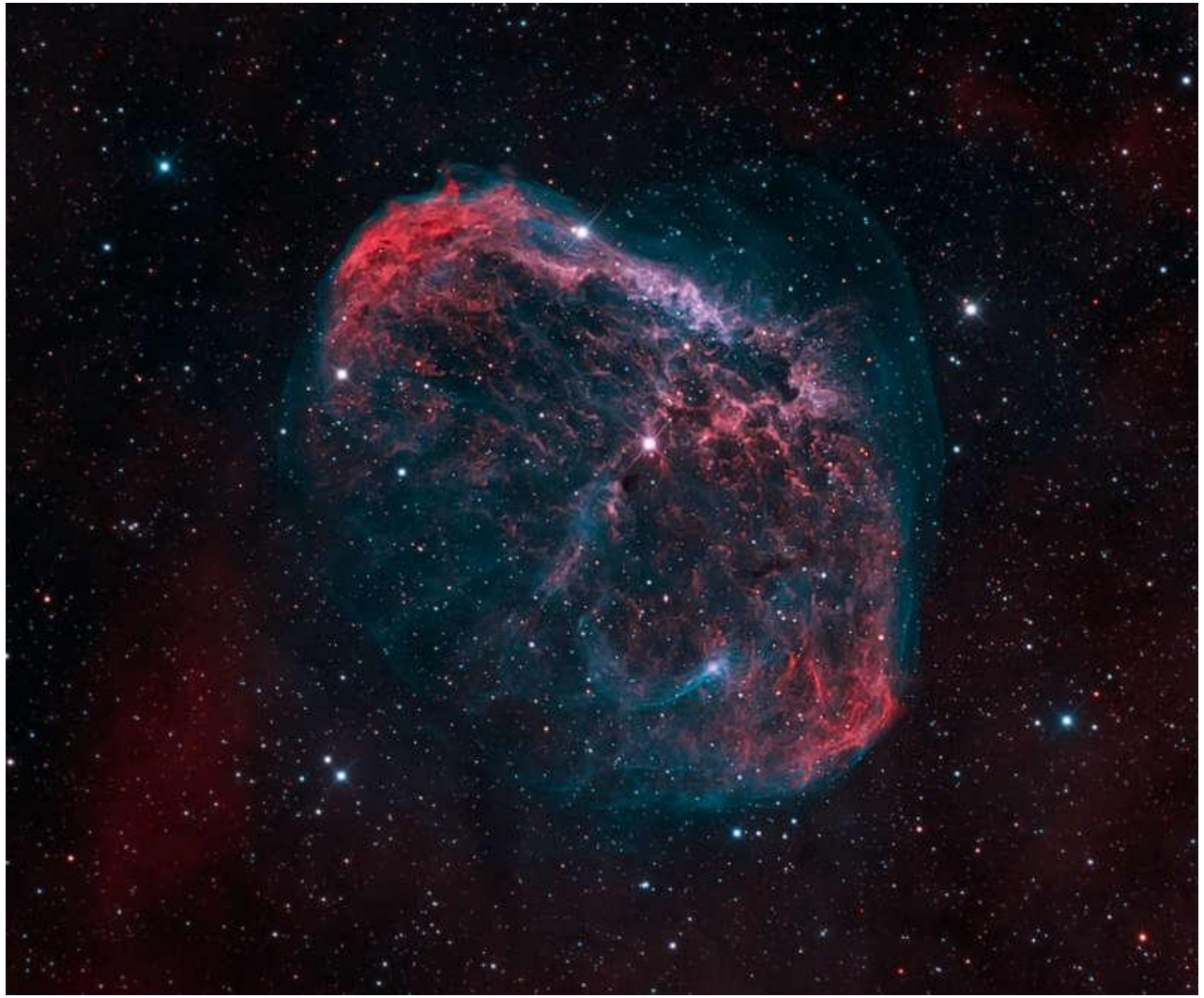

Питання

Назвіть об’єкт, зображений на фото

Відповідь

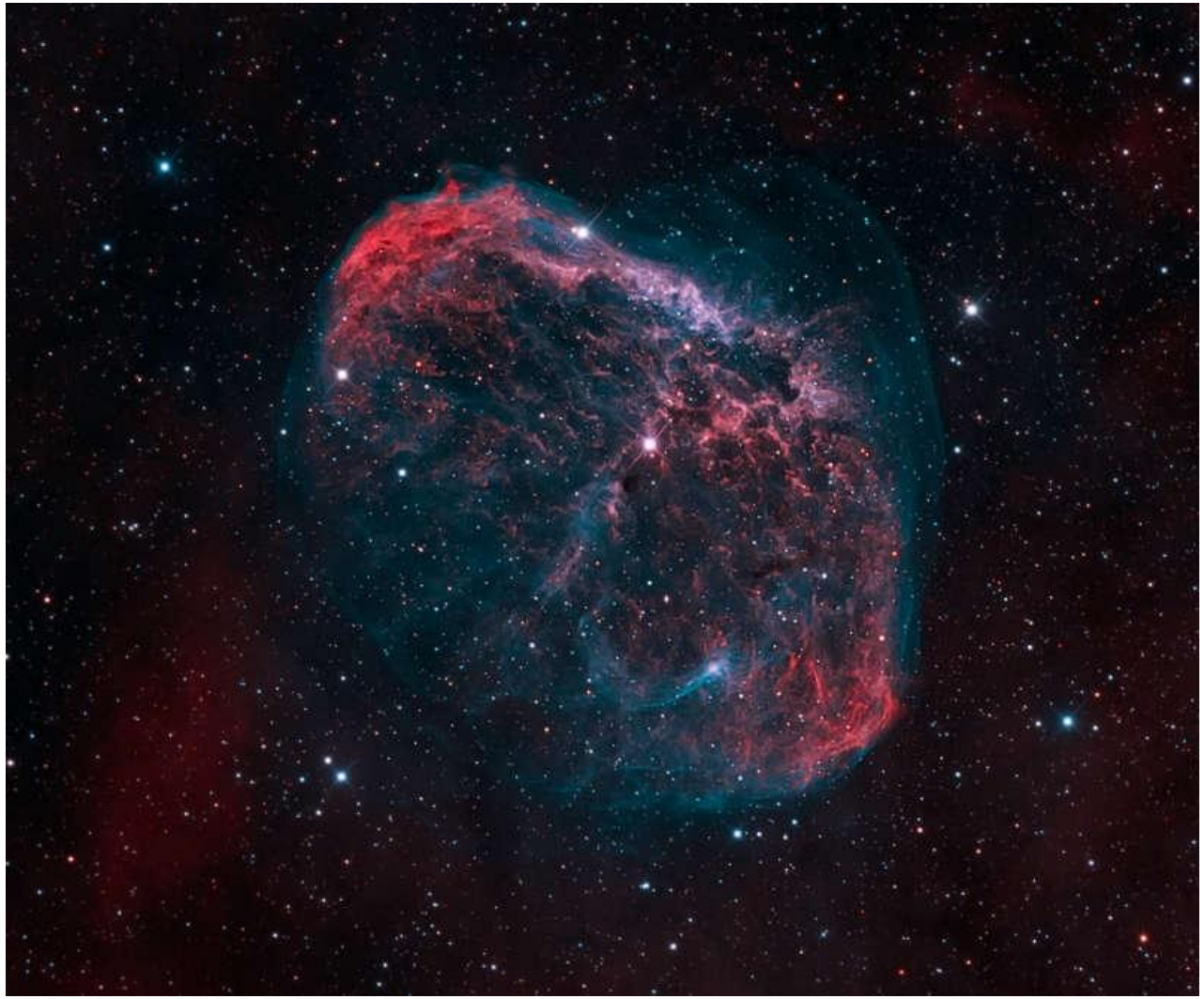

Туманність Півмісяць (NGC 6888, Cyg)

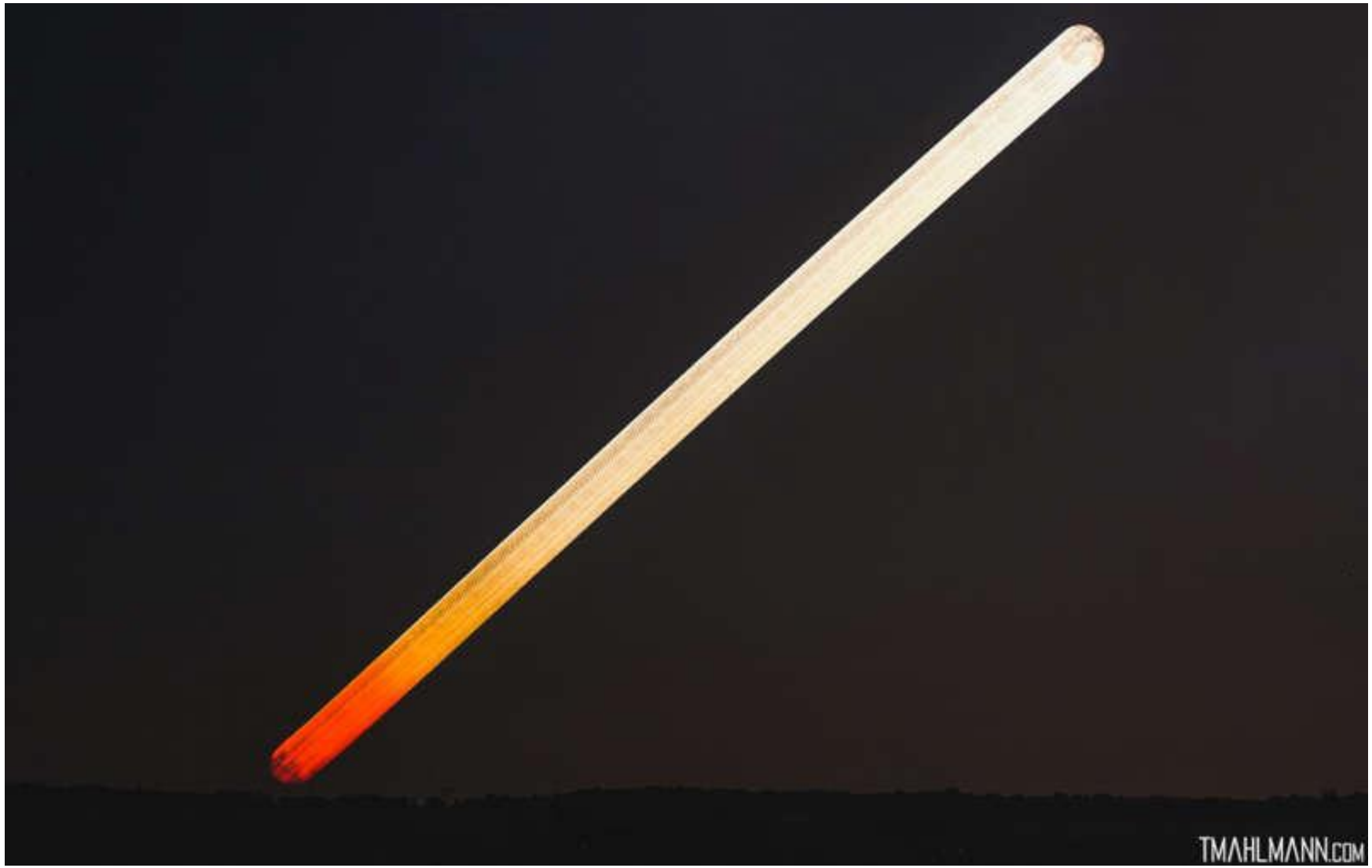

Питання

Назвіть об’єкт, трек якого зображений на фото. Чому колір об’єкта змінюється?

Відповідь

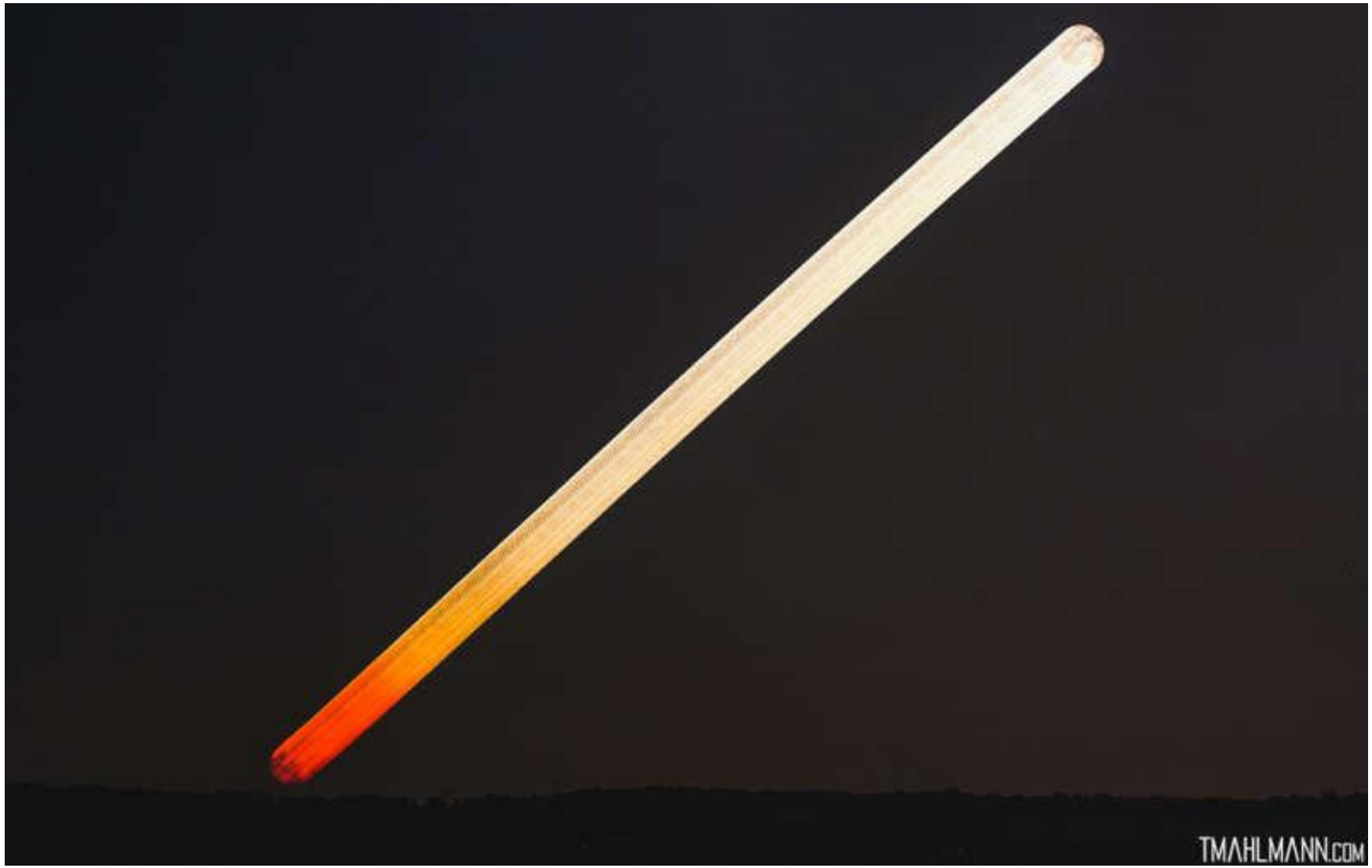

Місяць (Ф=1).

Товщина шару атмосфери, який проходить світло від тіла, зменшується

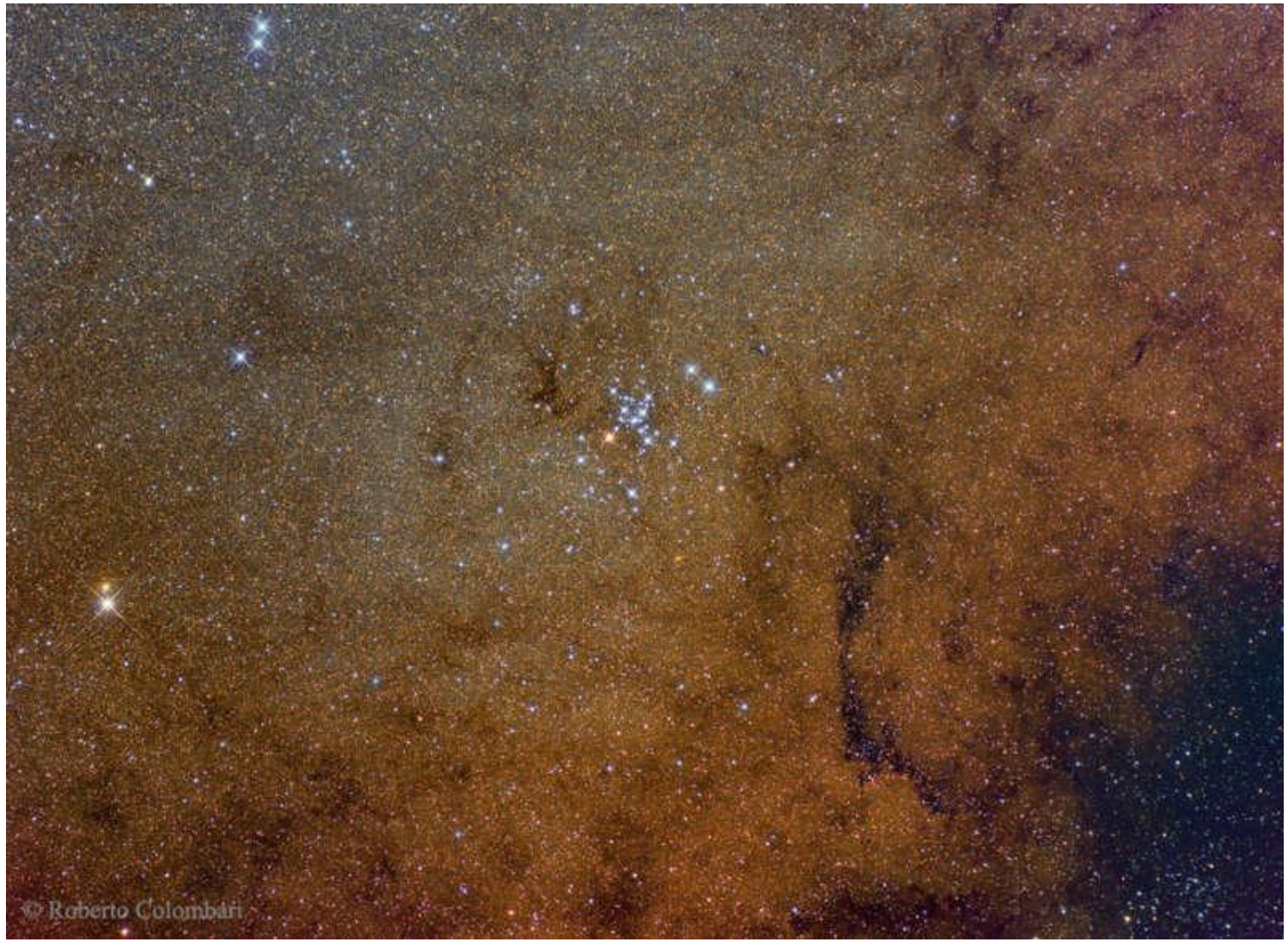

Питання

Назвіть об’єкт, зображений на фото

Відповідь

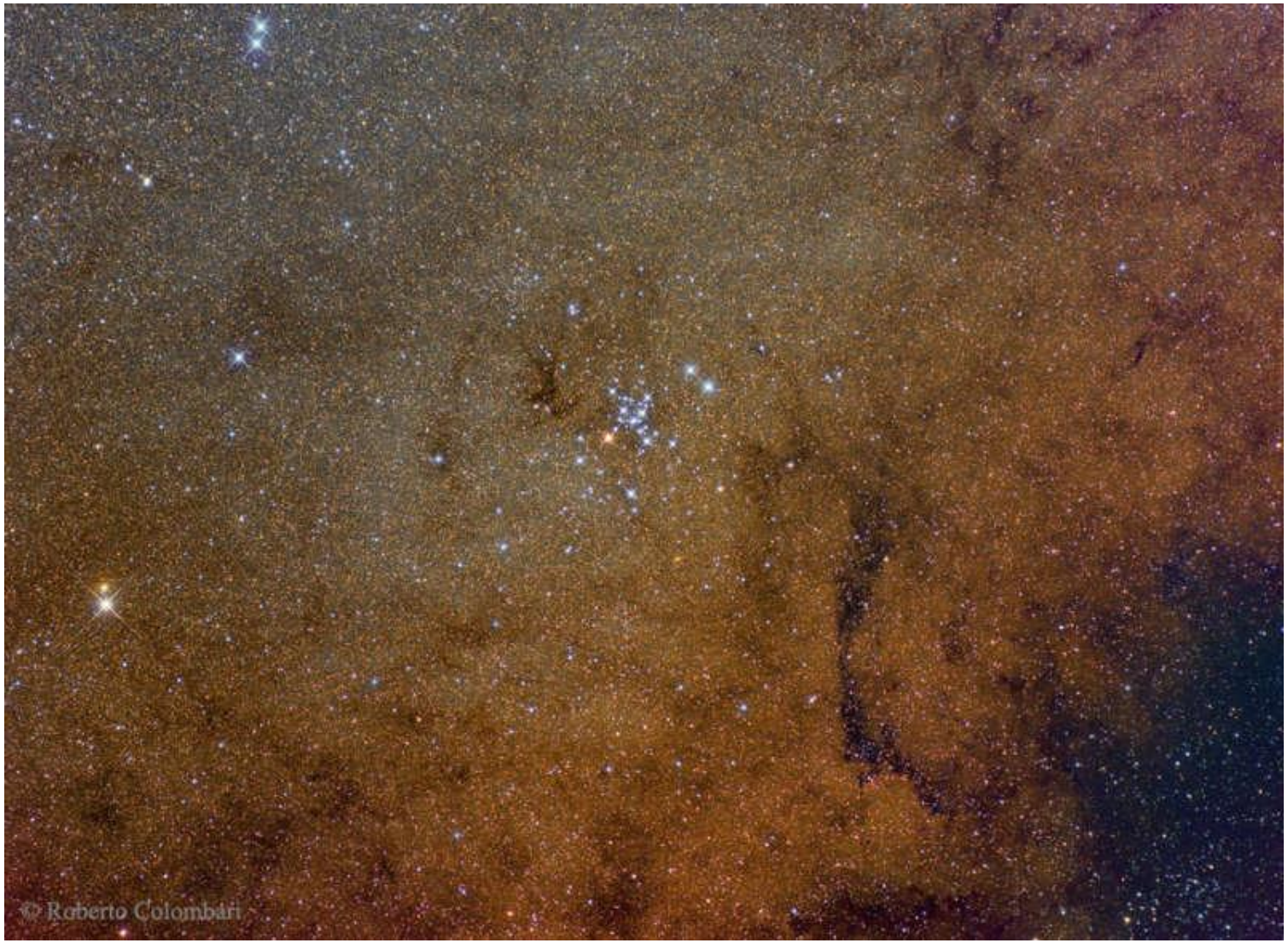

M7, Sco

Питання

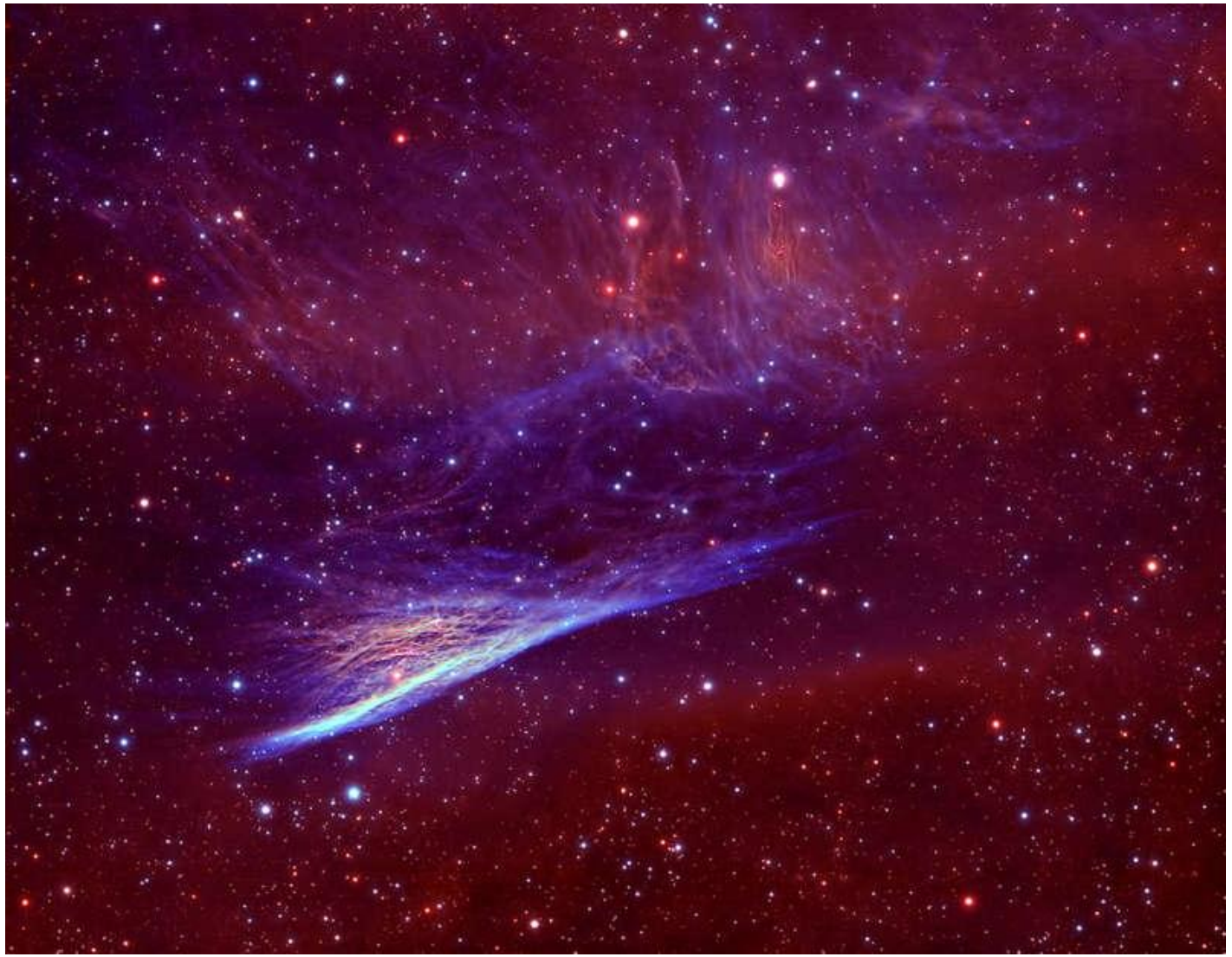

Назвіть об’єкт, зображений на фото

Відповідь

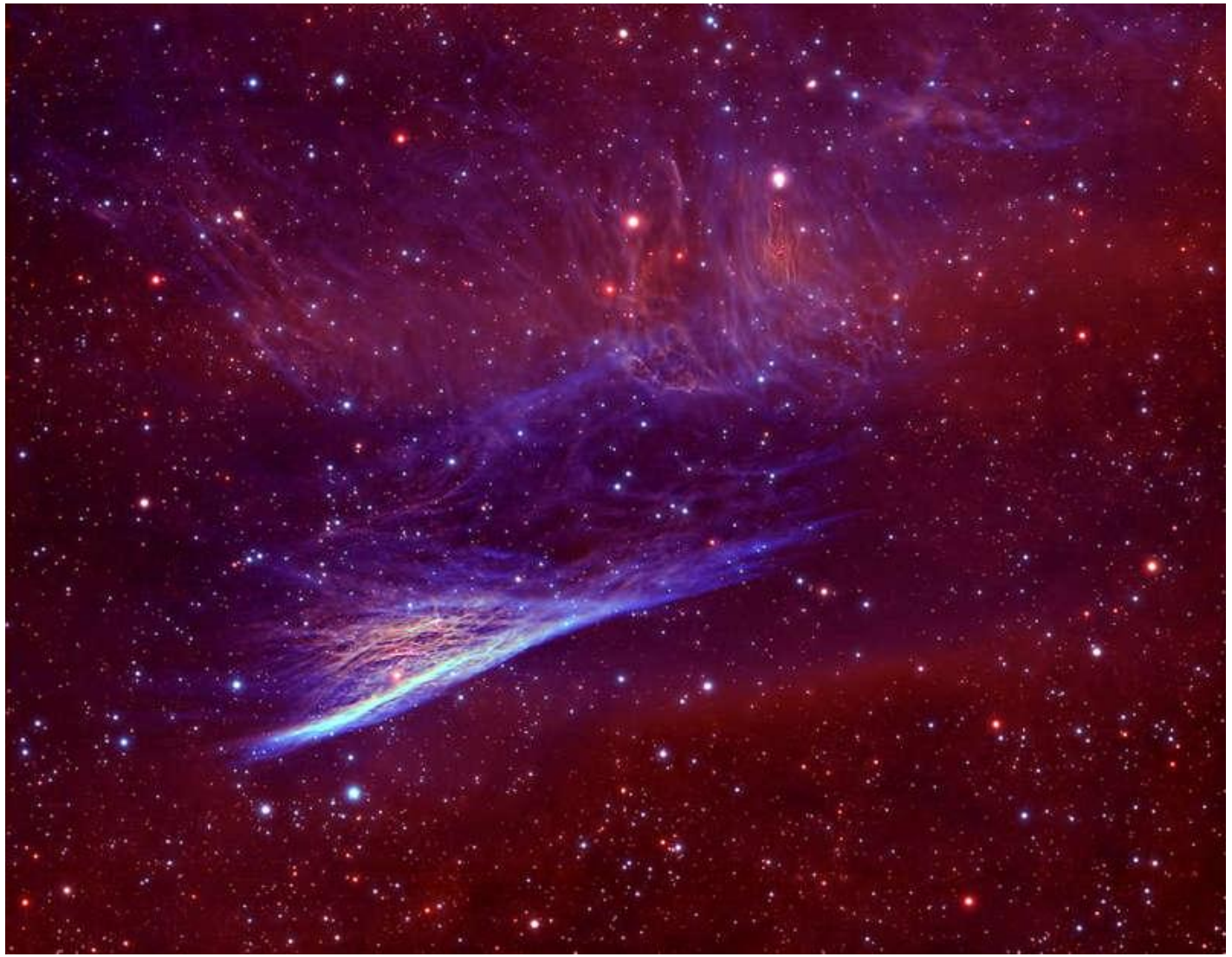

Туманність Олівець (NGC 2736)

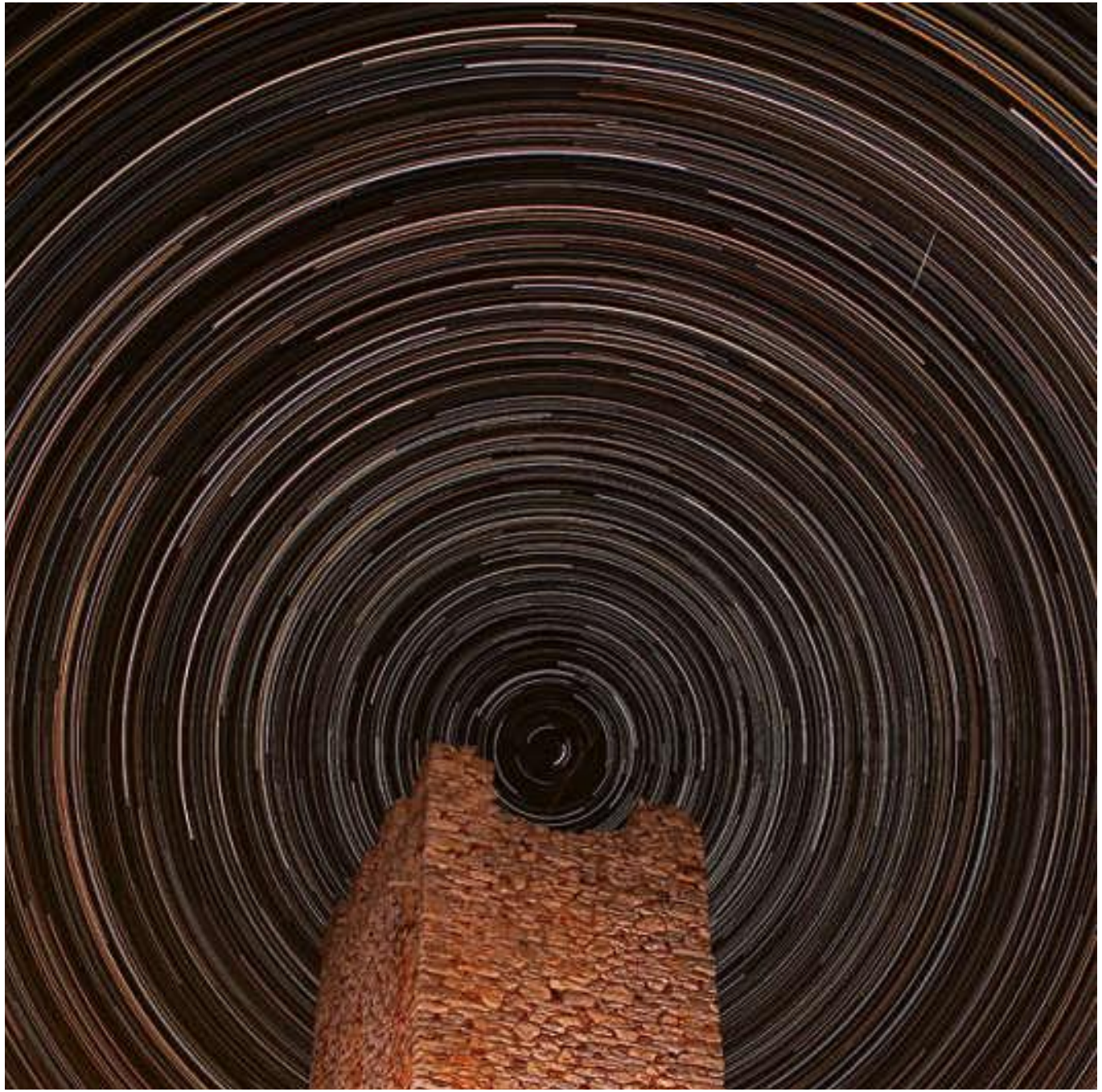

Питання

Оцініть час, потрібний для отримання такого фото

Відповідь

5.5 год

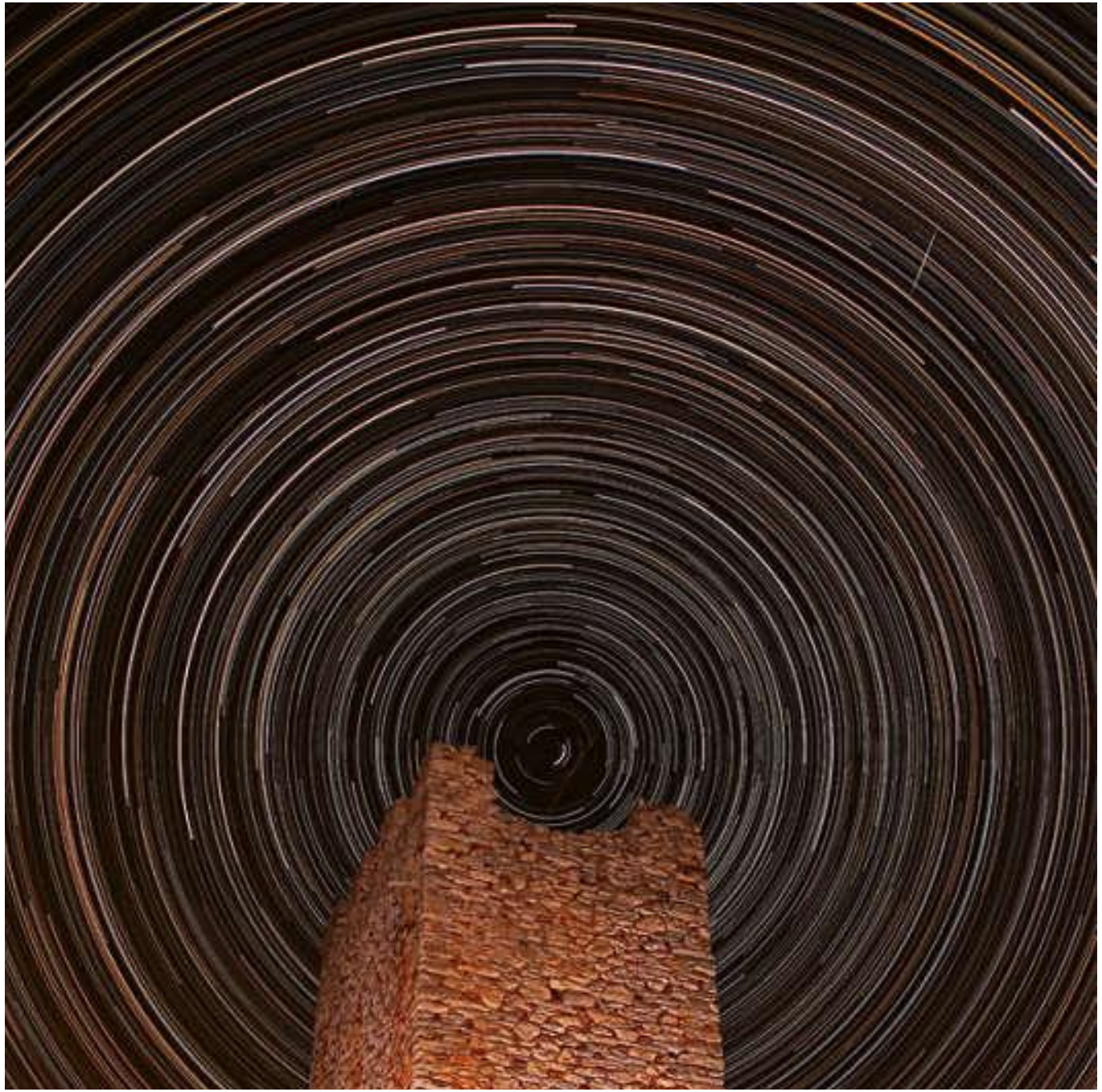

Питання

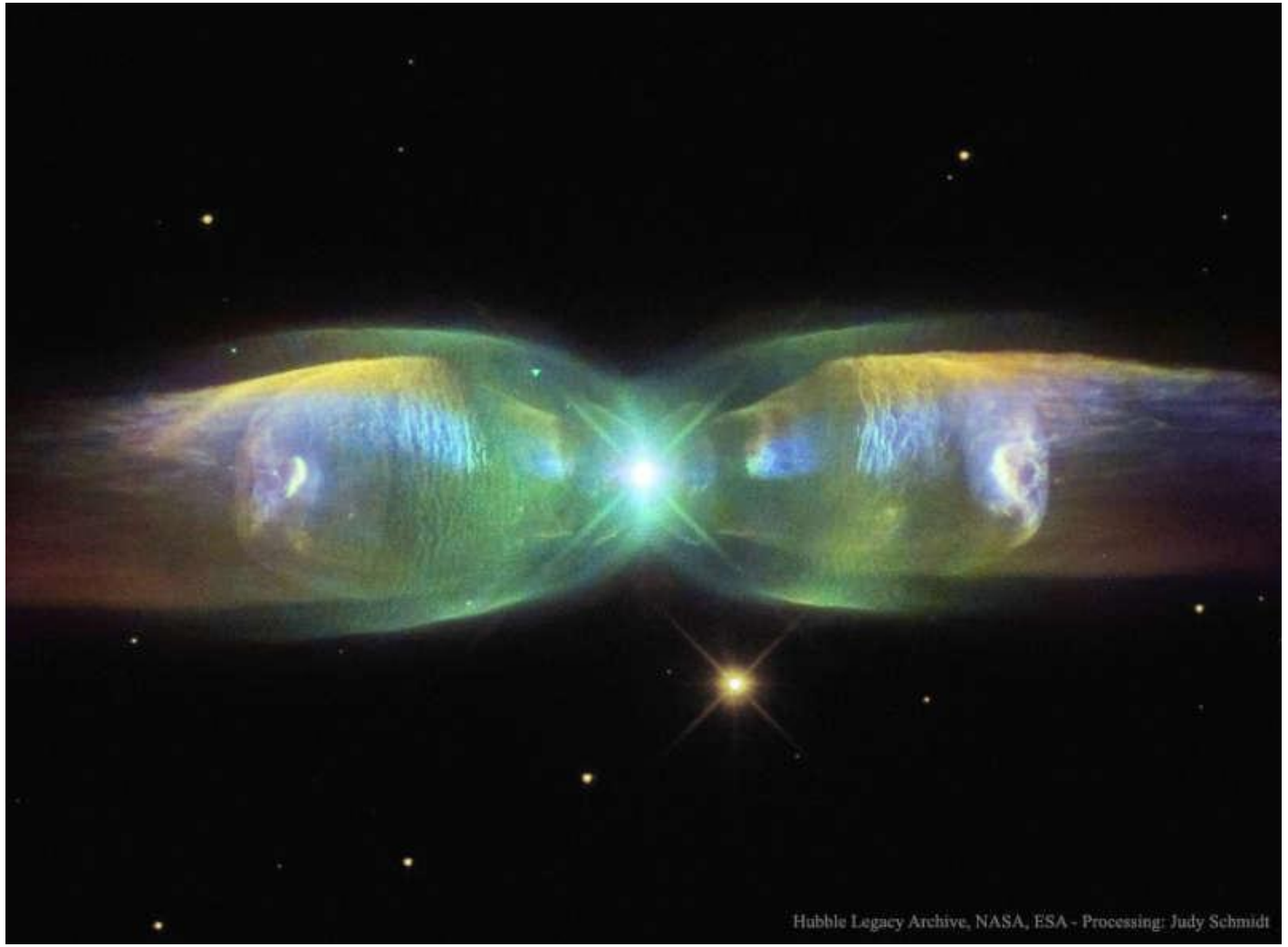

Назвіть об’єкт, зображений на фото

Відповідь

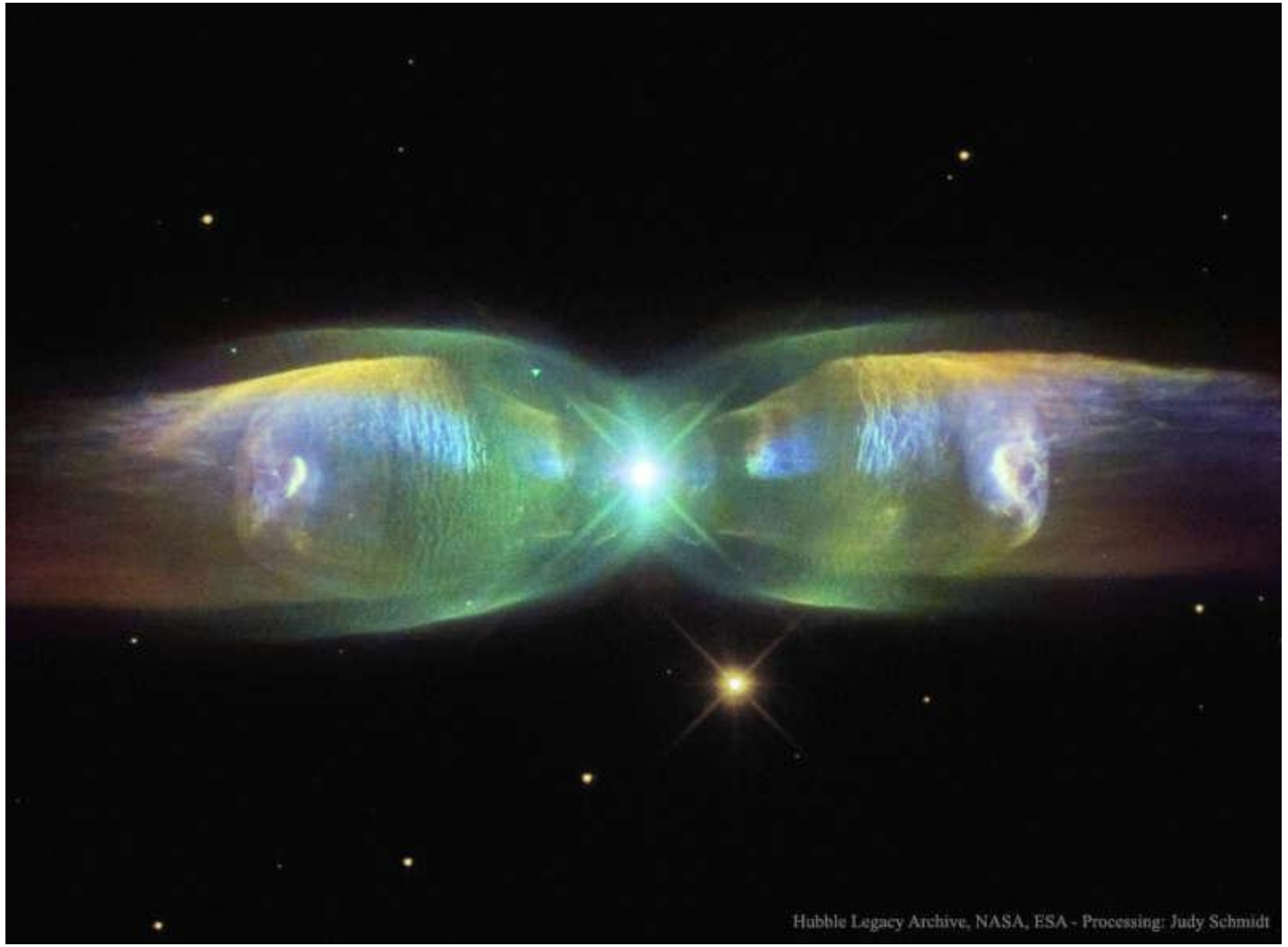

Туманність Метелик

Питання

Скільки планет зображено на фото?

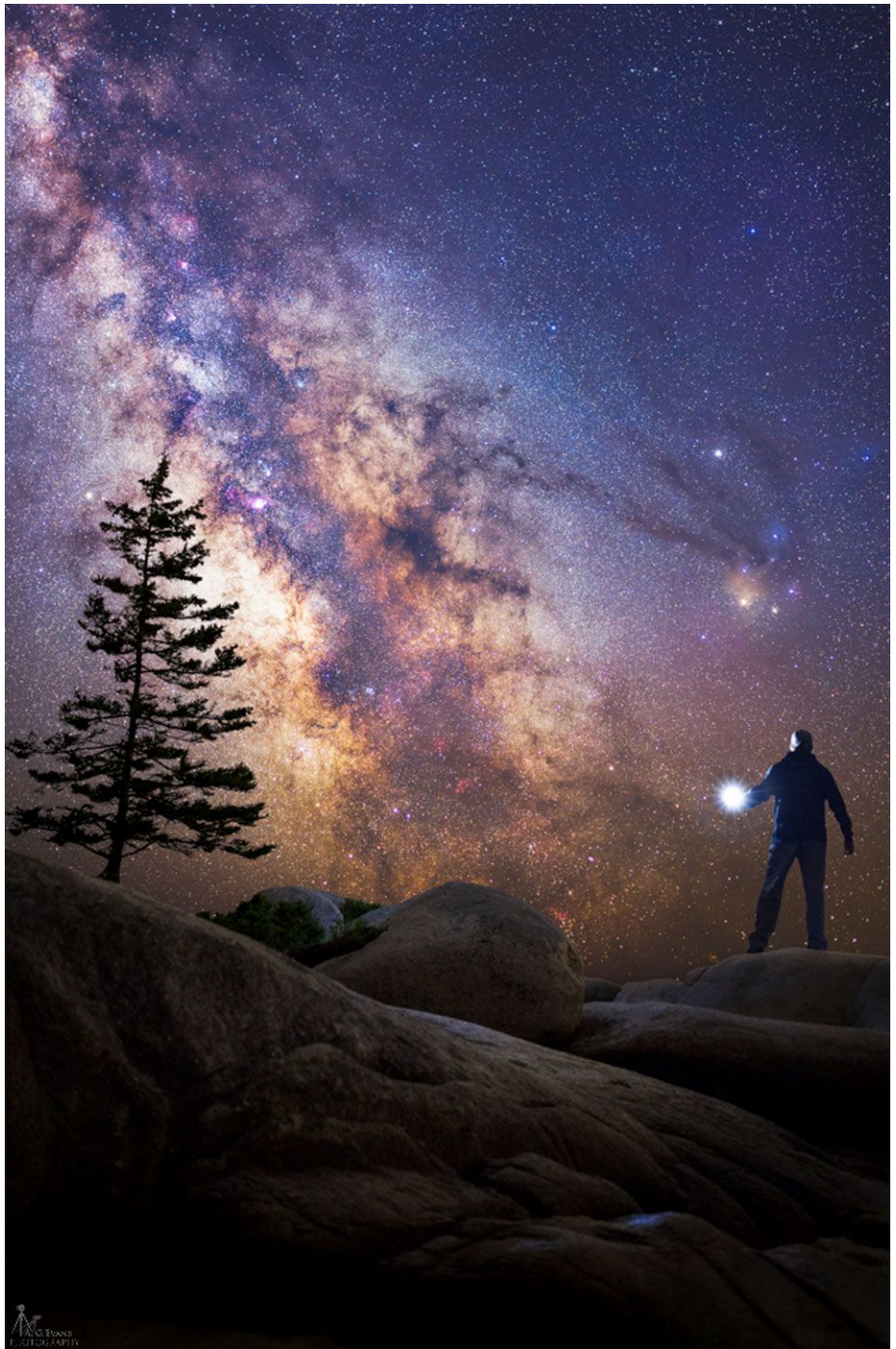

Відповідь

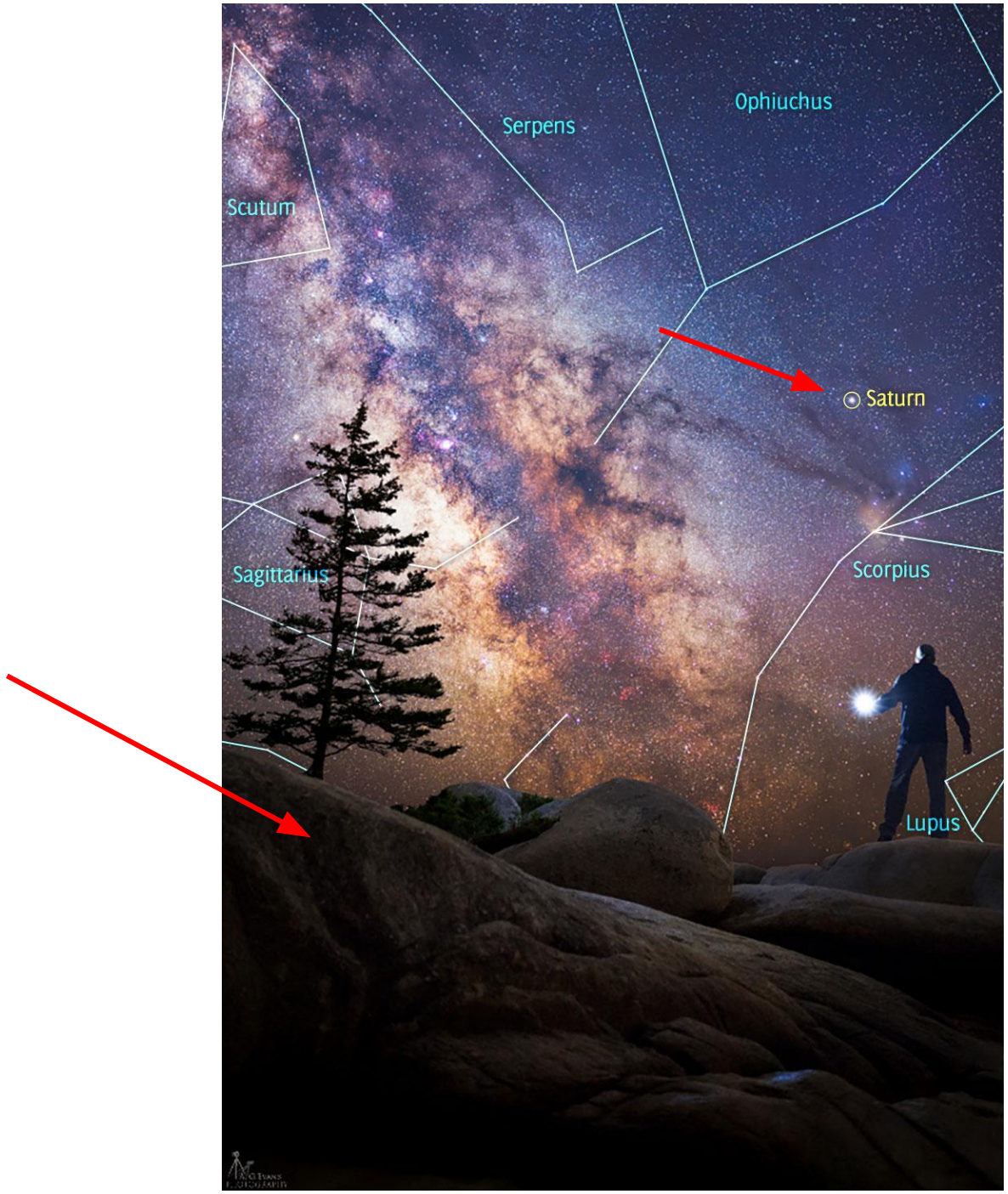

Дві. Земля та Сатурн

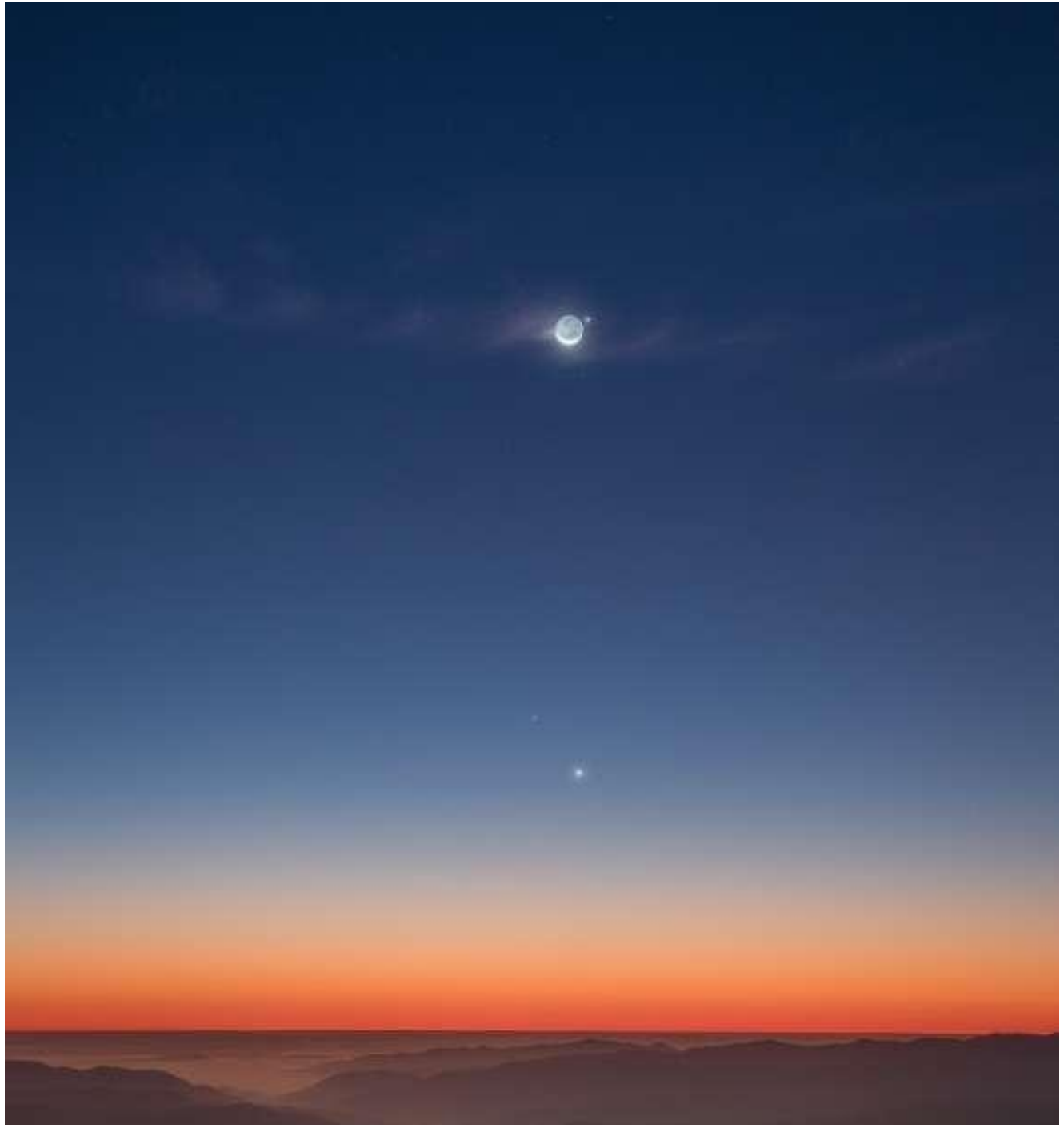

Питання

Скільки планет зображено на фото

Відповідь

Дві. Меркурій та Венера

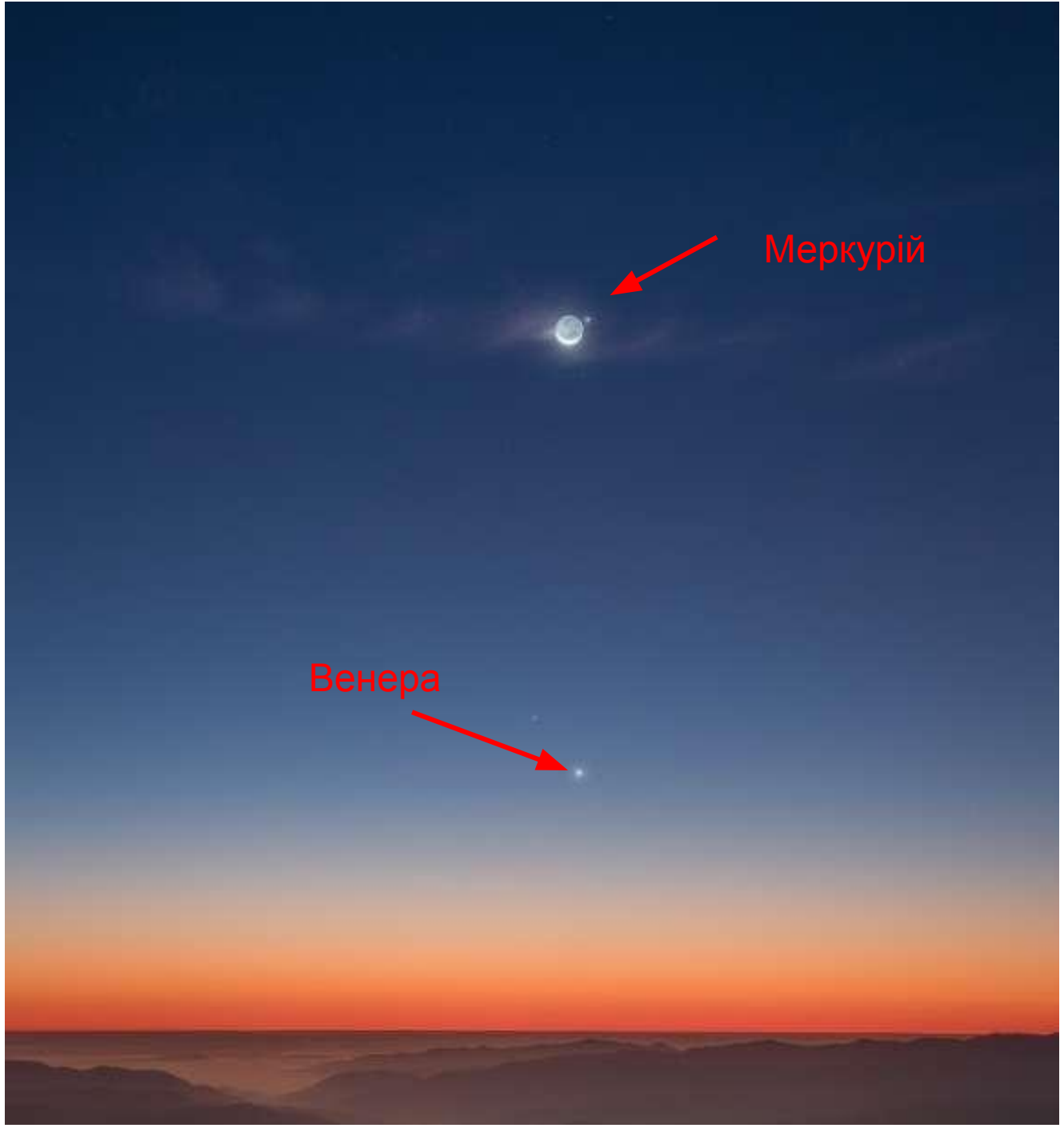

Питання

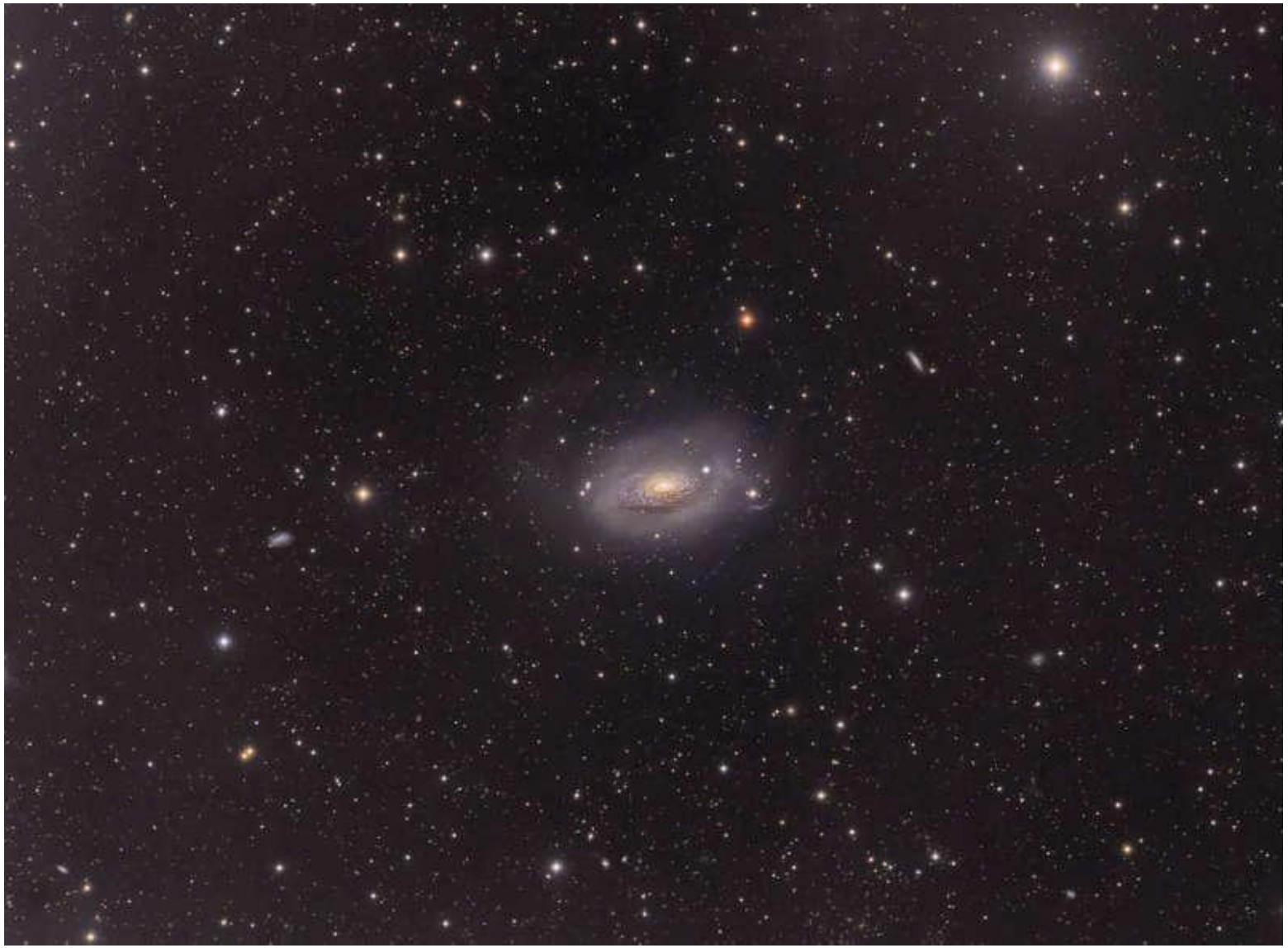

Що це за об’єкт? Назва, номер каталогу, сузір’я

Відповідь

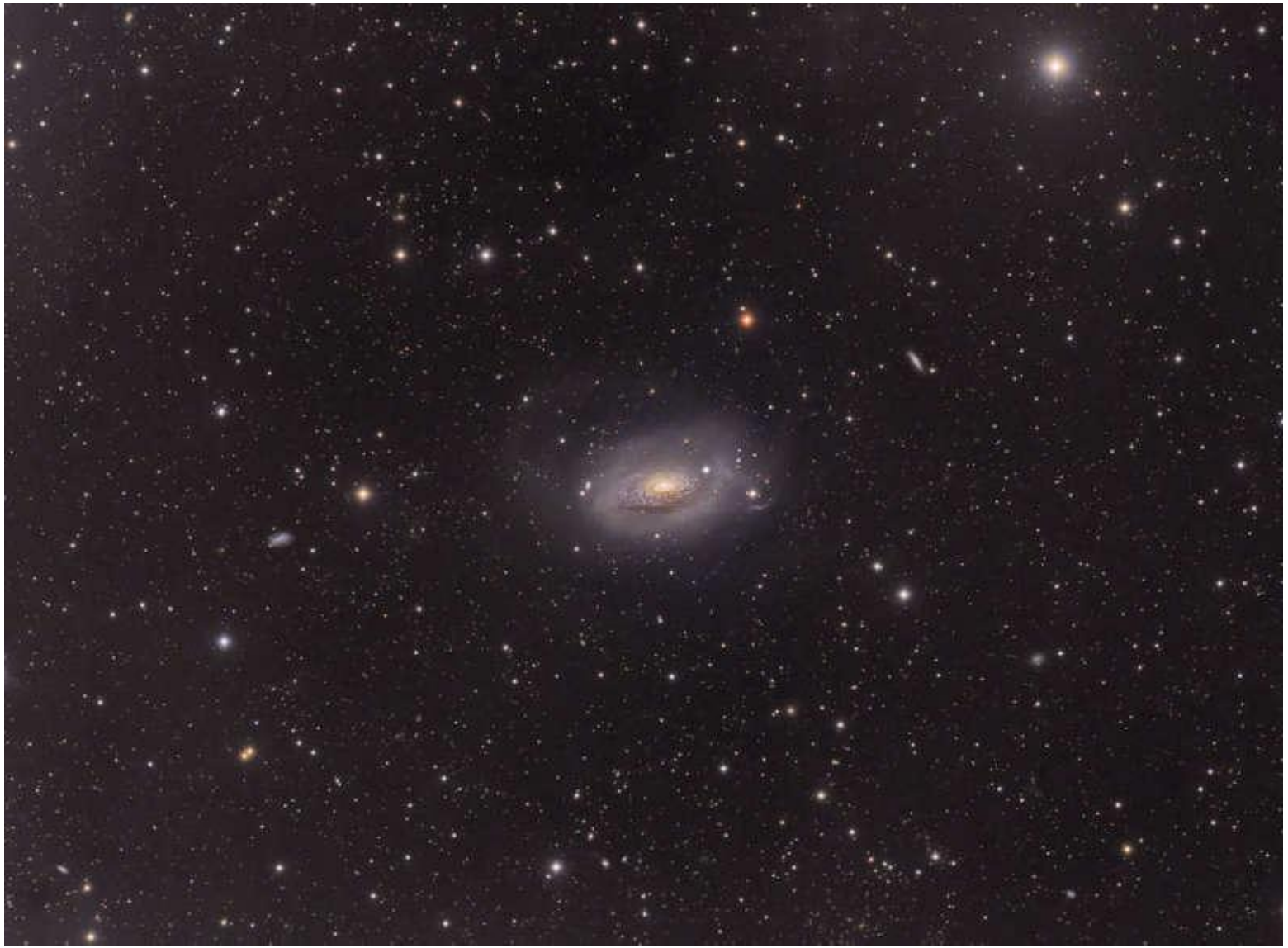

Соняшник, M63, CVn

Питання

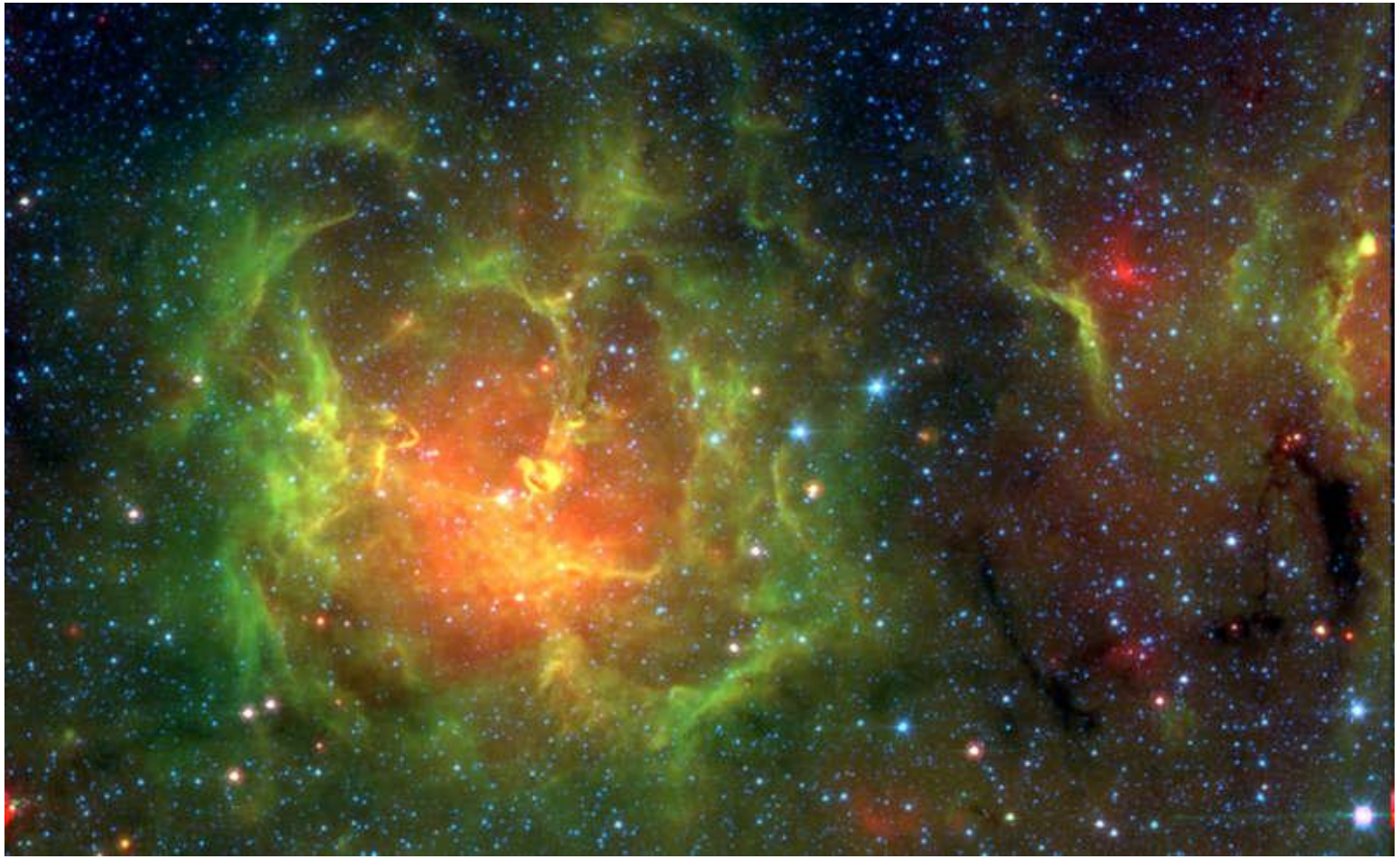

Що це за об’єкт? Назва, номер каталогу, сузір’я

Відповідь

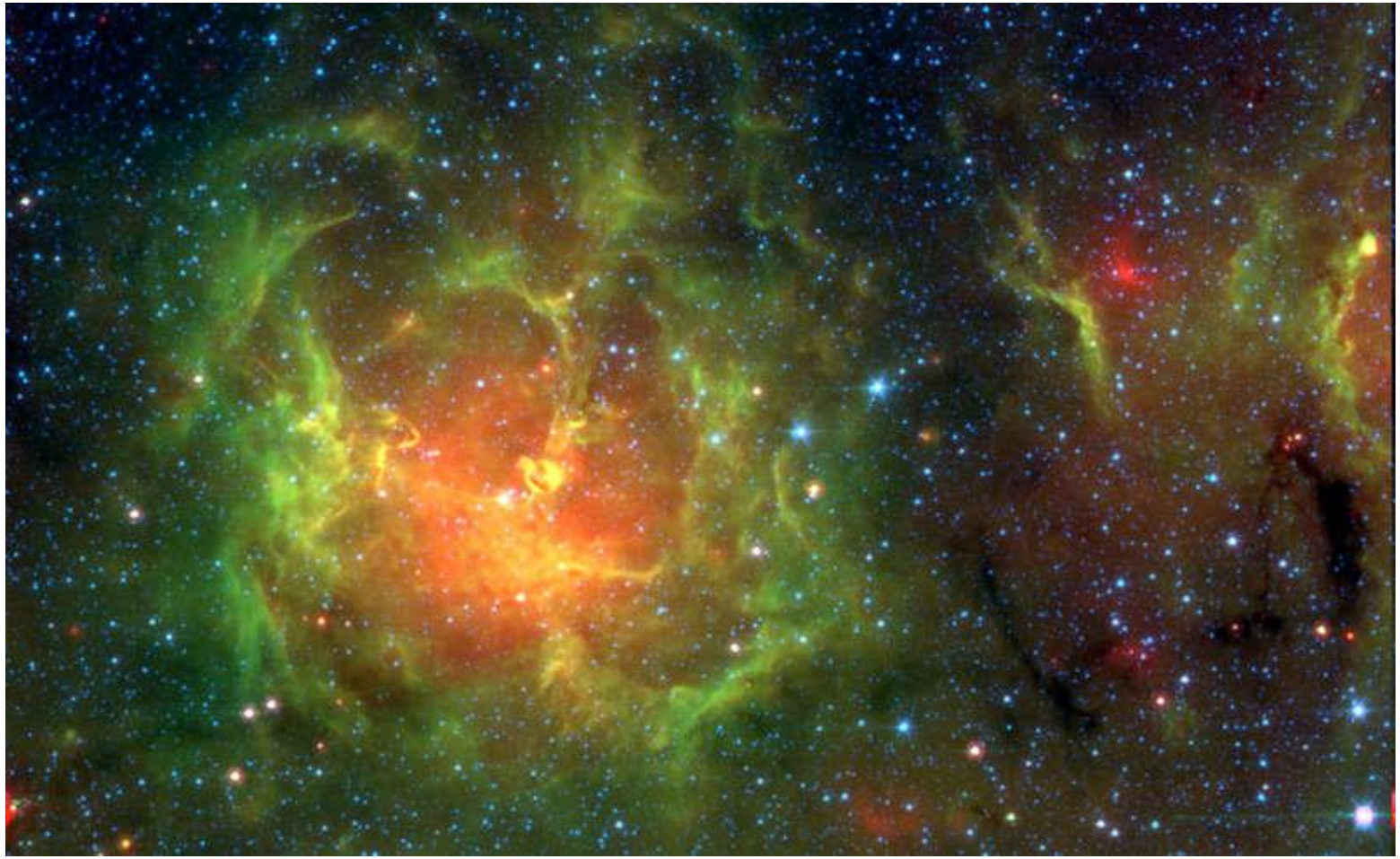

Потрійна, або Трифід (M20, Sgr)

Питання

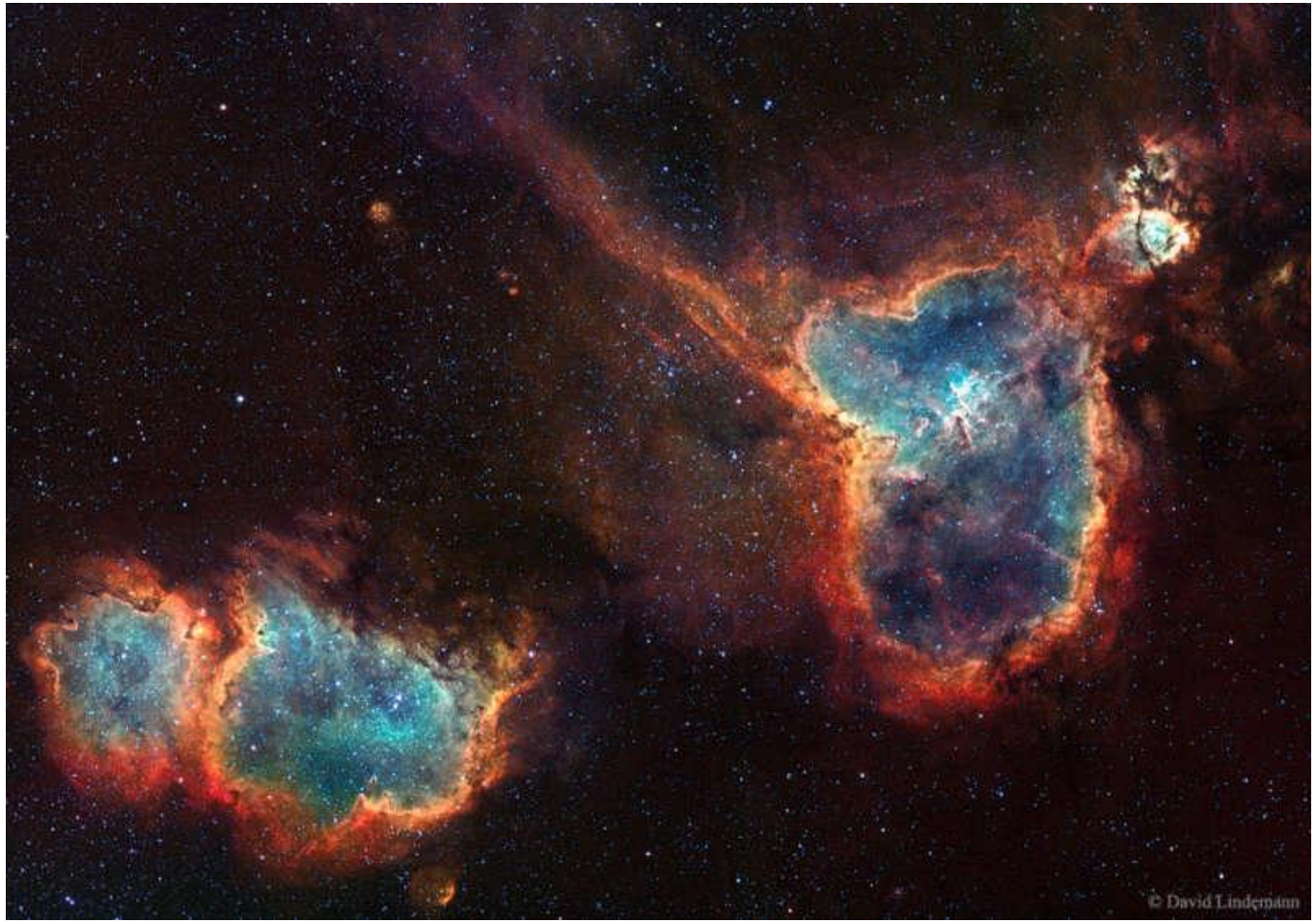

Що це за об’єкти? Назва, сузір’я

Відповідь

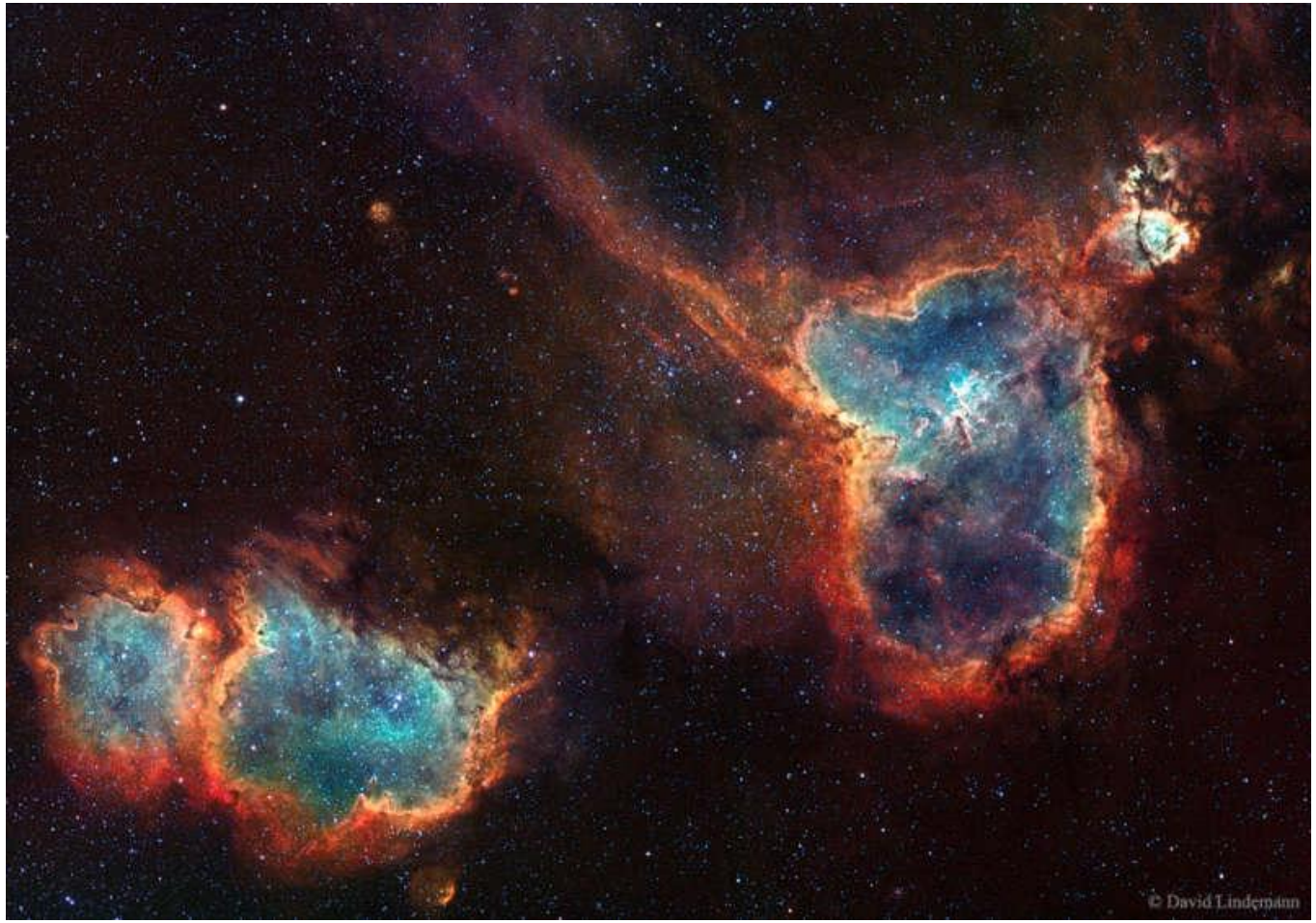

Серце та Душа, Cas

Питання

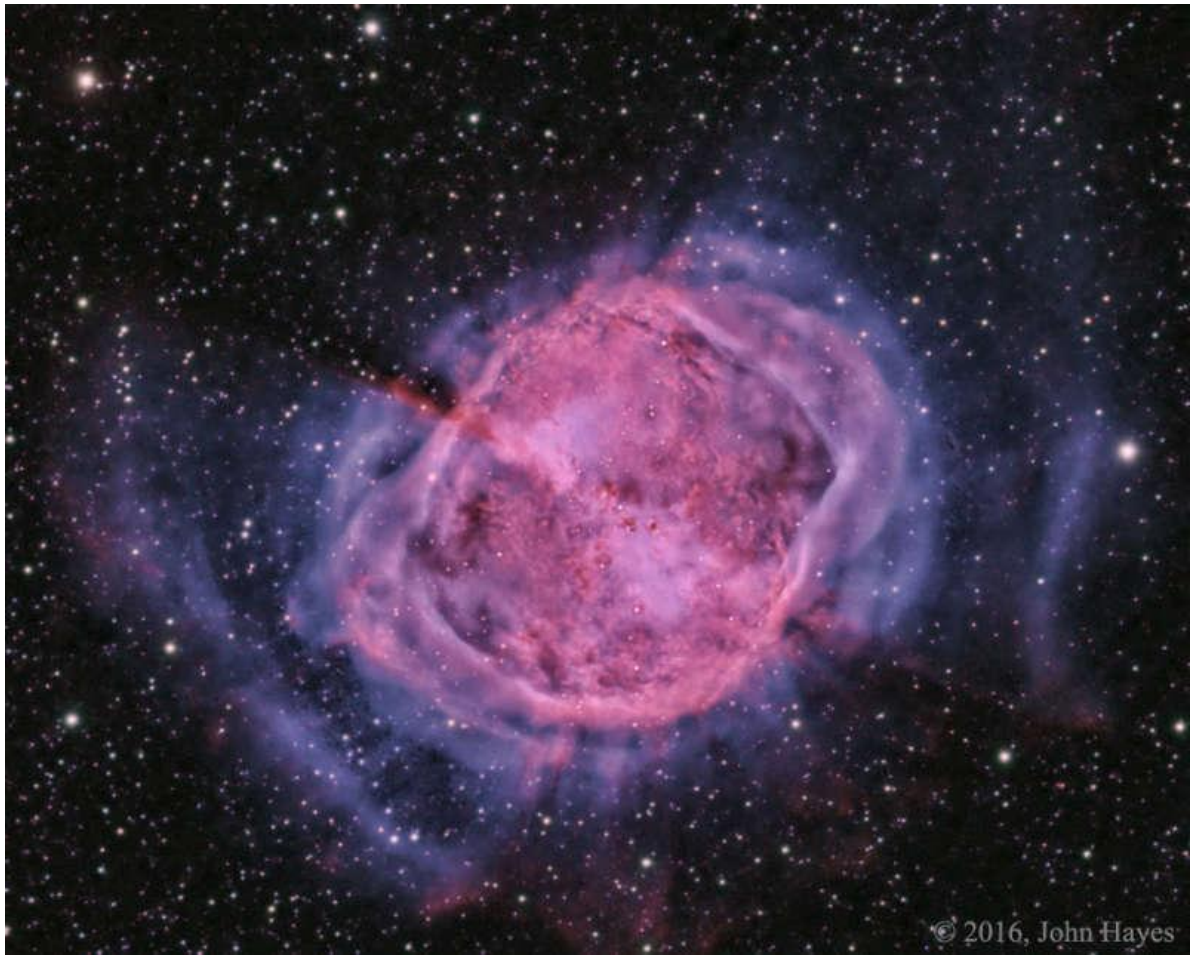

Що це за об’єкт? Назва, сузір’я

Відповідь

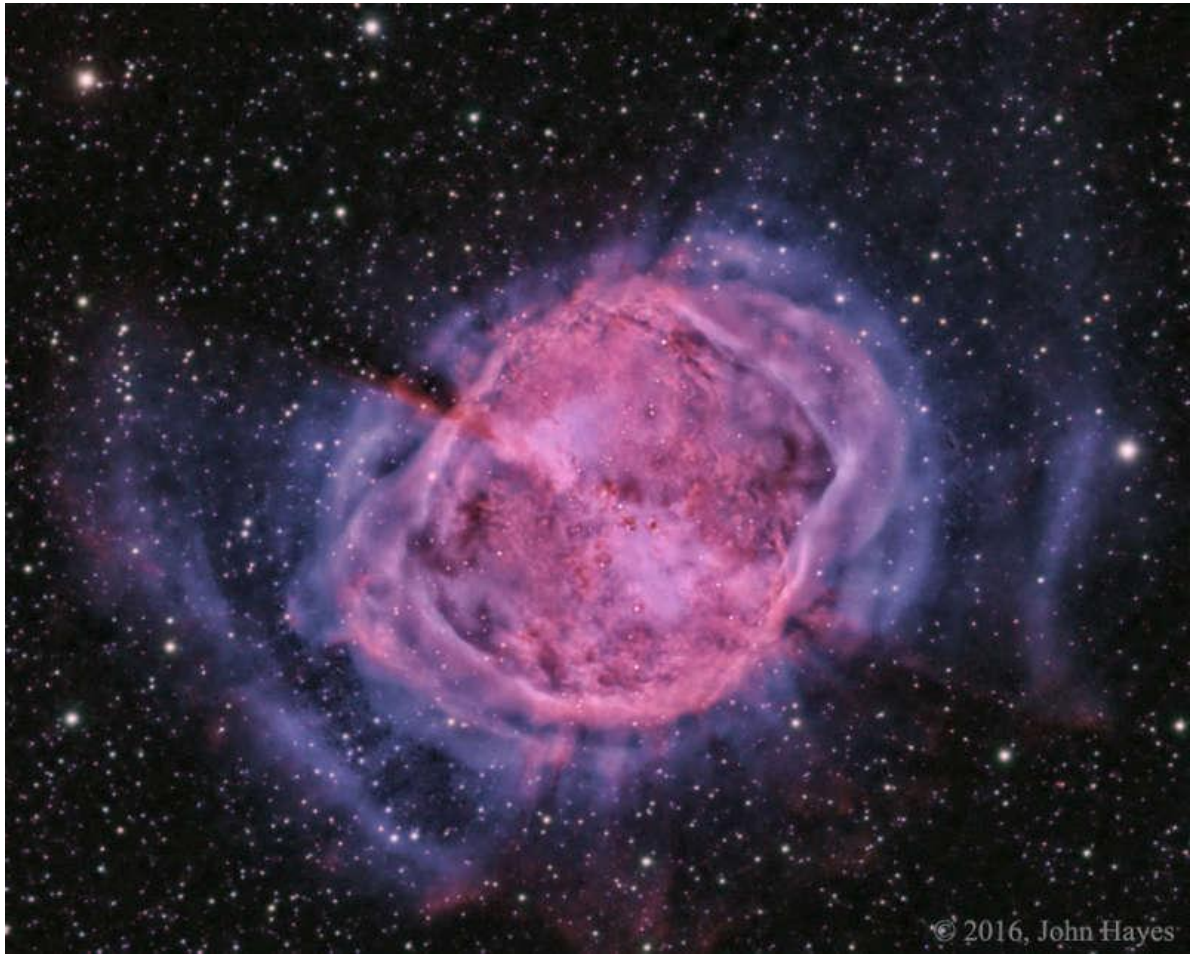

Туманність Гантель, M27 Vul

Питання

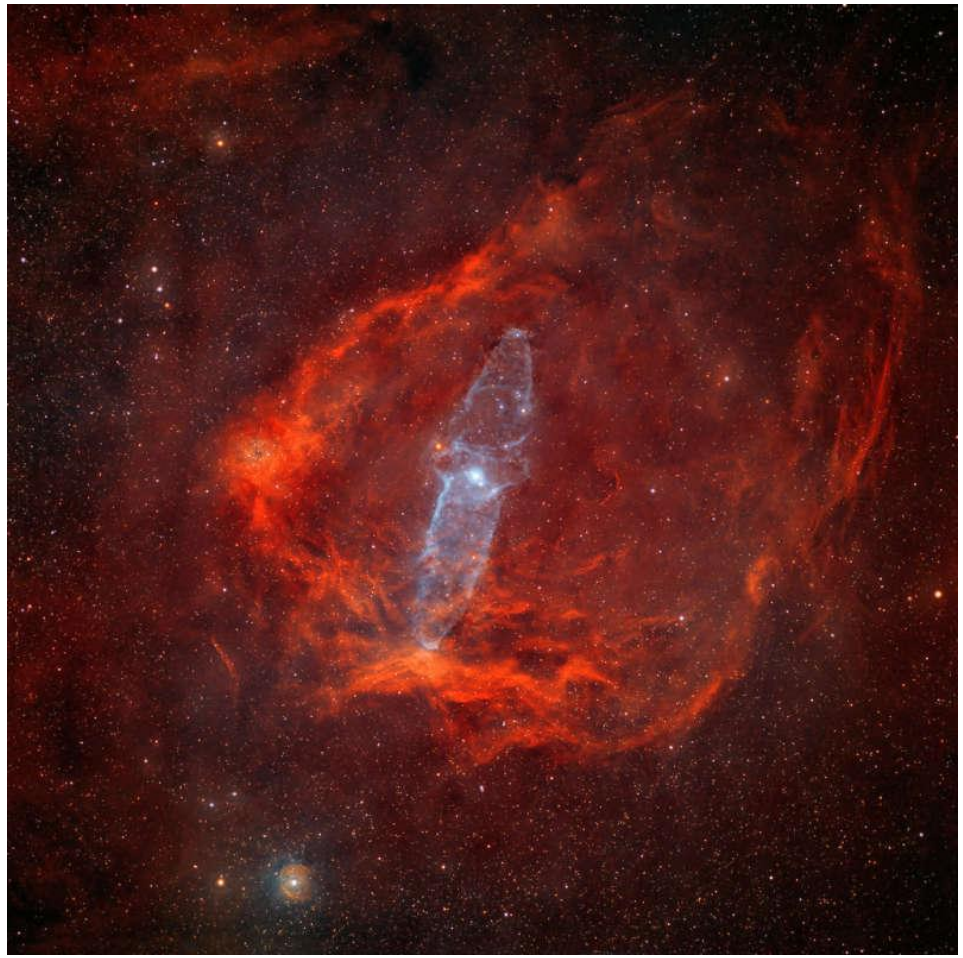

Що це за об’єкт? Назва, сузір’я

Відповідь

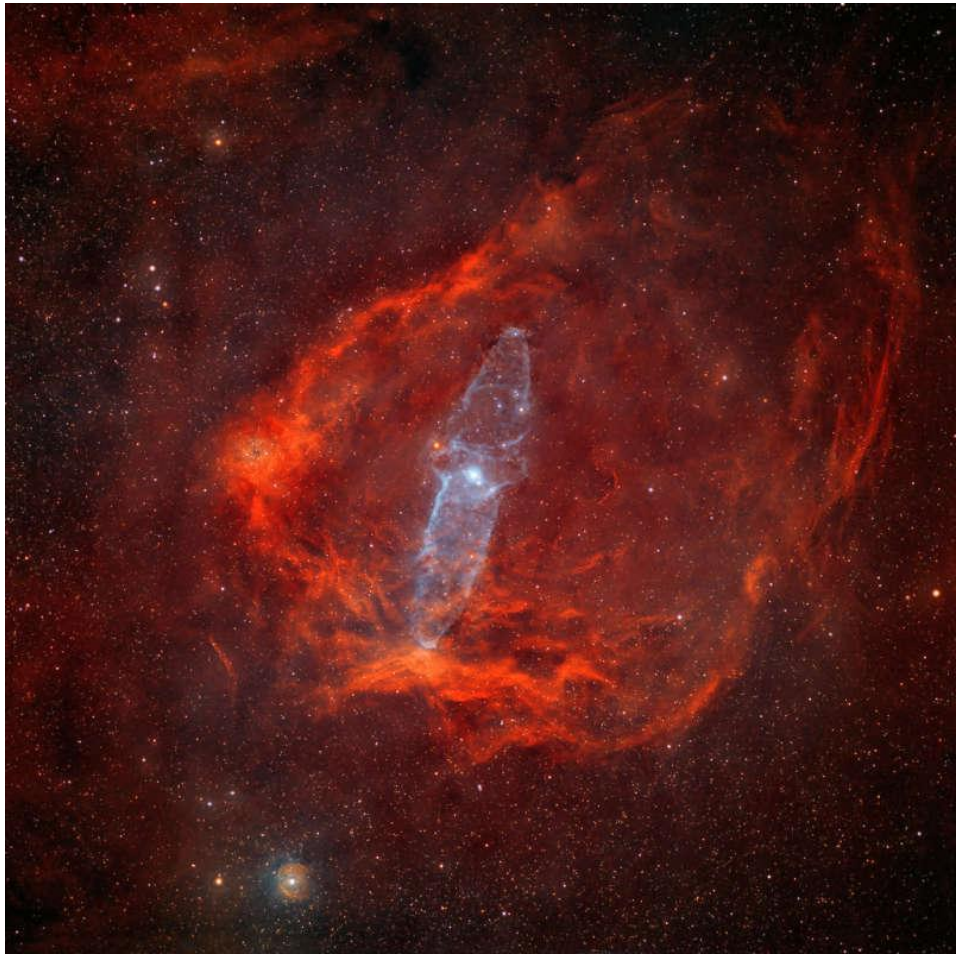

Туманність Кальмар, Сер

Питання

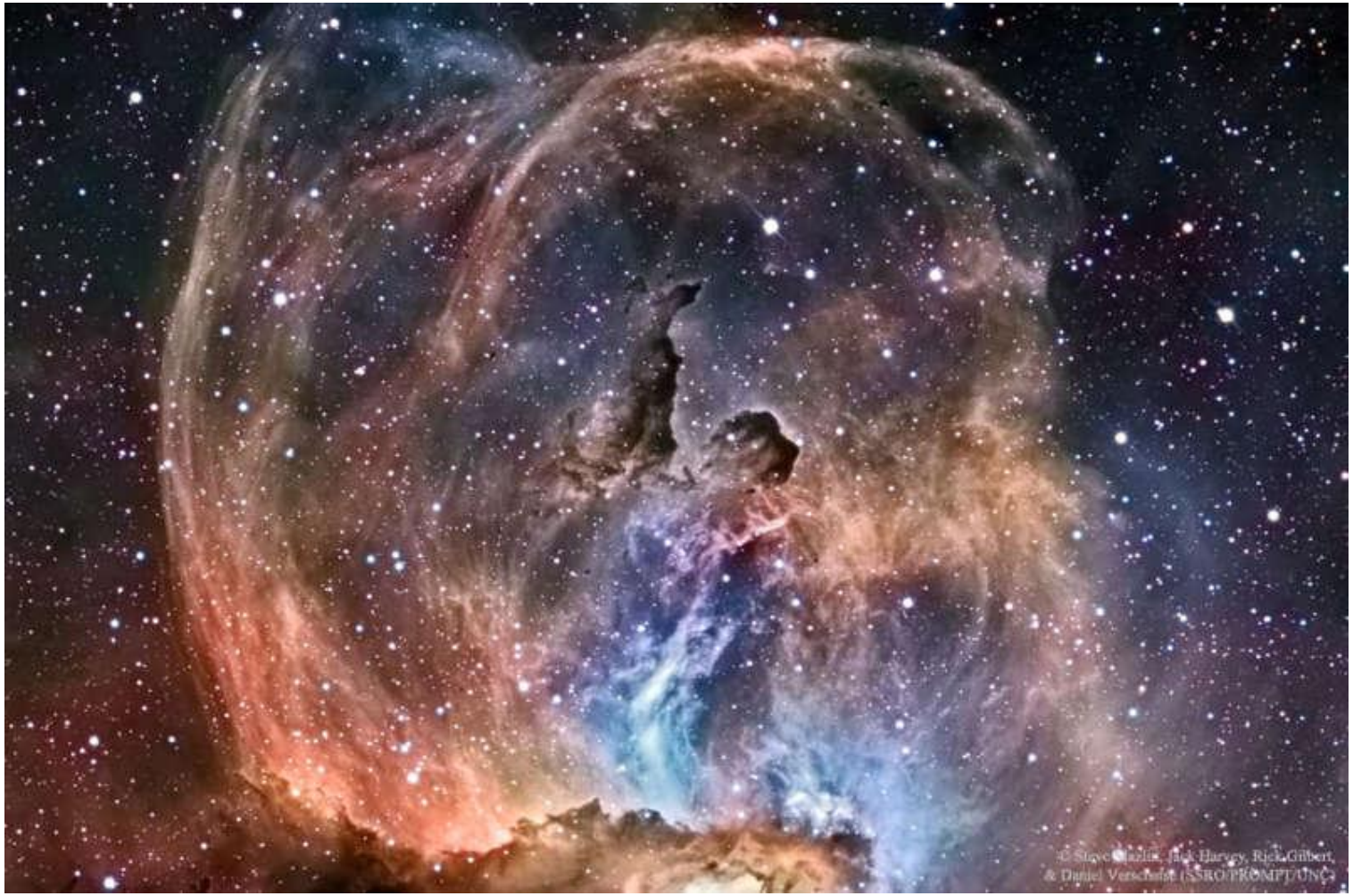

Що це за об’єкт?

Відповідь

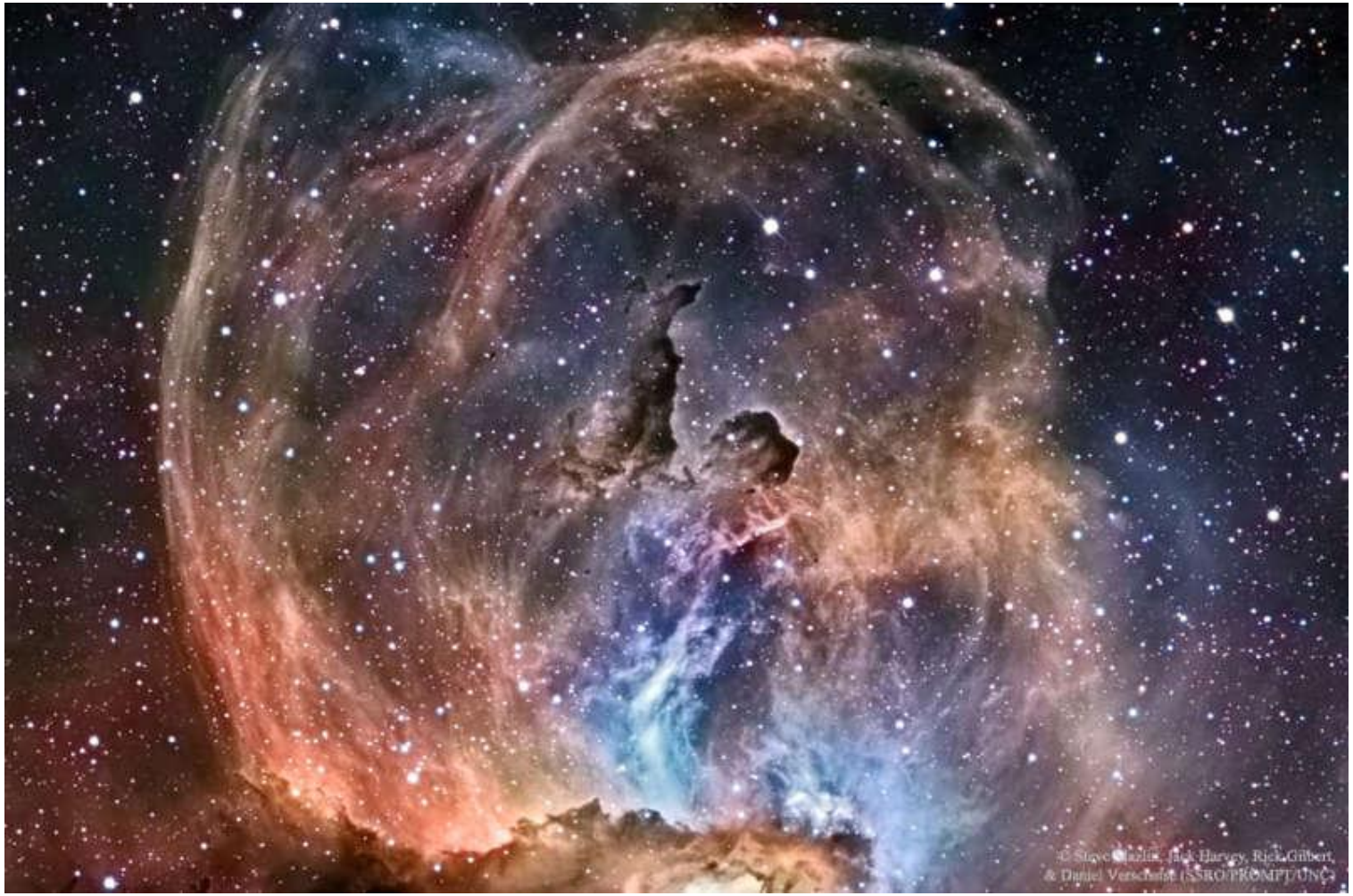

Туманність Статуя Свободи

Питання

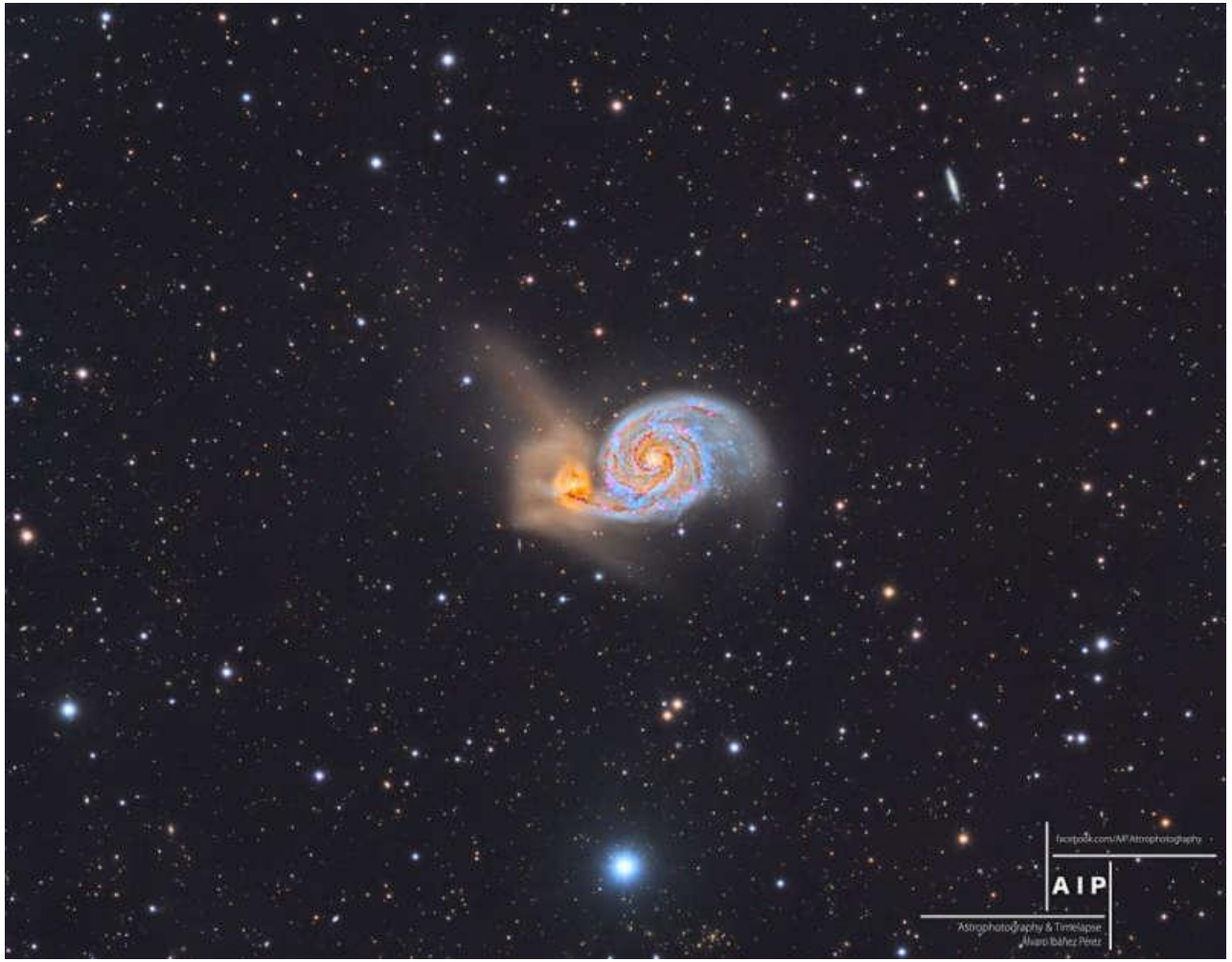

Що це за об’єкт?

Відповідь

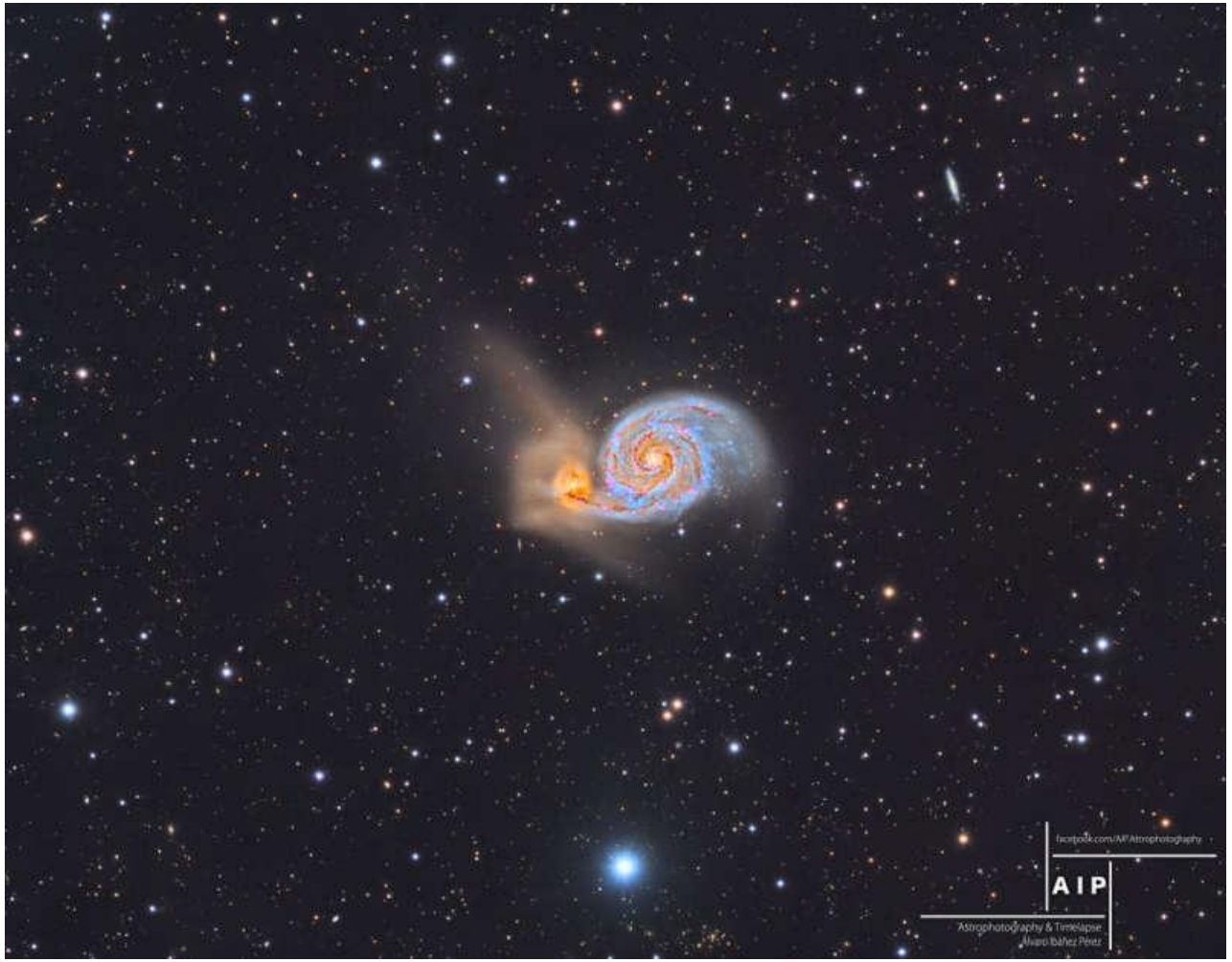

Галактика Водоворот, M51 CVn

Питання

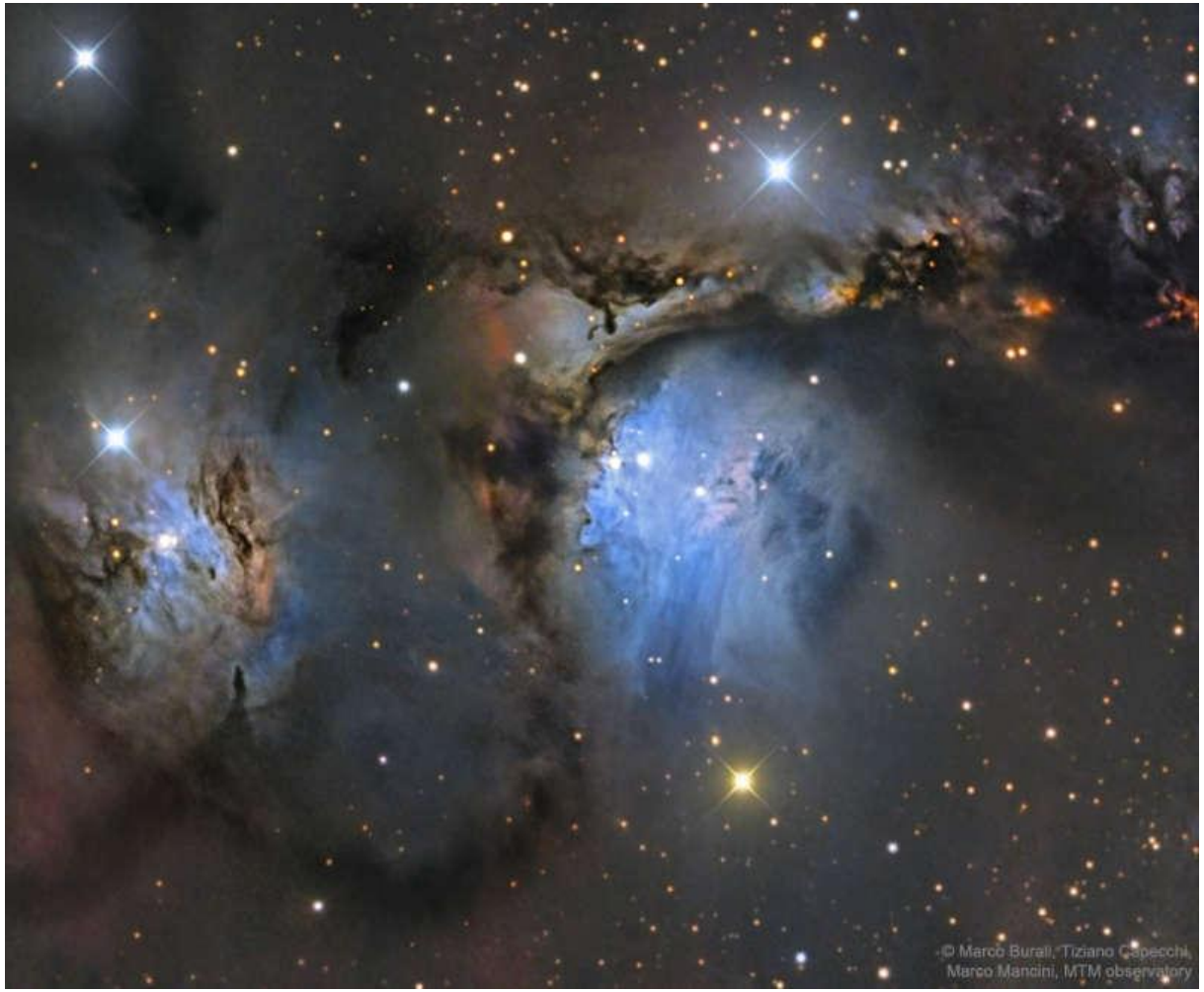

Що це за об’єкт?

Відповідь

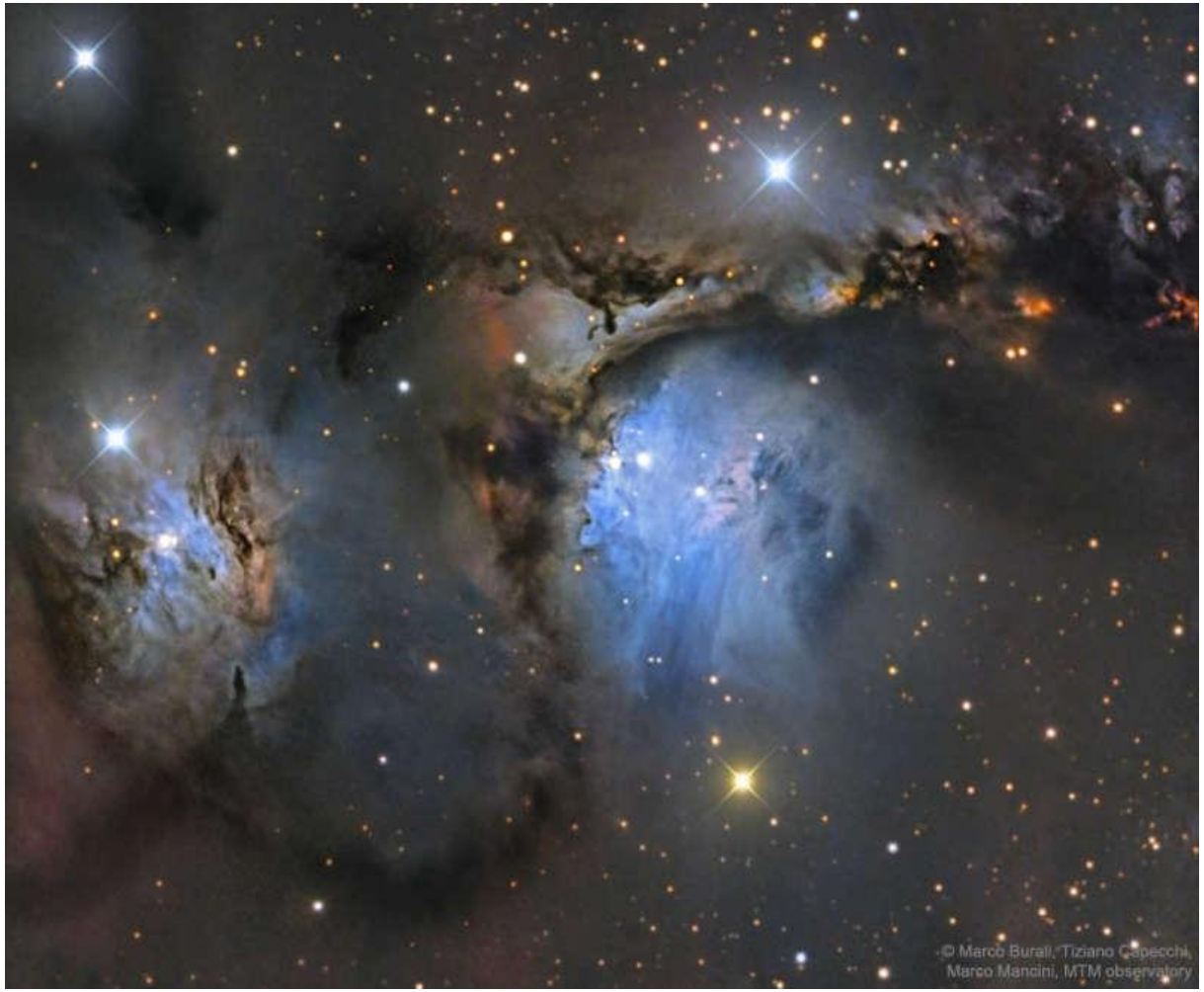

M78 Ori

Питання

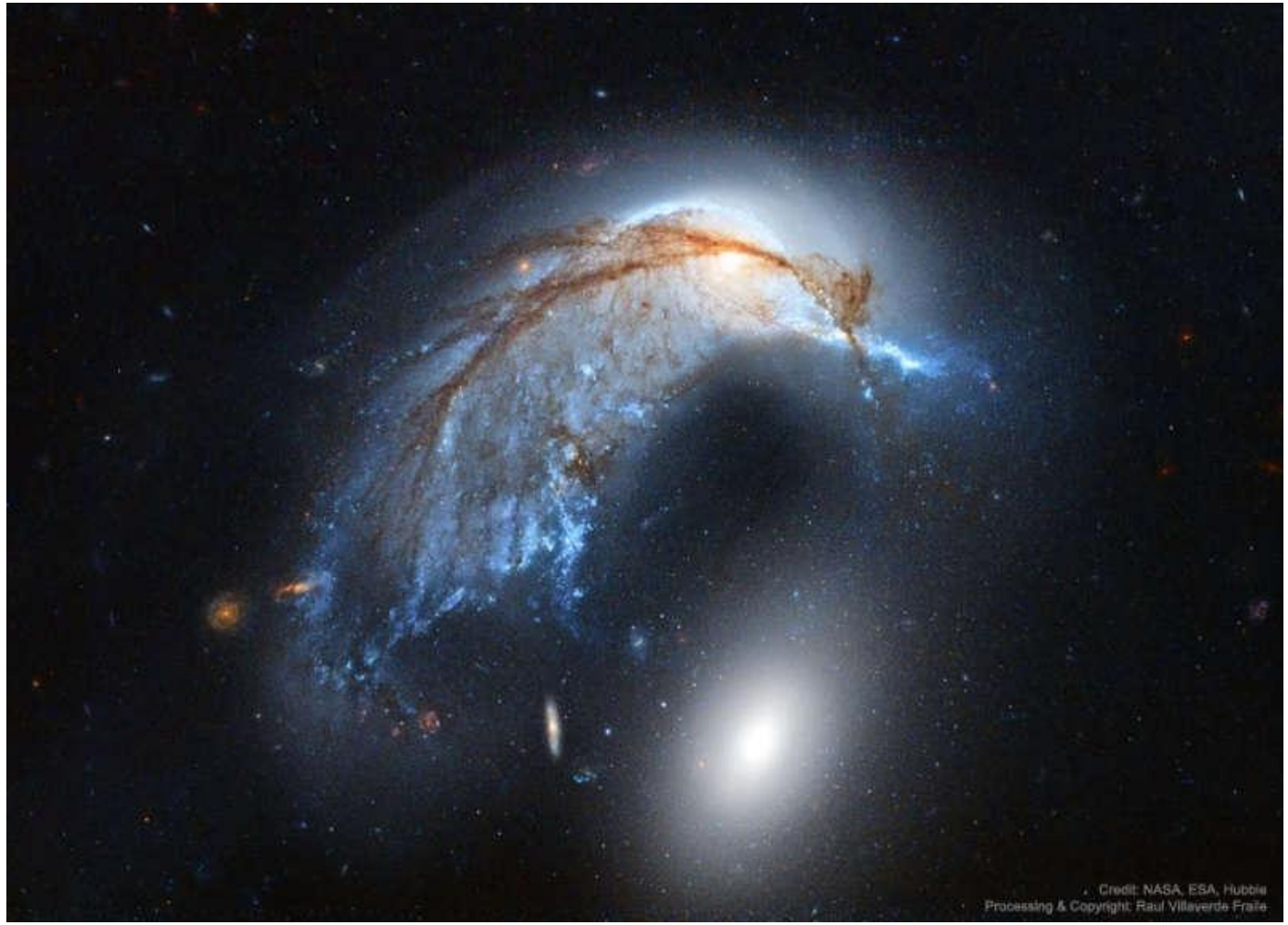

Що це за об’єкт?

Відповідь

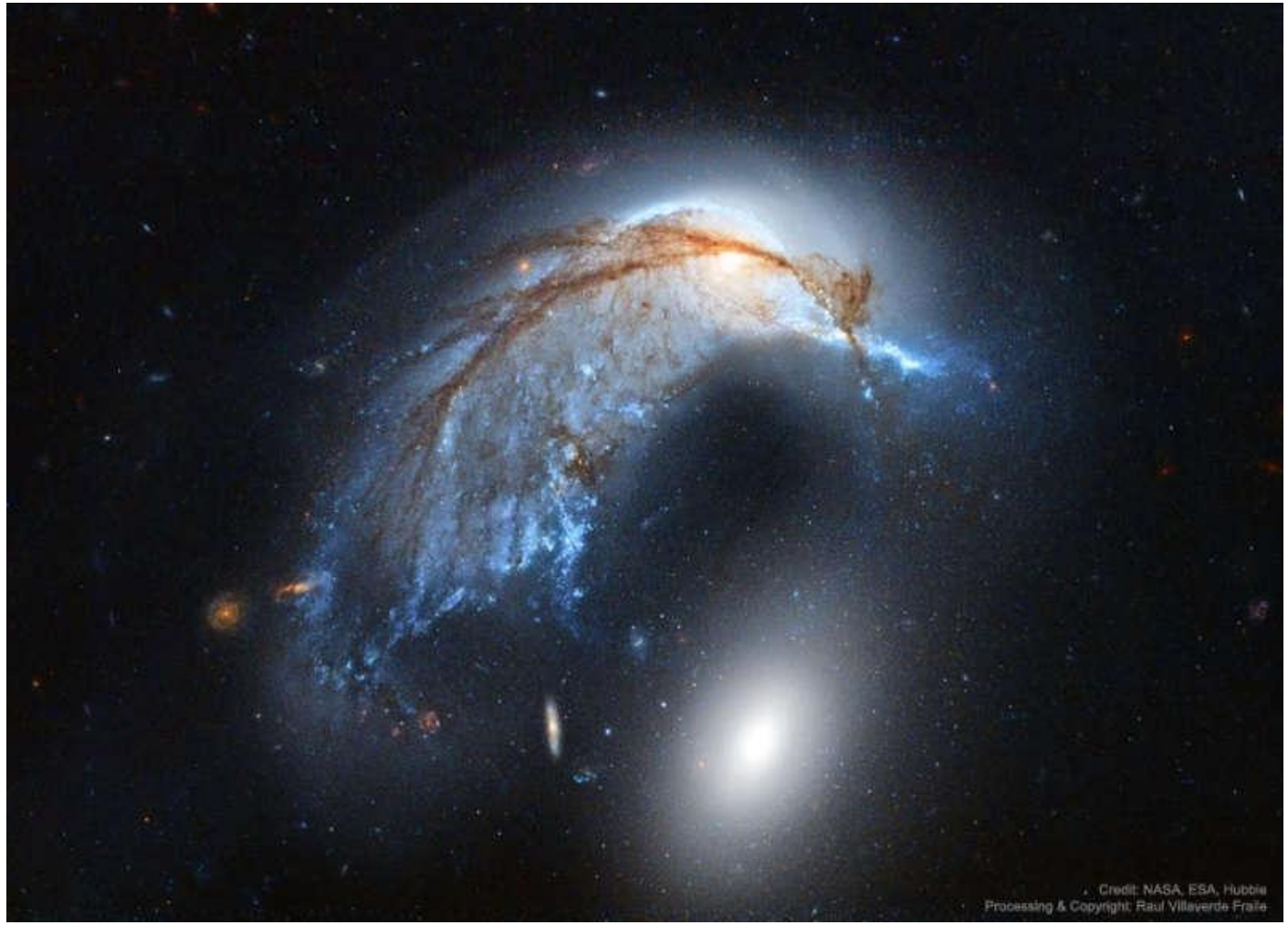

Туманність Морська Свинка

Хвилинка цікавих фактів

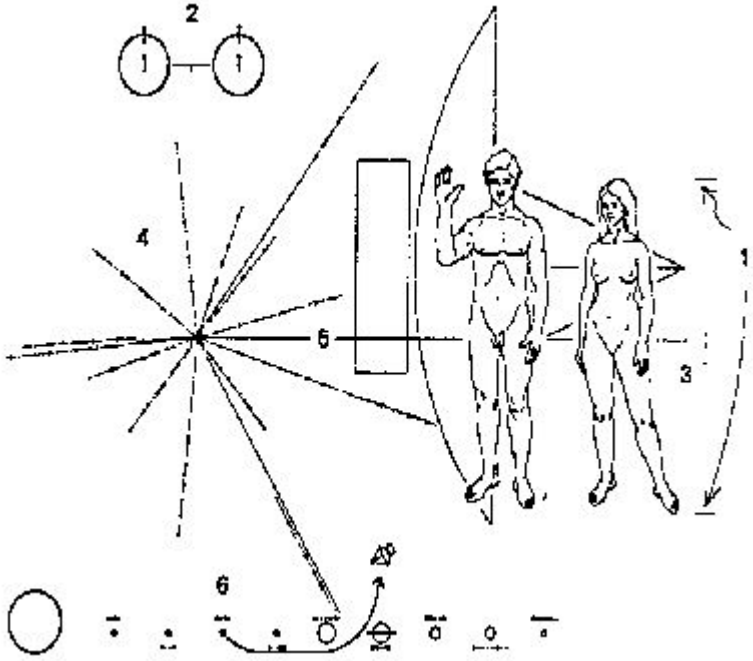

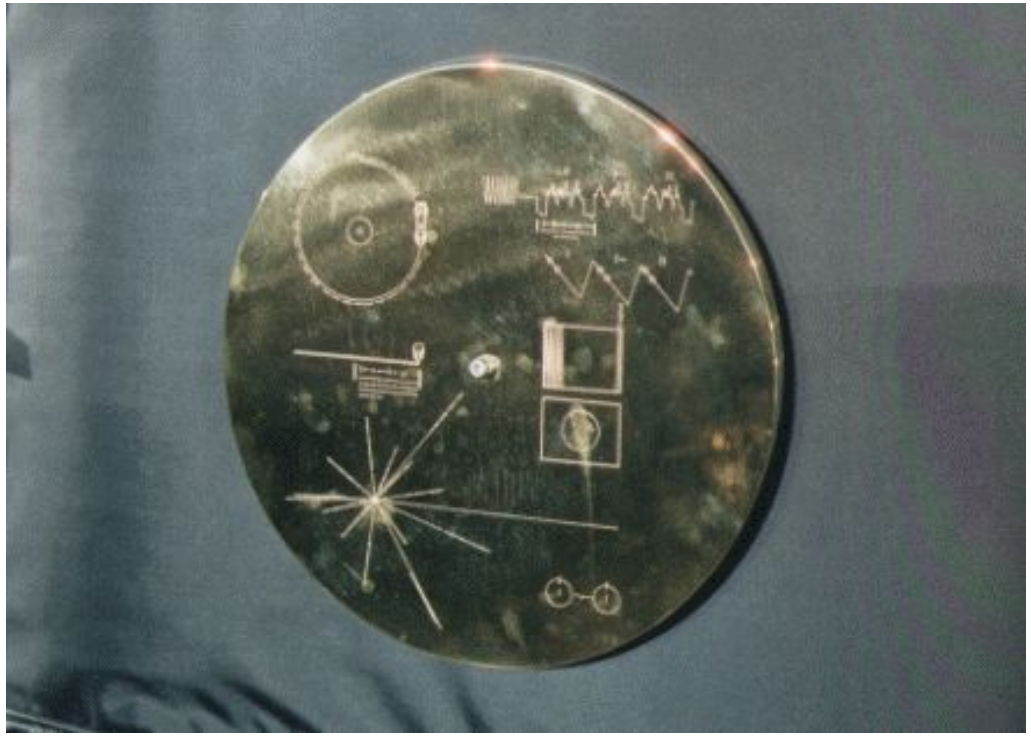

- Золоті анодовані диски із нанесеним символічним зображенням

  (Піонер-11 та Піонер-12)

- Позолочений мідний диск, на якому записані звуки та зображення, що описують культуру та побут життя на Землі

  (Вояджер-1 та Вояджер-2)

Хвилинка цікавих фактів

Джерела зареєстрованих гравітаційних хвиль:

- GW150914 – 14 вересня 2015 року (z=0.09, 36 Ms & 29Ms)
- GW151226 – 26 грудня 2015 року (z=0.09, 8Ms & 14 Ms)

Хвилинка цікавих фактів

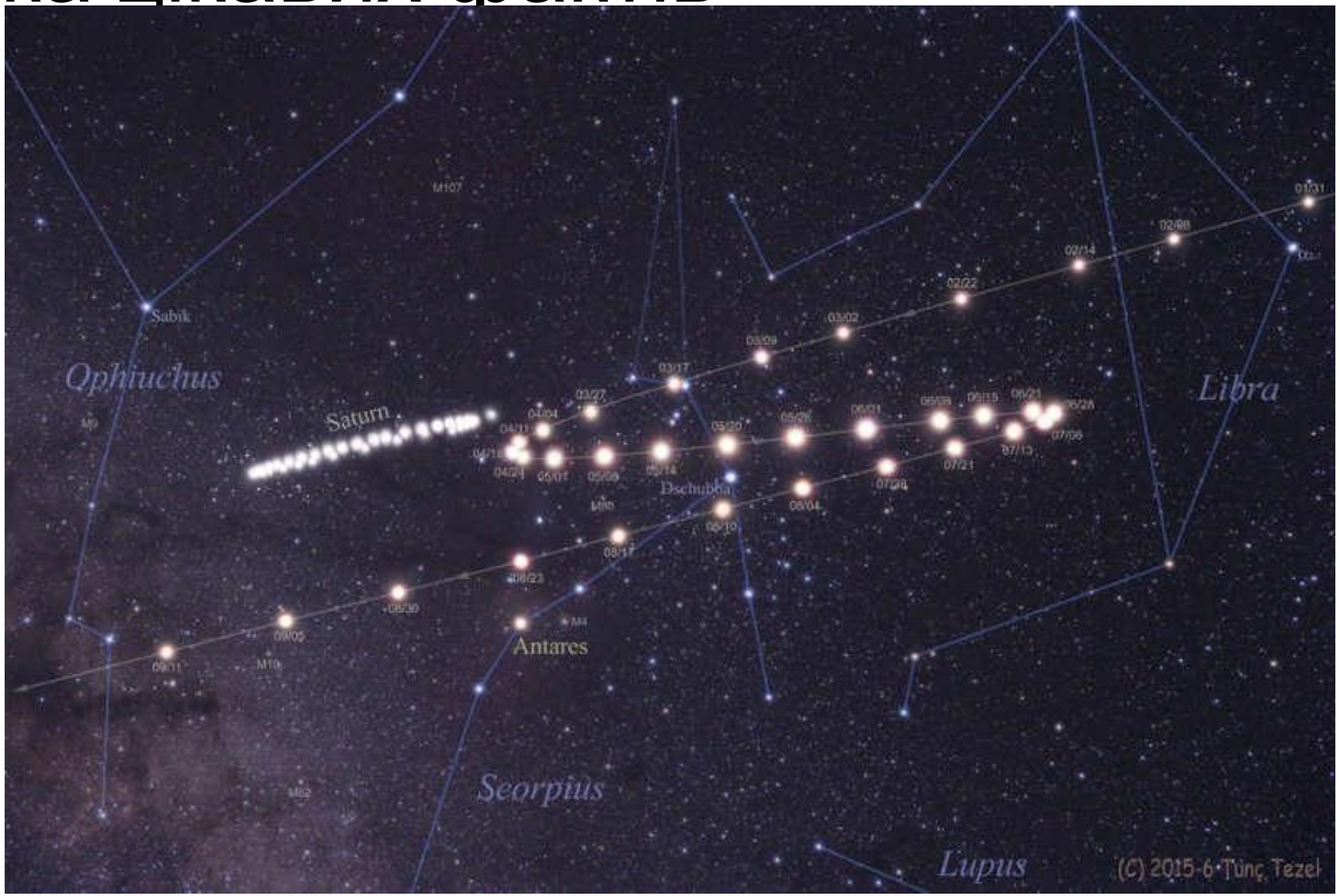

Сатурн та Марс

Хвилинка цікавих фактів

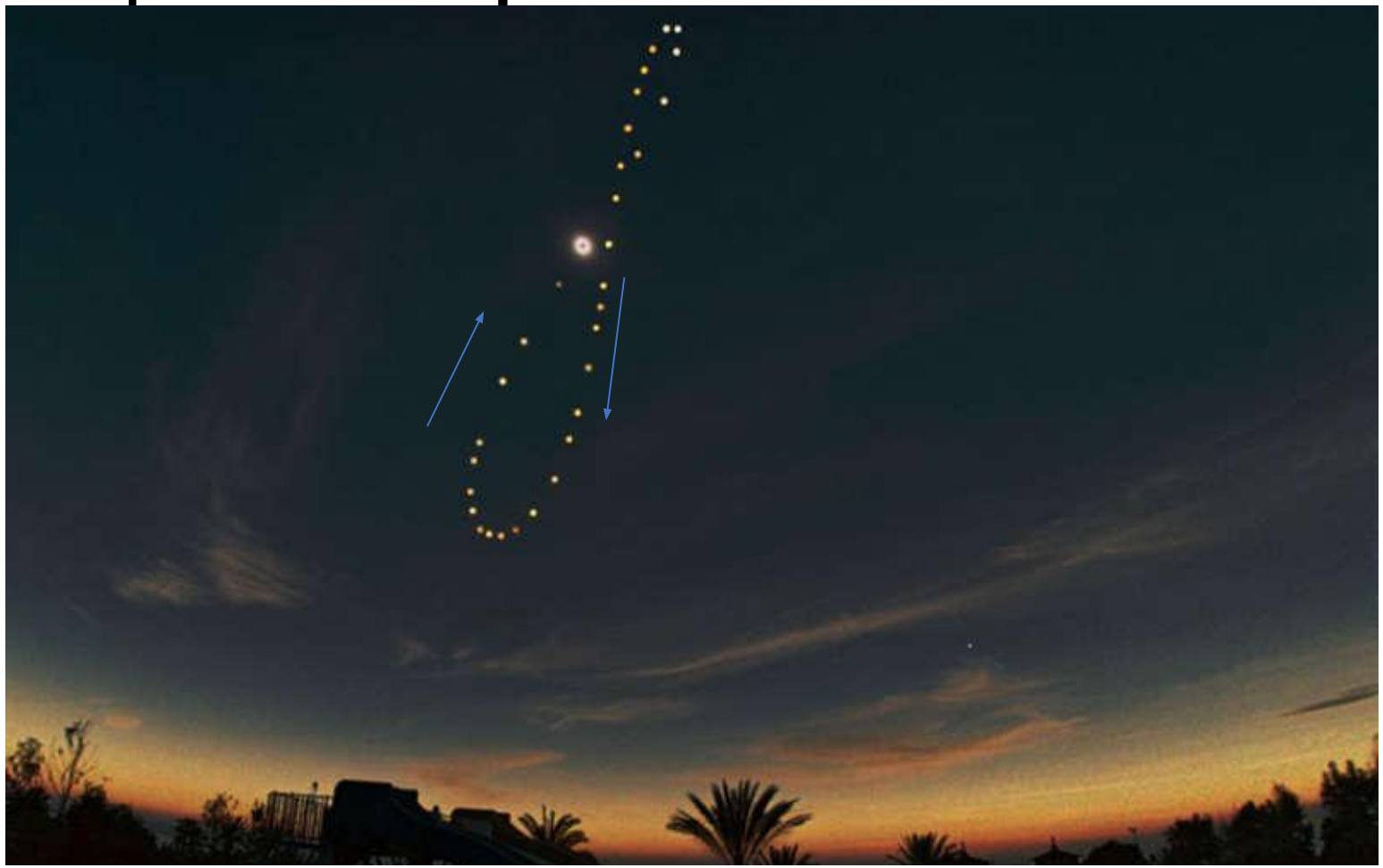

Тутулема.

Напрямок руху Сонця показано стрілками

Хвилинка цікавих фактів

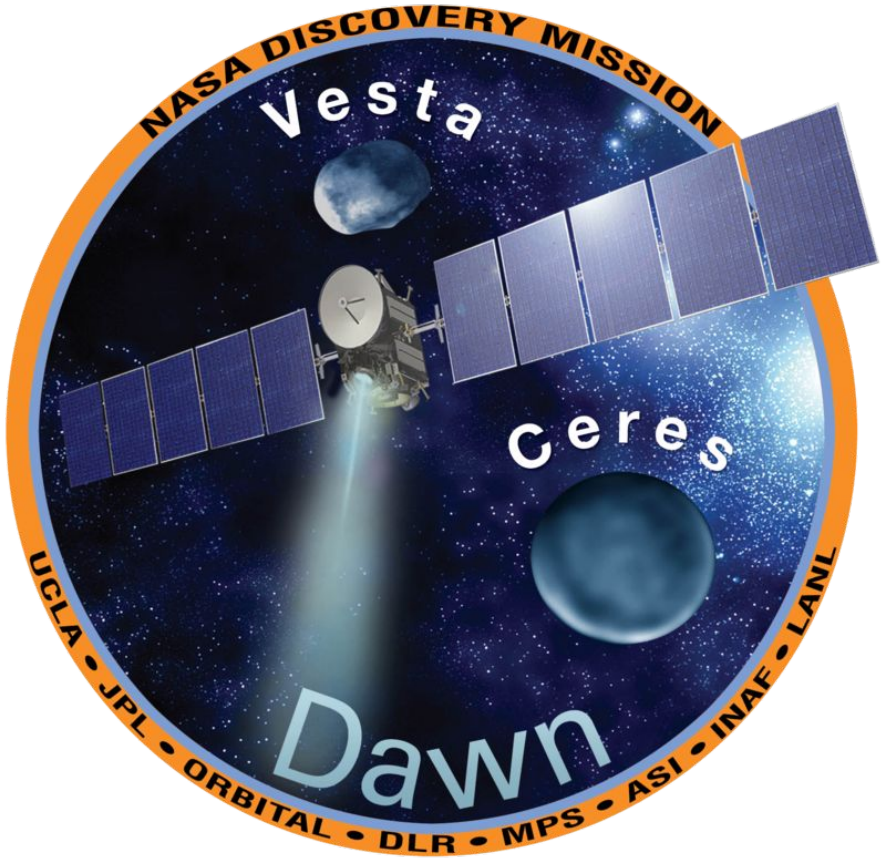

Dawn летів до Церери, робив зупинку біля Вести

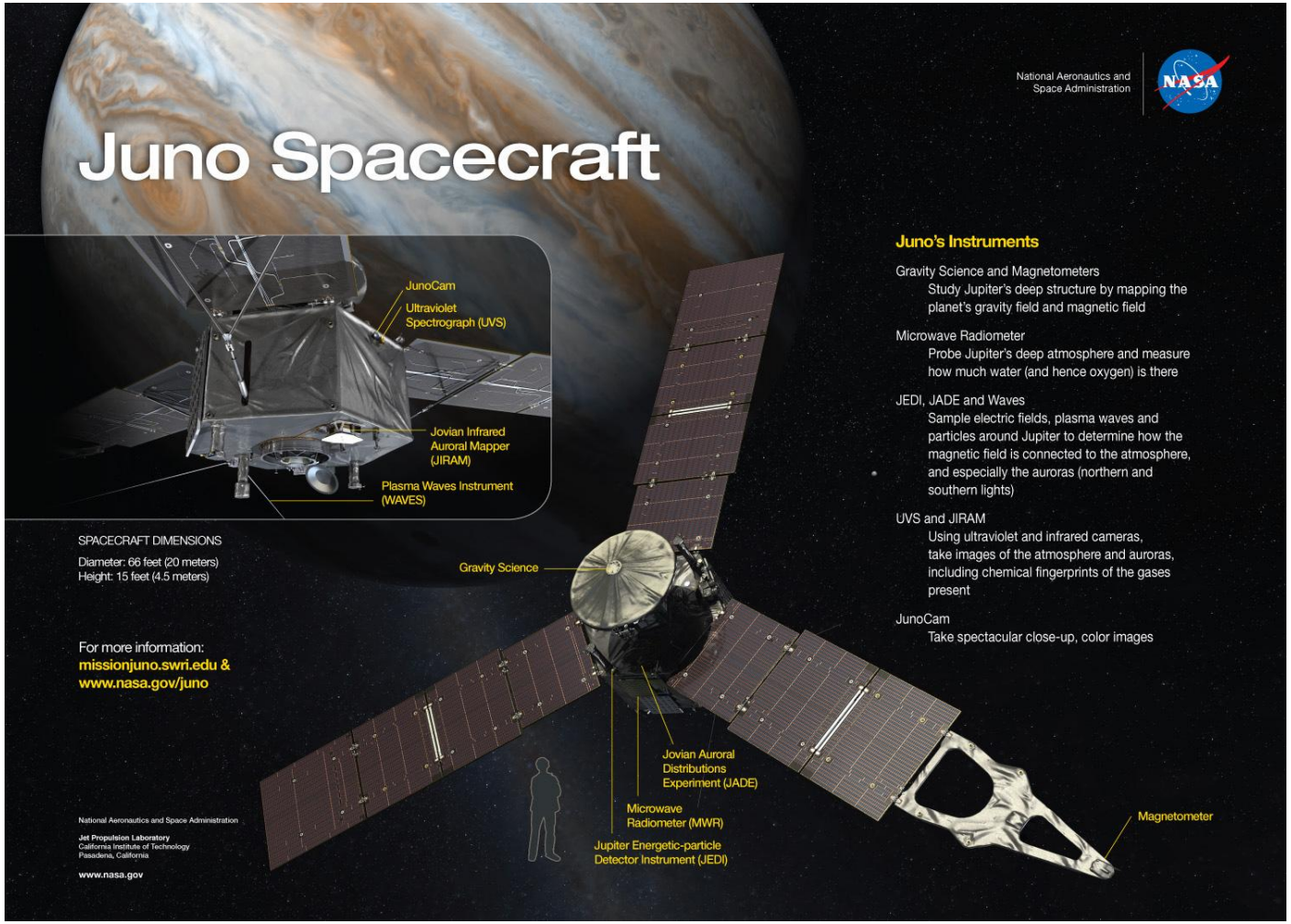

Juno (Юнона) летіла до Юпітера, зараз там

Хвилинка цікавих фактів

От чего вымерли динозавры? Их внезапное исчезновение произошло 65 миллионов лет назад. Геологи и палеонтологи часто высказывают идею, что в то время произошло столкновение с большим астероидом или кометой

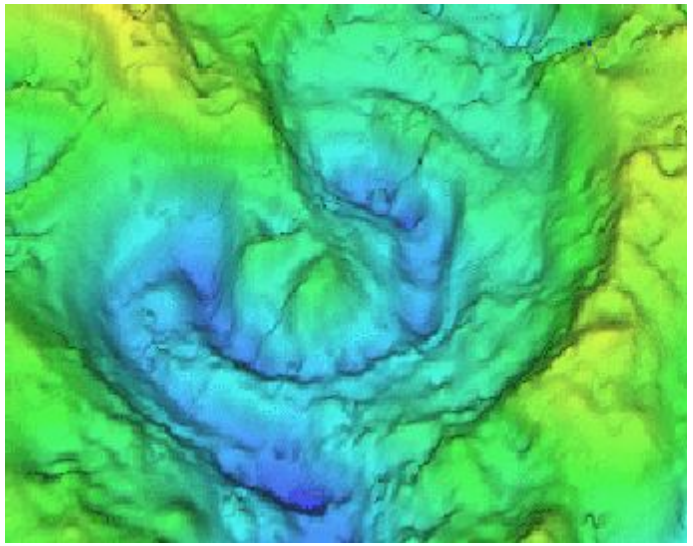

В 1990 году эта теория подтвердилась. Космохимик Алан Хилдебранд открыл кольцеобразную структуру, имеющую 180 км в диаметре и возраст 65 миллионов лет, которую все еще можно различить под осадочными слоями на полуострове Юкатан в Мексике. Контуры этой структуры видны на картинке.

Независимо от точных причин массового вымирания, считается, что мы живем в счастливое время, поскольку такие столкновения случаются лишь раз в 100 миллионов лет!

Шутка-минутка

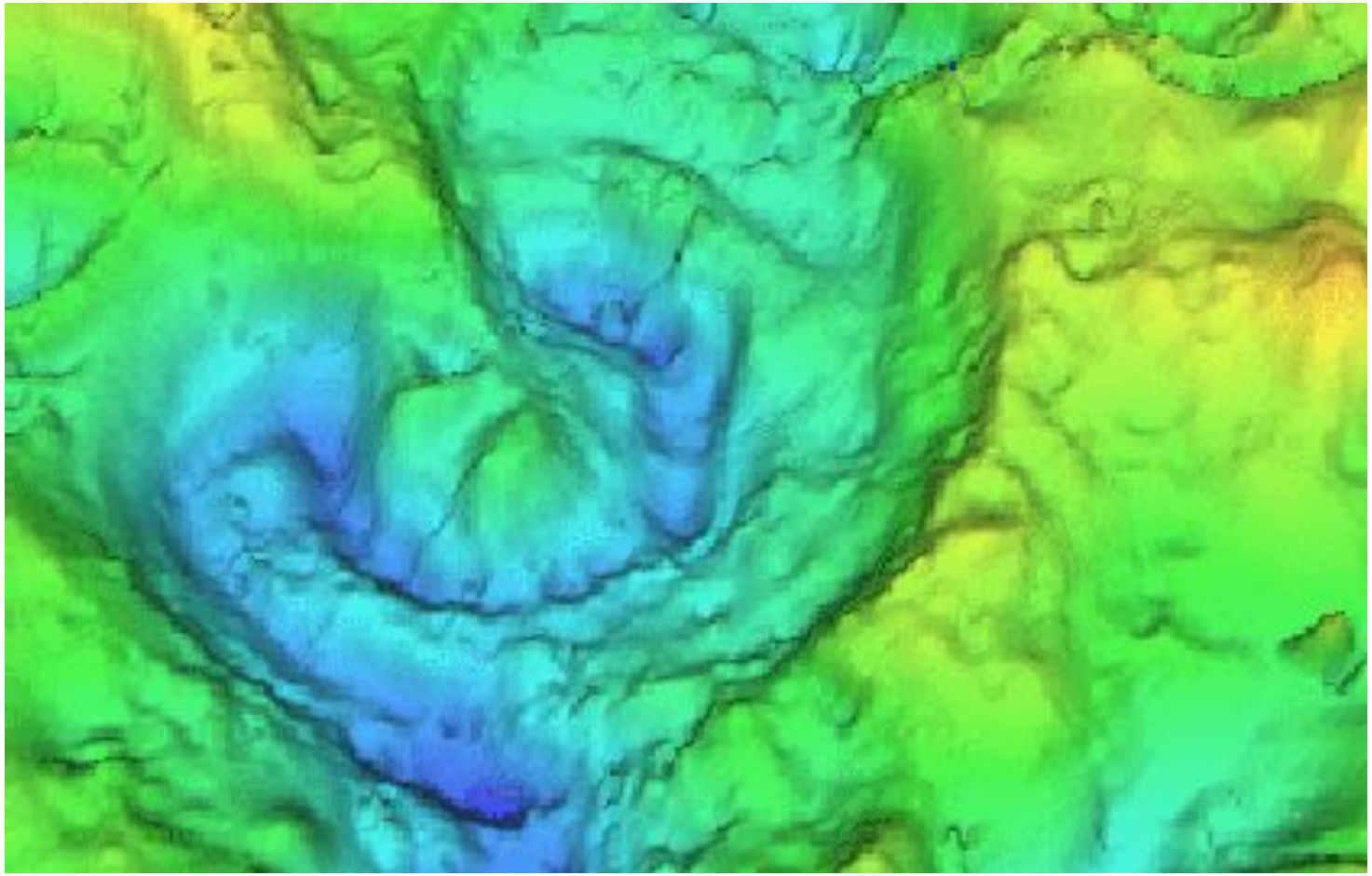

Когда услышал, что живешь в счастливое время

Шутка-минутка

Братец, различай спутники Сатурна!

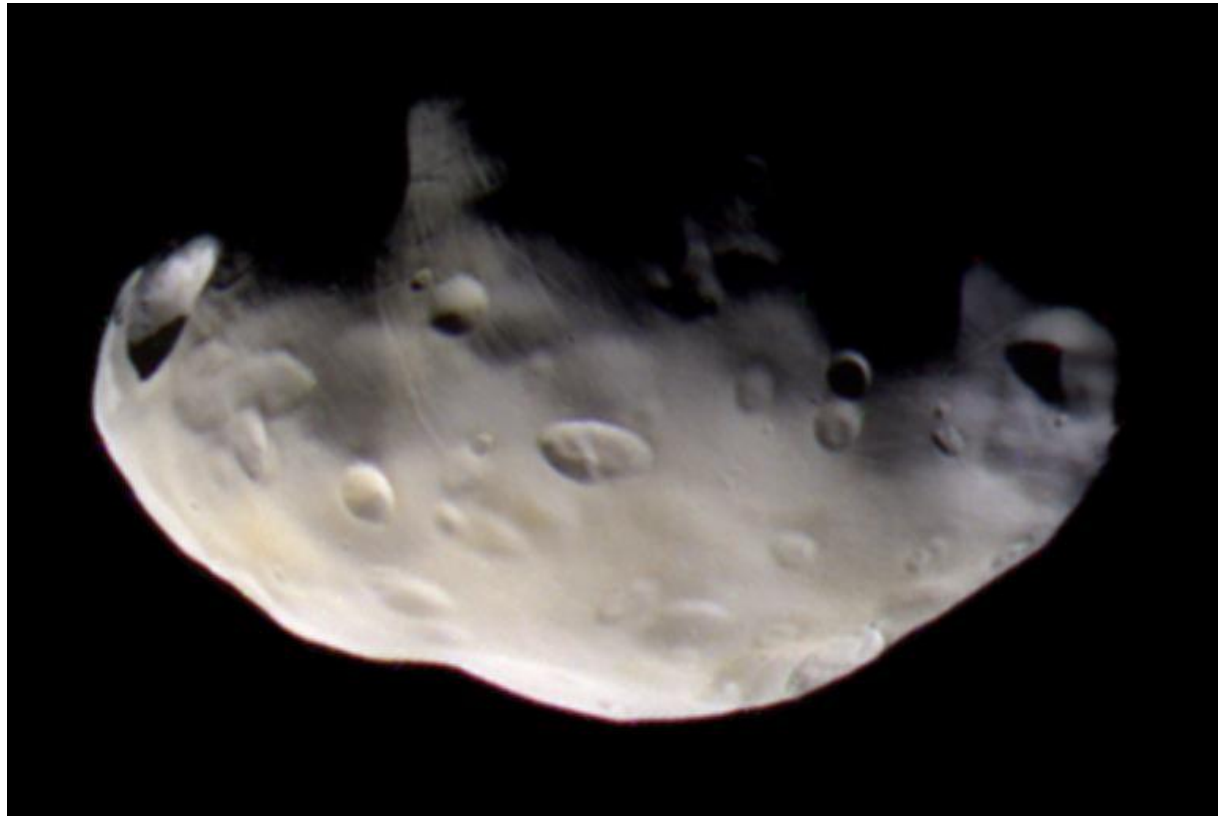

Это Пандора

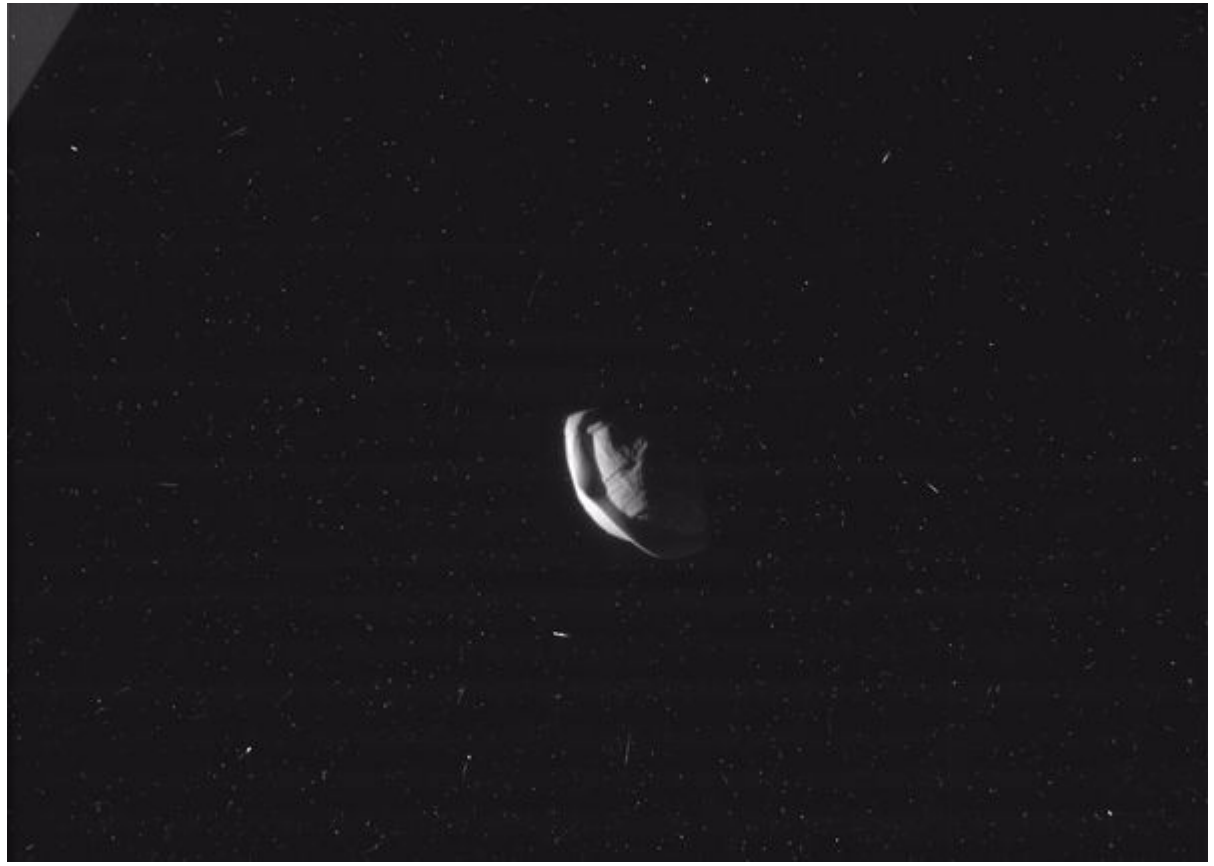

А это Пан (пельмешек, вареник, роза

Шутка-минутка

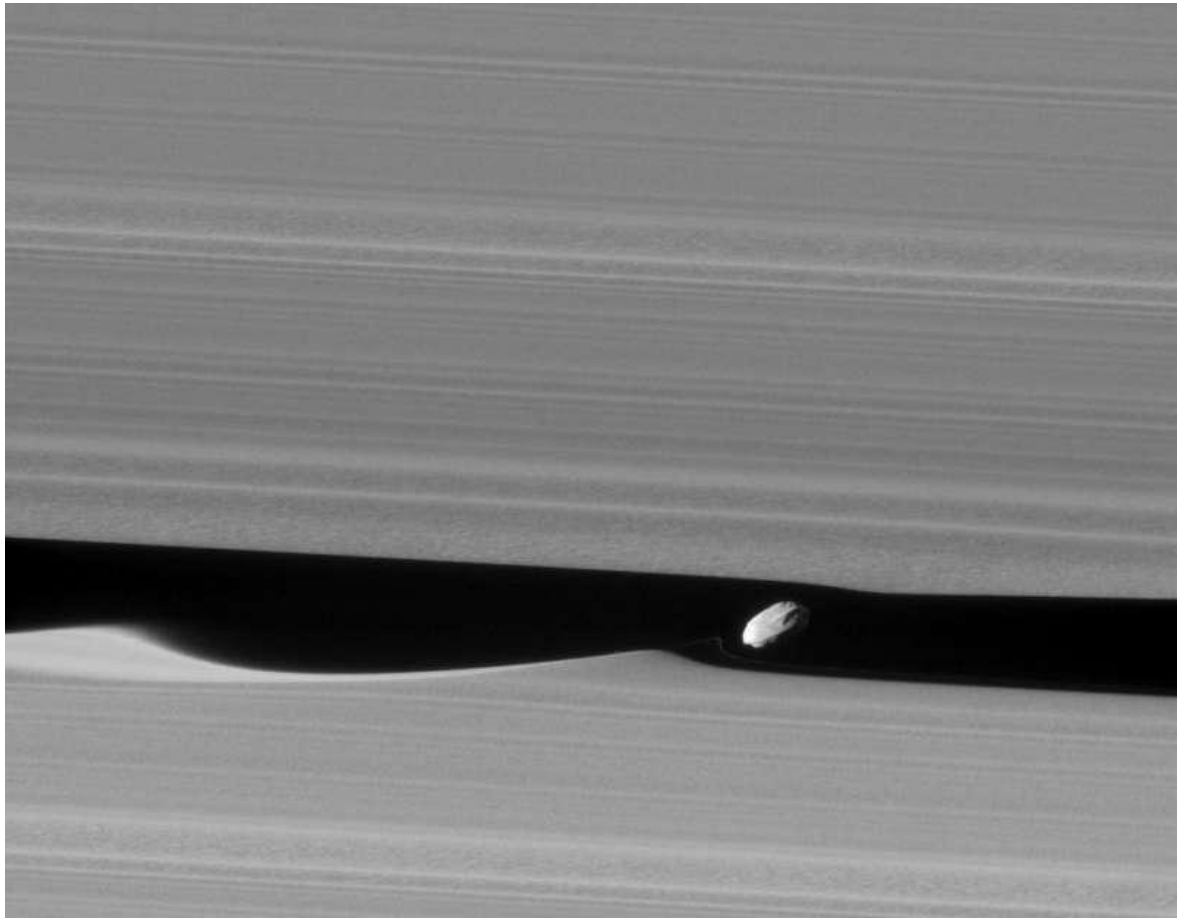

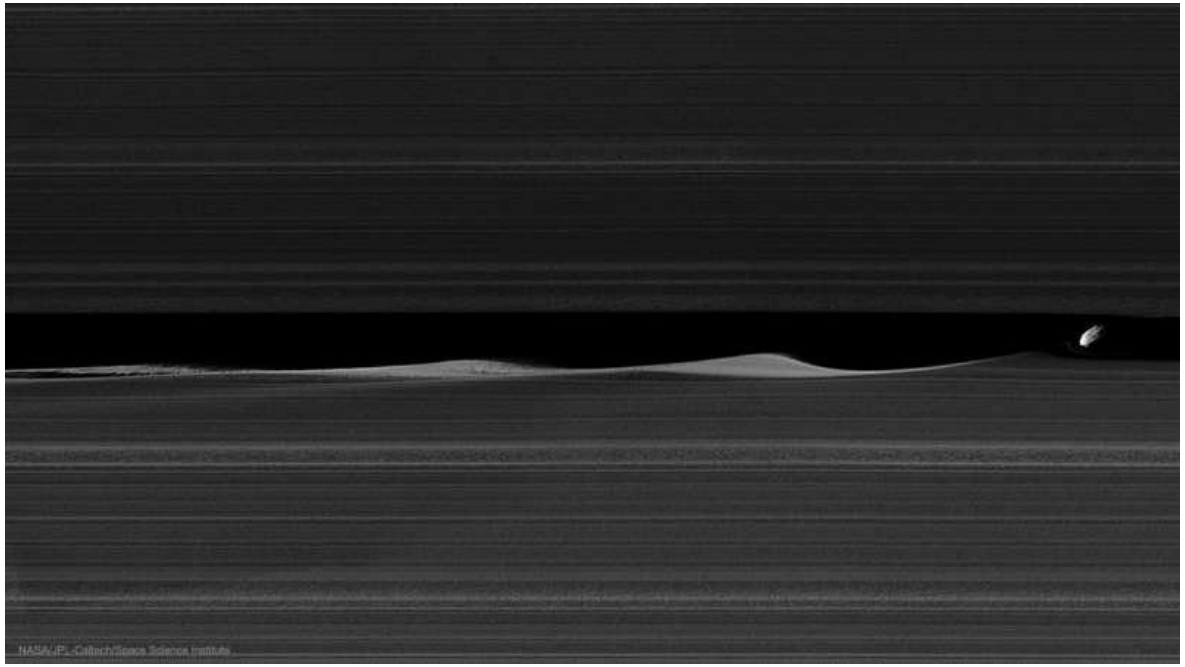

А это Дафнис, и она создает волны

Знайдіть:
-комету
-спіральну галактику
-розсіяне зоряне скупчення
-залишок наднових
-туманність Ескімос
- Крабоподібну туманність
-шлем Тора
-галактику Колесо Воза
-туманність Мураха.

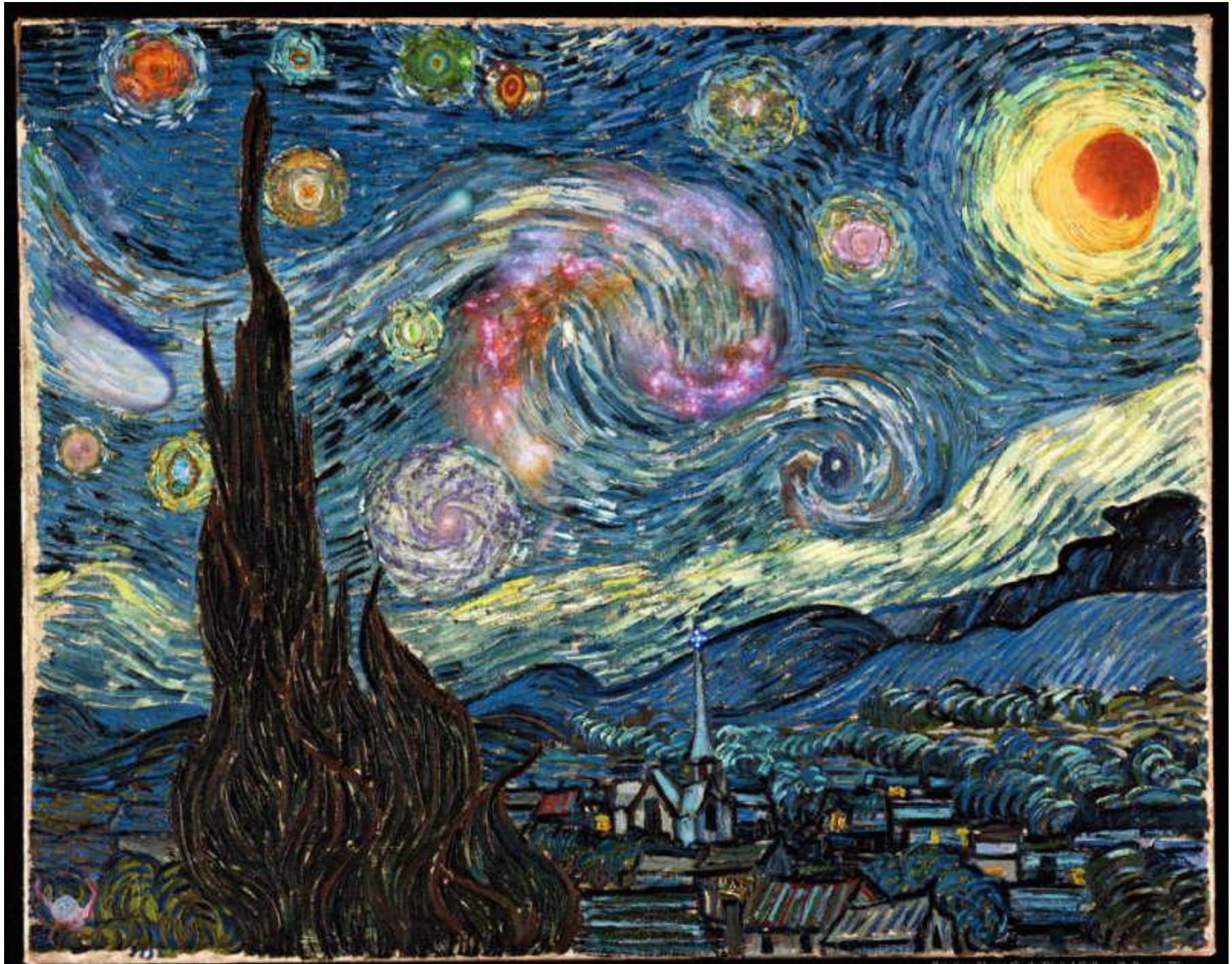

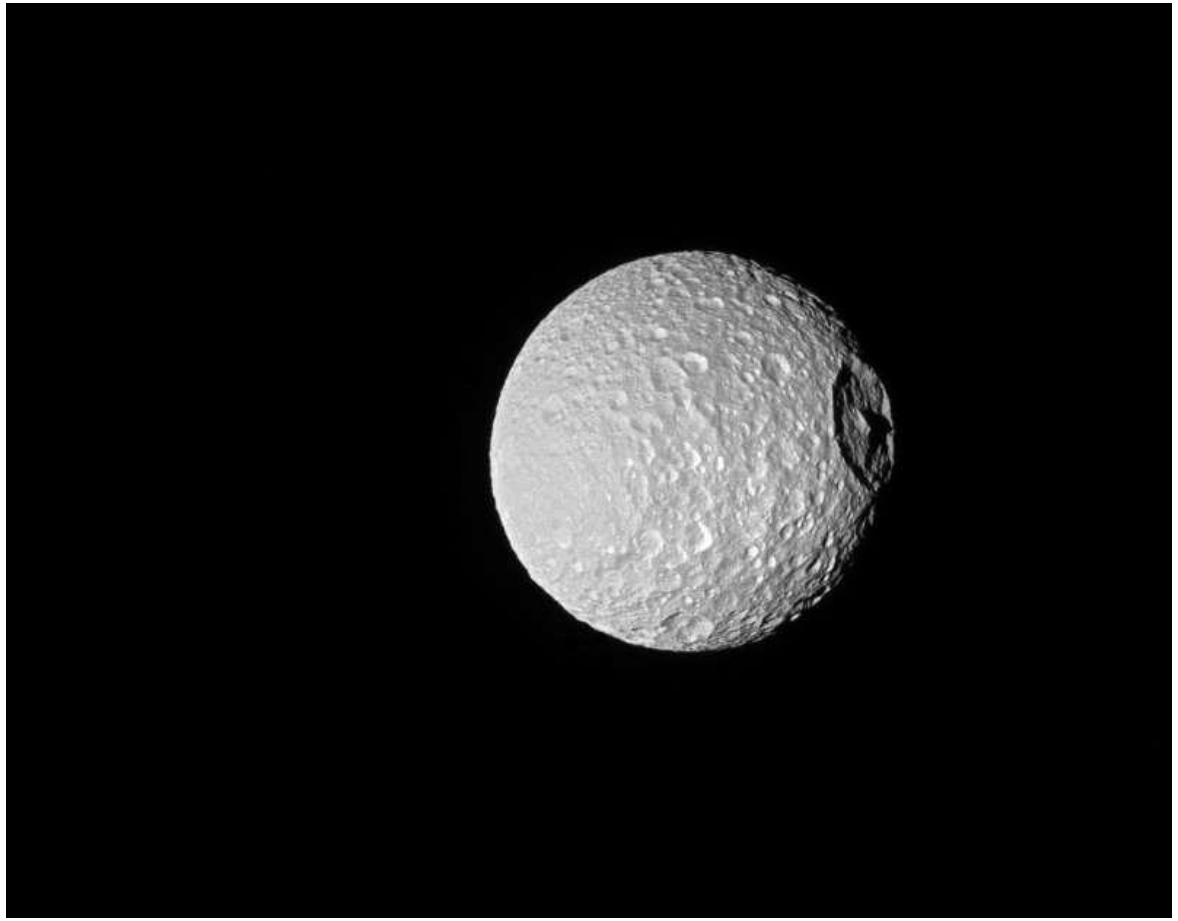

Що ще ви зможете тут знайти?

Так-с, так-с, кто тут у нас? Ахахахах

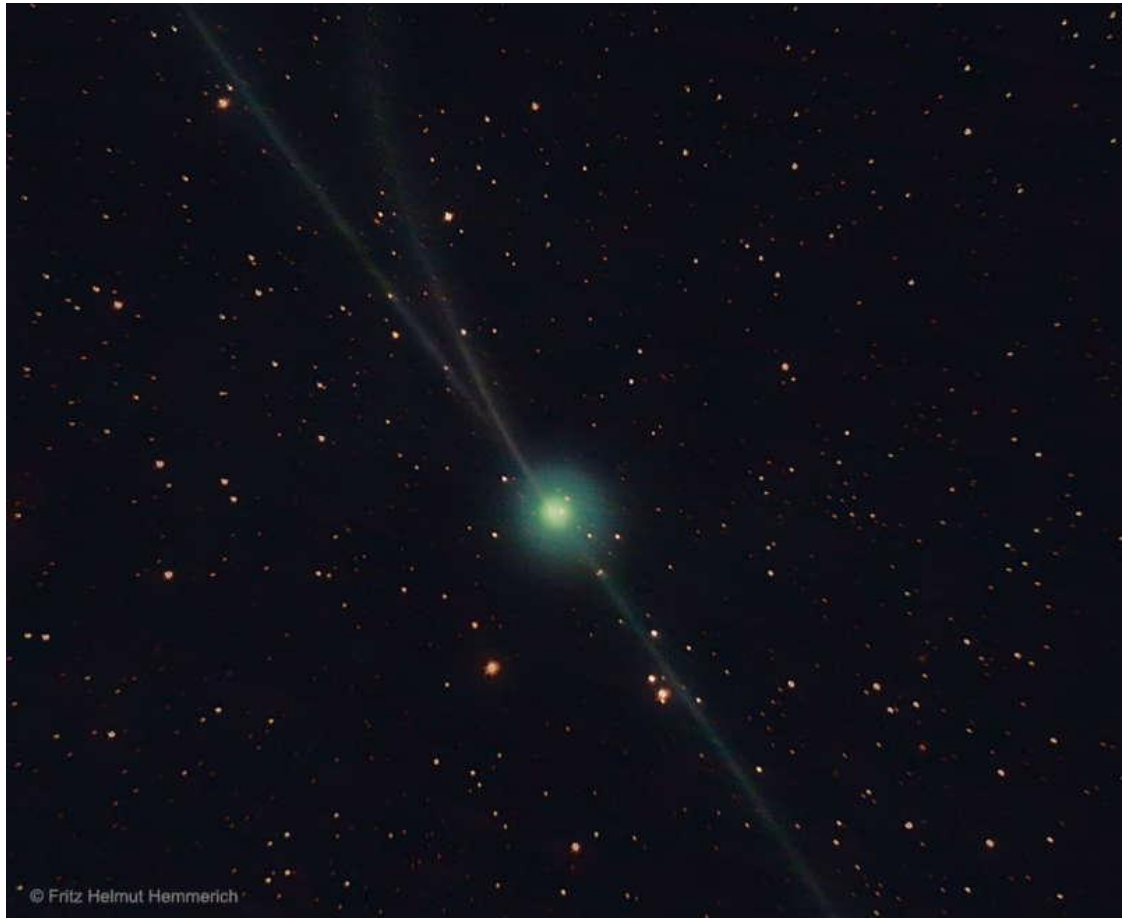

Мимас, кратер и гора

Комета Энке и почти три хвоста