Савченко Елена Михайловна,
учитель математики высшей квалификационной категории.
Муниципальное общеобразовательное учреждение гимназия №1,
г. Полярные Зори, Мурманская обл.

Задачи на переливания

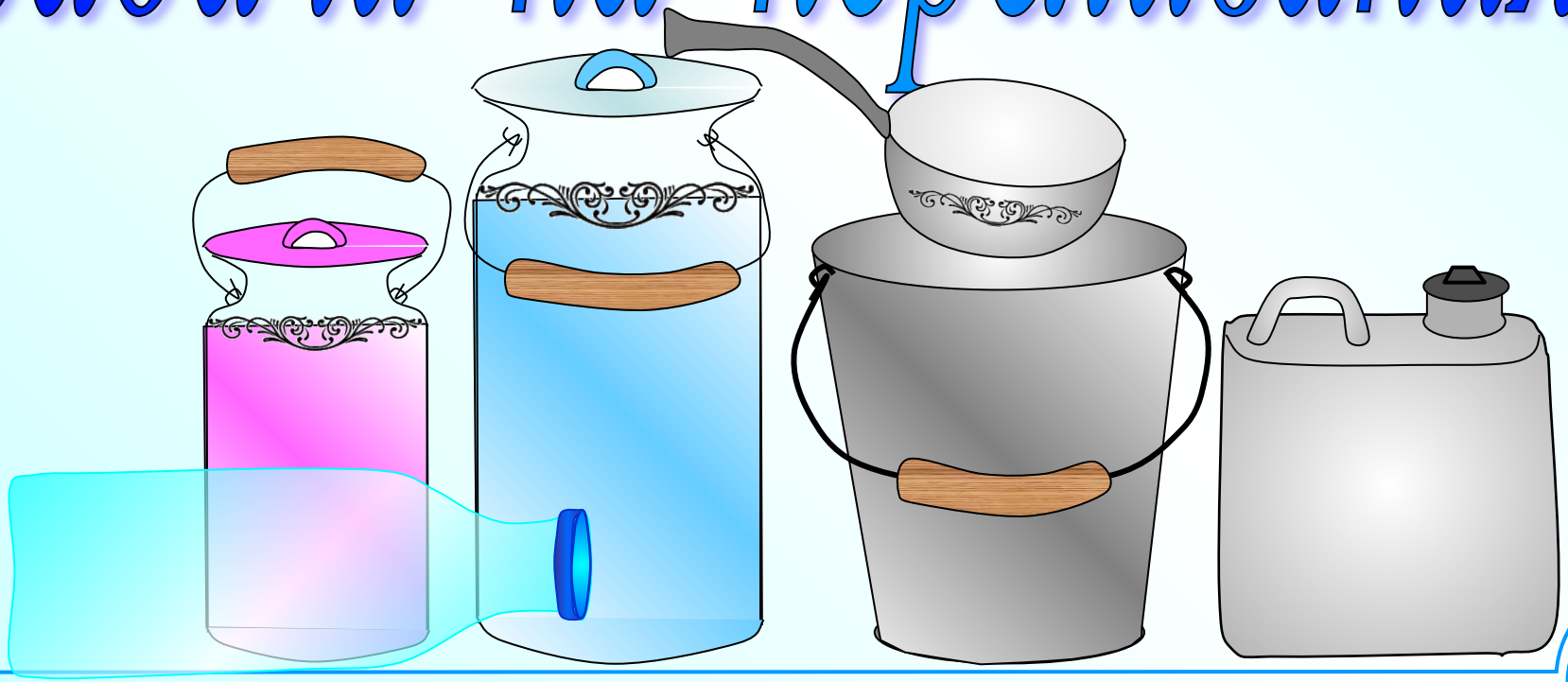

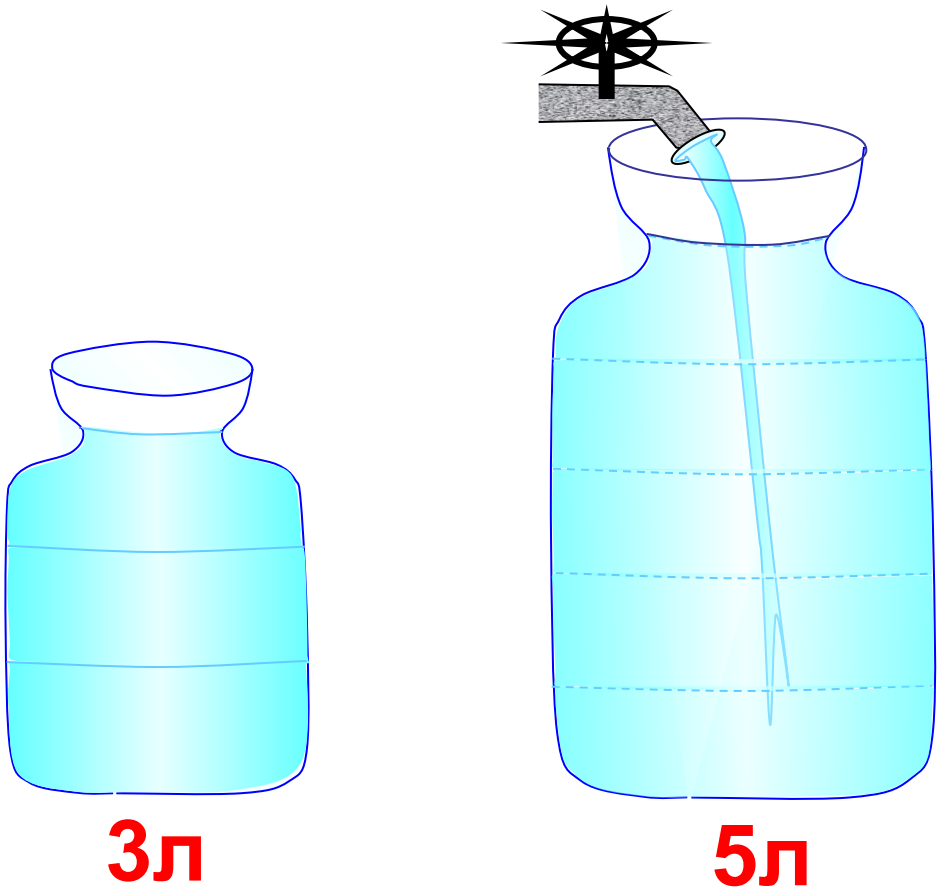

Имеются два сосуда вместимостью 3л и 5л. Как с помощью этих сосудов налить из водопроводного крана 4 л воды?

3л	5л
0	5

Имеются два сосуда вместимостью 8л и 5л. Как с помощью этих сосудов налить из водопроводного крана 7л воды?

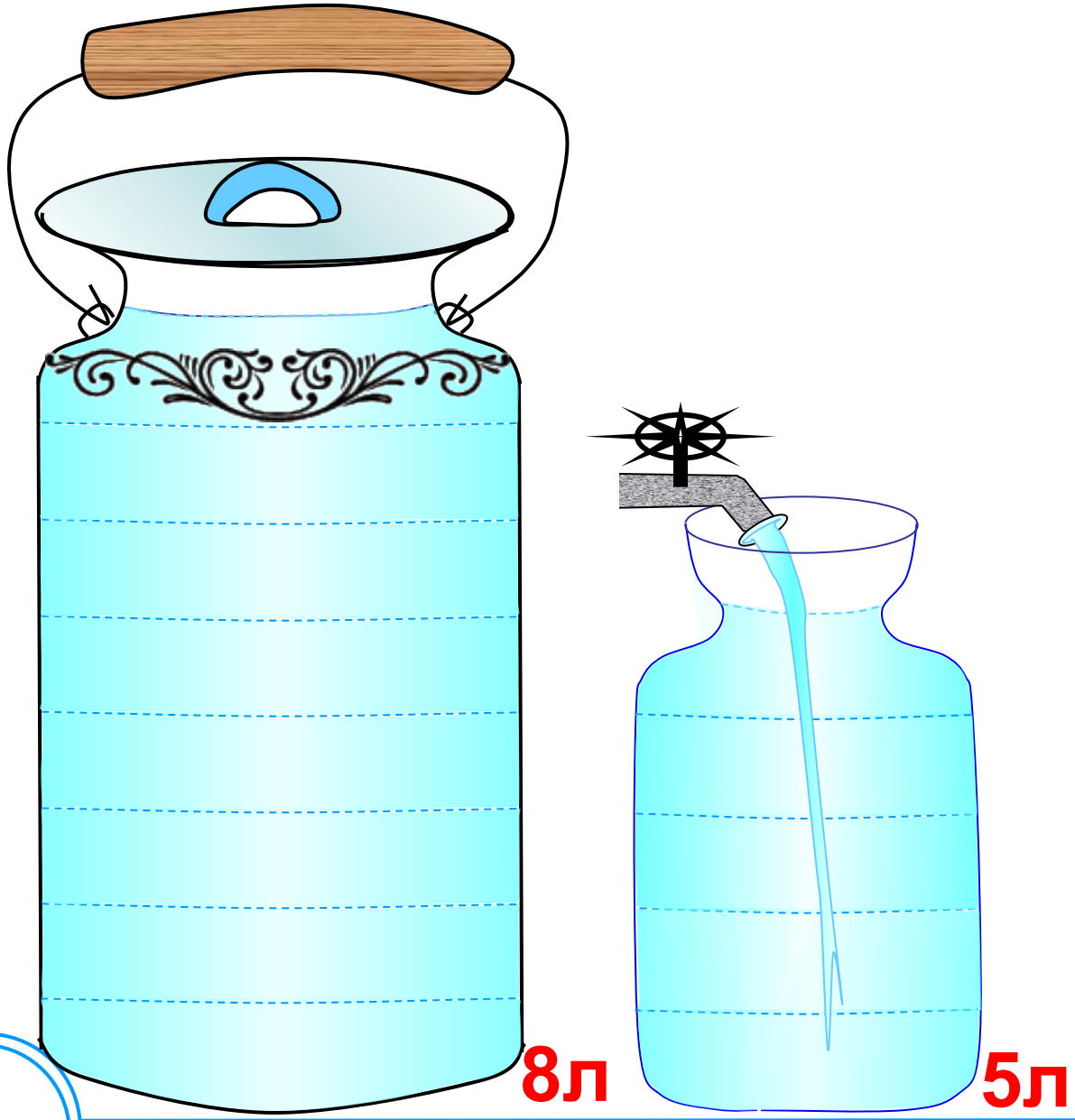

8л	5л
7	

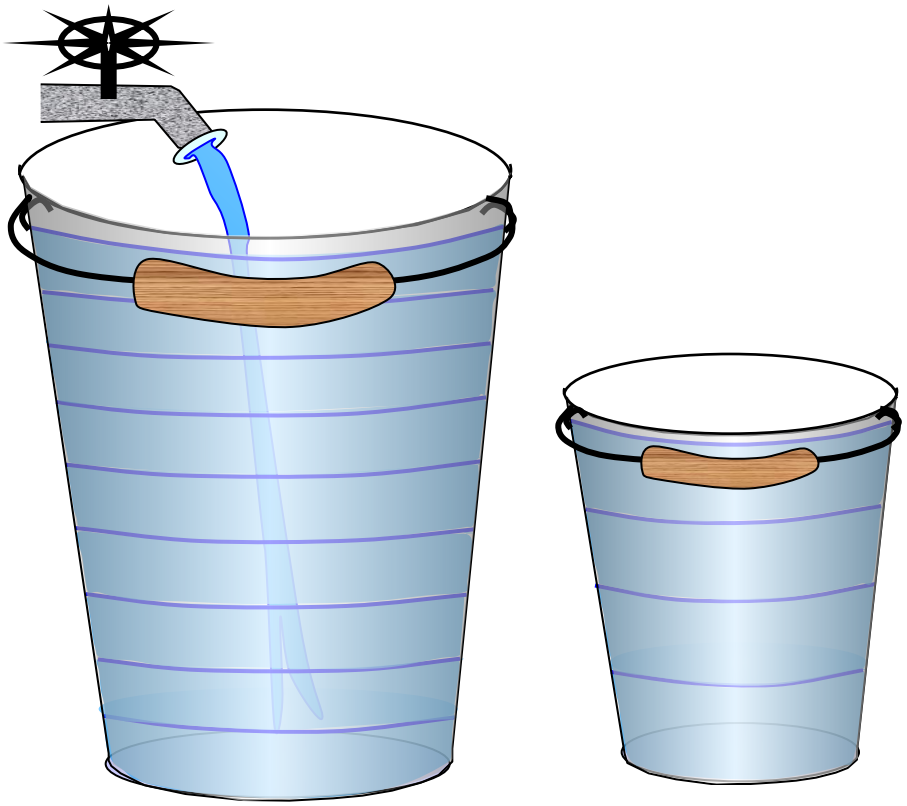

Как, имея два ведра емкостью 4л и 9л, налить из водопроводного крана 6л воды?

9л								**6**	
4л									

9л **4л**

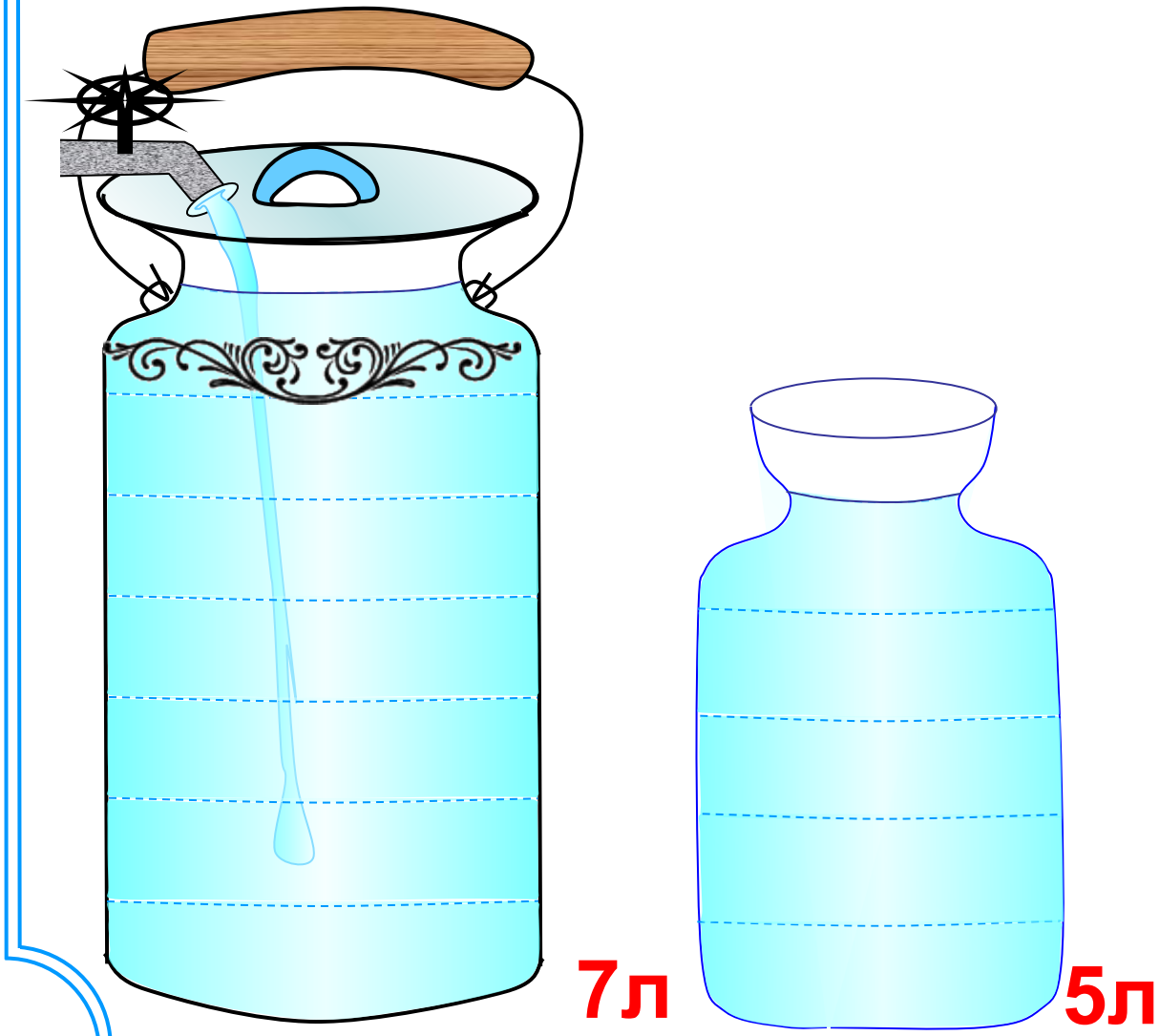

Как, имея лишь два сосуда вместимостью 5л и 7л, налить из водопроводного крана 6л воды?

7л	5л
6	