Какое у вас настроение

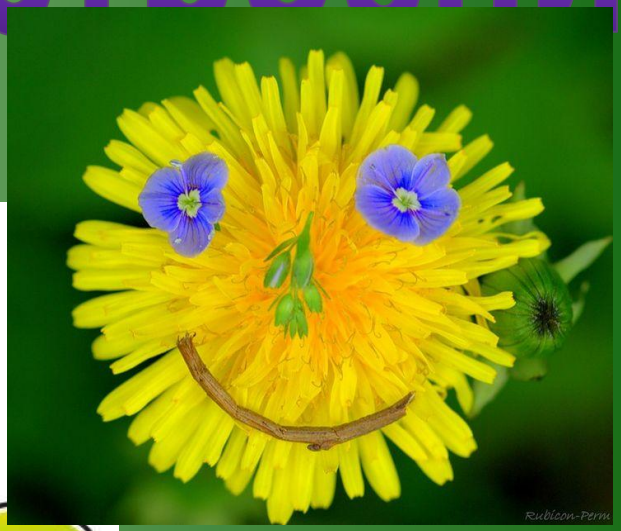

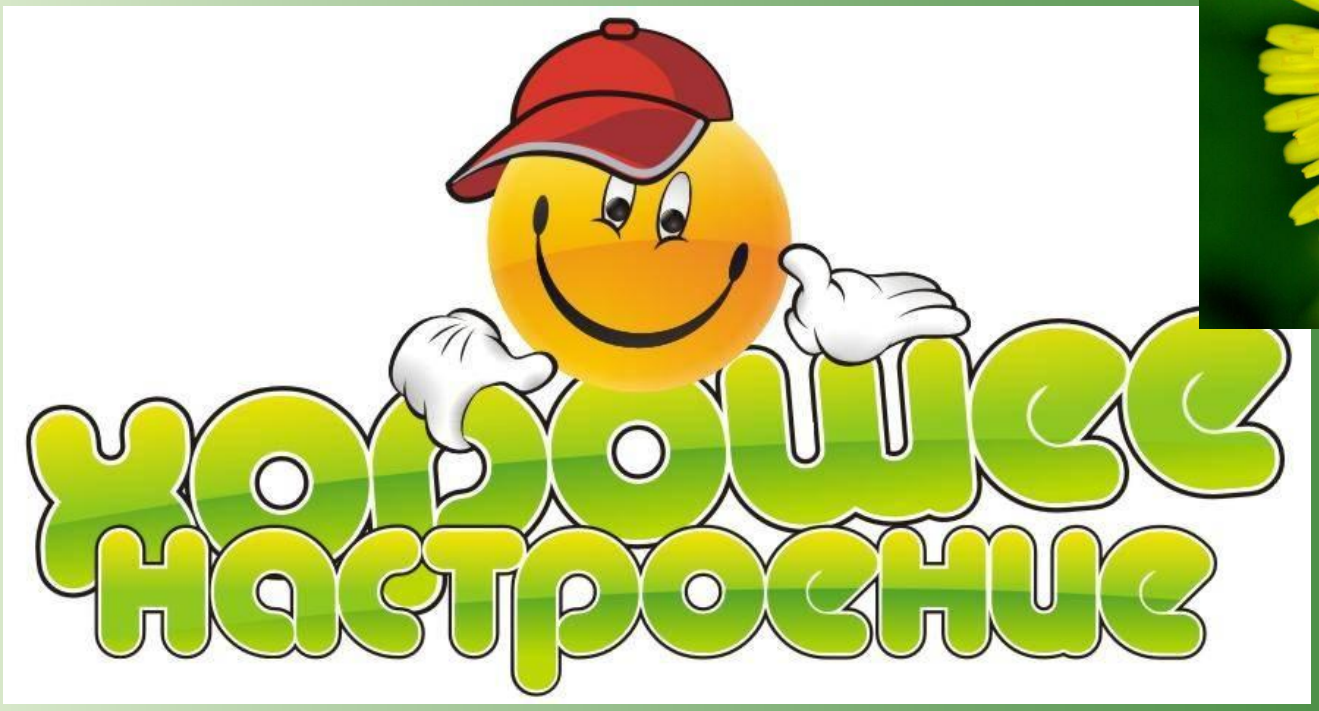

Давайте повторим.

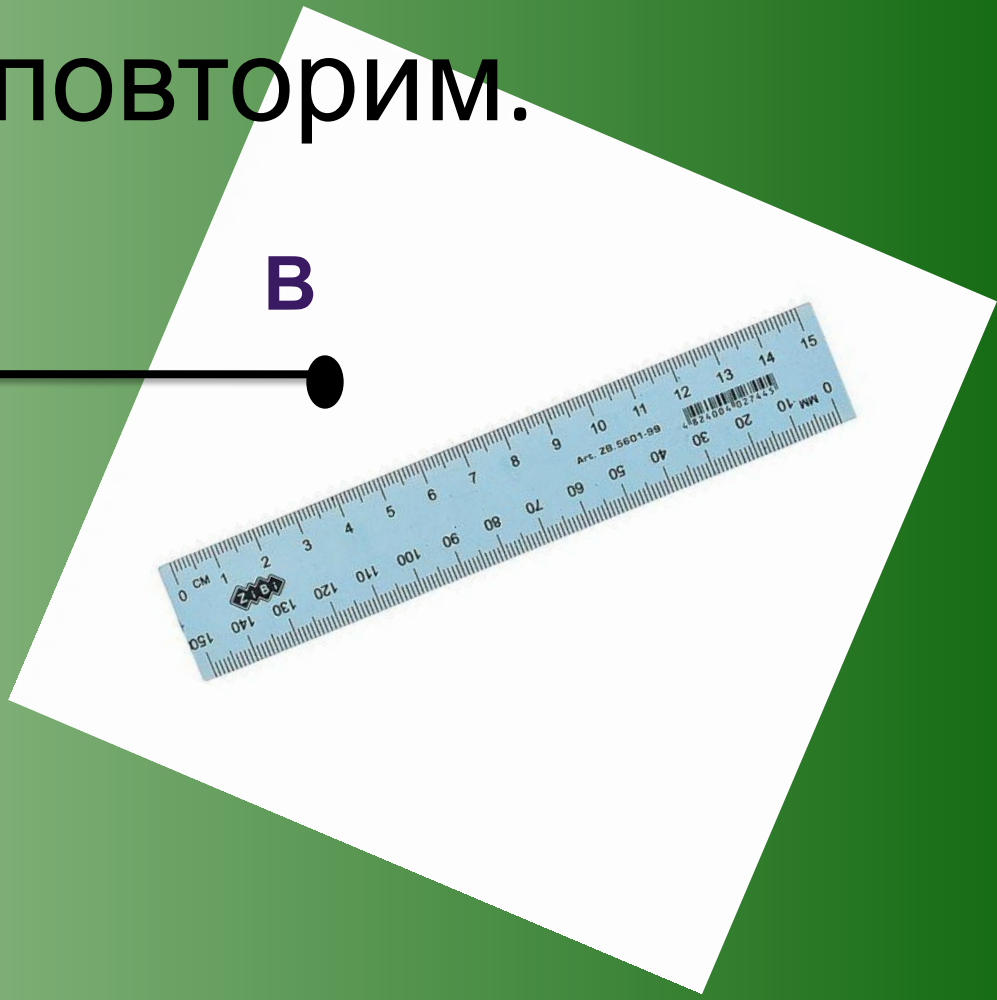

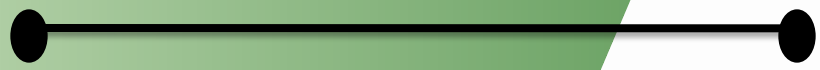

Единицы длины

1 см. = мм.

1 дм. = см.

1 м. = дм.

1 м. = см.

1 км. = м.

Какая у нас сегодня тема урока?

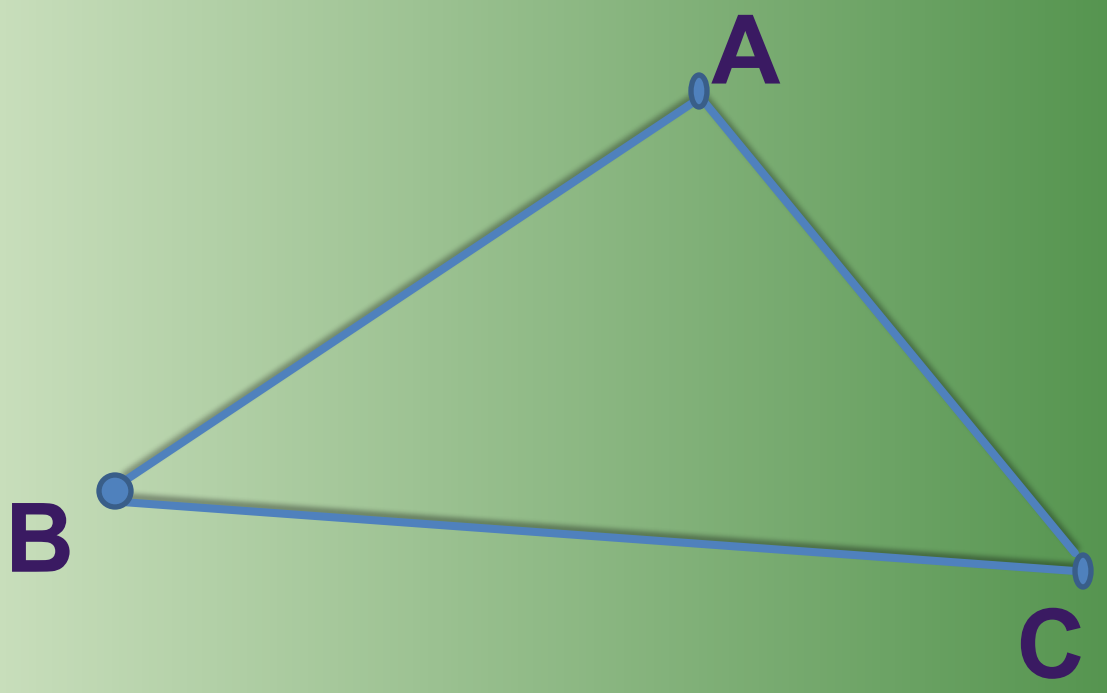

Возьмем три точки

Что мы получили?

Треугольник.

- №47

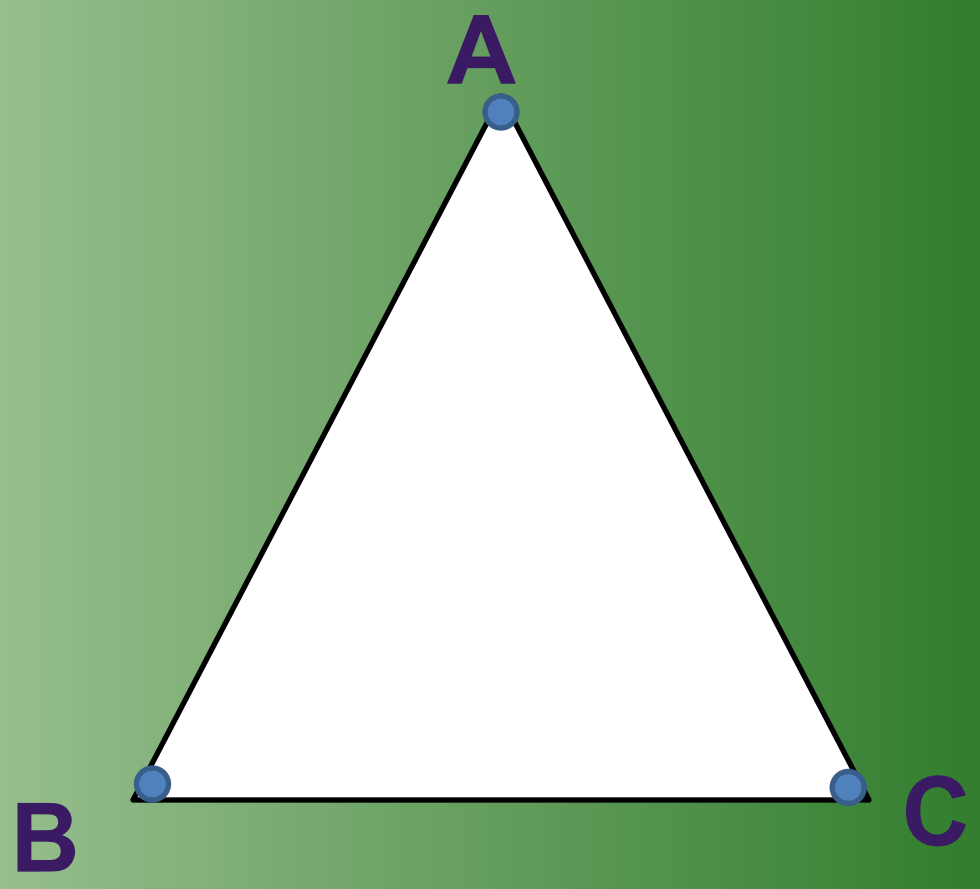

,48,49,50