Урок математики в 1 классе

Настрой на урок

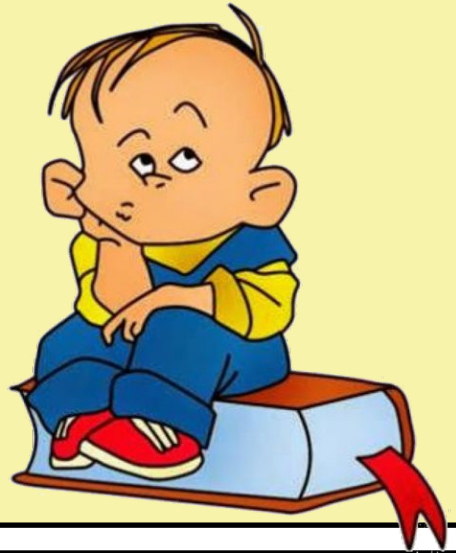

На математике мы обычно …

Математический диктант

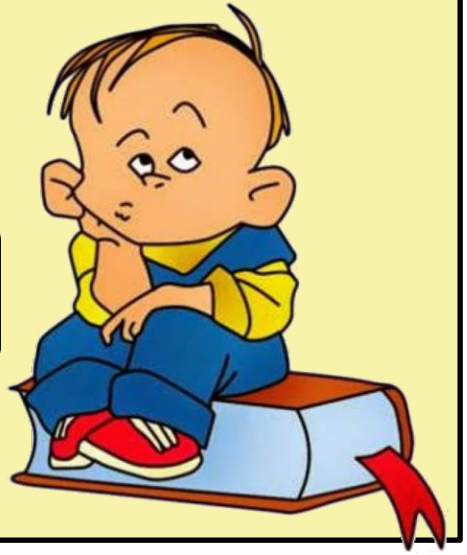

Число, которое стоит между 4 и 6	5
Больше 3 на 1	4
Число стоит перед числом 7	6
Состоит из 2-х двоек	4
Следующее число за 7	8

Математический диктант

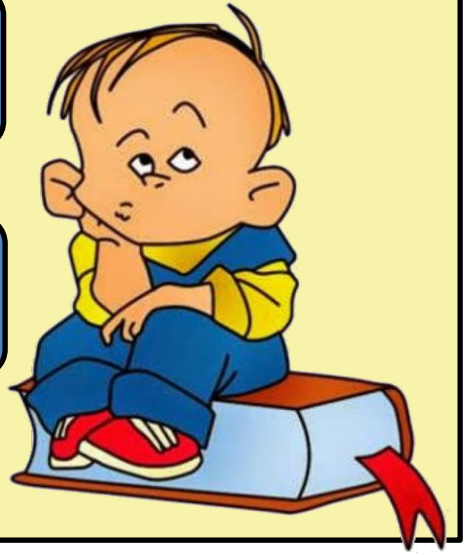

Предыдущее числу 6	5
Меньше 8 на 1	7
Состоит из 2-х троек	6
Сосед числа 3 справа	4
Сосед числа 6 слева	5

?????

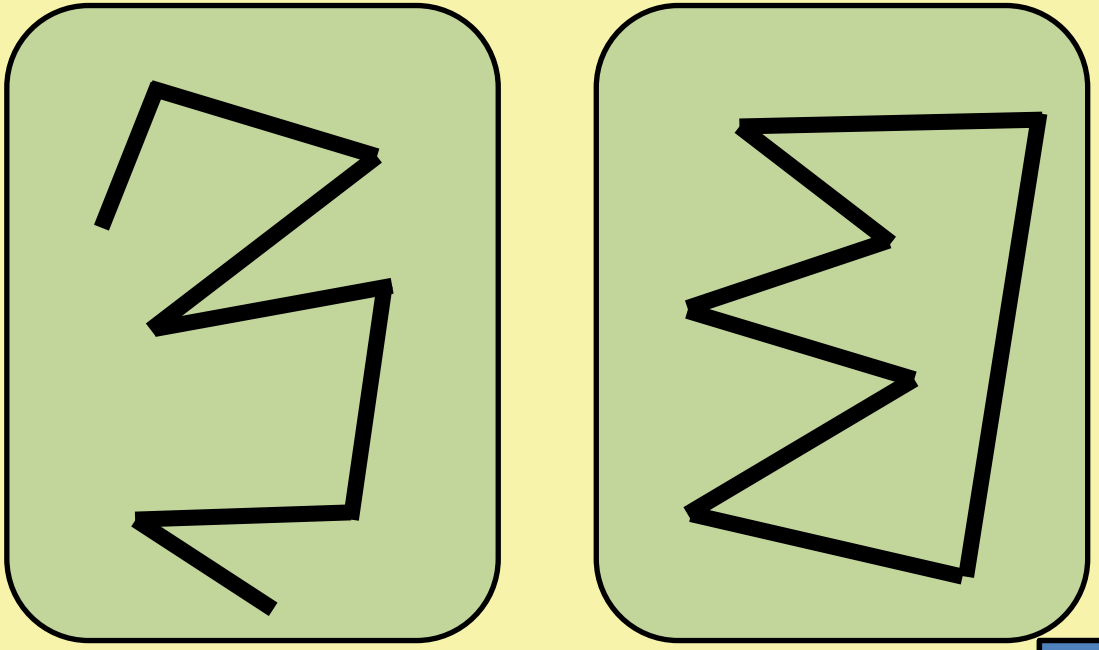

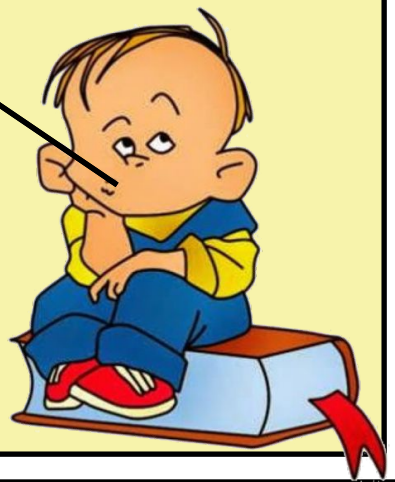

Что разного ?

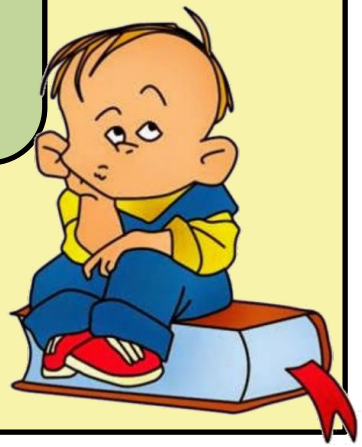

Составьте замкнутую ломаную линию из 6 звеньев

Составьте незамкнутую ломаную линию из 5 звеньев

Составьте ломаную линию
из 7 звеньев

??????

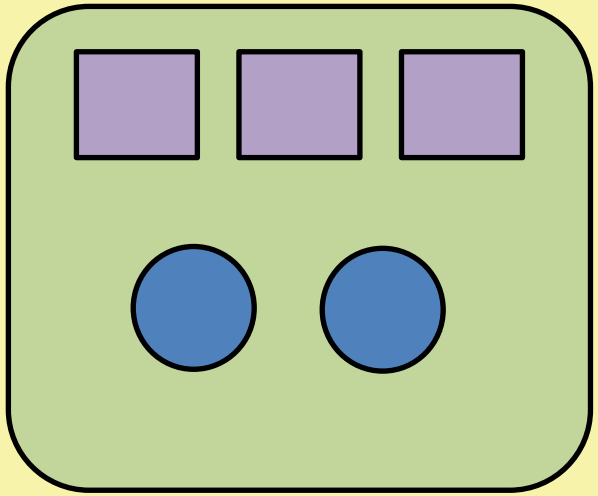

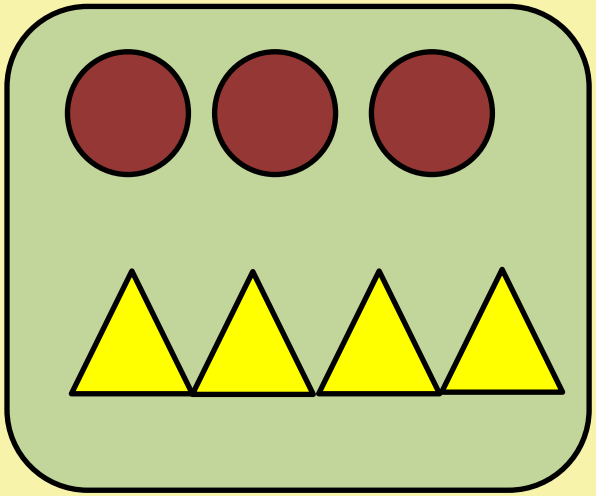

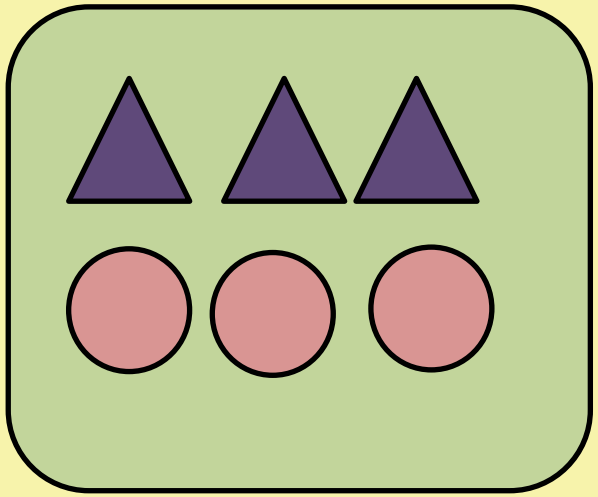

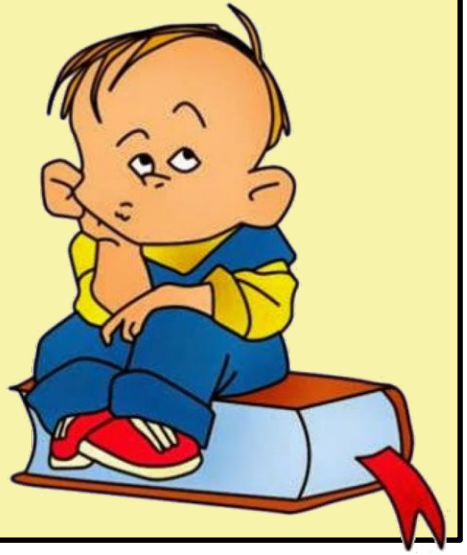

Тема урока

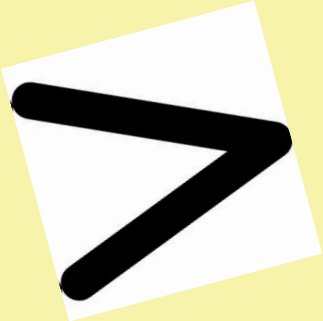

Больше

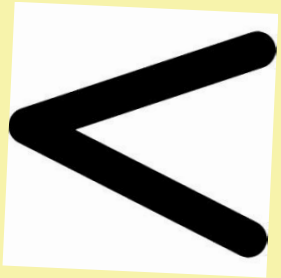

Меньше

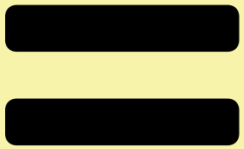

Равно

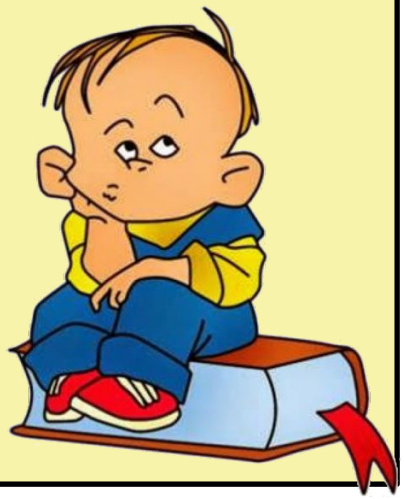

Сравни

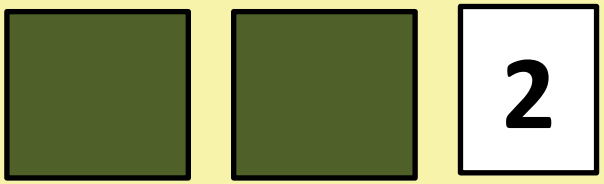

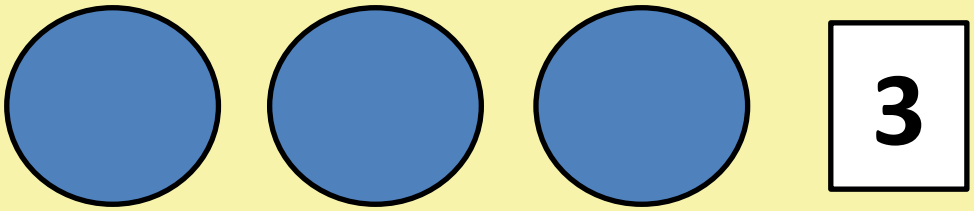

2 < 3

3 > 2

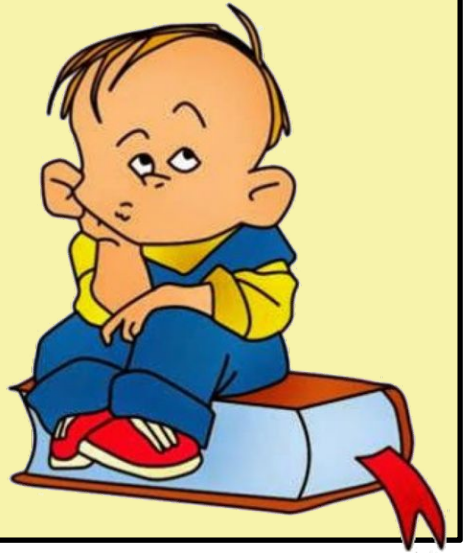

Сравни

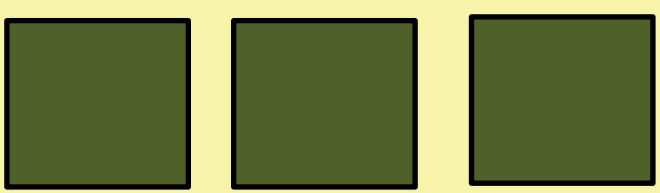

3

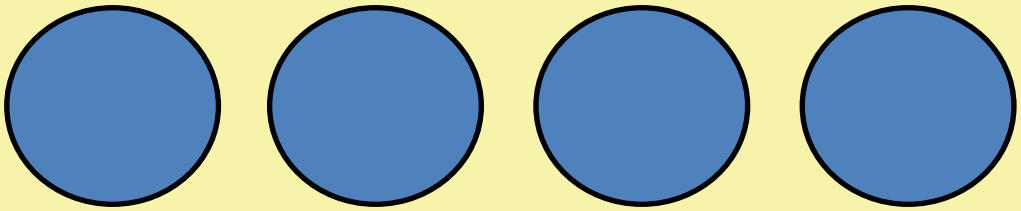

4

3 < 4

4 > 3

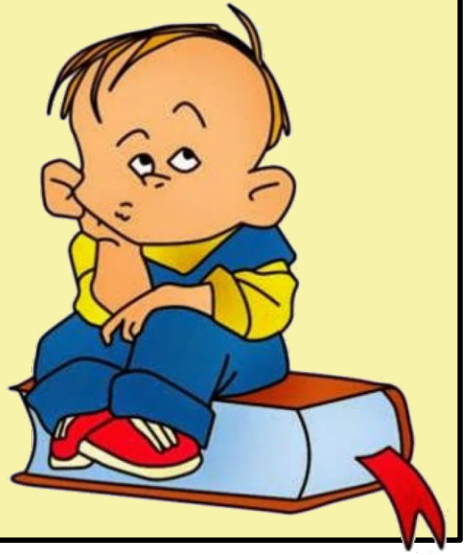

Сравни

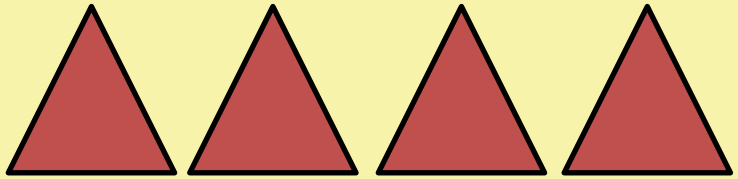

4

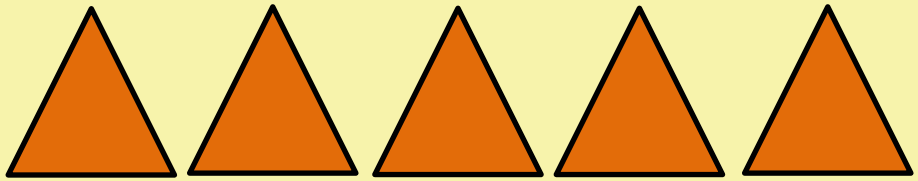

5

4 < 5

5 > 4

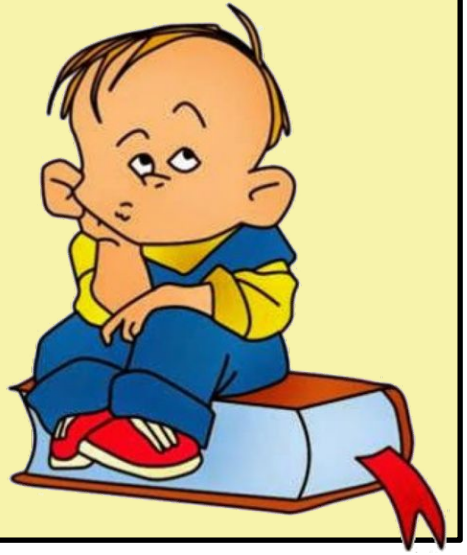

Сравни

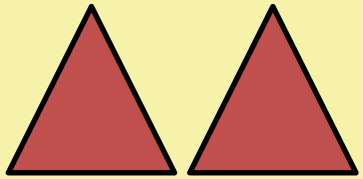

2

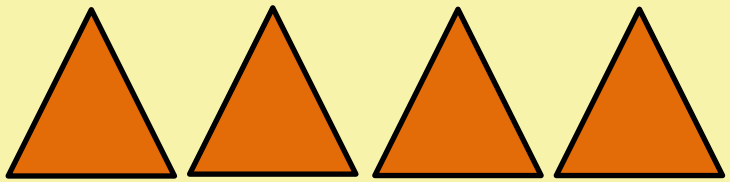

4

2 < 4

4 > 2

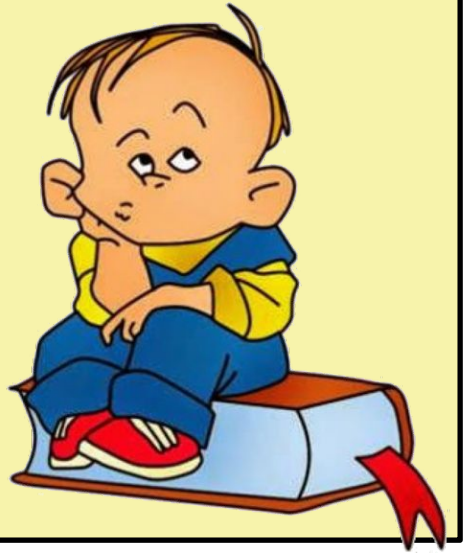

Сравни

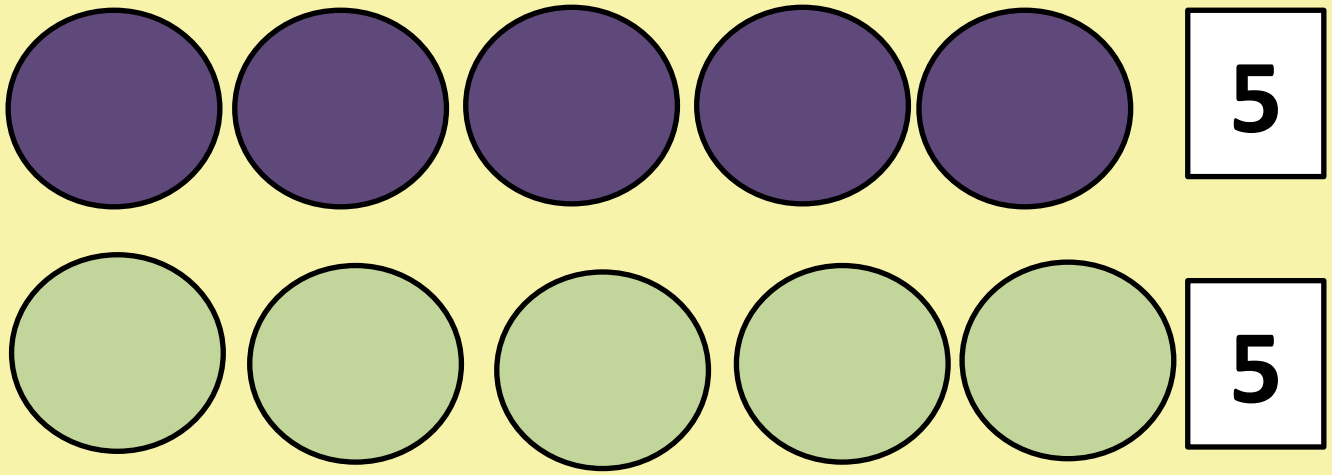

5 = 5

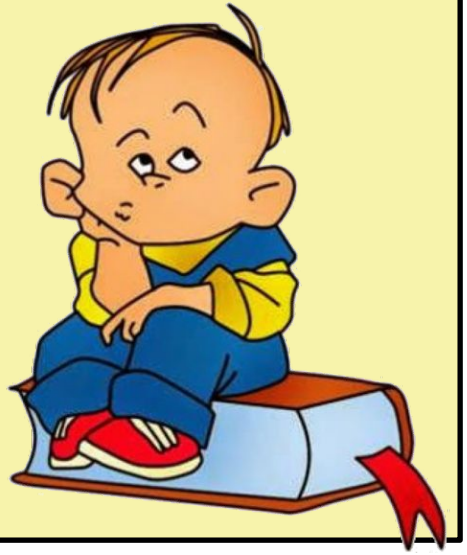

Сравни

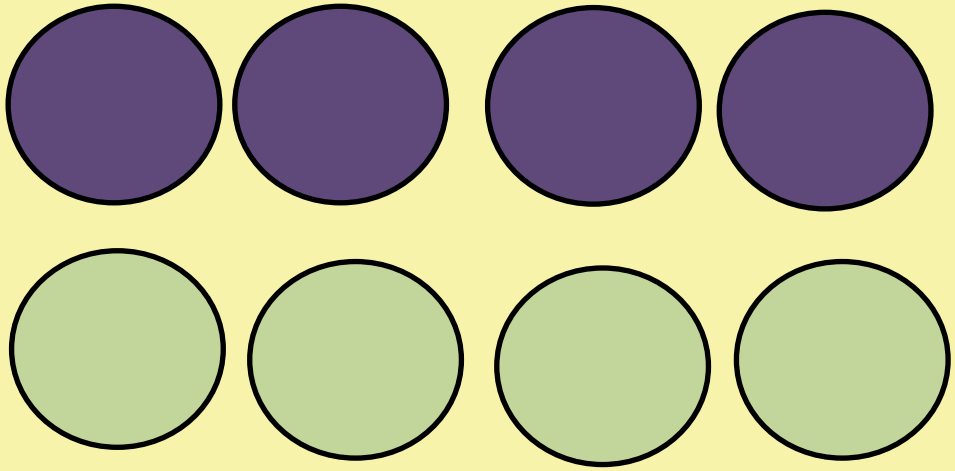

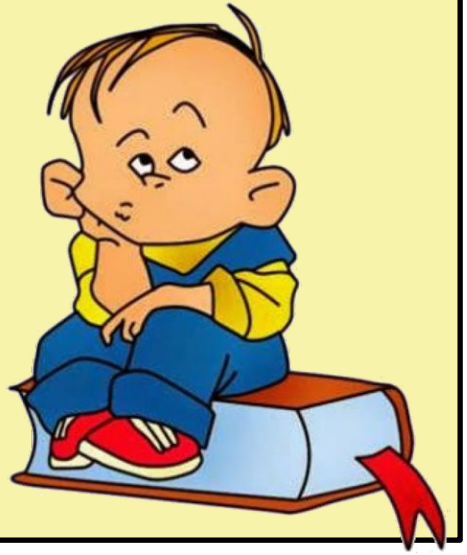

4

4

4 = 4

?????

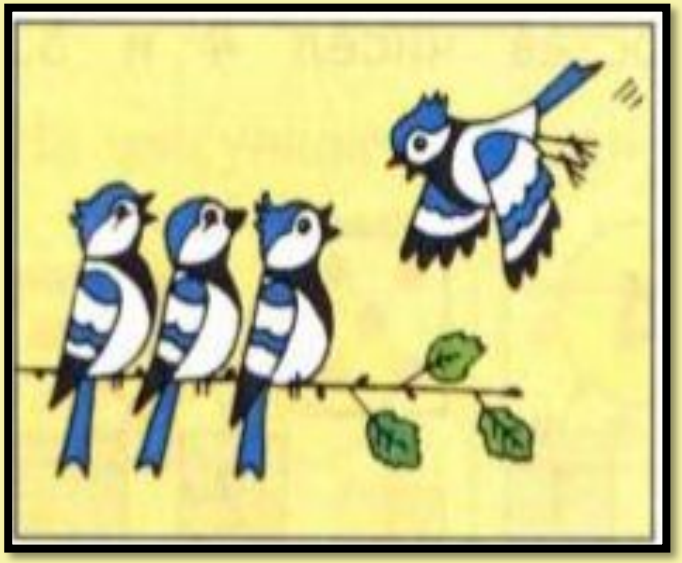

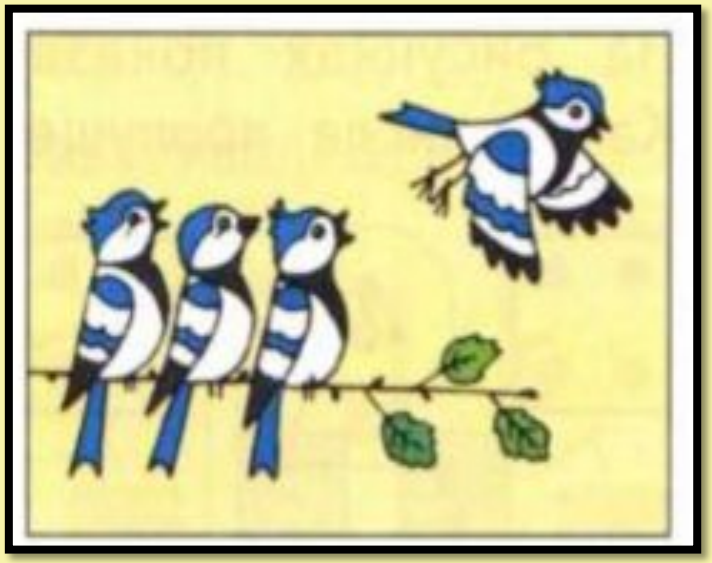

$3 + 1 = 4$

$4 - 1 = 3$

$4 > 3$

$3 < 4$

?????

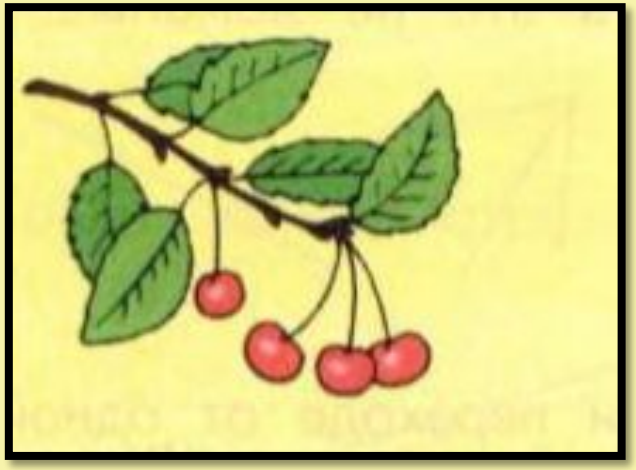

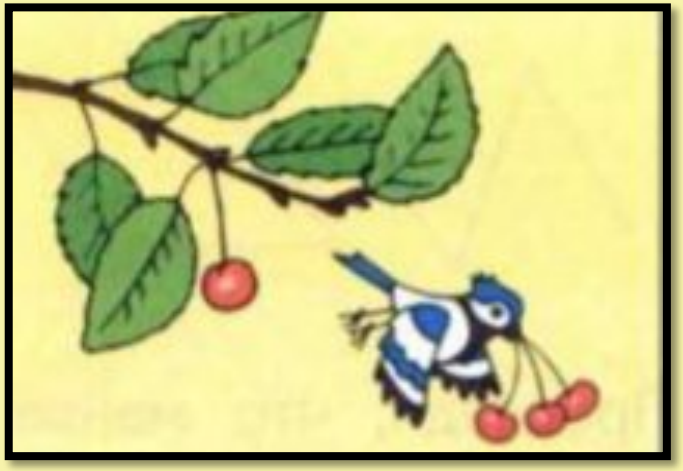

$1 + 3 = 4$

$4 - 3 = 1$

$3 > 1$

$1 < 3$

Сравни

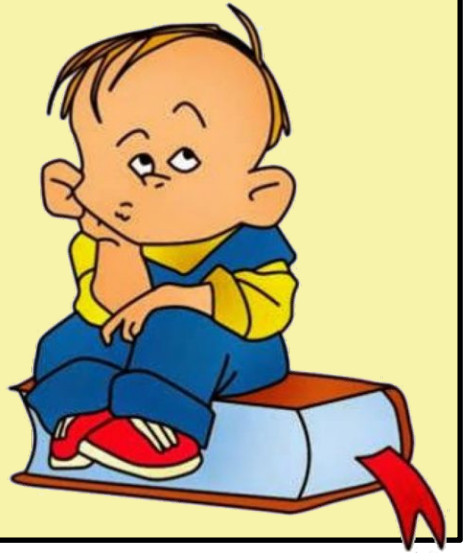

4 < 5

3 < 4

6 > 3

8 < 9

5 = 5

6 > 4

Проверь

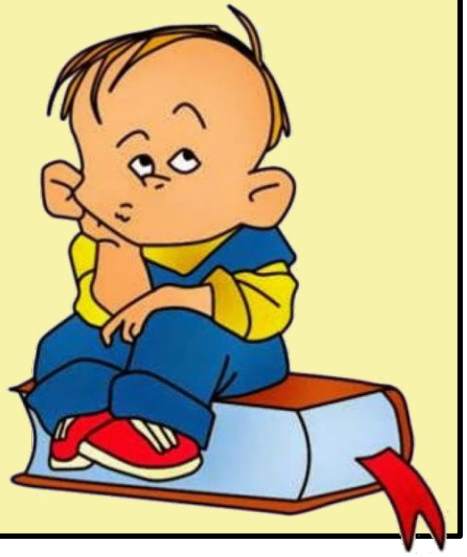

3 < 5	6=6	1<4	3<4
4 > 2	8 >5	7=7	3 < 6

Как получить 5?

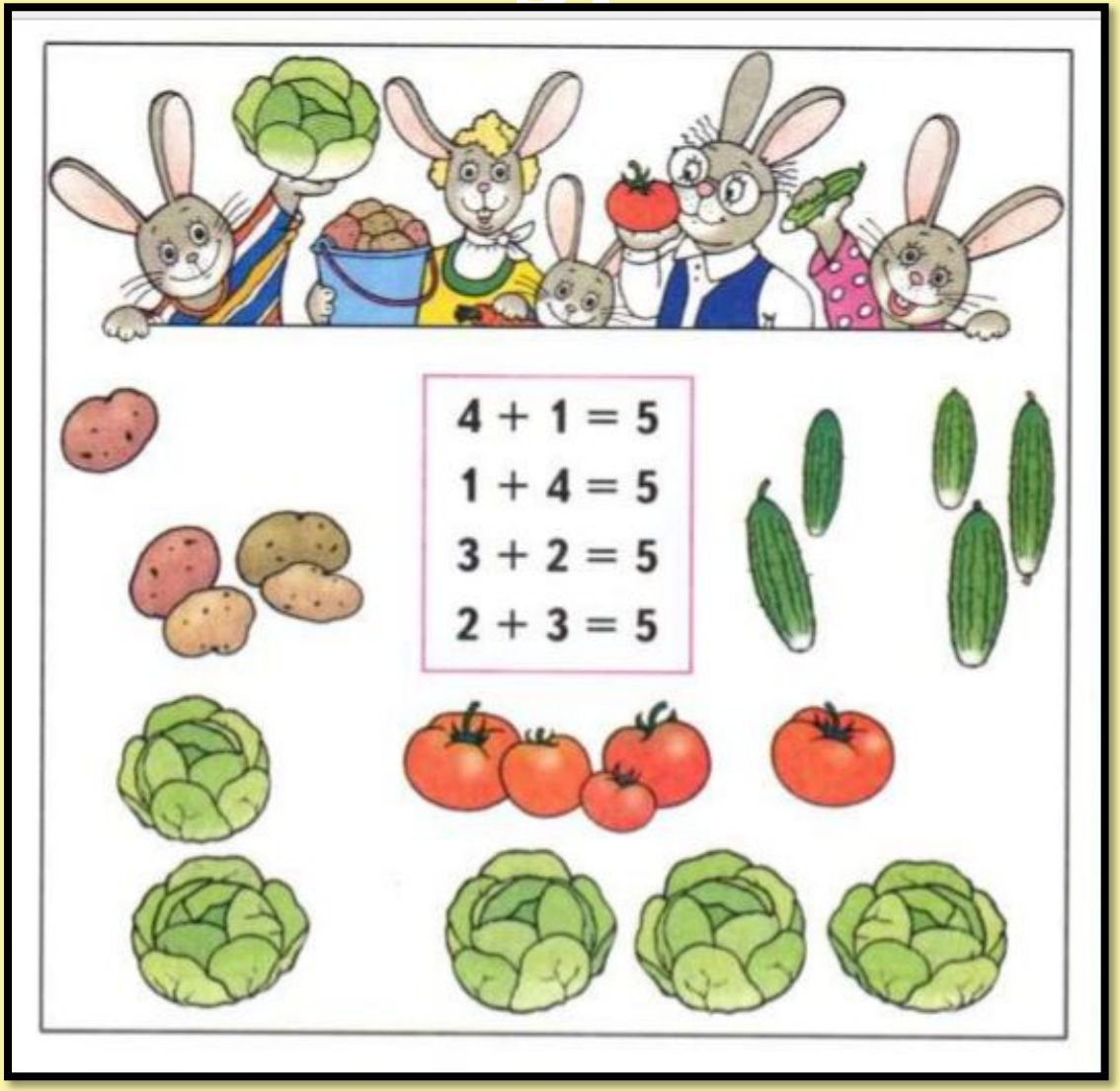

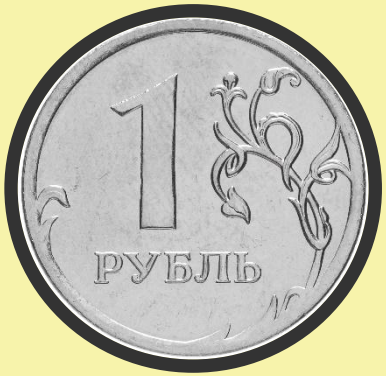

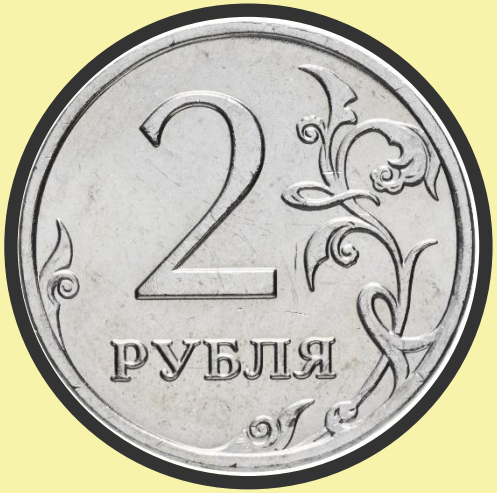

Как получить 5 рублей ?

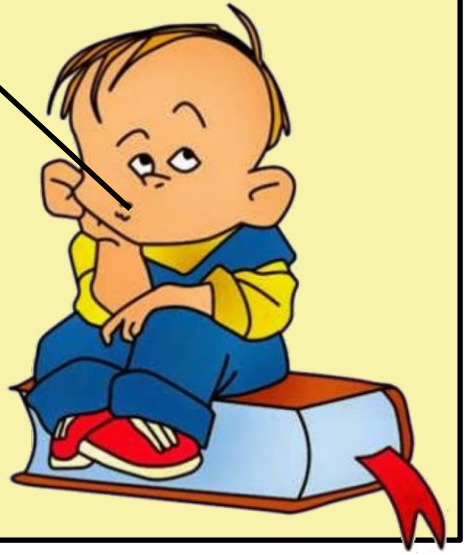

Укажи время

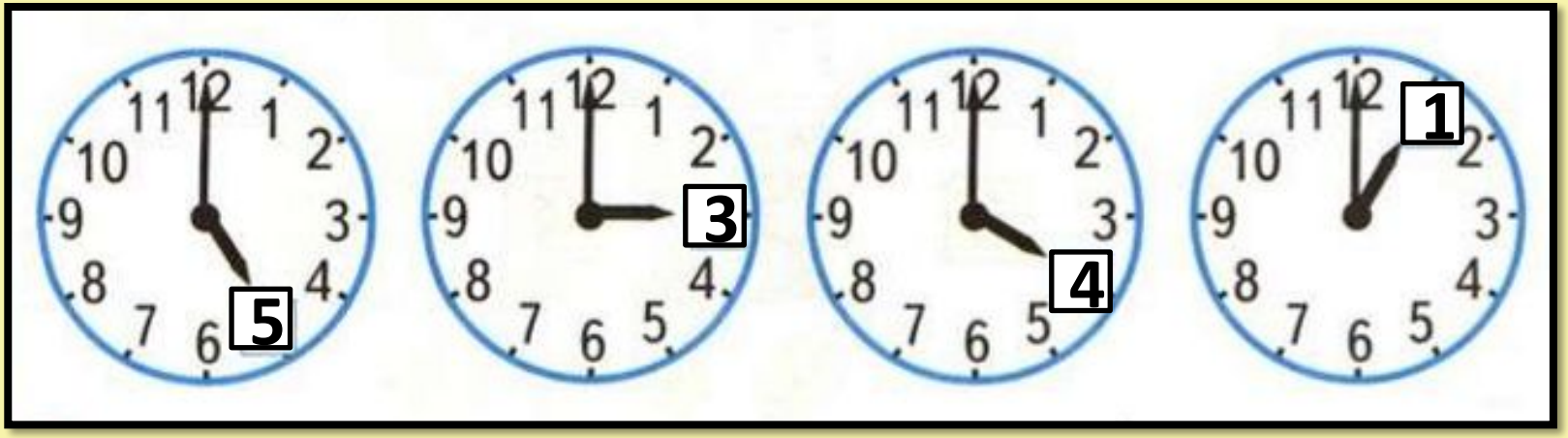

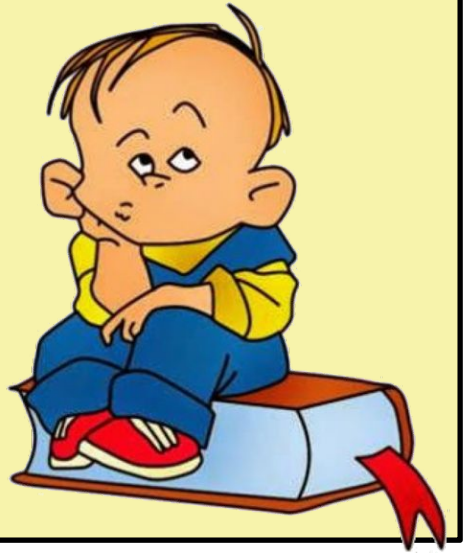

?????

3

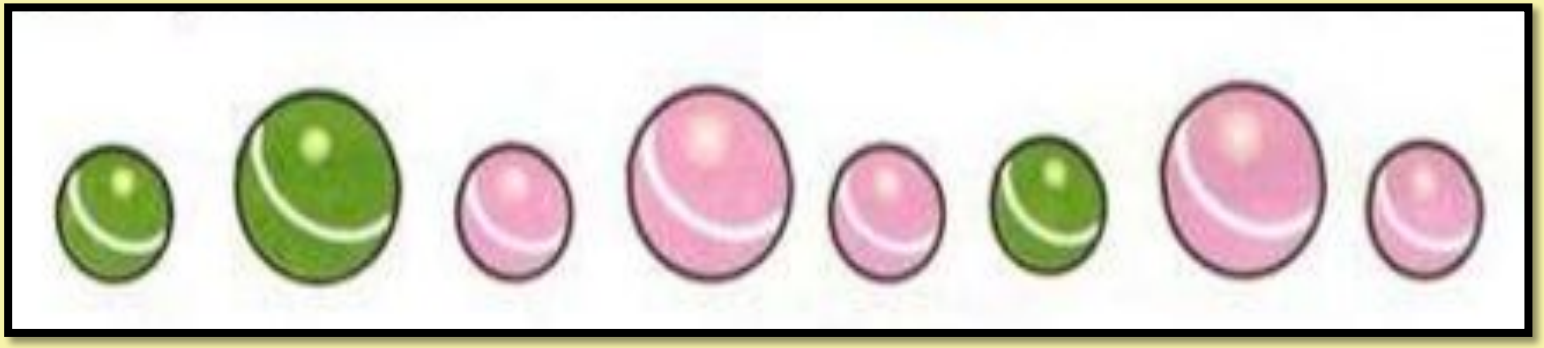

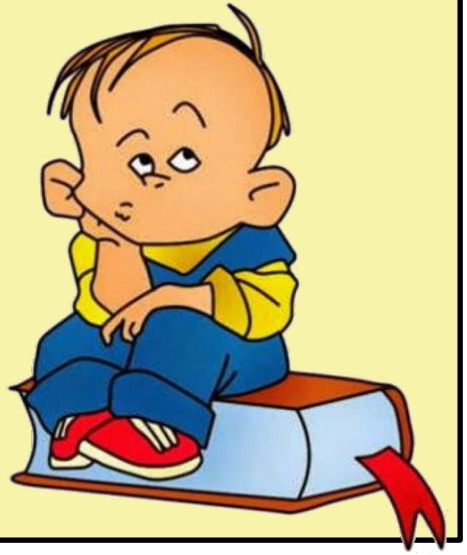

5

5 > 3

3 < 5

Самооценка

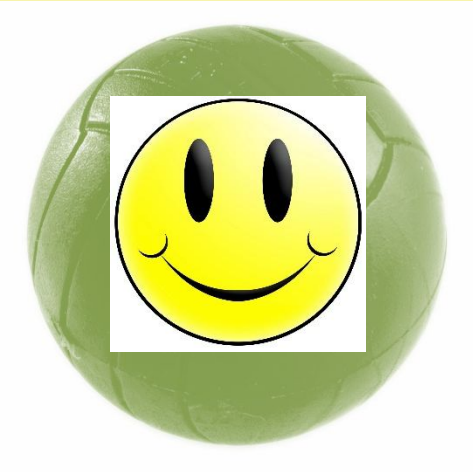

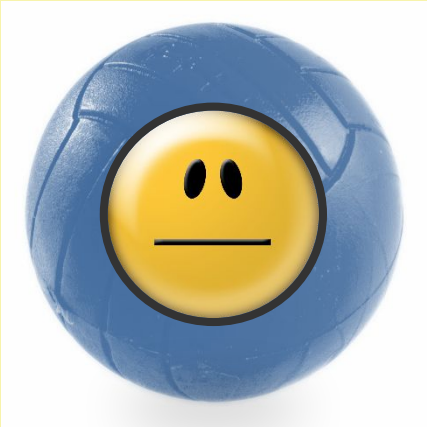

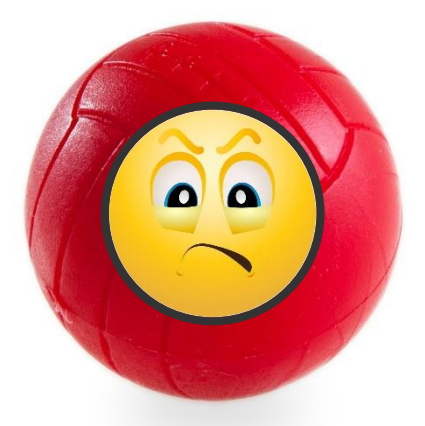

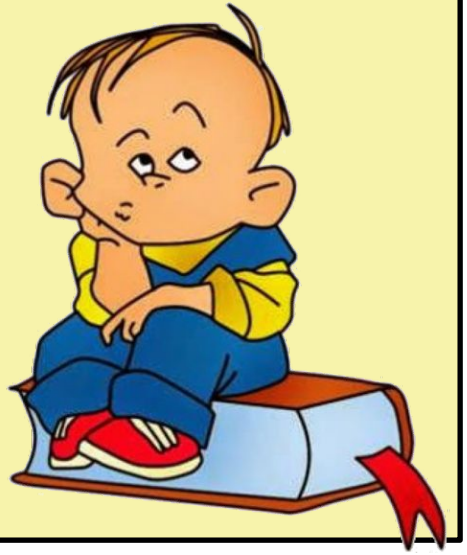

Итог урока

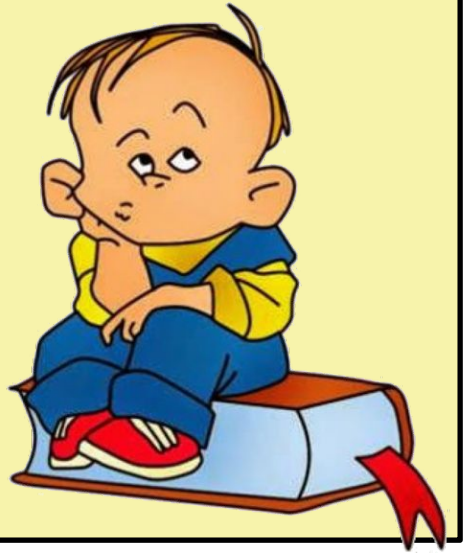

Я сегодня понял (а) …